# EL CAMINO DEL APRENDIZAJE

# MATEMÁTICA

## Kínder

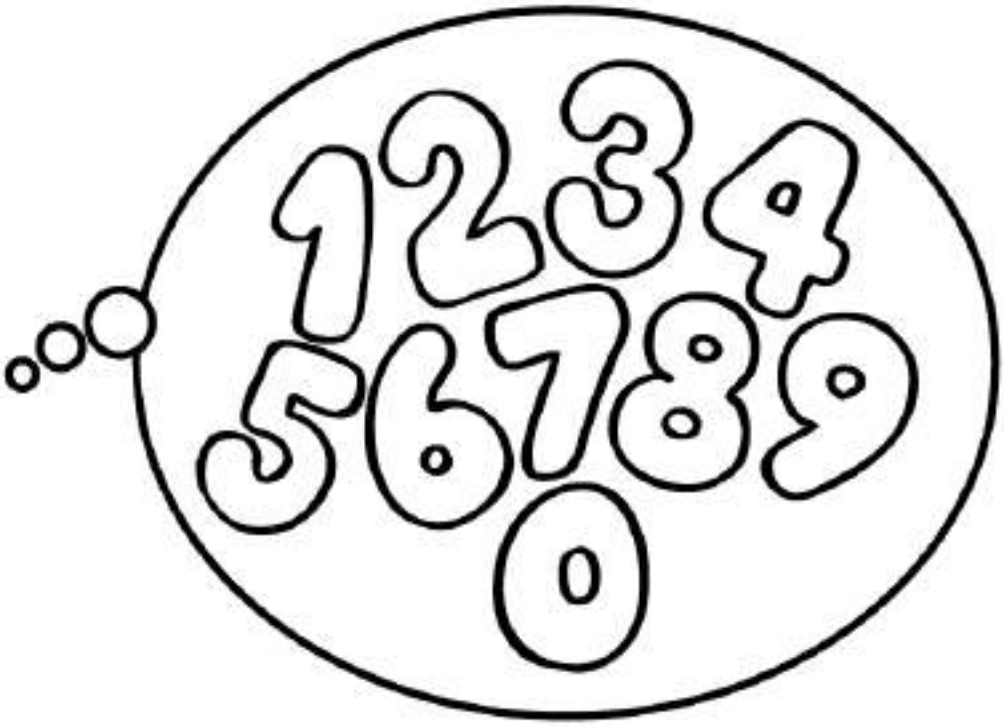


**Nombre:** _____ **Curso:** _____

# Índice


Nociones básicas..... 5 - 15

Número 1 al 5..... 15 - 32

Número 6 al 10..... 33 - 55

Número 11 y 15..... 58 - 82

Número 16 al 20..... 87 - 105

El círculo..... 36

El cuadrado ..... 39

El rectángulo..... 69

El óvalo..... 85

El rombo..... 90

# Vocabulario Visual

Con el apoyo de tu familia podrás saber que significan estos símbolos que te ayudarán a comprender y sobrellevar tus quehaceres diarios.

| | |
|---|---|
| 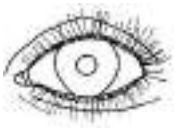 | **Observar** |
| 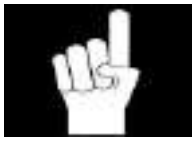 | **Dedo índice** |
| 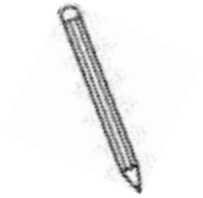 | **Graficar** |
| 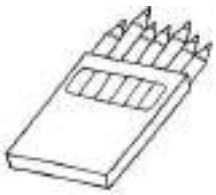 | **Colorear** |
| 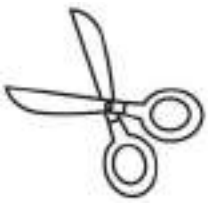 | **Recortar** |
| 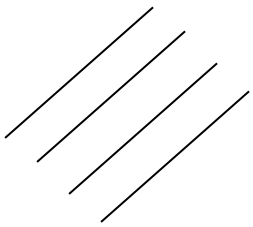 | **Achurar** |

# Nociones básicas

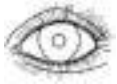

Observa y Colorea las gallinas que se encuentran abajo.

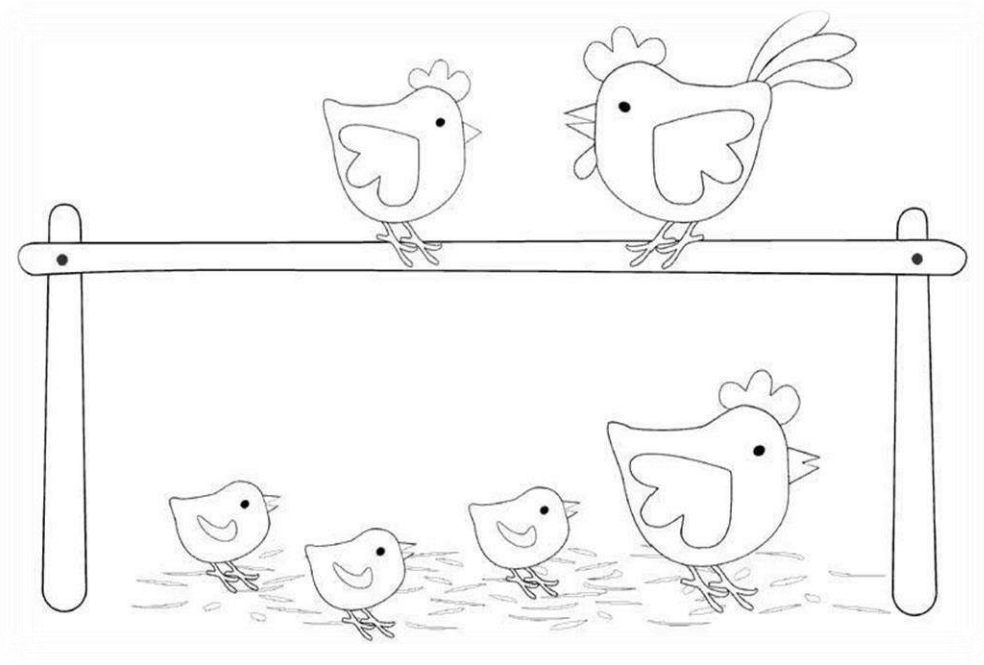

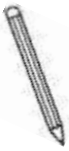

Dibuja abajo del árbol 3 manzanas.

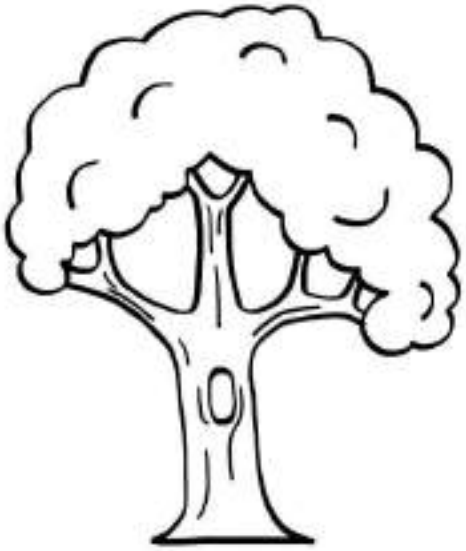

Fecha:_____

Encierra en un círculo al niño que está arriba del resbalín.

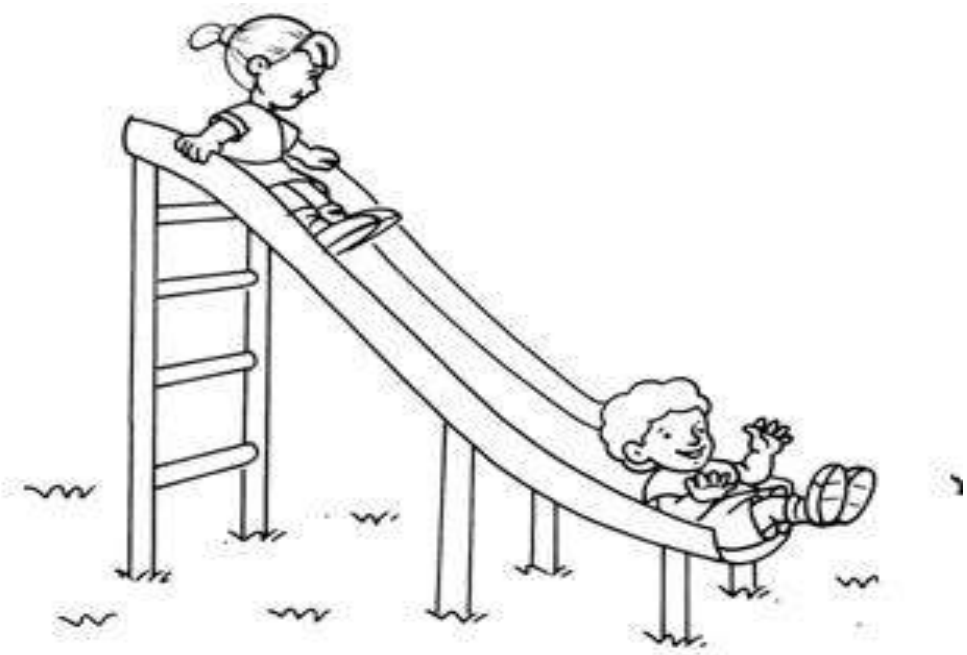

Marca con una x las pelotas que están arriba de la mesa.

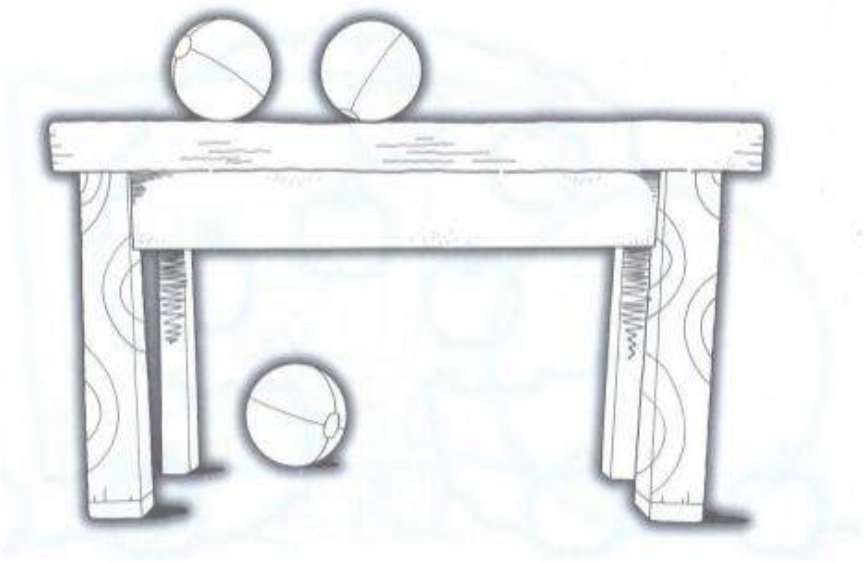

Fecha:_____

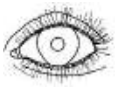

Observa y colorea el pato más grande y achura con líneas el pato más chico.

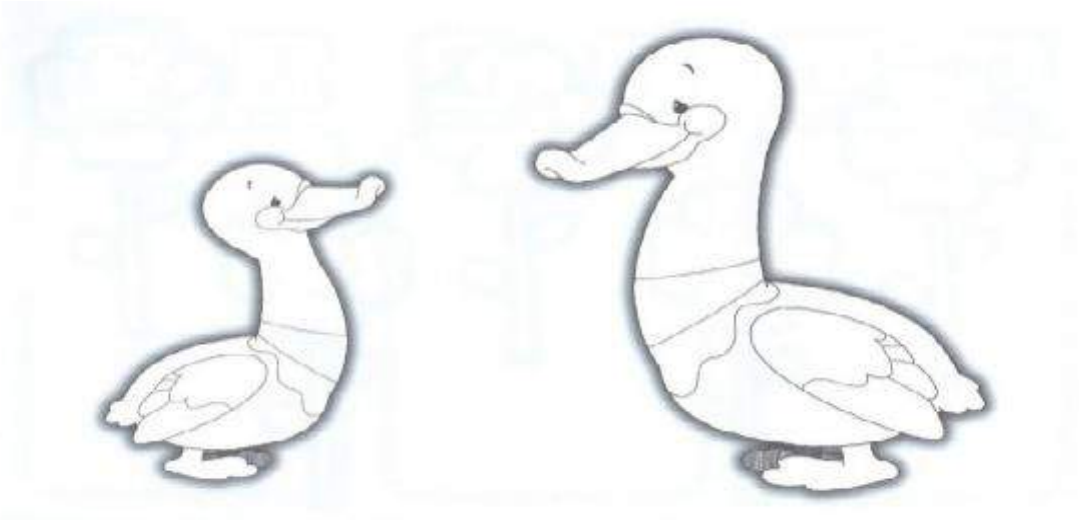

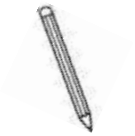

Dibuja una flor más chica y un árbol grande.

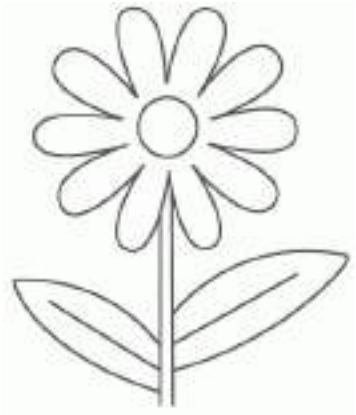

Fecha:_____

Pinta el lado derecho del niño y achura el lado izquierdo del niño.

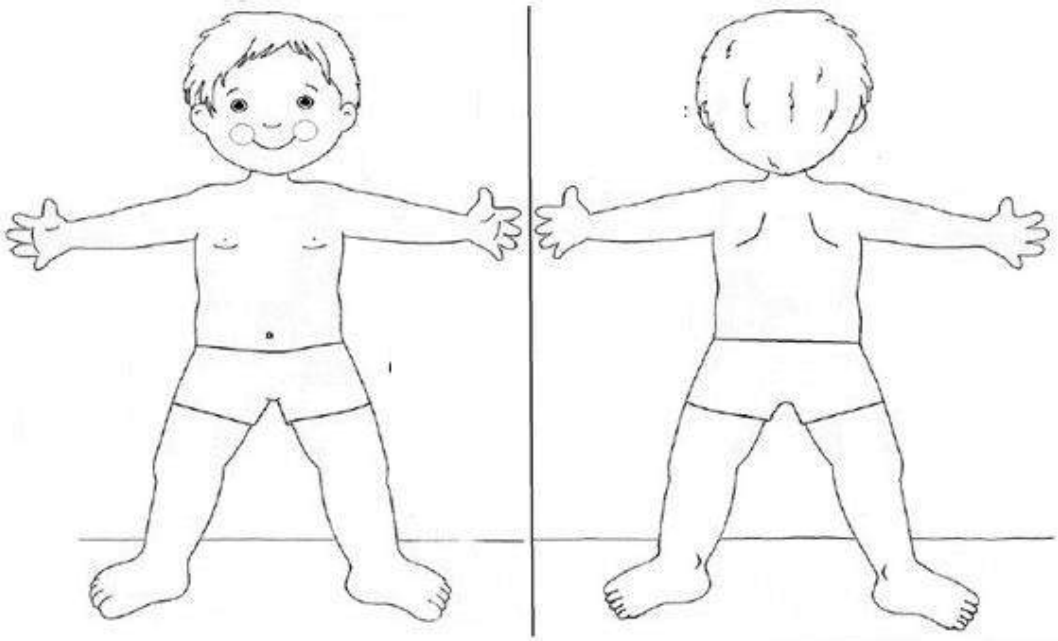

Pinta de color rojo la mano derecha y de color verde la mano izquierda.

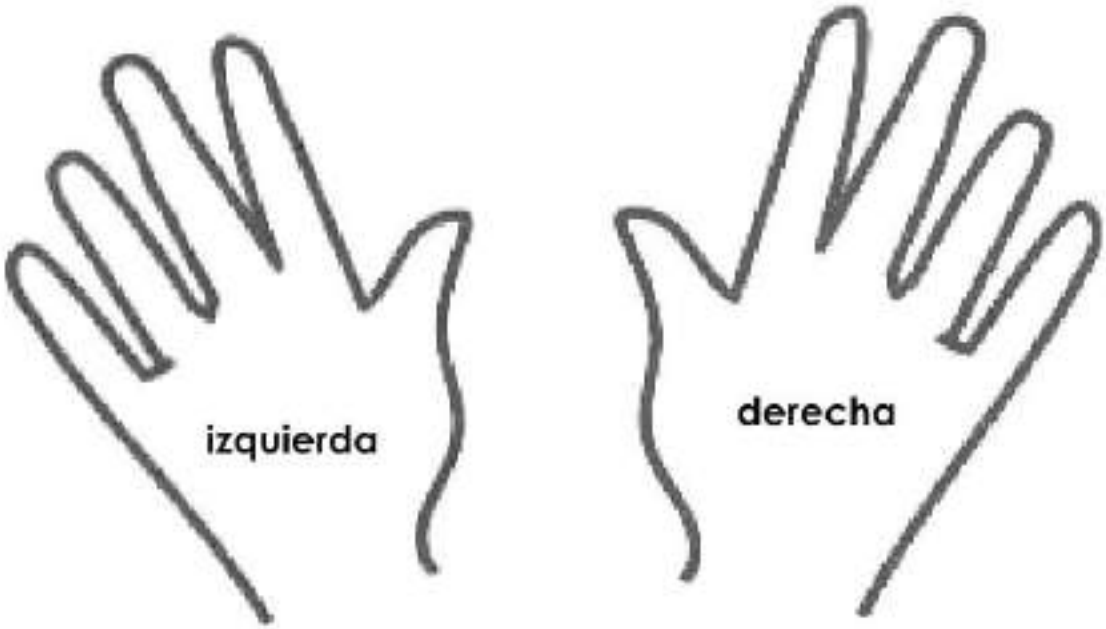


Fecha:_____

Marca con una cruz la corbata más ancha y encierra en un círculo la corbata más angosta.

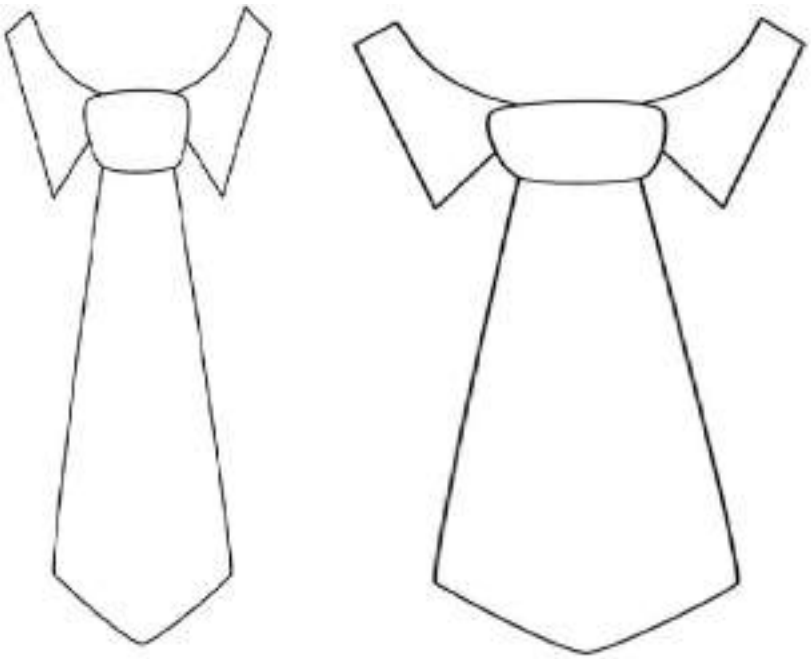

Une cada auto con su carretera.

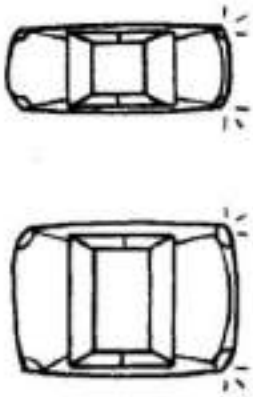

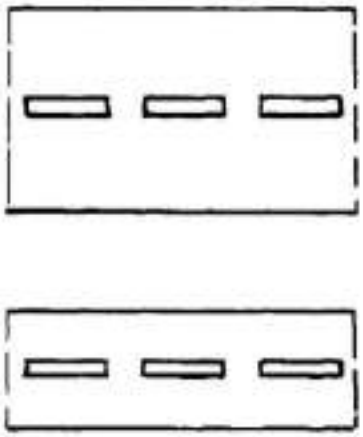

Fecha:_____

Colorea el gusano más corto.

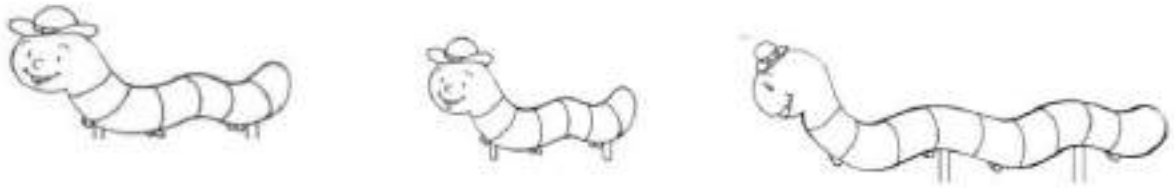

Colorea el cocodrilo más largo.

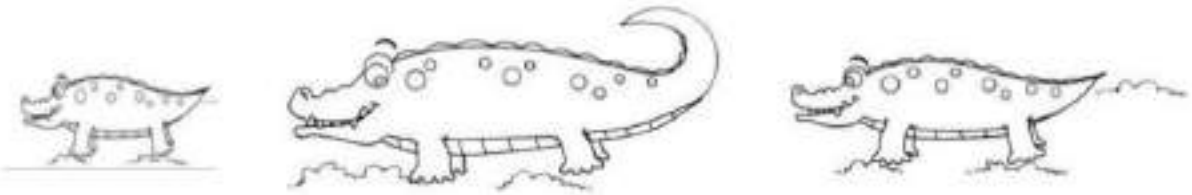

Dibuja un cinturón largo y un cinturón corto.

Fecha:_____

Observa y pinta la manzana.

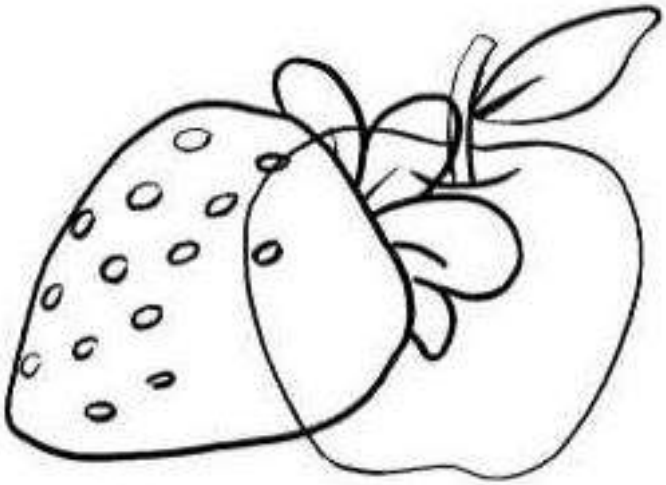

Ahora observamos con mucha atención y pintamos el plátano y el tomate.

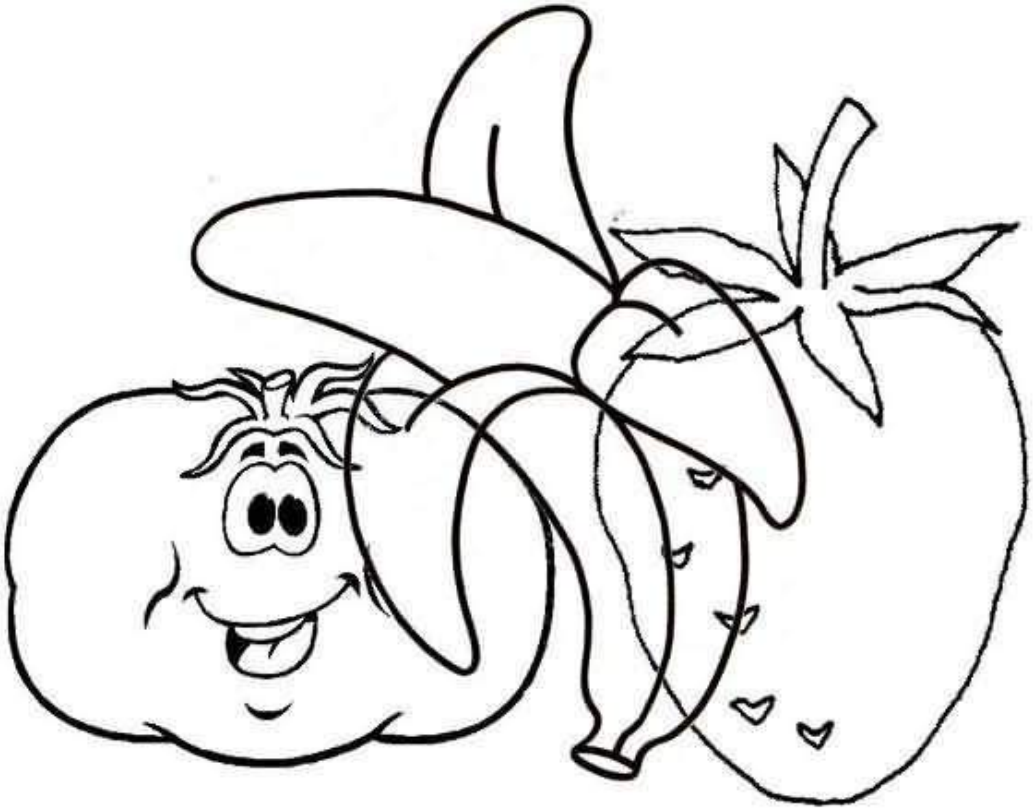

Fecha:_____

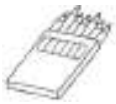

Colorea los peces que están adentro de la pecera.

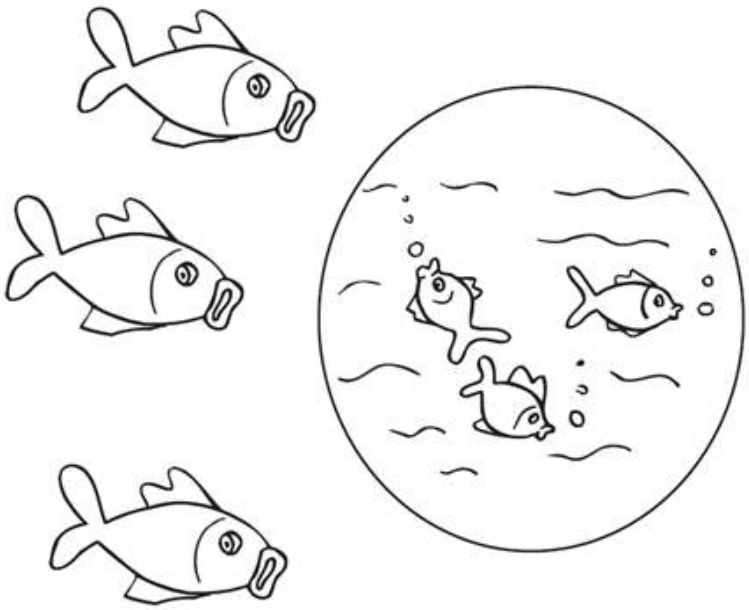

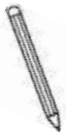

Dibuja un perro afuera de la su casa.

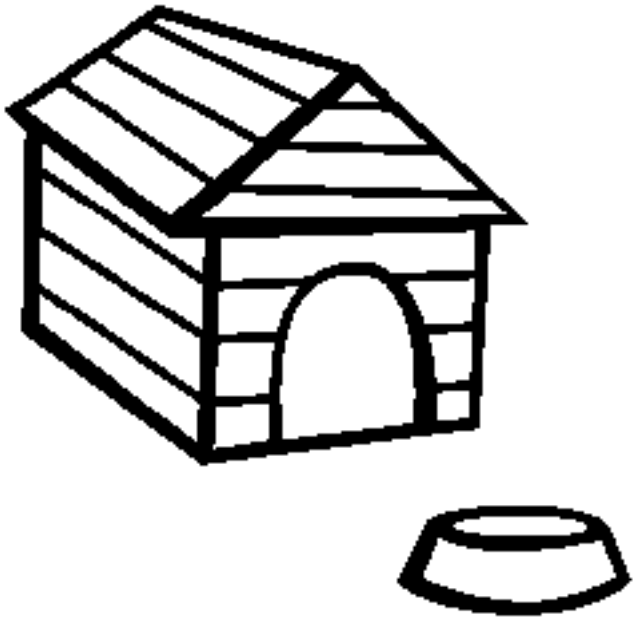

Fecha:_____

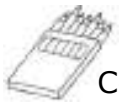

Colorea las fechas que van hacia la derecha.

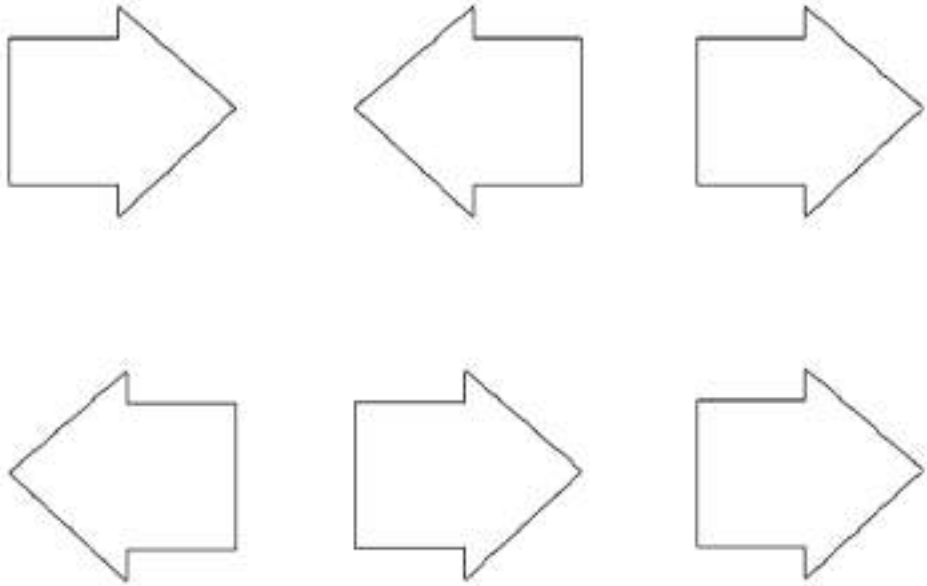

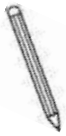

Dibuja fechas que van hacia la izquierda.

Fecha:_____

# Aplica lo aprendido

Dibuja y pinta al lado el opuesto de cada imagen.

| | |
|---|---|
| 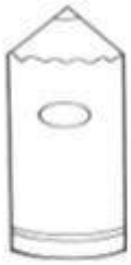 Grueso | Delgado |
| 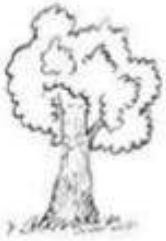 Alto | Bajo |
| 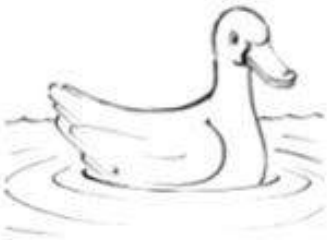 Grande | Pequeño |
| 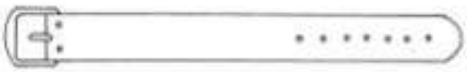 Largo | Corto |

Fecha:_____

# Te invito a conocer el mundo de los números.

# Número 1

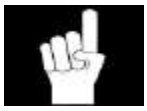

Verbaliza los movimientos: punto de partida, subo diagonal, bajo vertical.

Repasa con tu dedo índice los números 1 desde el punto de partida.

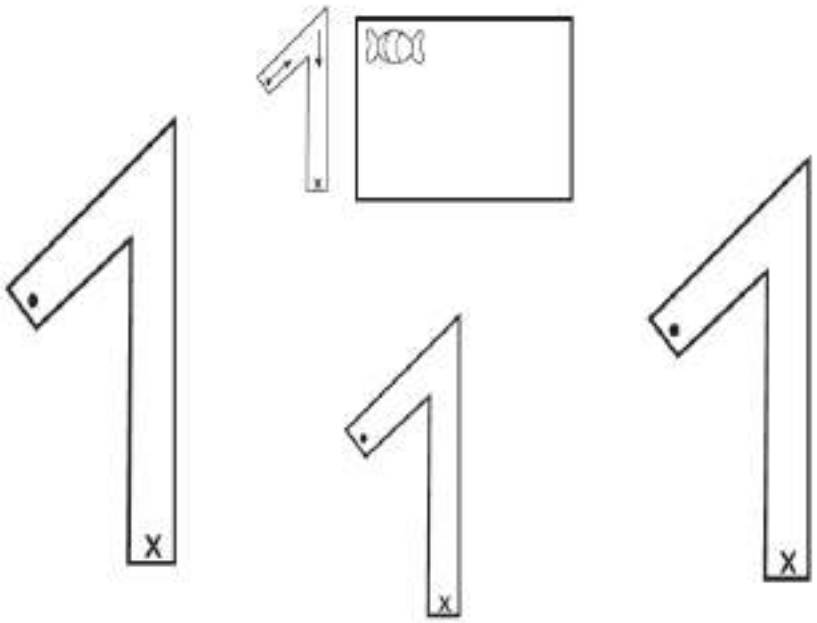

Marcar con lápiz de color los números que aparecen en la imagen.

Dibuja 1 elemento según la unidad que estamos aprendiendo.

Fecha:_____

Te invito a graficar el número 1.

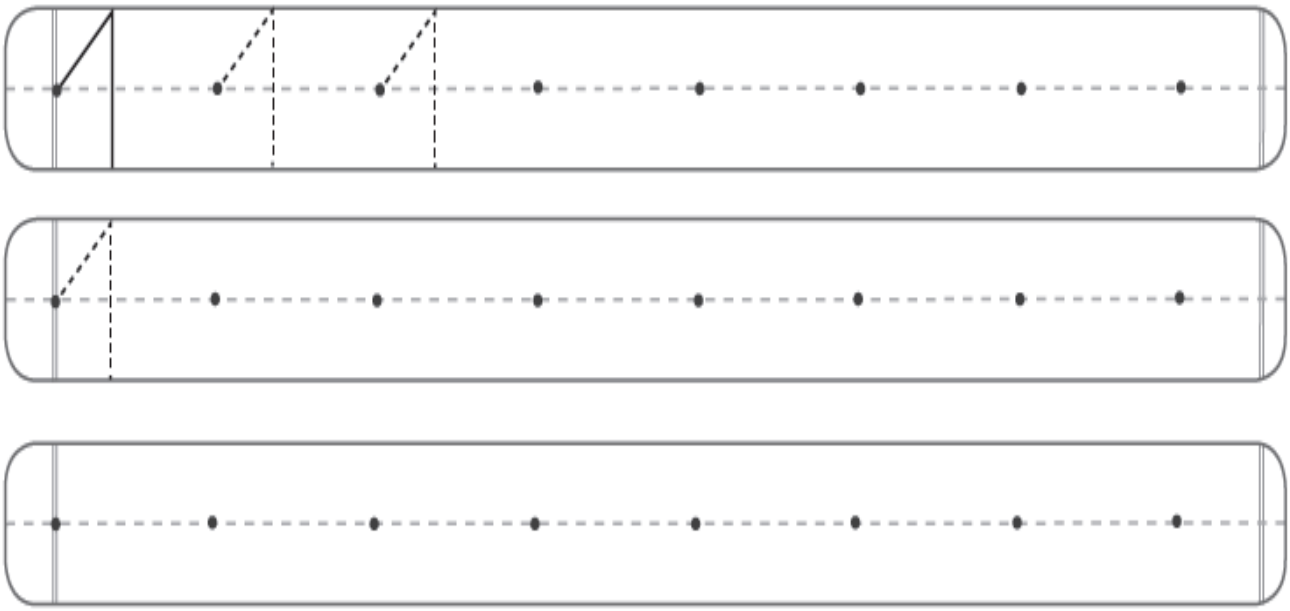

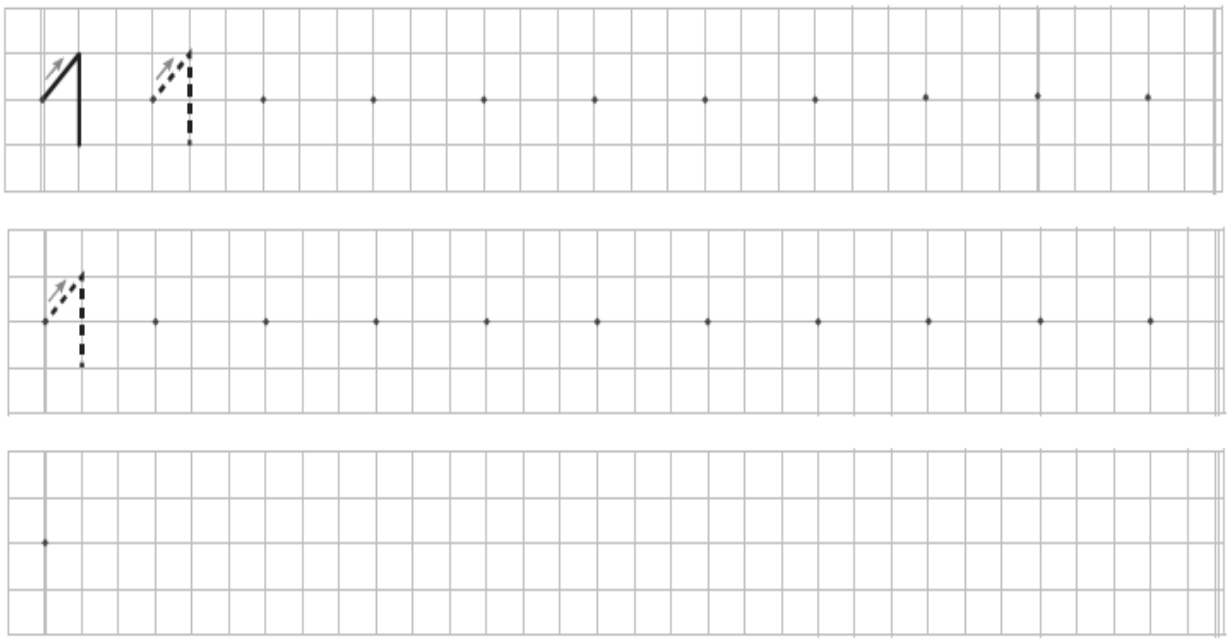

Fecha:_____

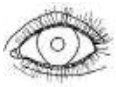

Observa y grafica el número 1 en los conjuntos que correspondan.

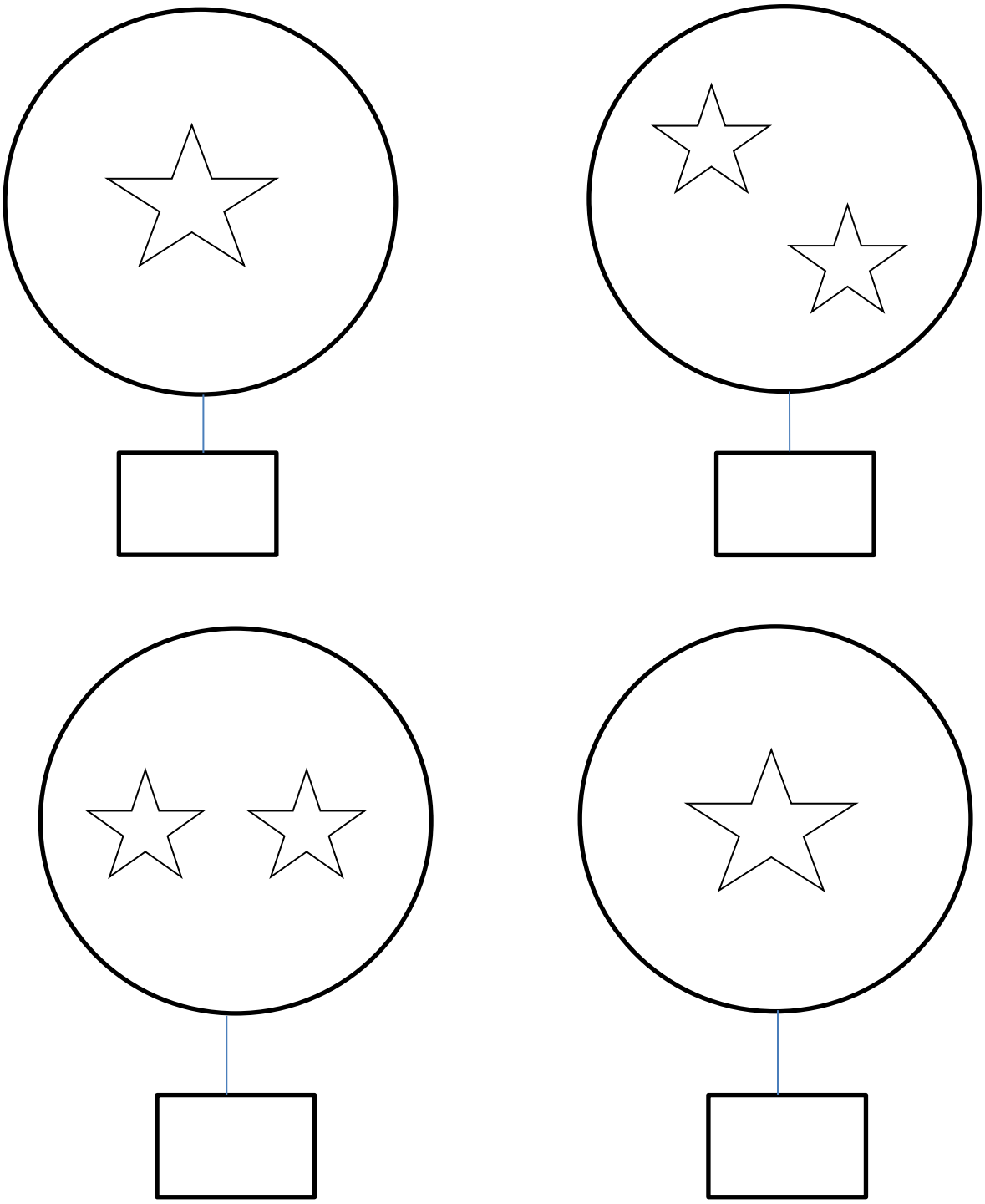

Fecha:_____

# Patrones

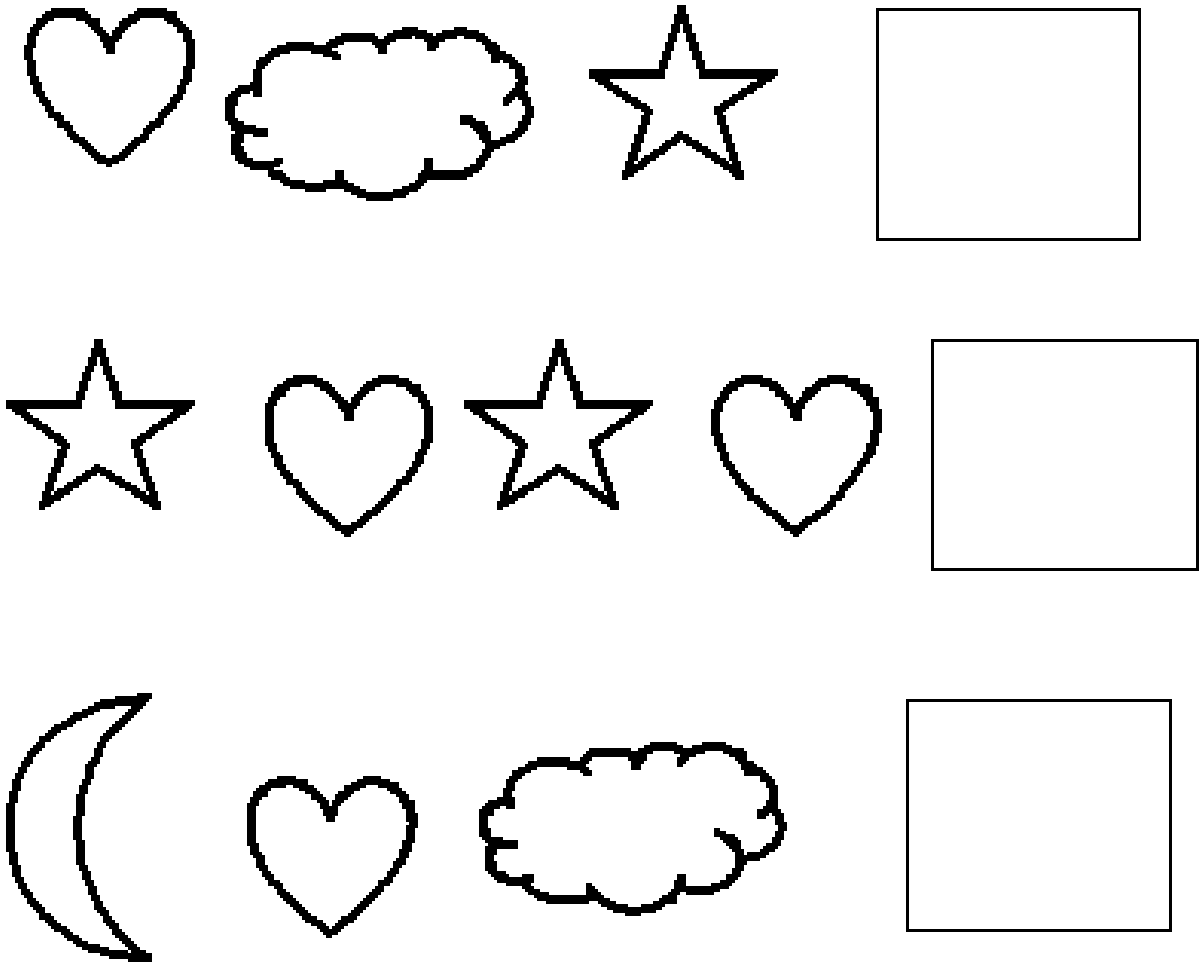

Completa el patrón que corresponde en el recuadro.

Fecha:_____

# Número 2

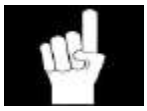

Verbaliza de los movimientos, punto de inicio, curva, bajo diagonal y línea recta horizontal.

Repasa con tu dedo índice el número 2 desde el punto de partida.

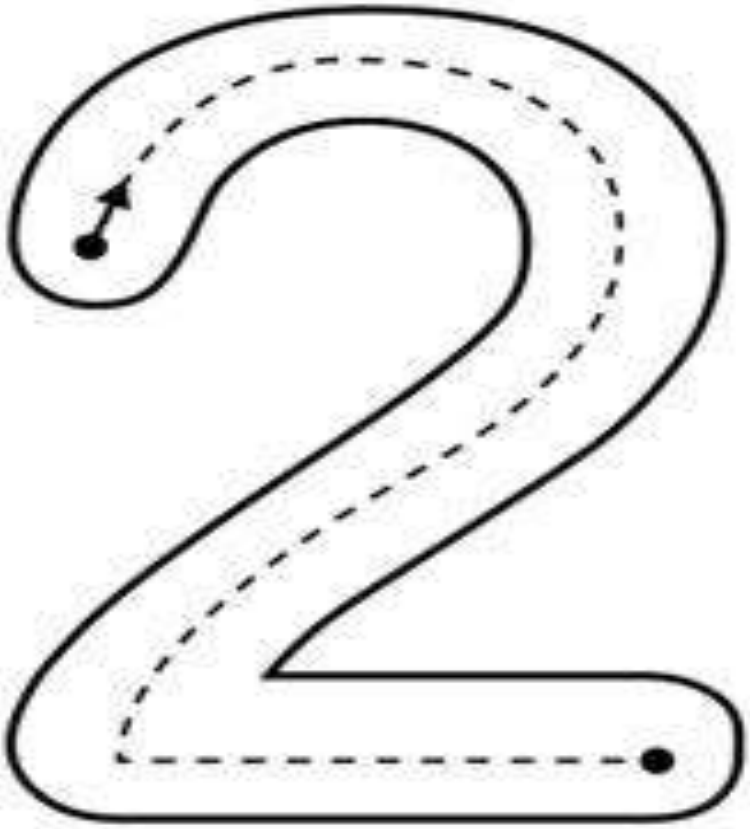

Achura con x de colores el número 2 y luego grafica números 2 alrededor.

Fecha:_____

Te invito a graficar el número 2.

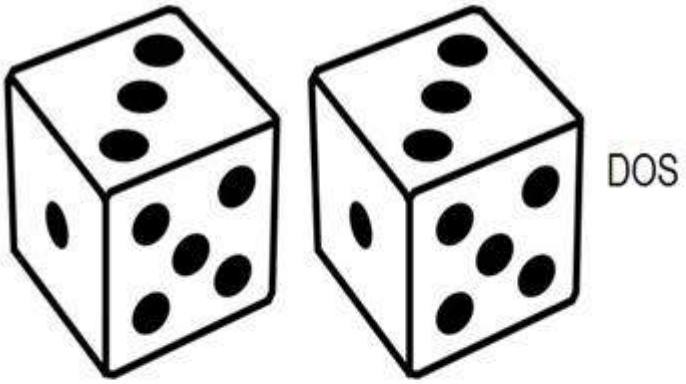


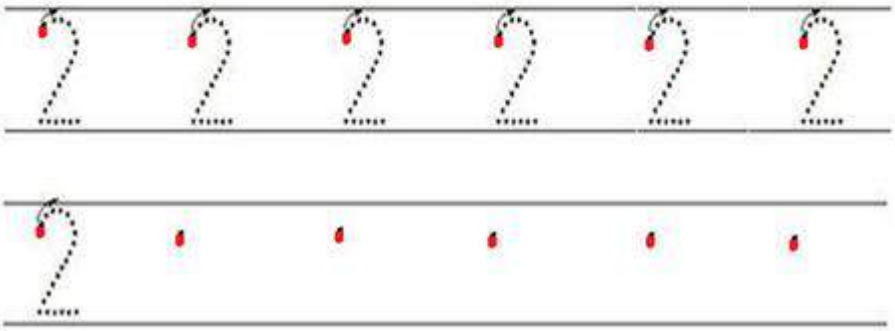

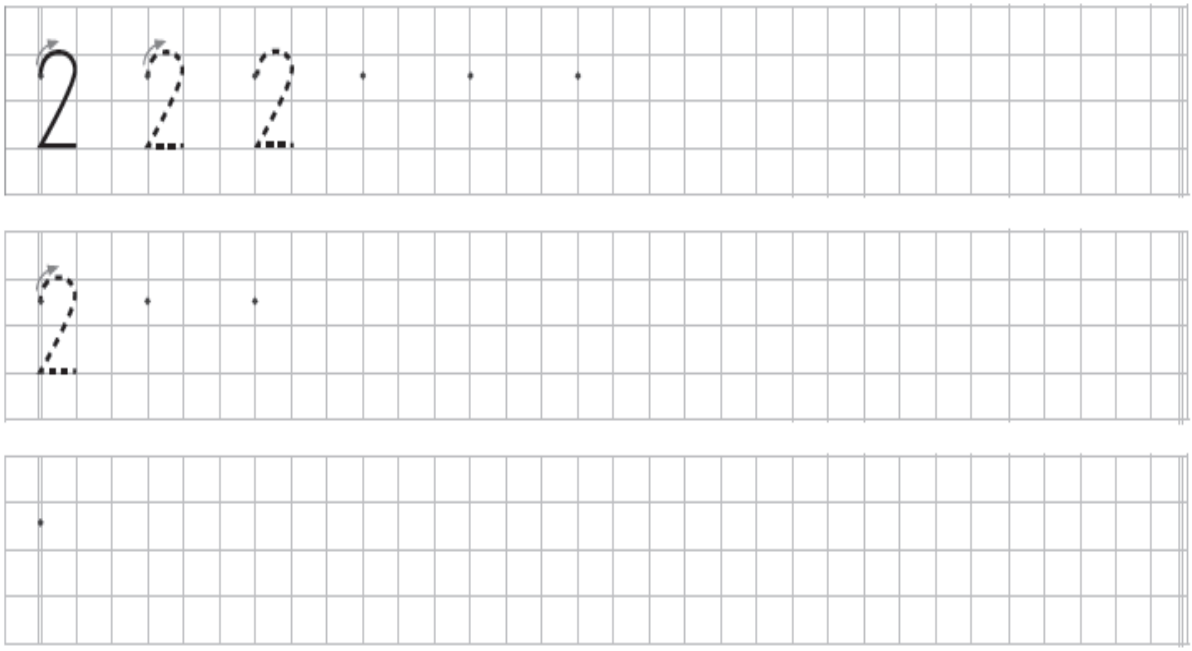

Fecha:_____

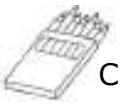

Colorea de rojo todos los 1 y de azul todos los  números 2

1 3 5 2 1 4 3 2

5 1 2 3 5 1 2 3

4 2 5 1 2 2 3 1

2 1 2 3 4 1 4 5

Fecha:_____

# Número 3

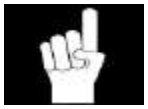

Verbaliza los movimientos: punto de partida, bajo curva a la derecha ( bis)

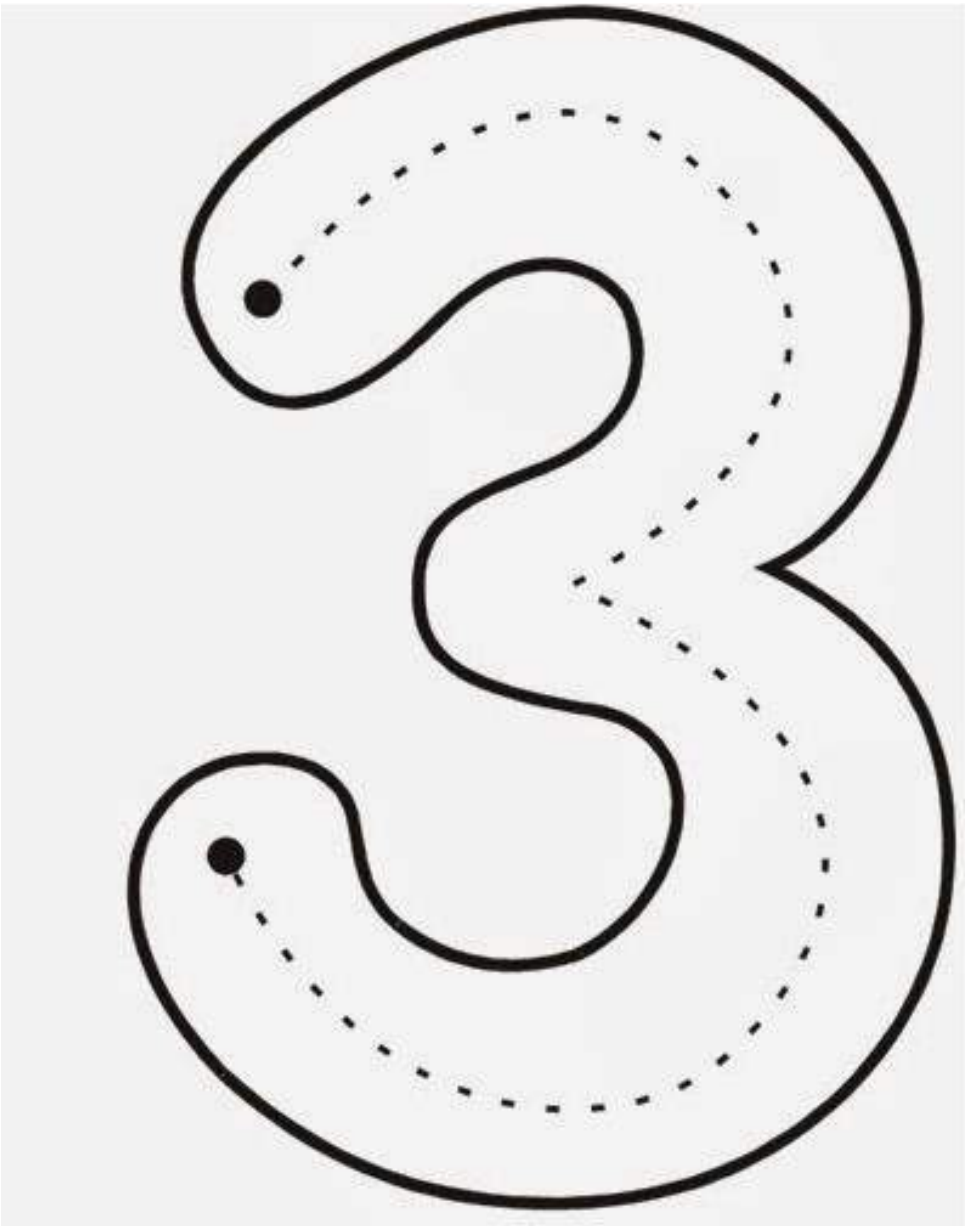

Repasa con tu dedo índice

Rellenar con dactilopintura.

Fecha:_____

Te invito a graficar el número 3.

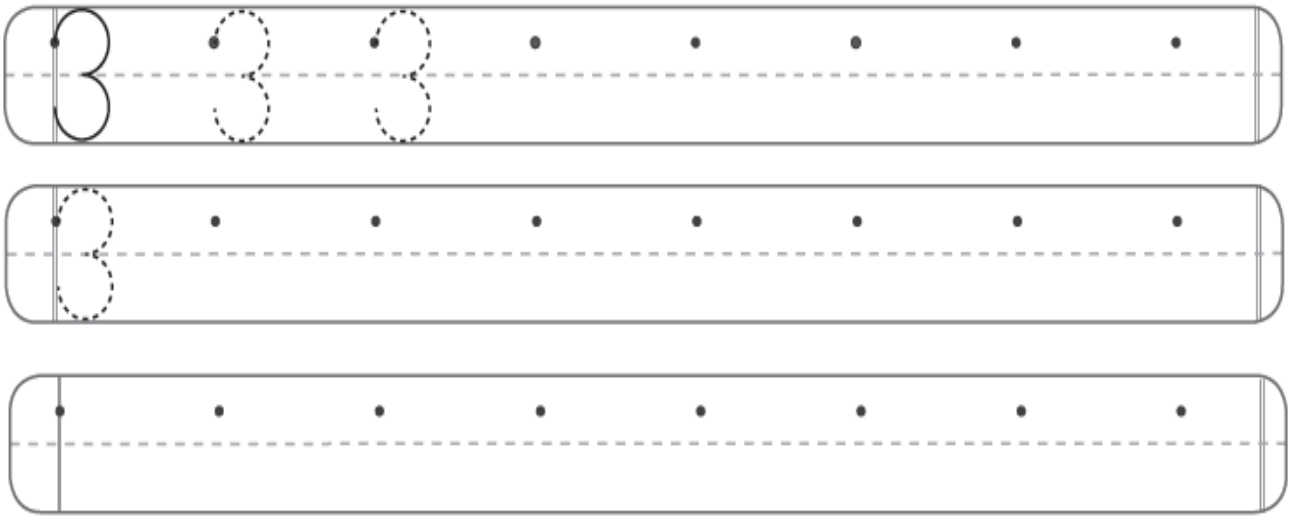

Grafica el número 3 en la hoja cuadriculada.

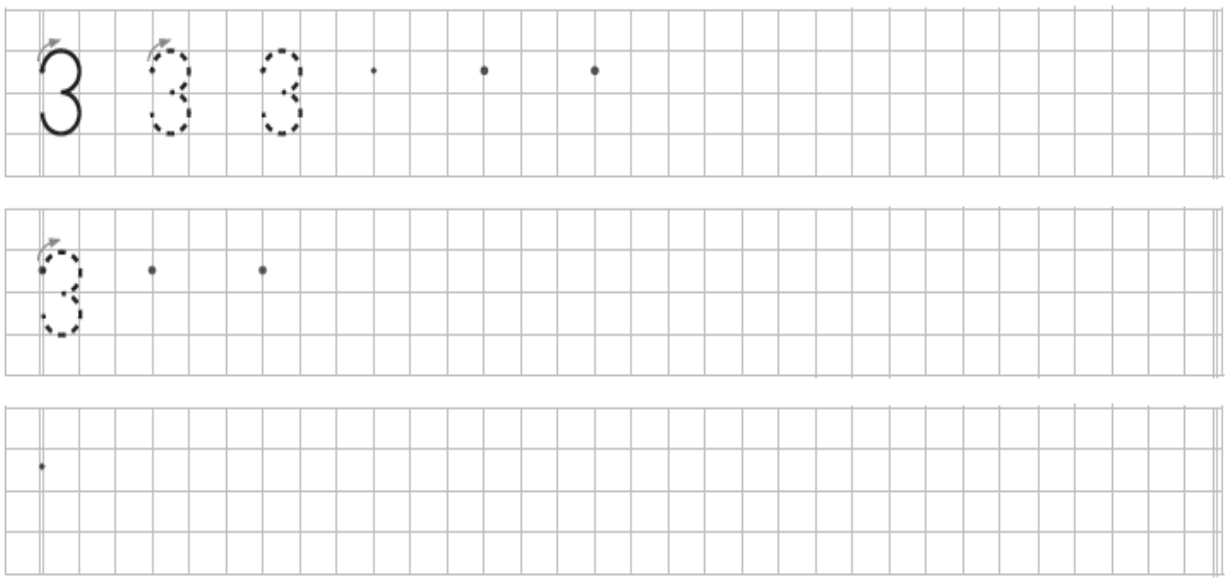

Fecha:_____

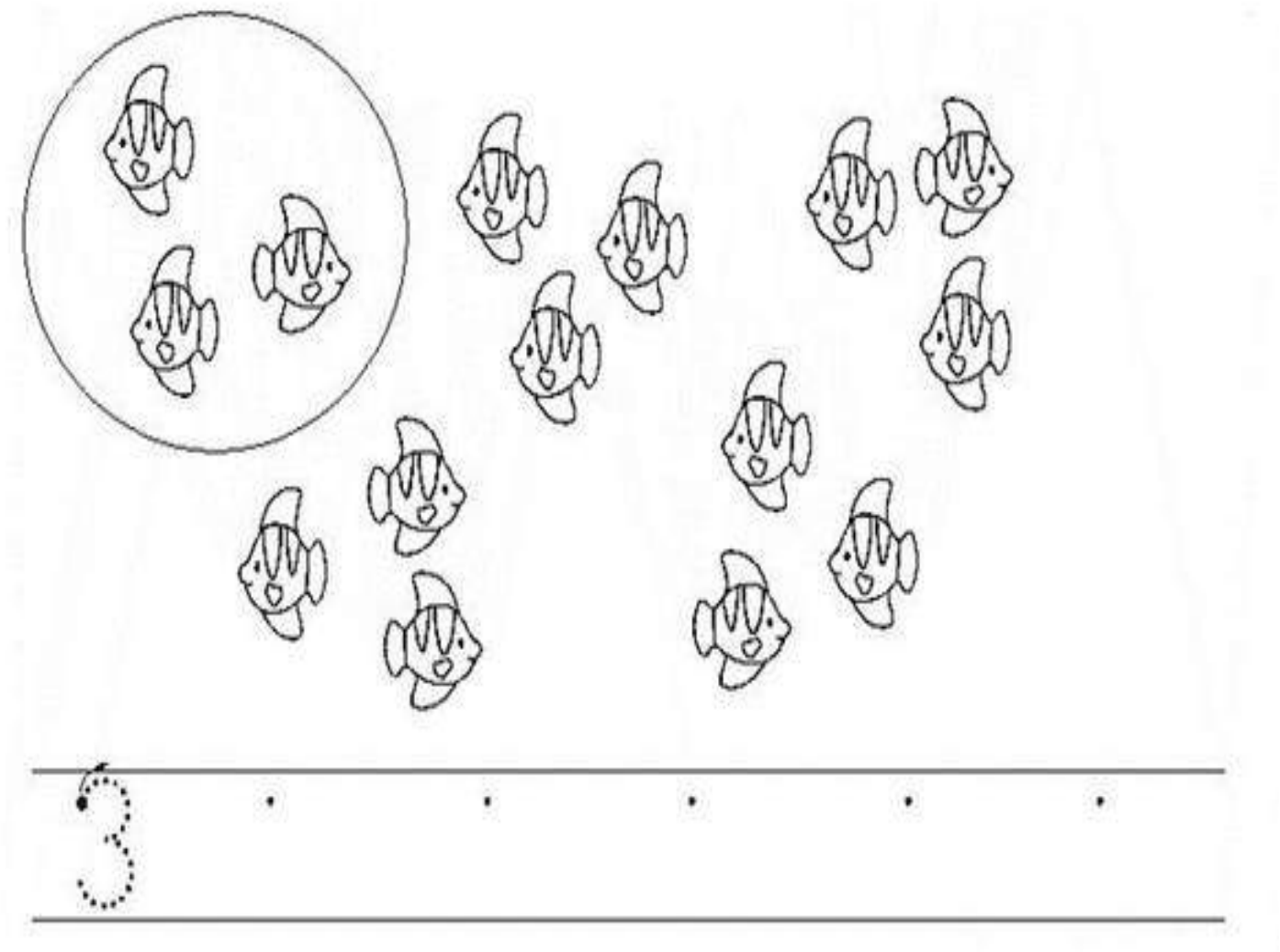

Forma conjuntos de 3 elementos y graficar desde le punto de inicio.

Fecha:_____

# Patrones

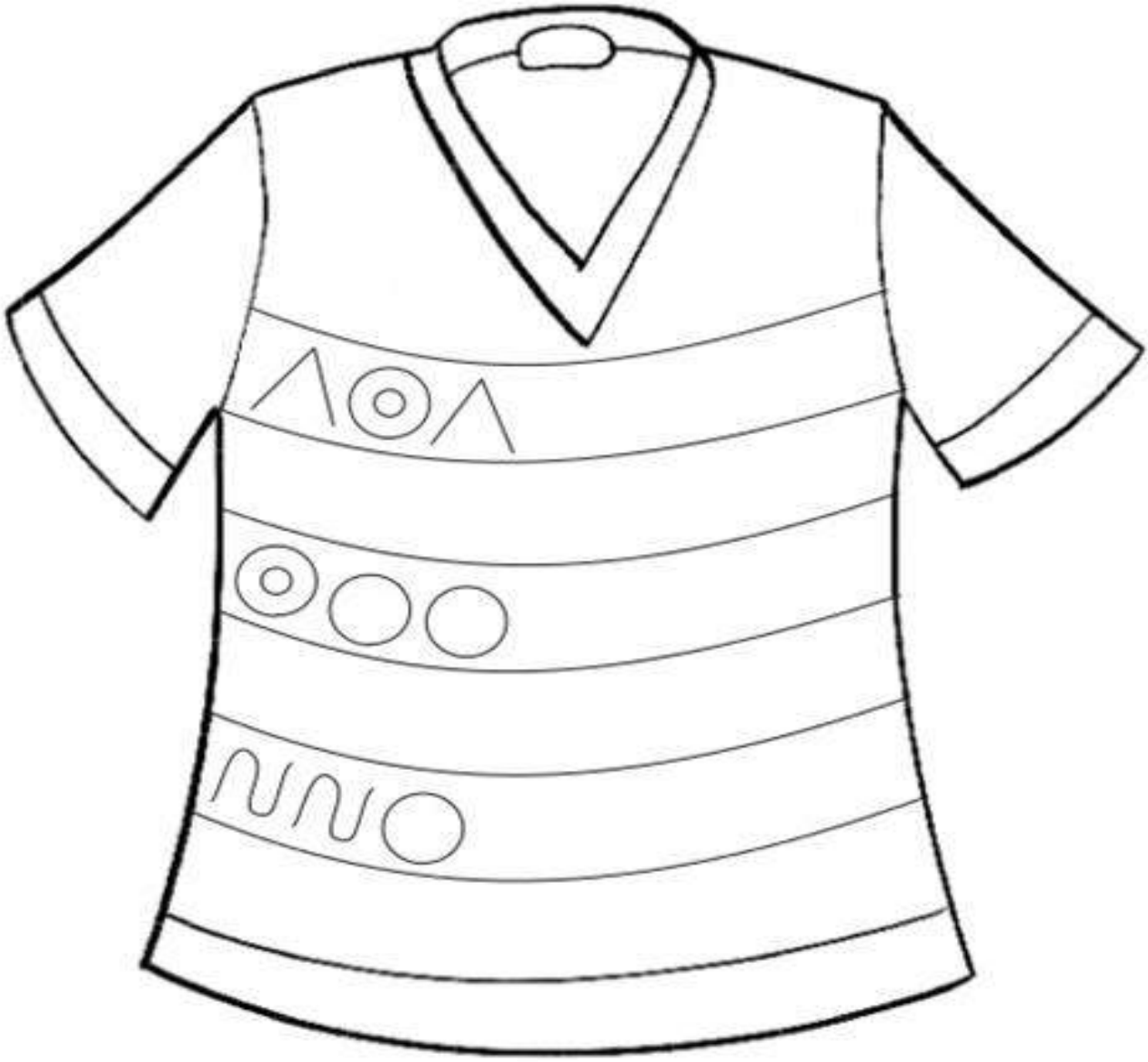

Completa el patrón A-B.

Fecha:_____

# Número 4

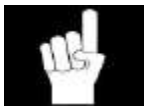

Verbalización: Punto de partida, bajo línea vertical, doblo horizontal levanto y bajo lento.

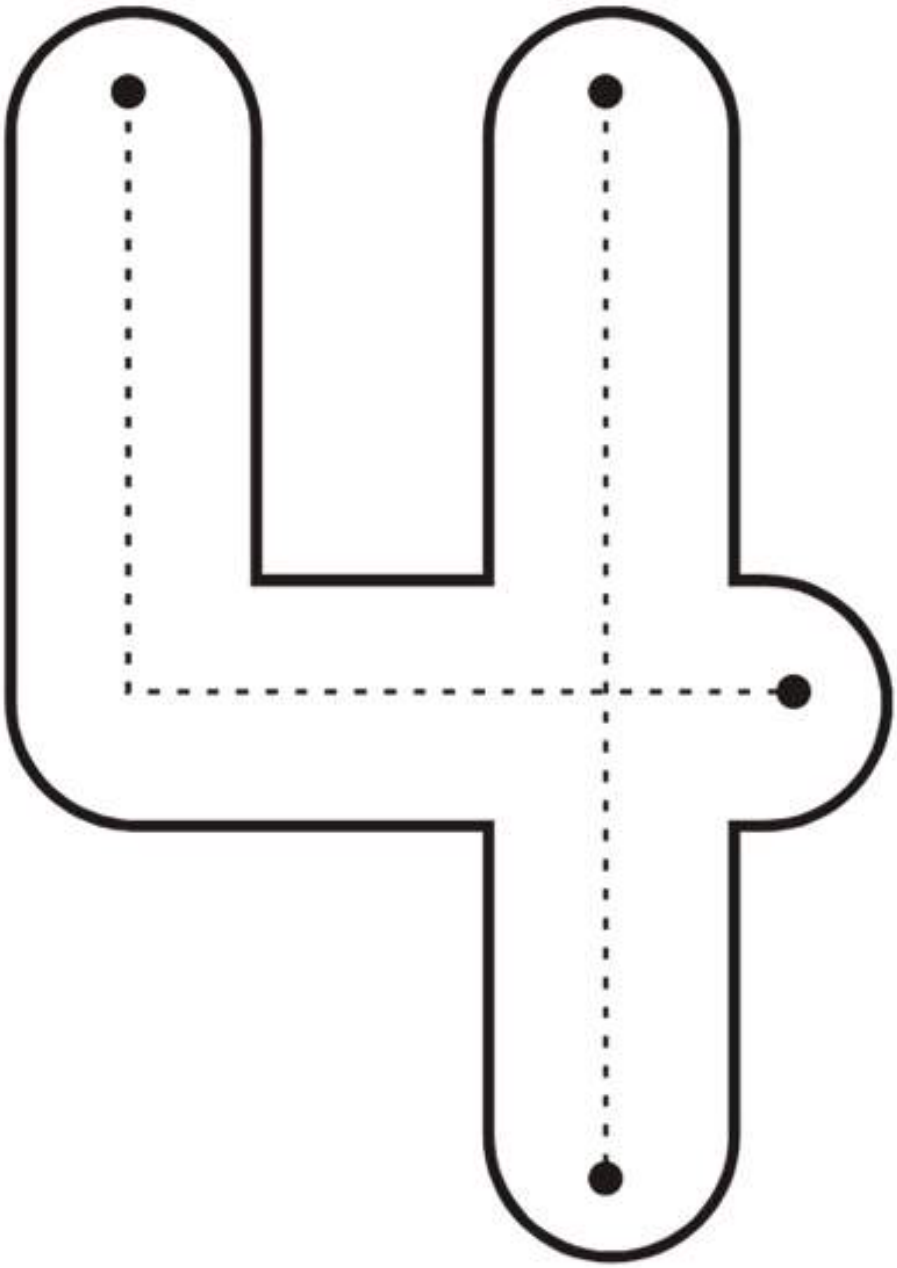

Repasa con tu dedo índice.

Rellenar con papel lustre picado.

Fecha:_____

Te invito a graficar el número 4.

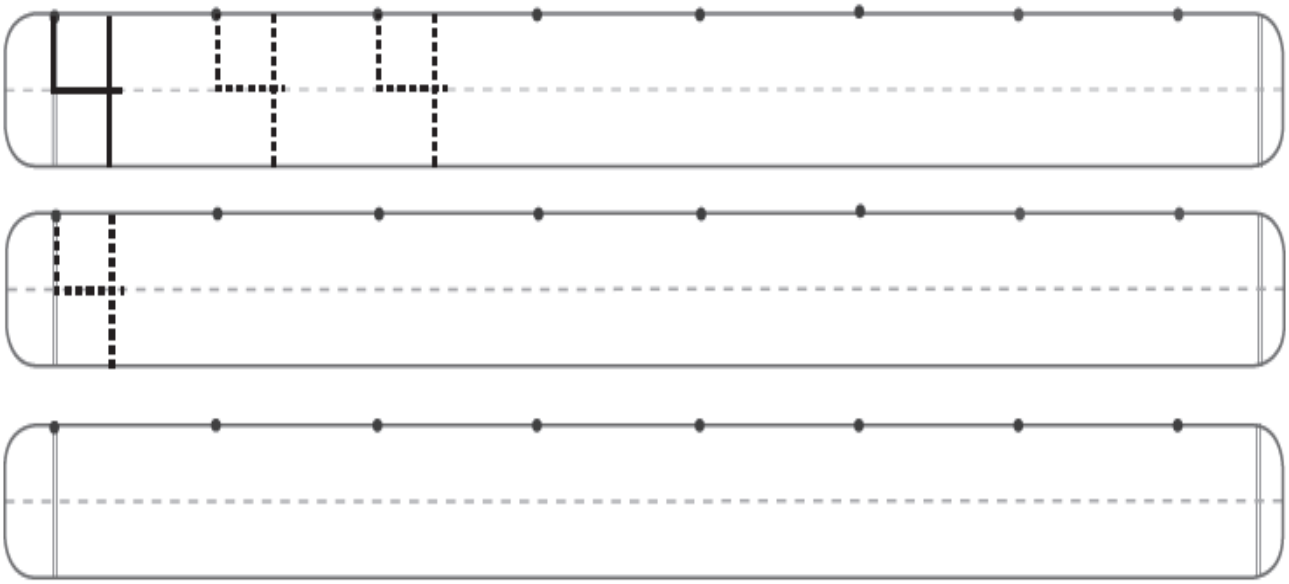

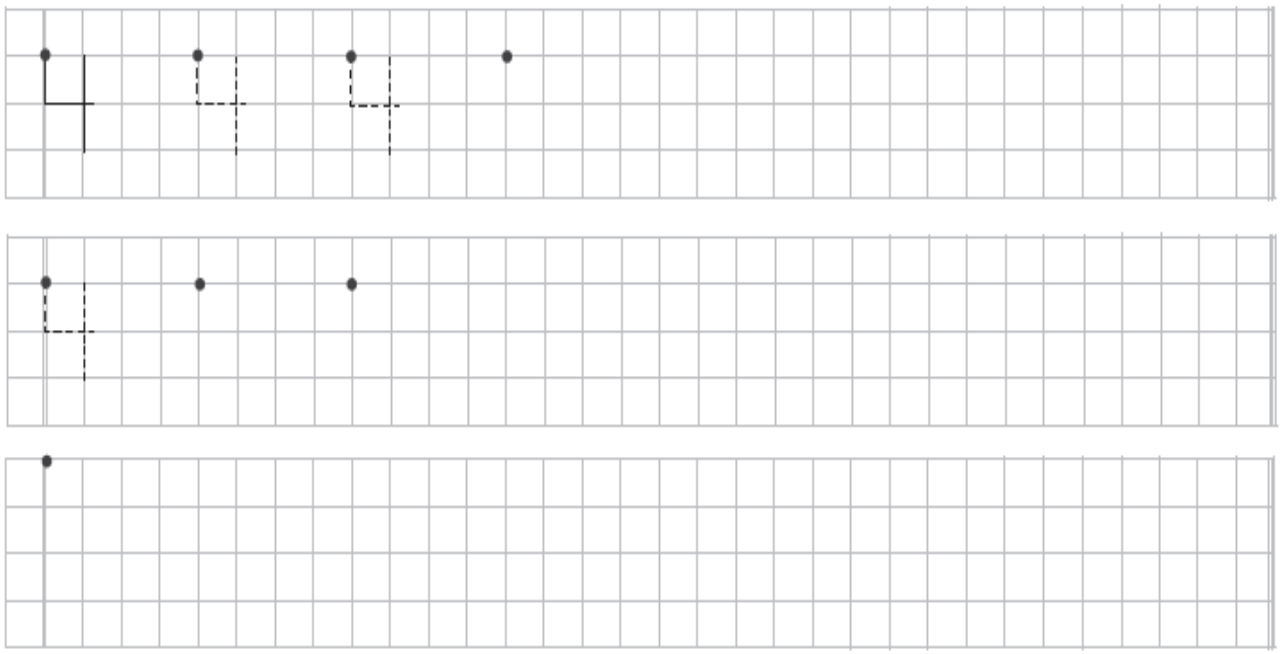

Fecha:_____

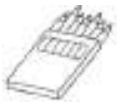

Colorea el grupo que tiene 4 elementos.

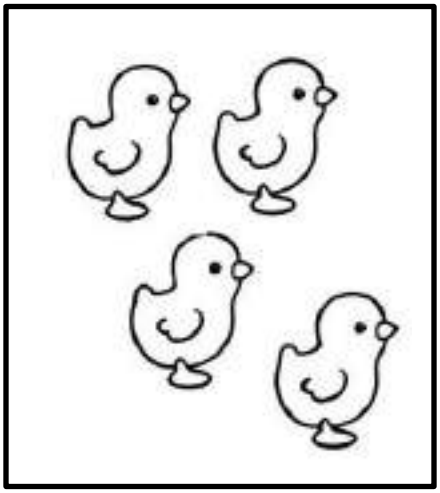

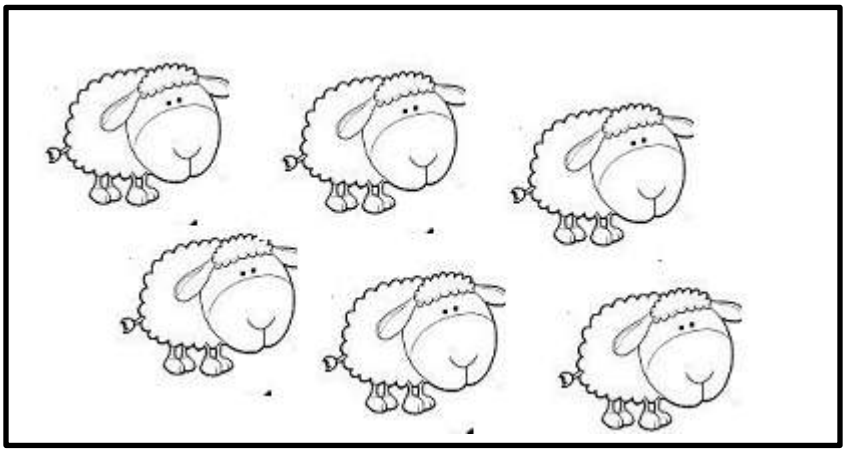

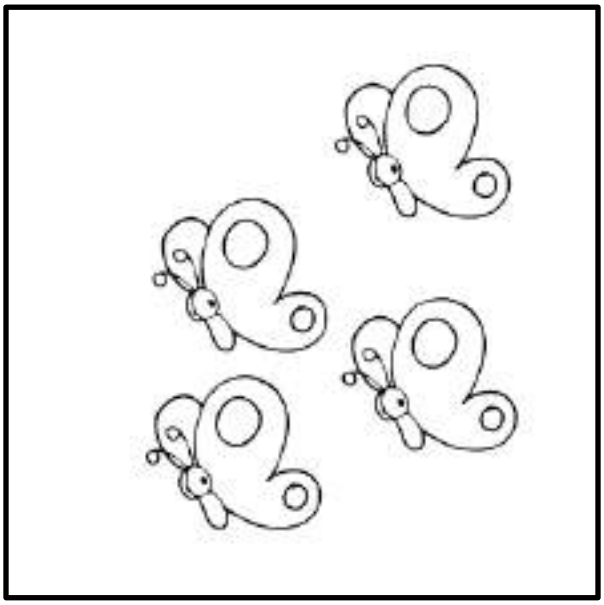

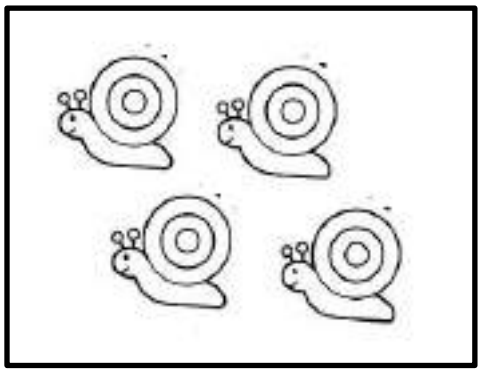

Fecha:_____

# Número 5

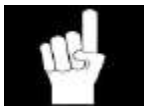

Verbalización: Punto de partida, avanzo recto a la izquierda, bajo vertical, línea curva a la derecha.

Repasa con tu dedo índice

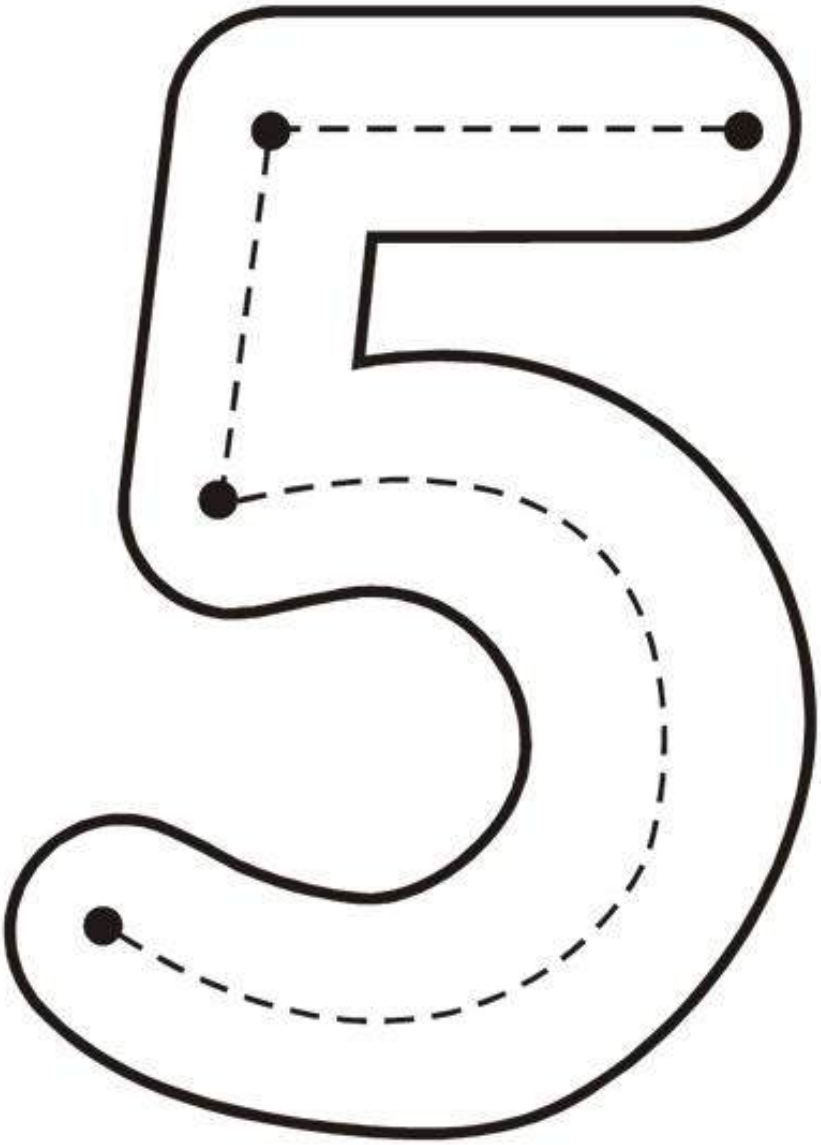

Rellena con lana picada y dibuja 5 elementos relacionados a la unidad.

Fecha:_____

Grafica verbalizando el número.

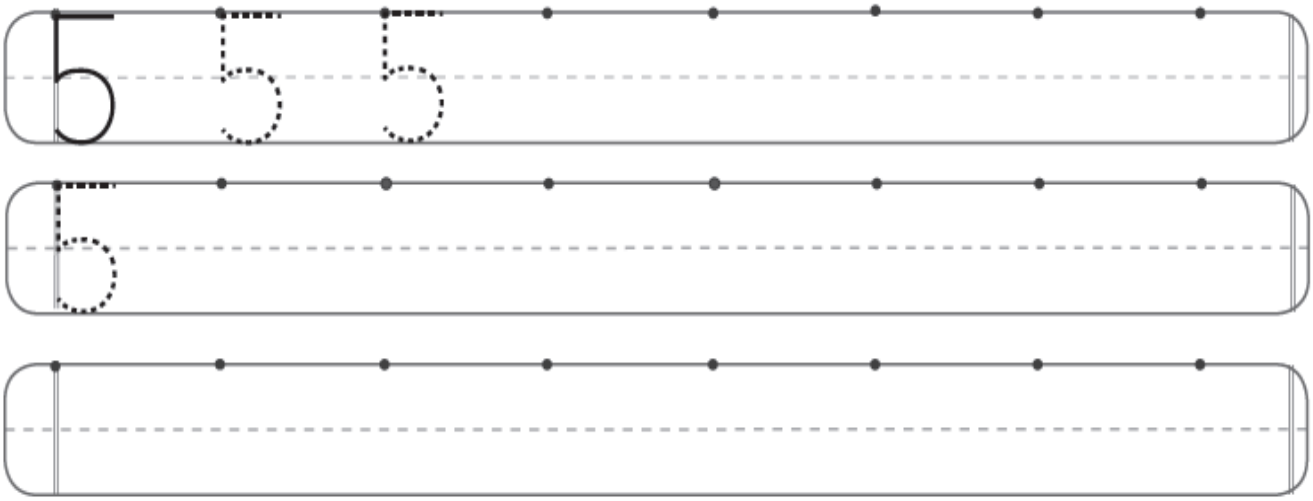

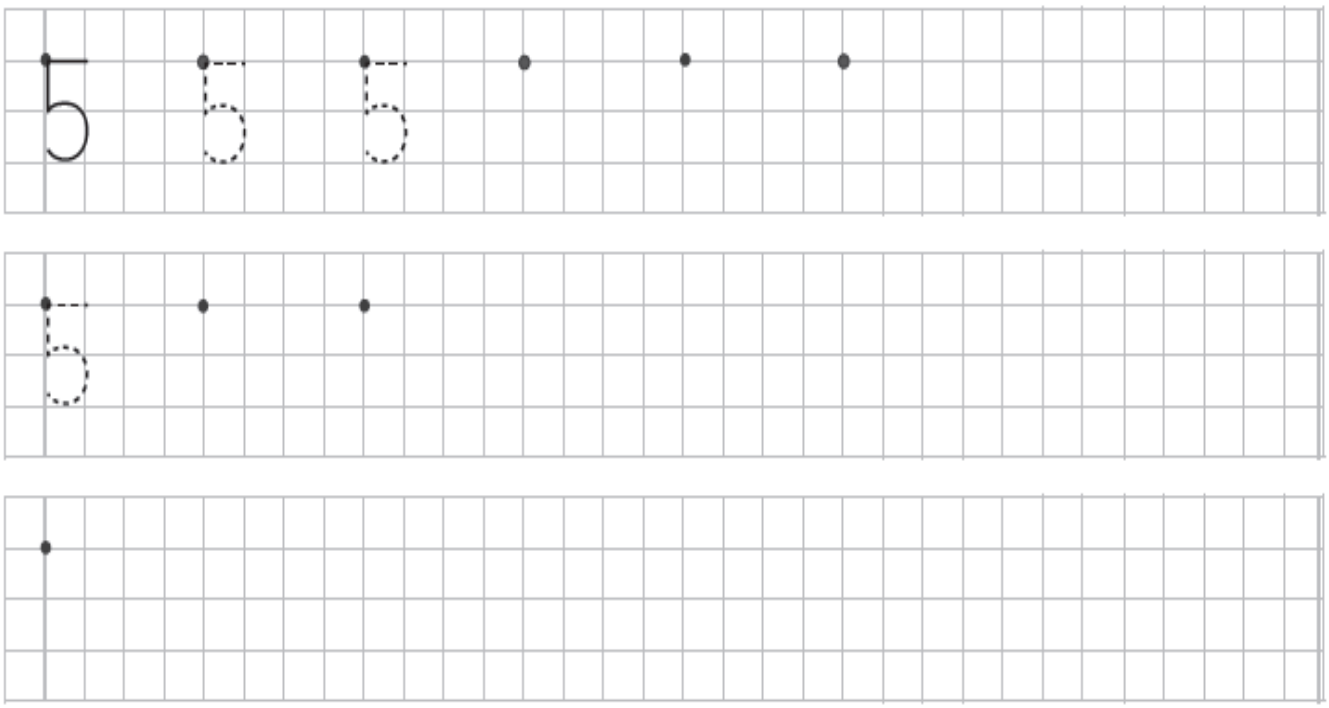

Fecha:_____

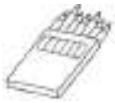

Te invito a colorear según el número.

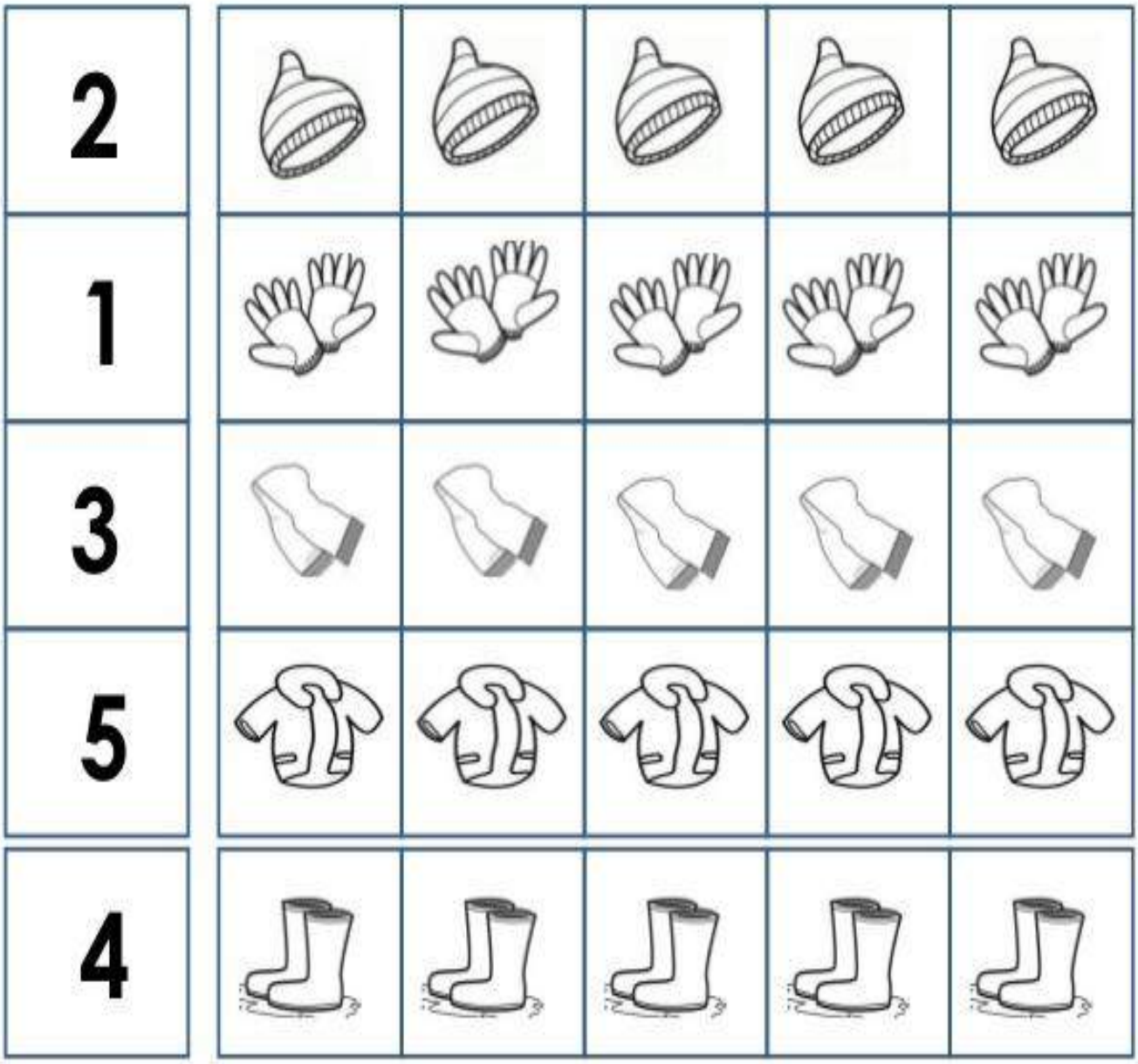


Fecha:_____

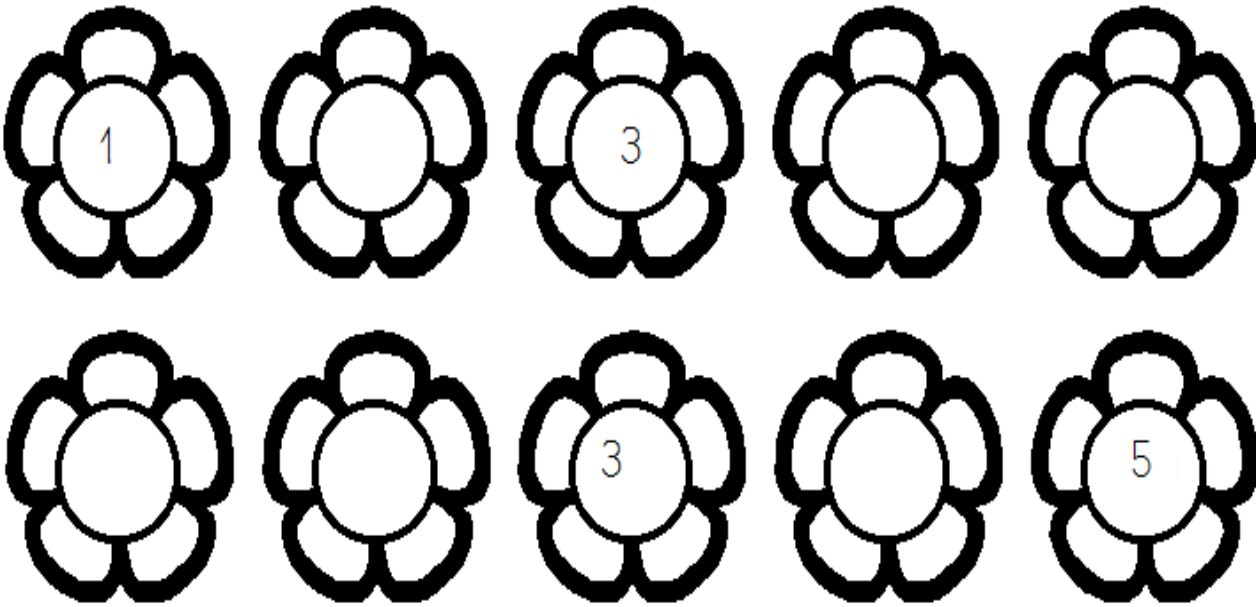

Completa la secuencia númerica.

Grafica los número del 1 al 5 y viceversa, siguiendo la secuencia.

1 - - - -

5 - - - -

Fecha:_____

# Número 6

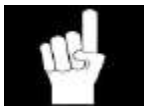

Verbalización: Punto de partida, bajo curvo diagonal, círculo a la derecha y cierro.

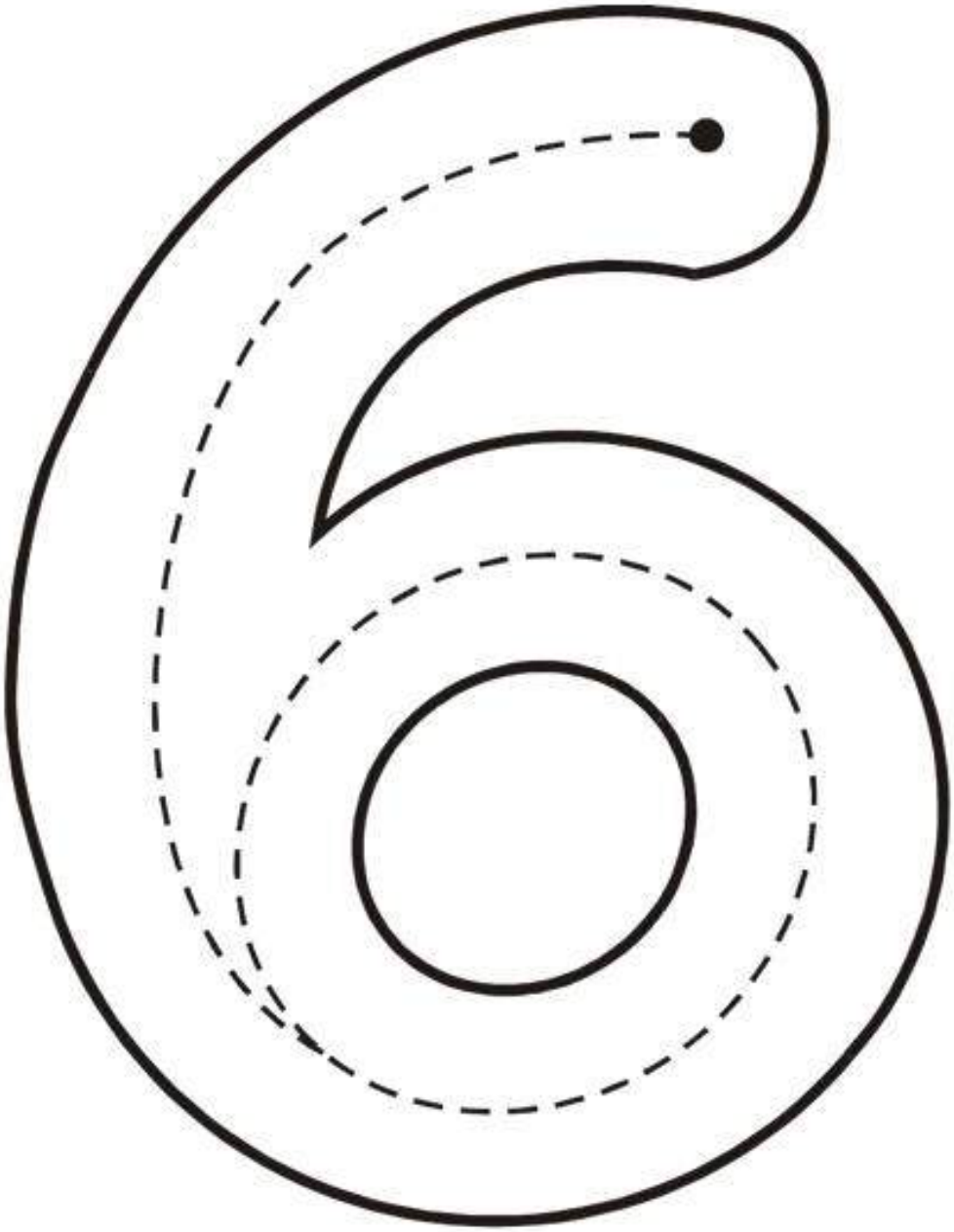

Repasa con tu dedo índice

Pinta el número 6 con dáctilo-pintura.

Fecha:_____

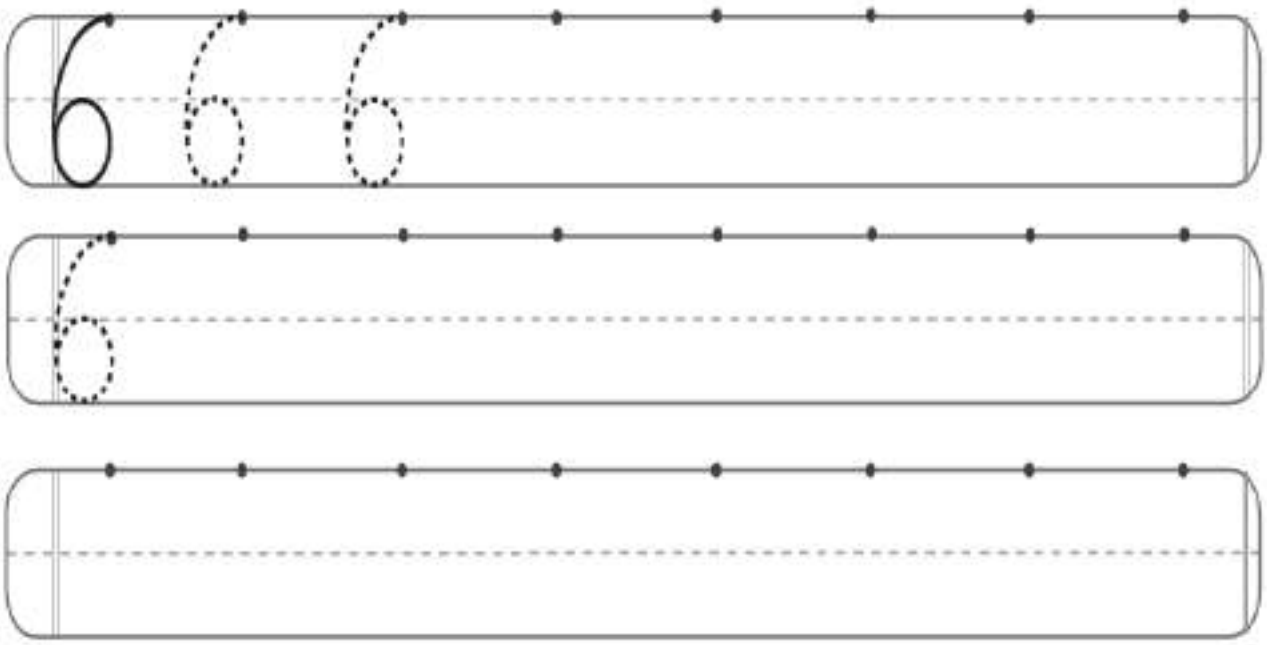

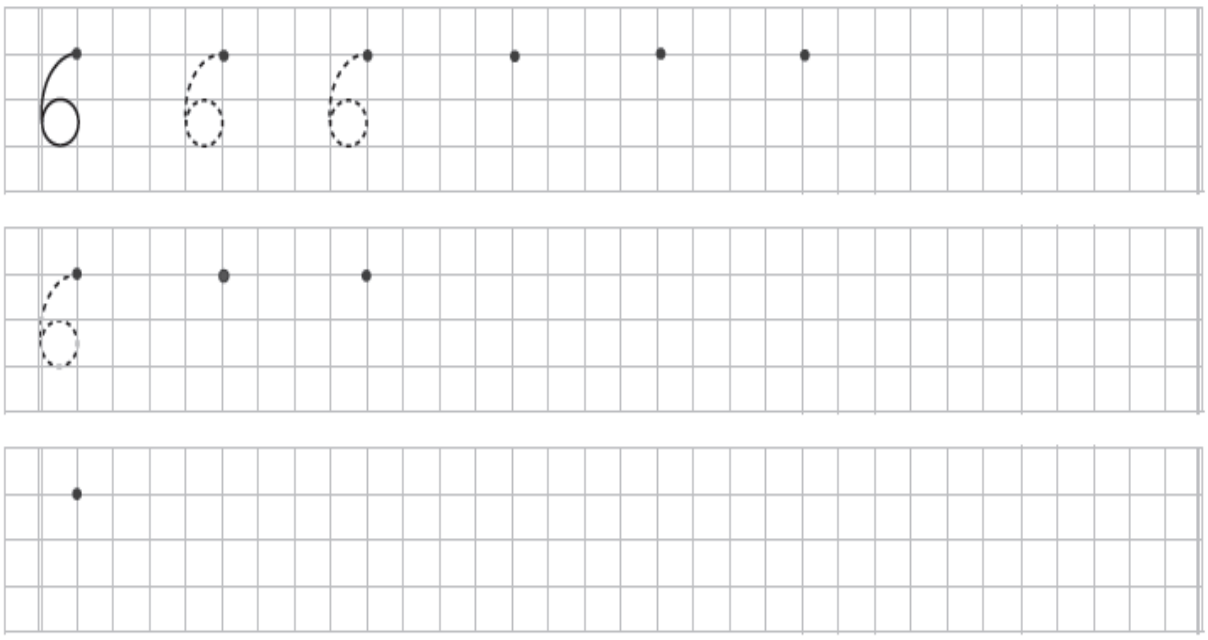

Grafica verbalizando el número.

Fecha:_____

Observa el cuadrado y marca con **X** sólo los números 6.

| | | | | | | |
|---|---|---|---|---|---|---|
| 6 | 6 | 6 | 0 | 6 | 6 | 6 |
| | 8 | 6 | 2 | 6 | 9 | 6 |
| | 6 | 6 | 8 | 6 | 3 | 6 |
| | 6 | 5 | 3 | 6 | 2 | 6 |
| | 6 | 6 | 9 | 6 | 0 | 6 |
| | 3 | 6 | 6 | 6 | 8 | 6 |
| | | | | | | 6 |

Te invito a graficar los números del 1 al 6

| | | | | | |
|---|---|---|---|---|---|
| | | | | | |

Fecha:_____

# El círculo

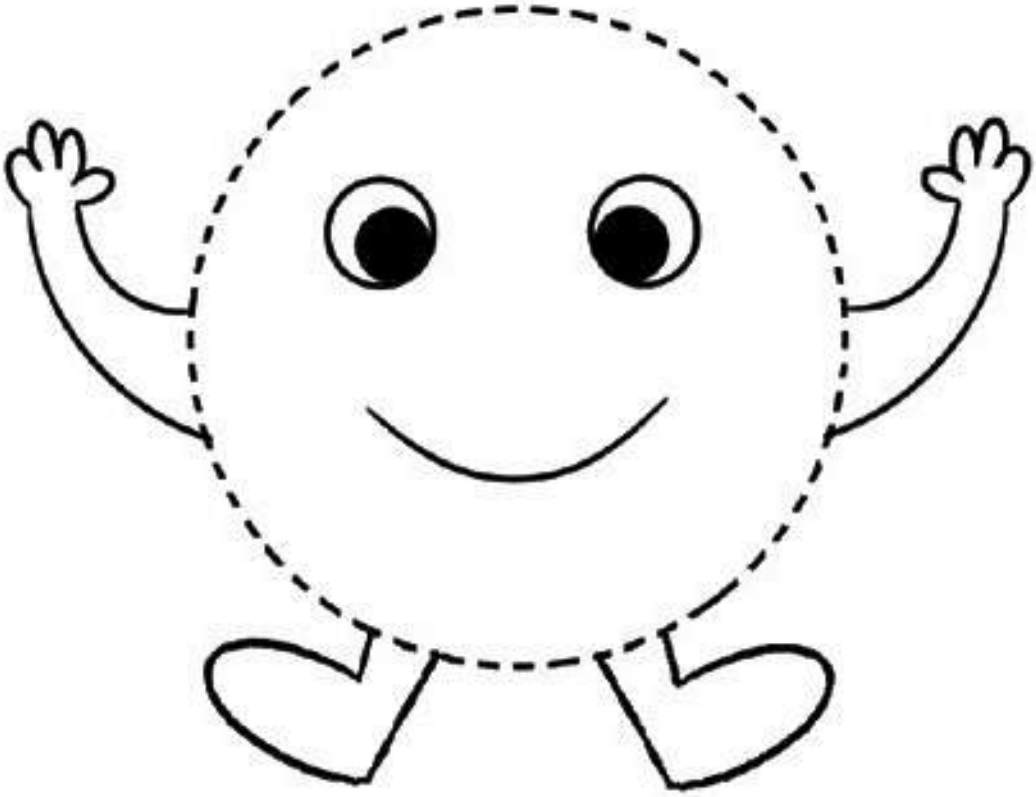

Soy el círculo.
Repasa mi exterior y colorea mi interior.

Fecha:_____

# Patrones

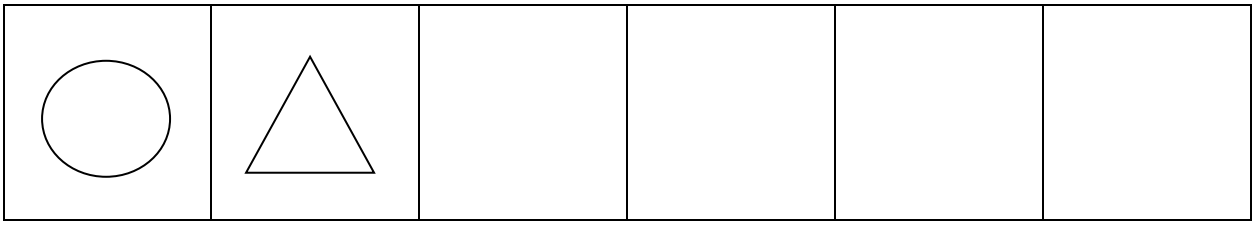

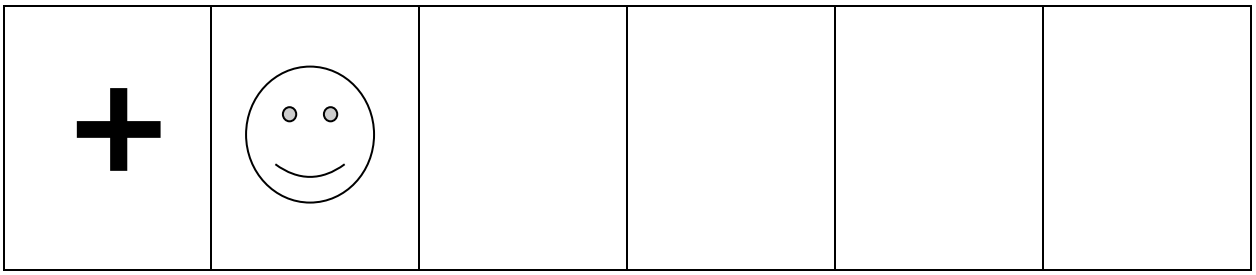

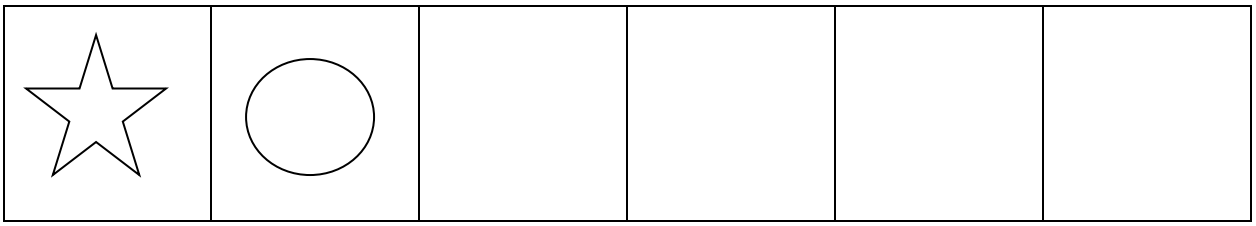

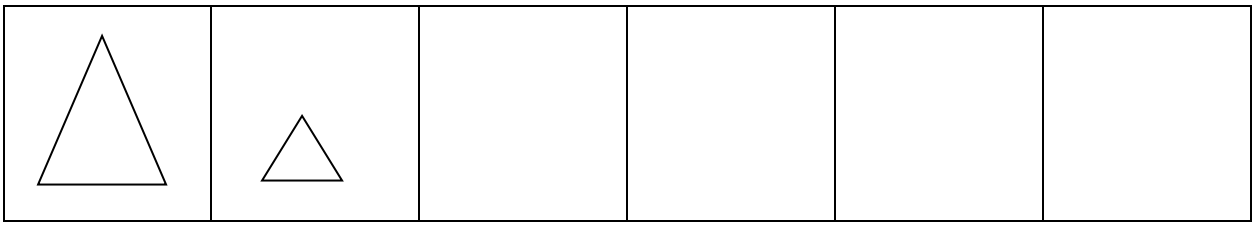

Completa los patrones A-B

Fecha:_____

# Secuencias

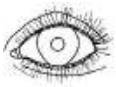
Observa la secuencia y grafica los números del 1 al 4 según corresponda.

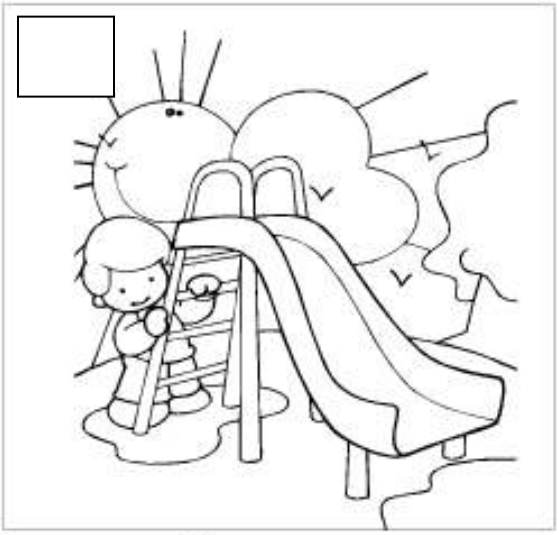

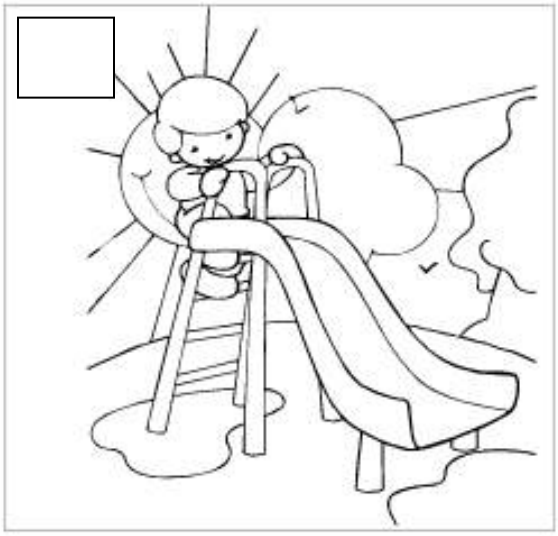

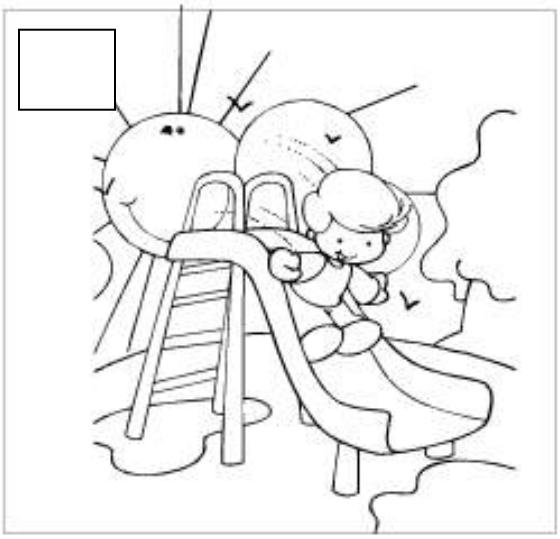

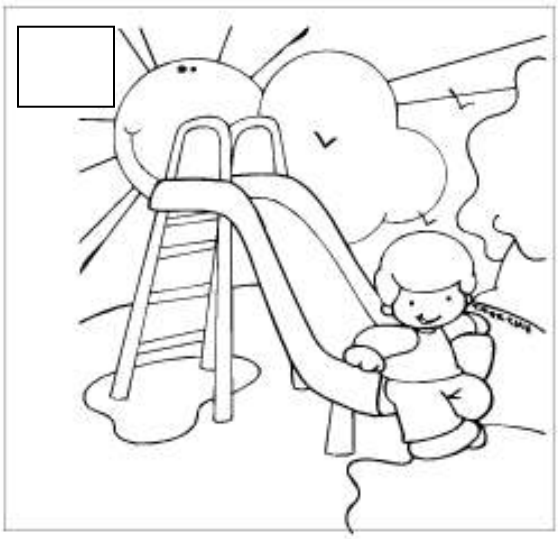

Fecha:_____

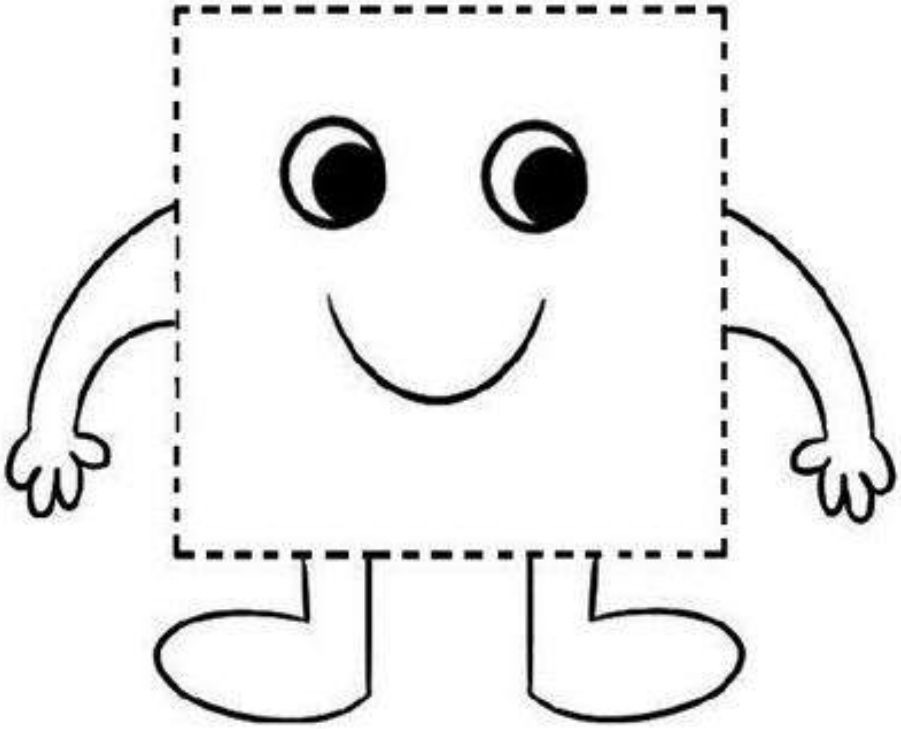

Soy el
cuadrado.
Repasa mis
cuatro
lados y
coloréame.

Fecha:_____

# Antecesor y sucesor

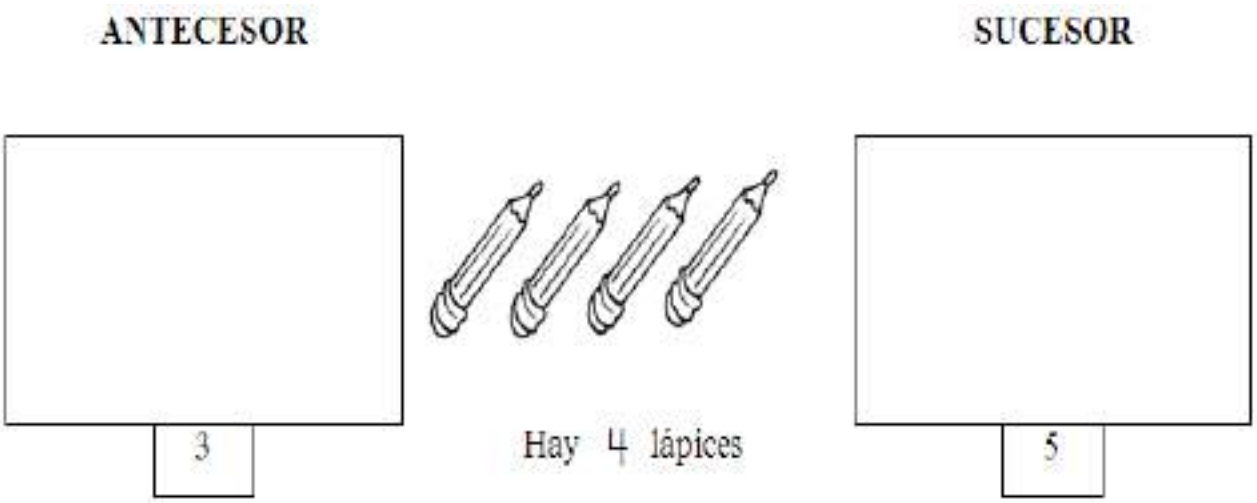


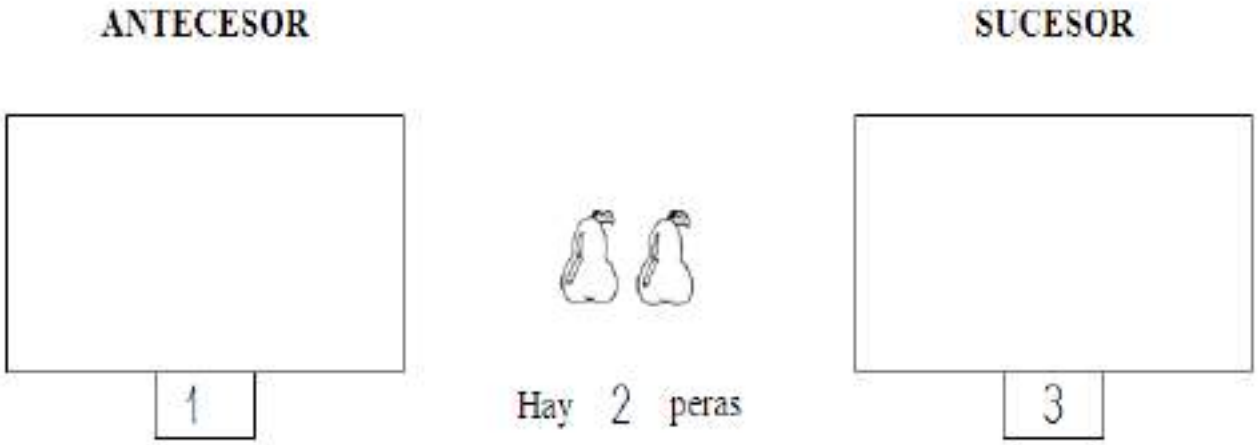


Ejercita:

| Antecesor | | Sucesor |
|---|---|---|
| | 4 | |
| | 2 | |
| | 5 | |

Fecha:_____

# Secuencia numérica

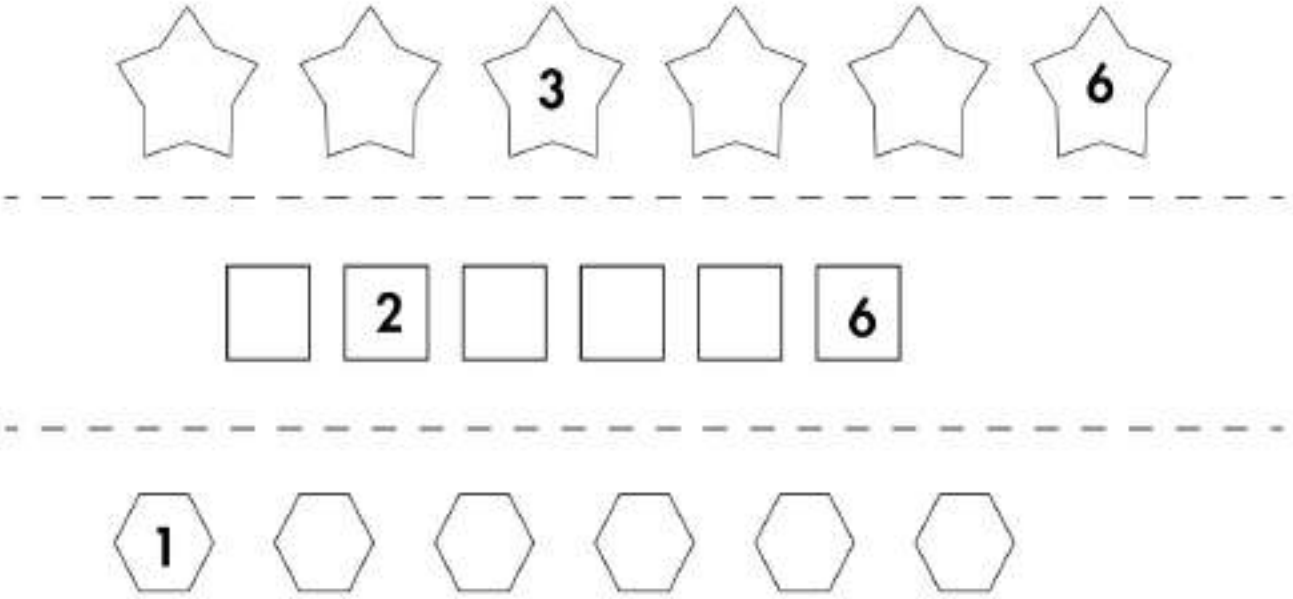

Grafica los números para formar la secuencia

Ahora te invito a ti a graficar los números del 1 al 6.

| | | | | | |
|---|---|---|---|---|---|
| | | | | | |

Ahora viceversa

| | | | | | |
|---|---|---|---|---|---|
| | | | | | |

Fecha:_____

# Número 7

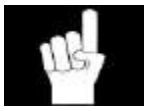

Verbalización: punto de partida, avanzo recto a la derecha, bajo recto vertical, levanto línea pequeña horizontal.

Repasa con tu dedo índice

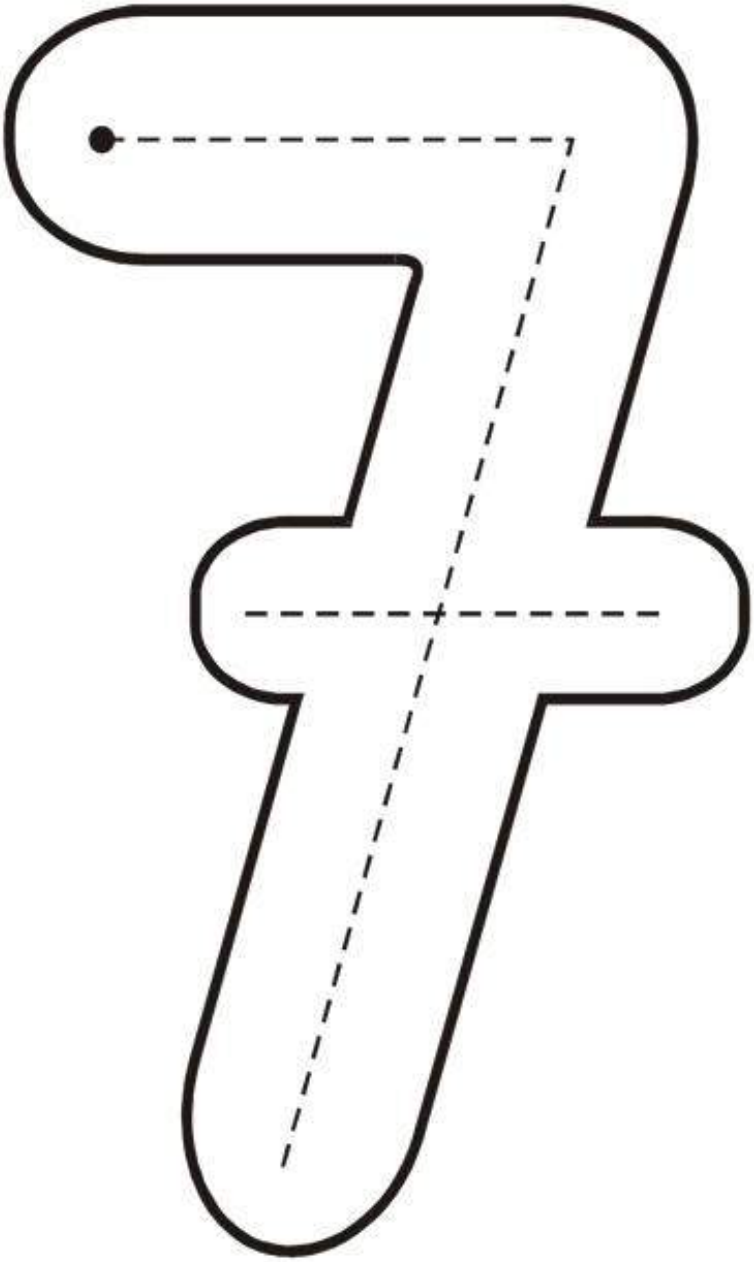

Achura con muchas **X** de colores y dibuja 7 pelotas.

Fecha:_____

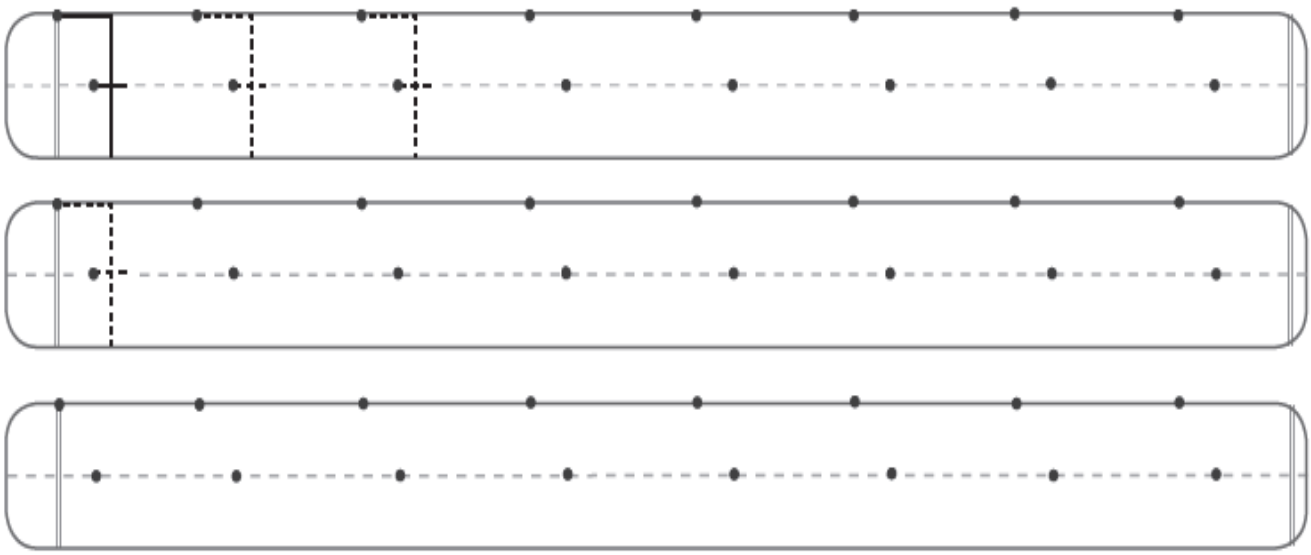

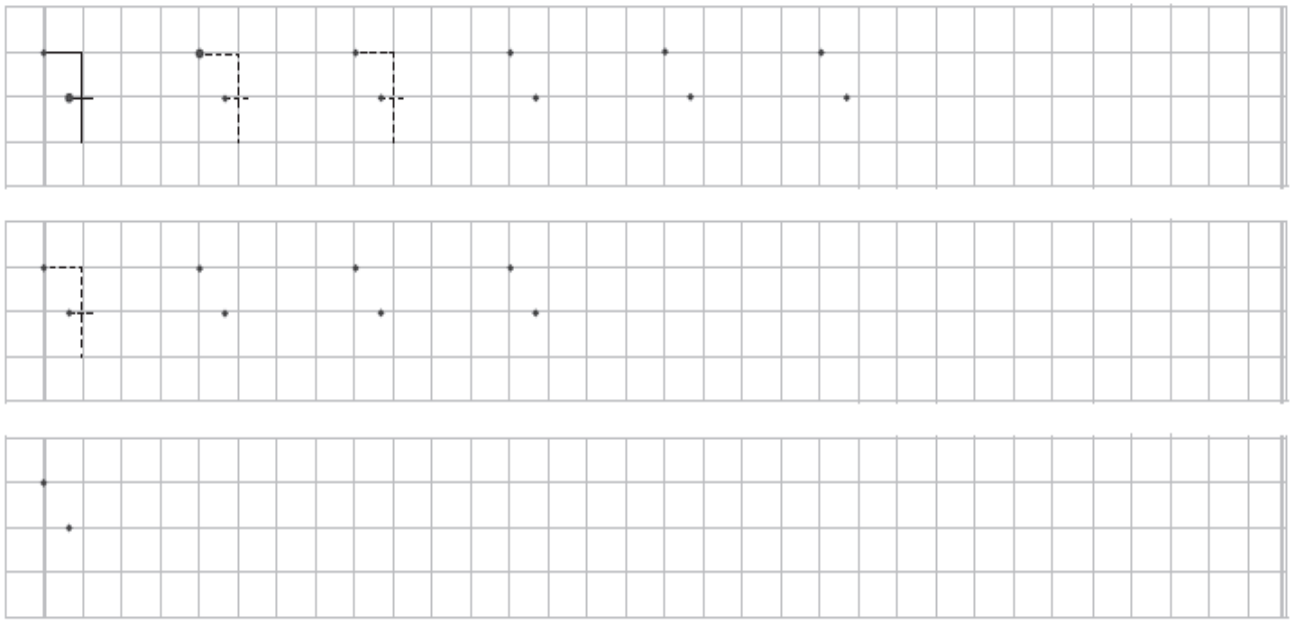

Te invitamos a graficar

Fecha:_____

# Patrones

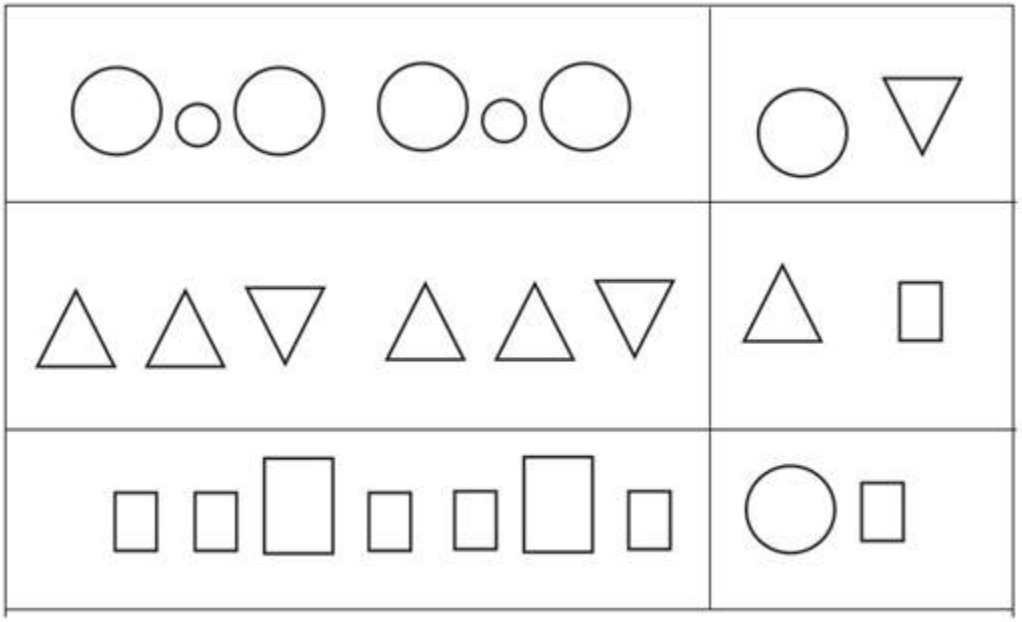

Marca con una **X** la figura que sigue en el patrón

Ahora te invitamos a crear 2 patrones utilizando papel lustre.

| | | | | | |
|---|---|---|---|---|---|
| | | | | | |

| | | | | | |
|---|---|---|---|---|---|
| | | | | | |

Fecha:_____

# Número 8

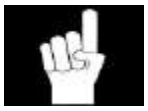

Verbalización: Punto de partida , curva a la izquierda, doblo curvo a la derecha, cierro en punto de inicio.

Repasa con tu dedo índice

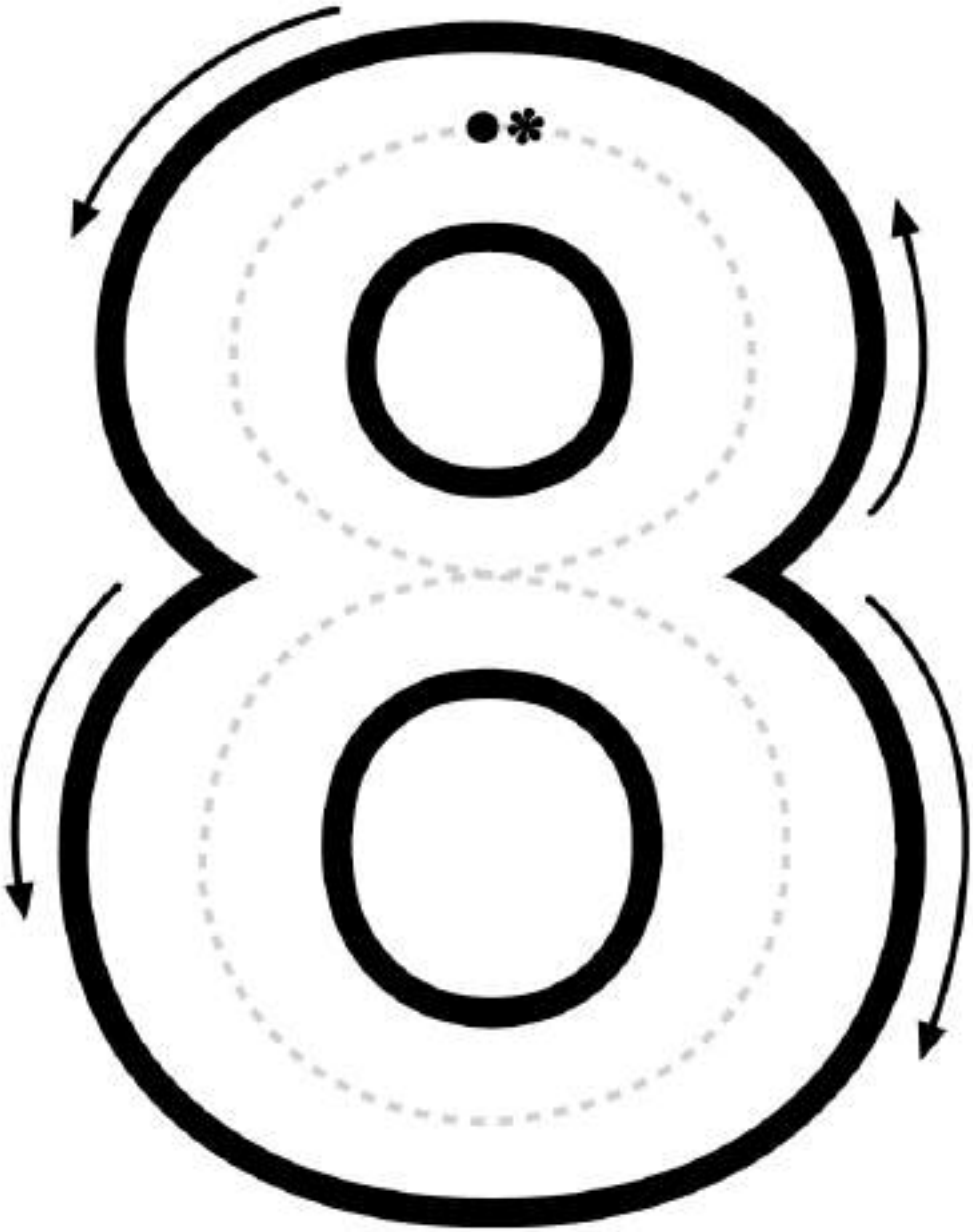

Achurar con círculos de colores.

Fecha:_____

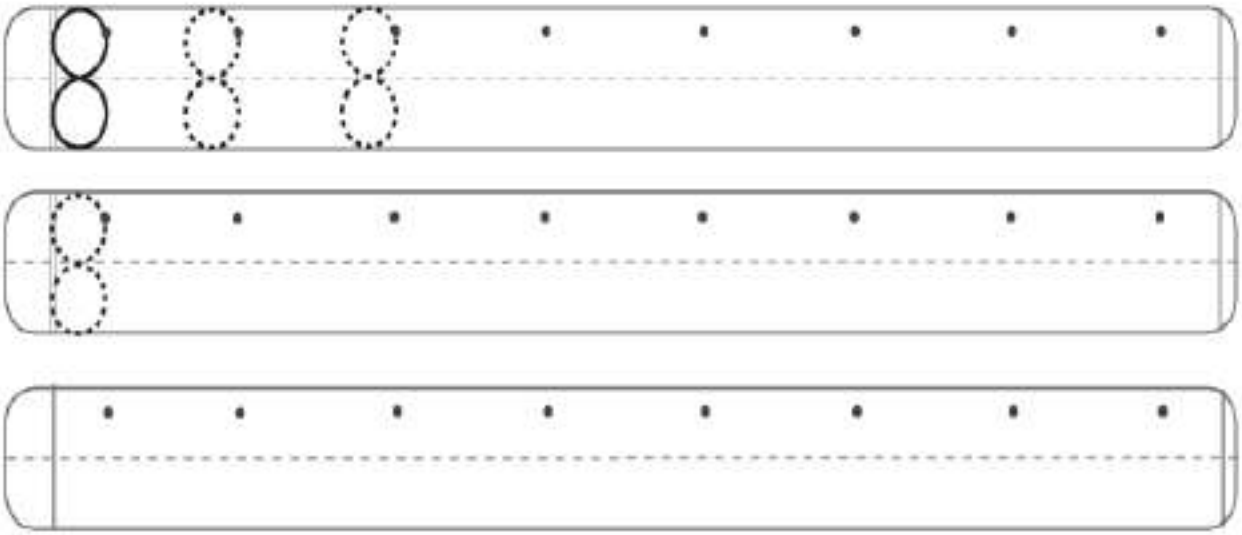

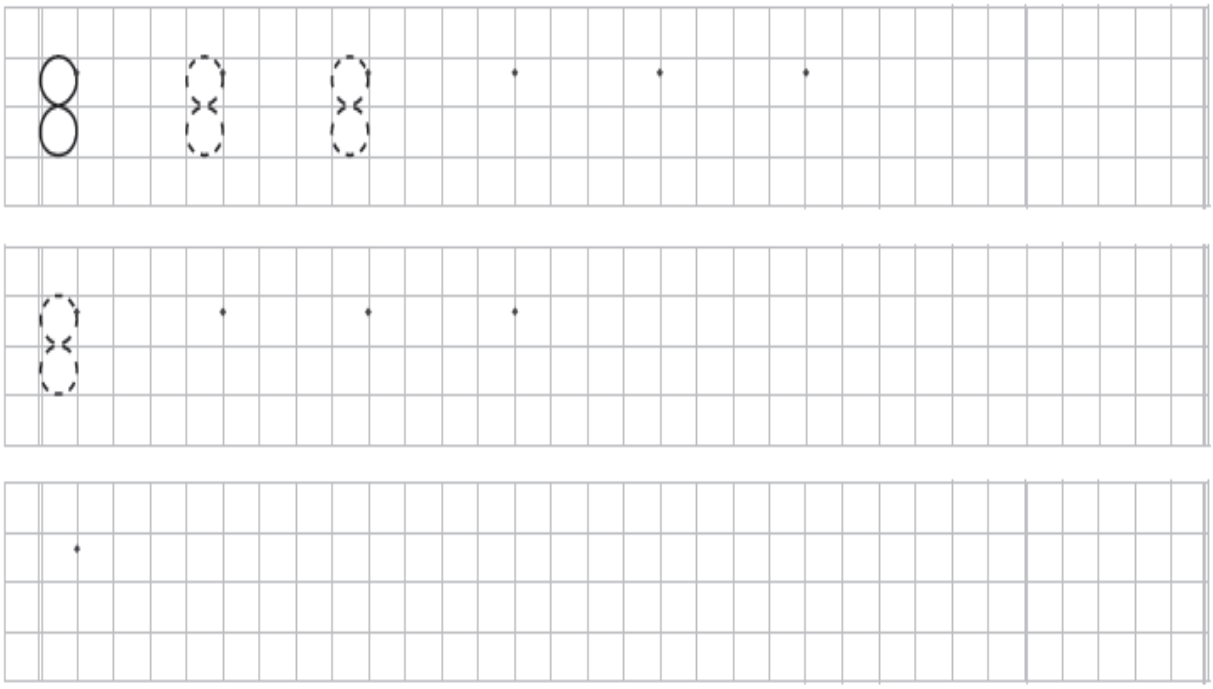

Te invitamos a graficar

Fecha:_____

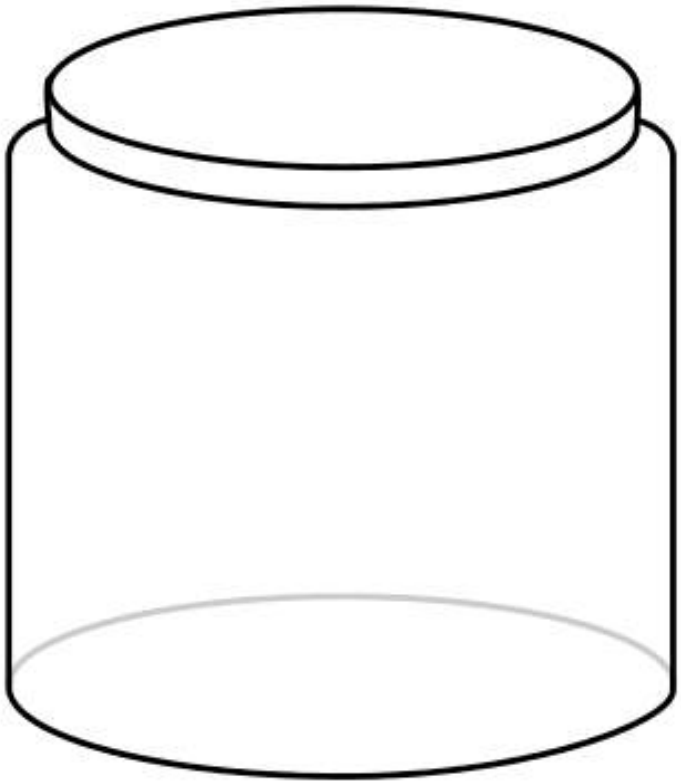

Dibuja 8 pelotas dentro del brasco,luego repasa con tu lápiz de color los números.

0 1 2 3 4

5 6 7 8 9

Fecha:_____

# Signo más

## ¿Qué es sumar?
## Sumar es añadir

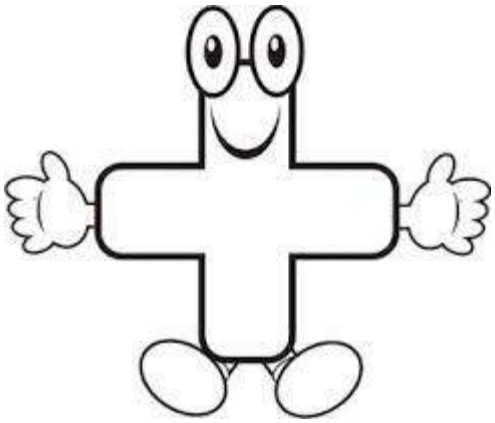

Te invito a colorear de rojo.

Ahora te invitamos a resover un problema con nuestro amigo Suma.

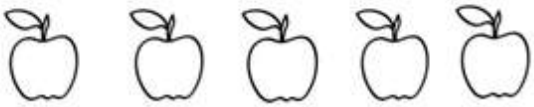

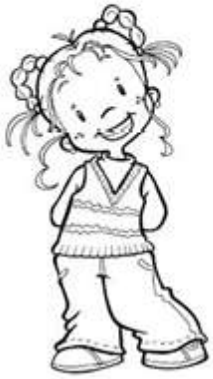

Javiera tenía cinco manzanas y compro cuatro más
¿cuántas manzanas tiene ahora?

5 + 4=

Fecha:_____

# Seriación

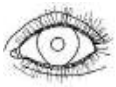
Observa con atención los lápices y númeralos desde el más corto al más largo. Colorea

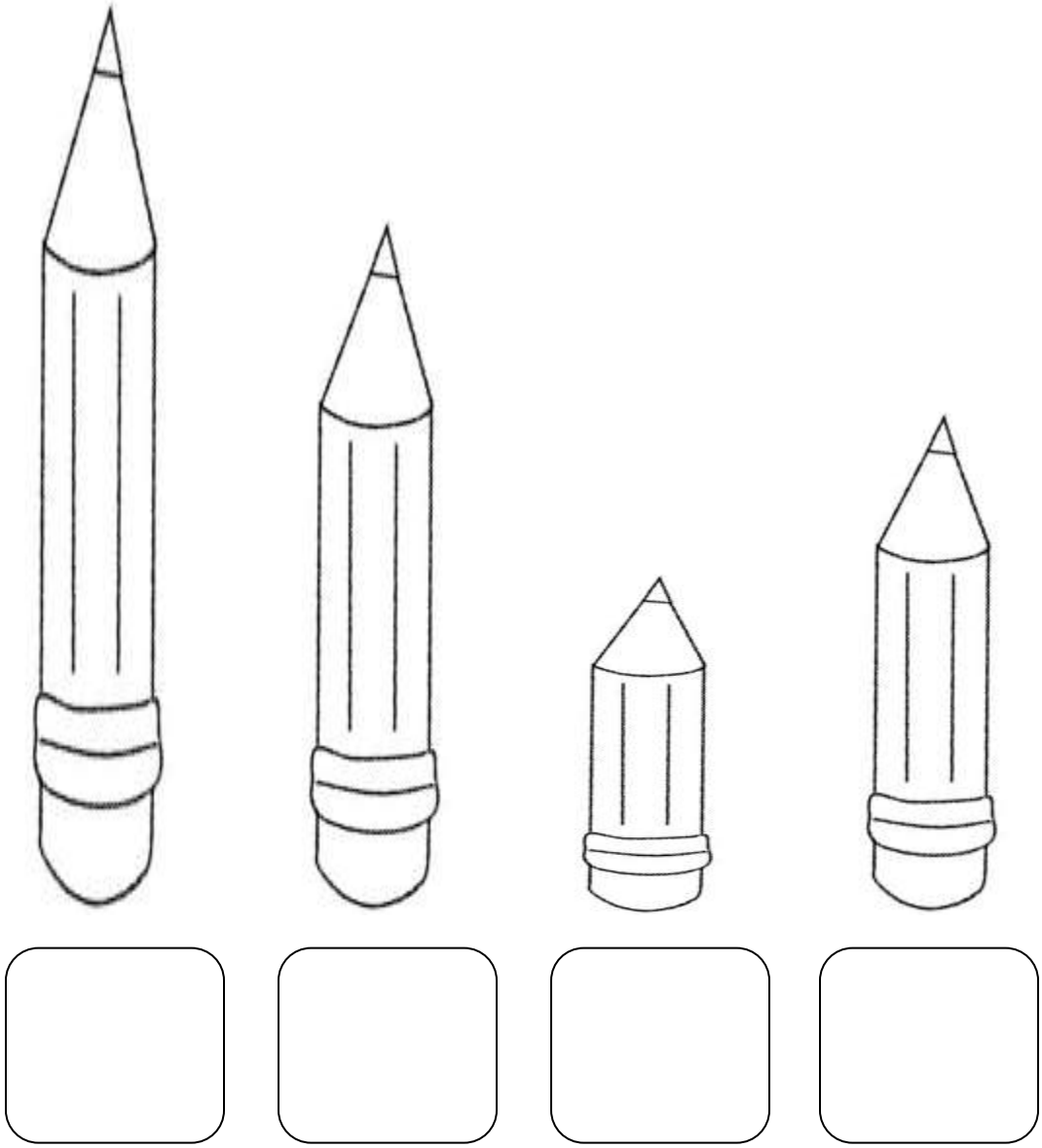

Fecha:_____

# Número 9

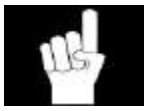

Verbalización: punto de partida, línea curva hasta el punto de inicio, bajo recto vertical.

Repasa con tu dedo índice

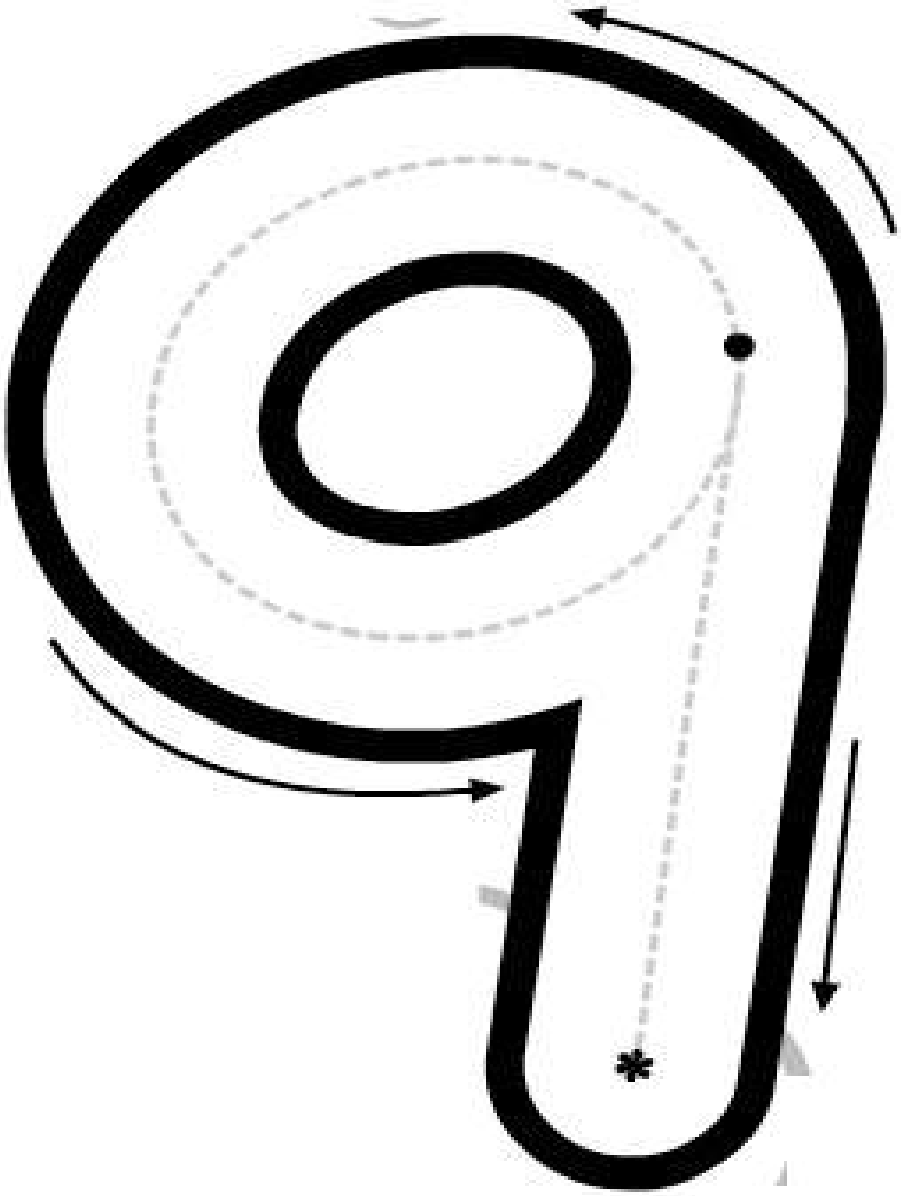

Pinta de muchos colores

Fecha:_____

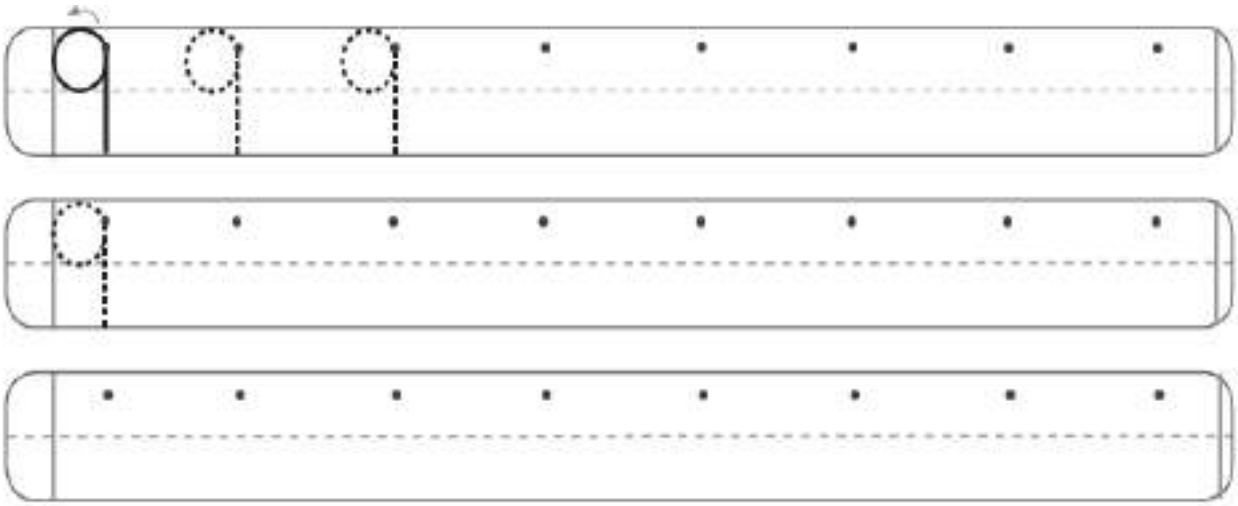

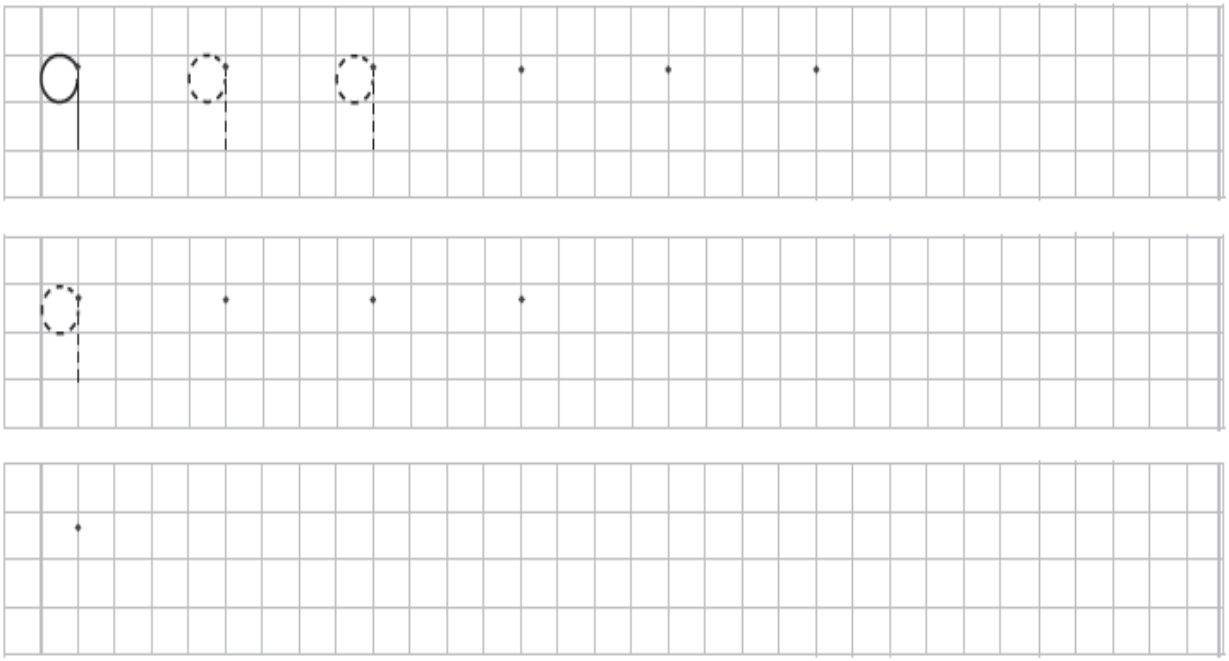

Te invitamos a graficar

Fecha:_____

# Antecesor y sucesor

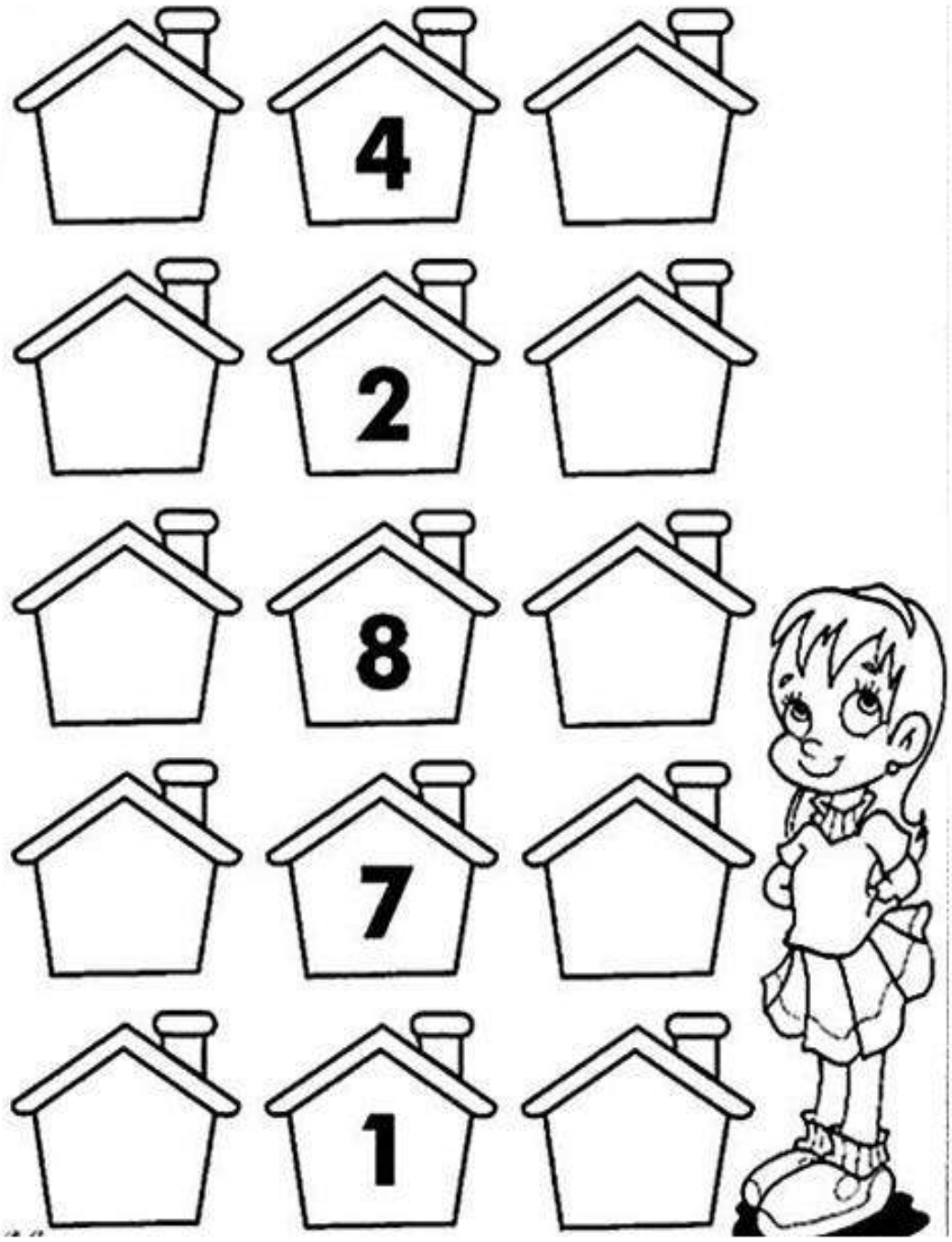

Te invito a completar el antecesor y sucesor.

Fecha:_____

# Signo menos

## ¿Qué es restar?
## Restar es quitar o eliminar

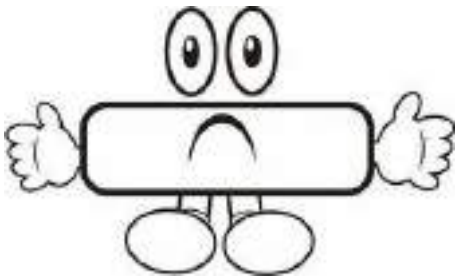

Te invito a colorear de azul.

Ahora te invitamos a resolver el problema con nuestro nueva amiga.

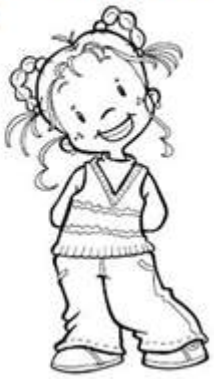

Javiera reunió ocho huevos en la canasta.
Pero al salir se le rompieron tres huevitos.
¿cuántos le quedaron ahora?

8 – 3 =

Fecha:_____

# Número 10

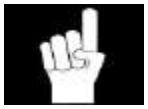

Verbalización: punto de partida, subo diagonal y bajo vertical; luego punto de partida línea curva, subo punto de partida.

Repasa con tu dedo índice

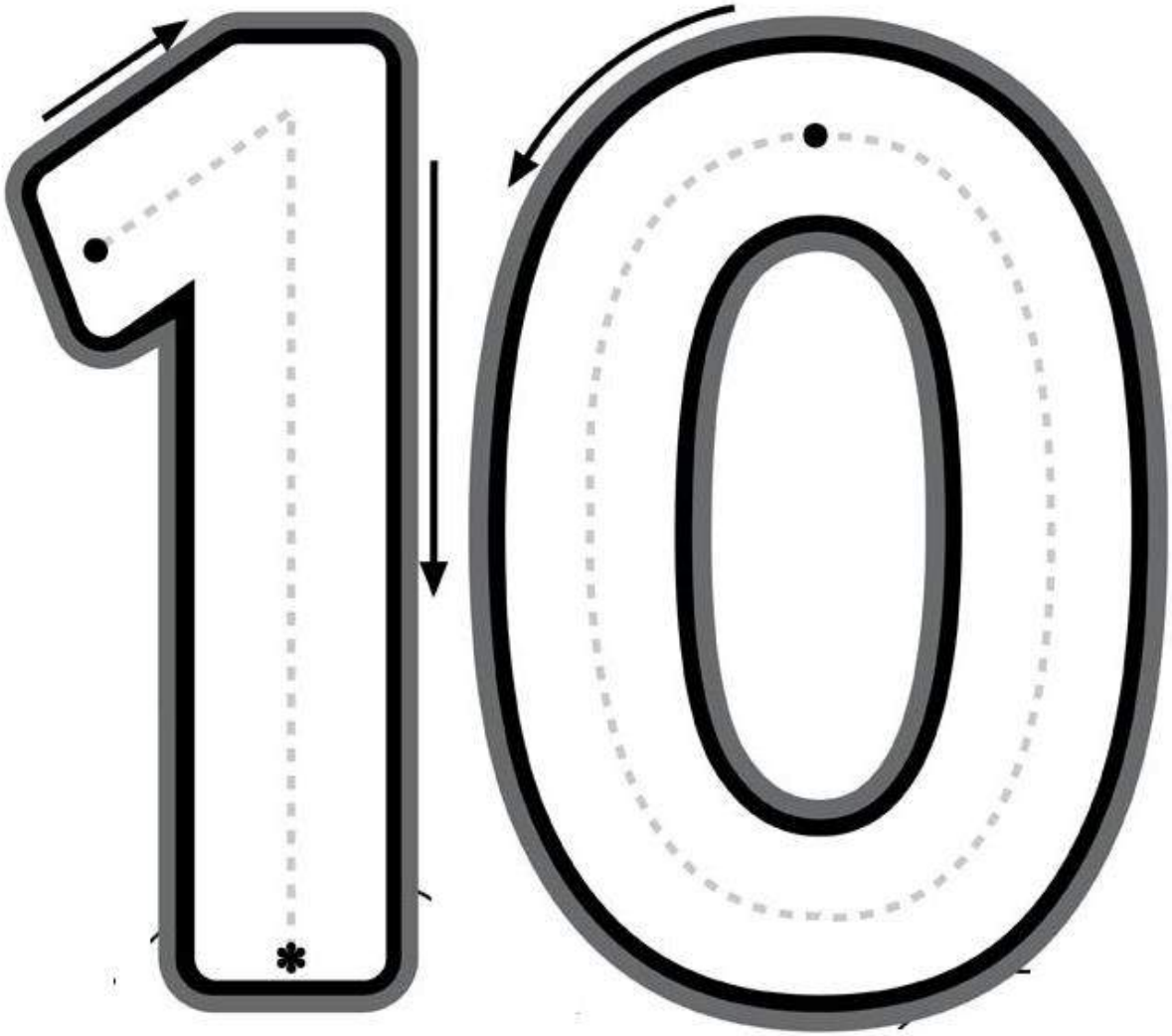

Rellenar con goma Eva picada.

Fecha:_____

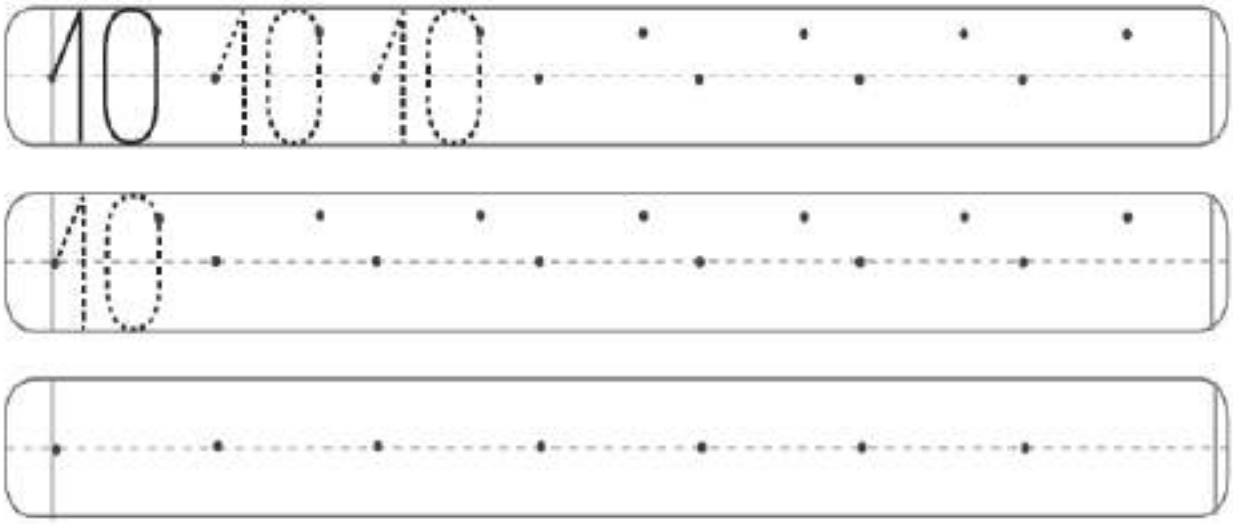

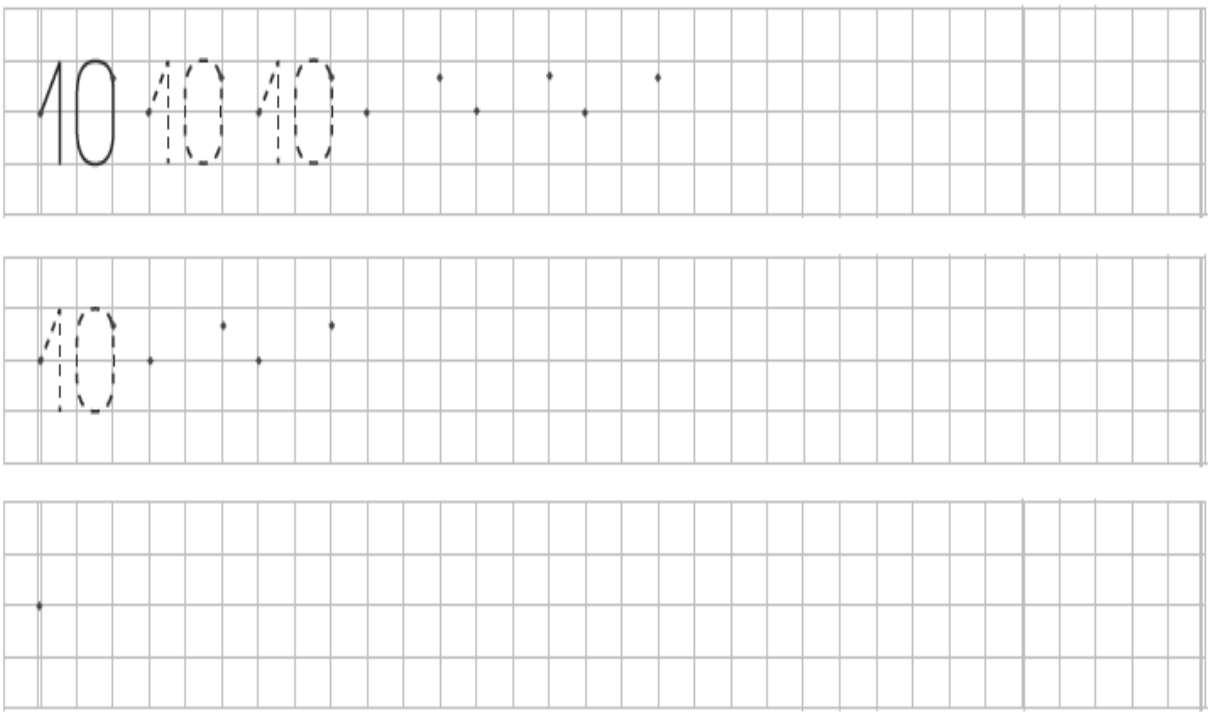

Te invitamos a graficar.

Fecha:_____

# Aplica lo aprendido

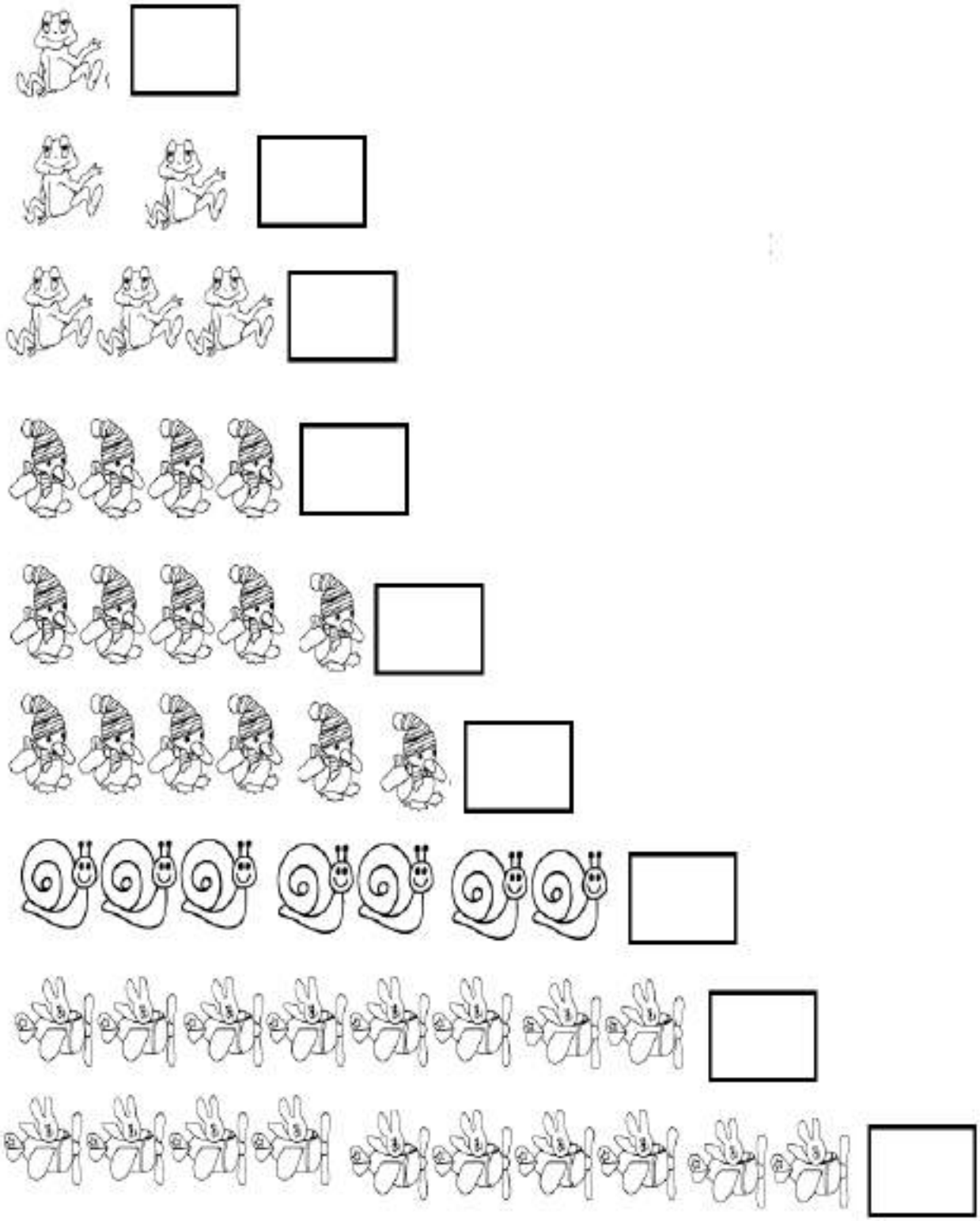

Te invito a contar y graficar los números del 1 al 10.

# Aplica lo aprendido

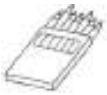

Te invito a completar el cuadro siguiendo los colores

| | ROJO | AZUL | Amarillo |
|---|---|---|---|
| ○ | | | |
| □ | | | |
| △ | | | |

Ahora te invitamos a crear un dibujo utilizando las figuras geométricas aprendidas.

Fecha:_____

# Número 11

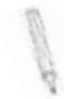

Verbalización: punto de partida, subo diagonal bajo vertical.

Repasa con tu lápiz el número 11

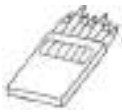

Colorea de muchos colores.

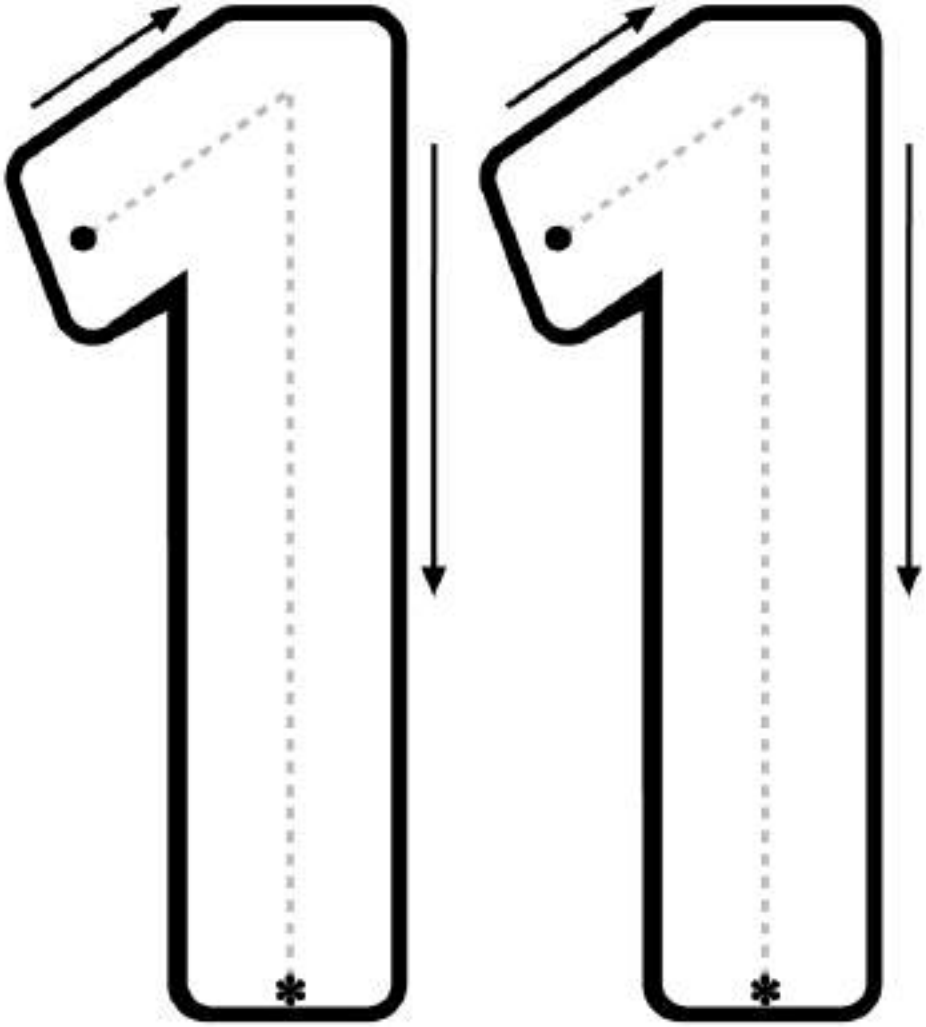

Fecha:_____

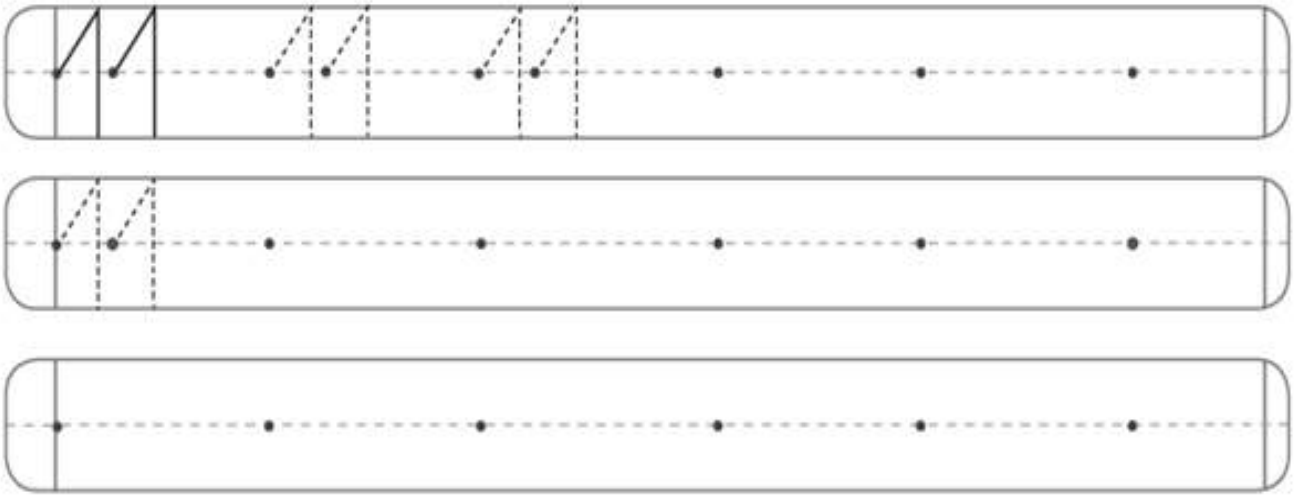

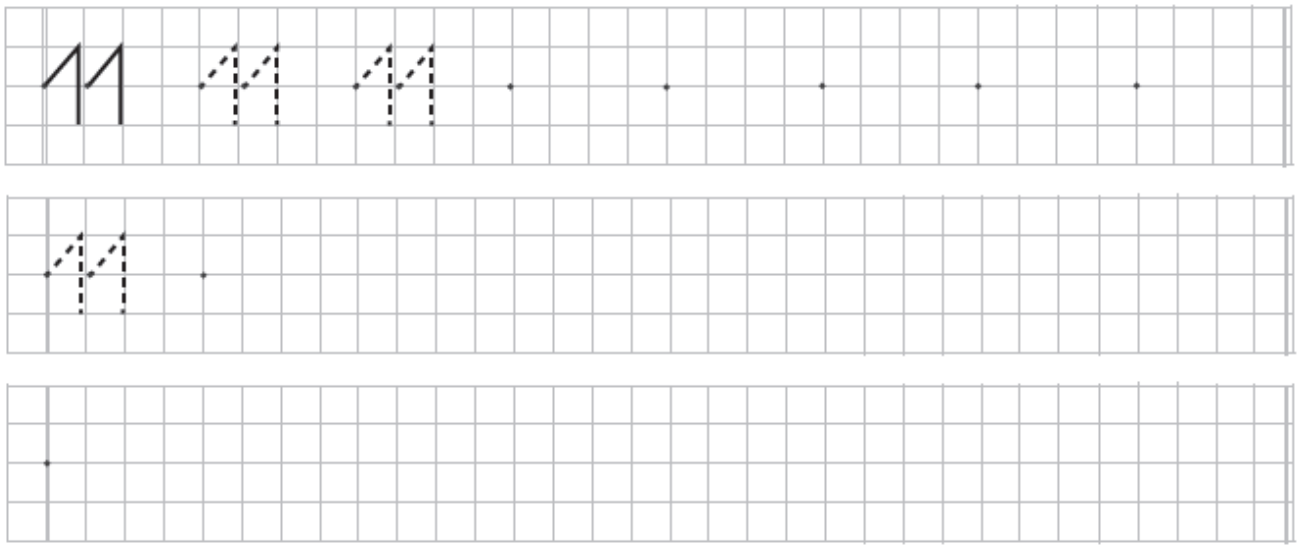

Te invito a graficar.

Fecha:_____

Cuenta y pinta 11 pelotas.

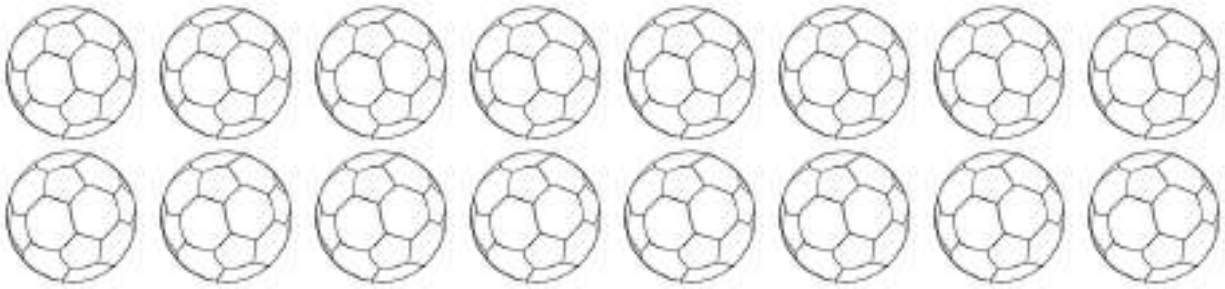

Dibuja las flores que faltan para completar 11.

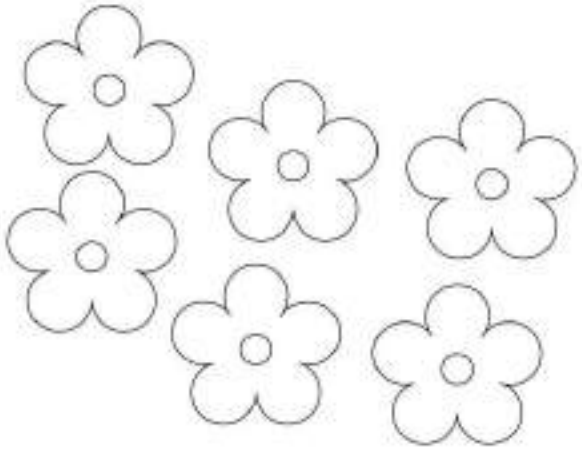

Fecha:_____

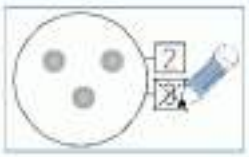


Cuenta las naranjas y marca con una **X** como el ejemplo.

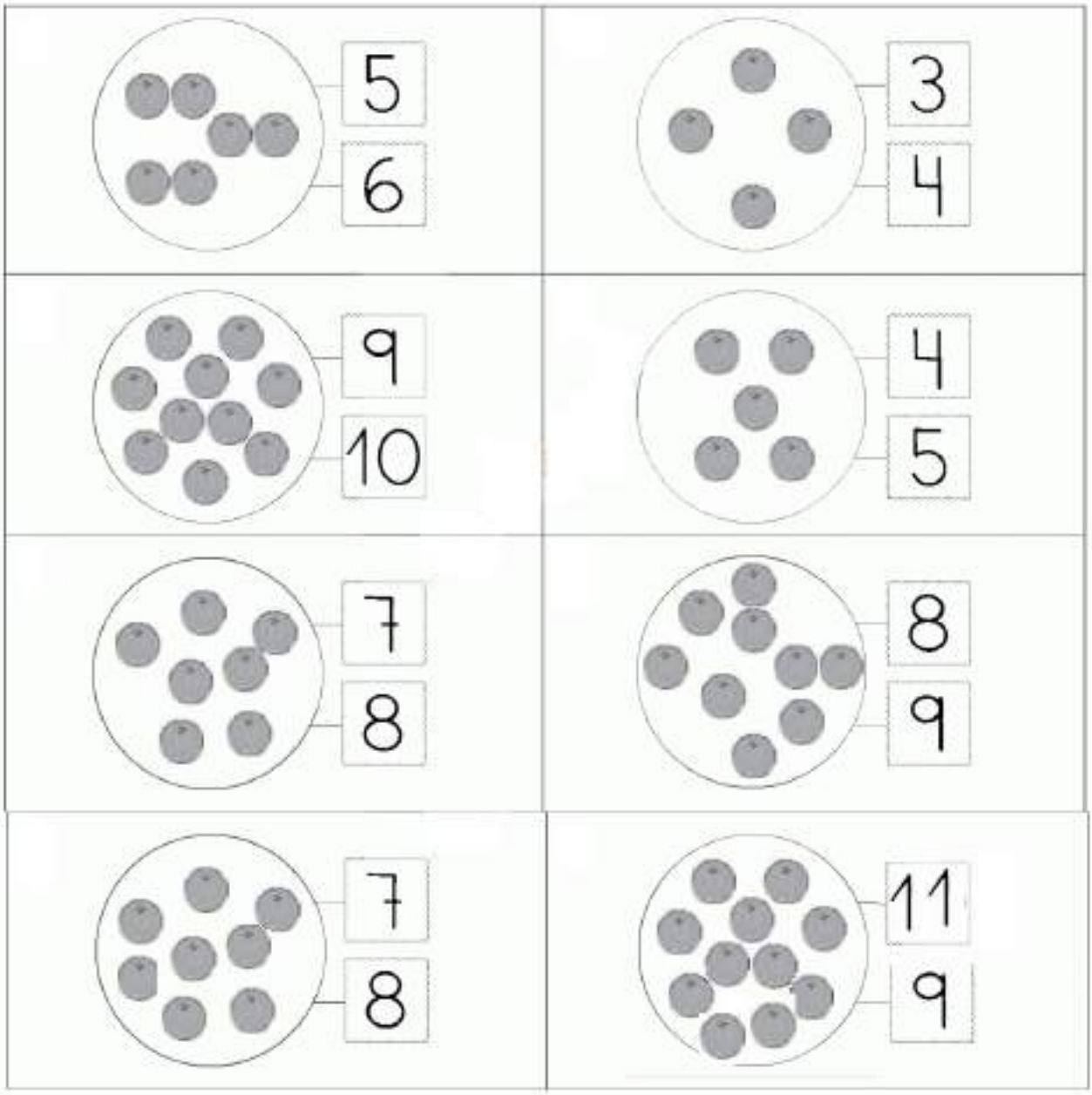


Fecha:_____

Completa las secuencias.

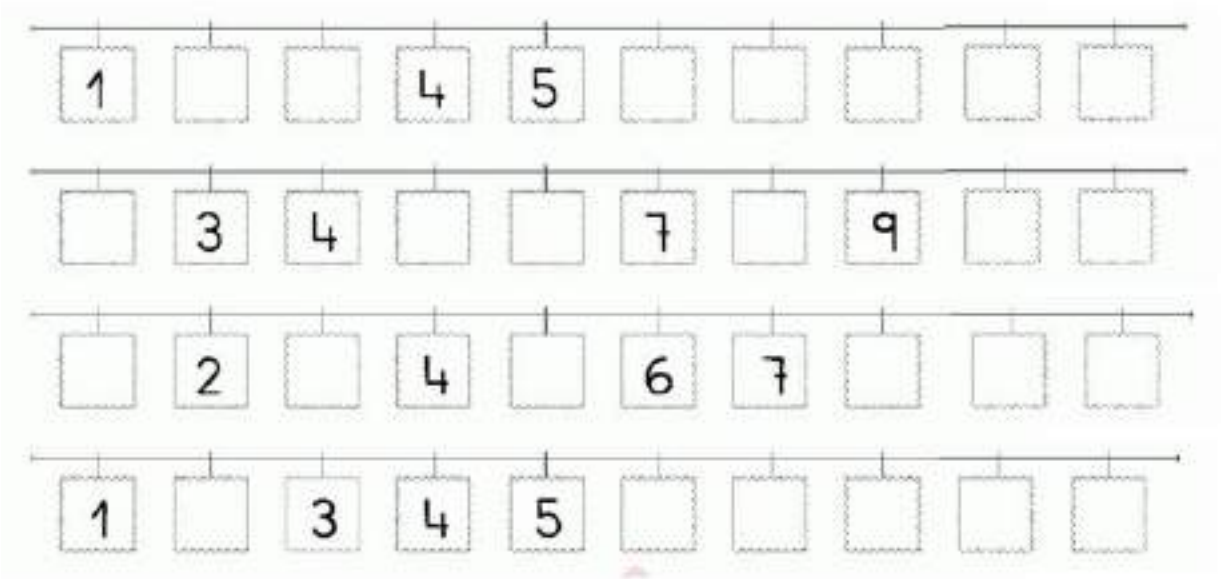


Cuenta y escribe el número que corresponda

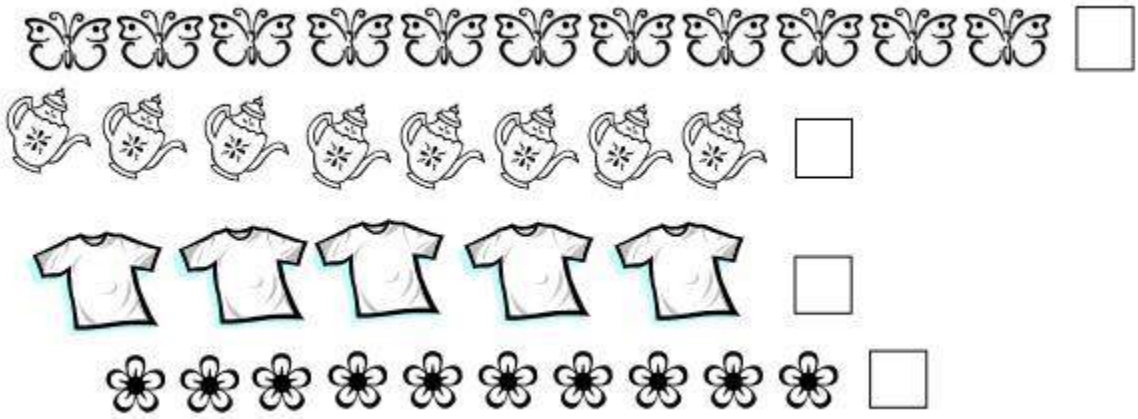

Fecha:_____

# Signos mayor, menor e igual que:

> < =

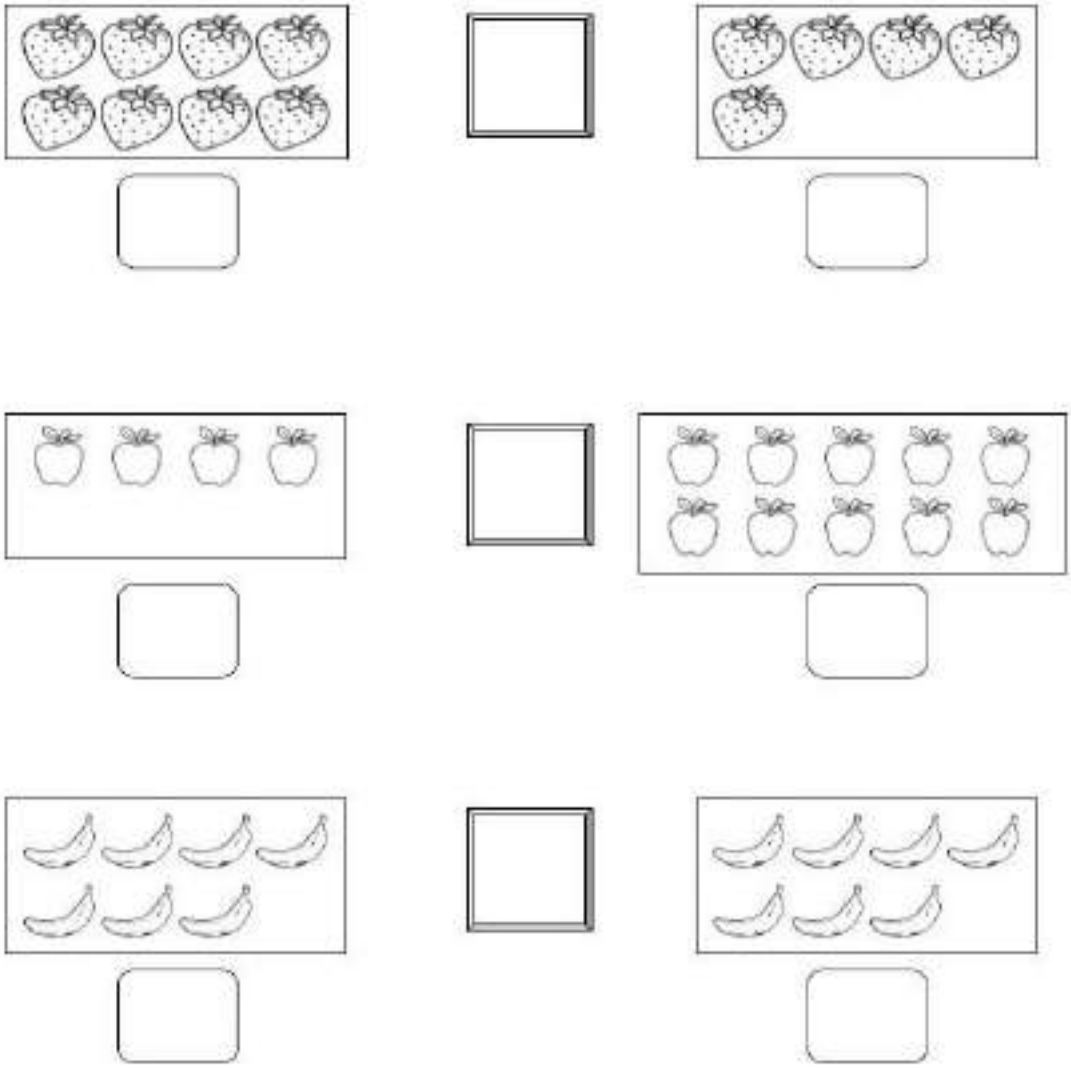

Escribe la cantidad y resuelve según corresponda.

Fecha:_____

Observa y grafica el signo que corresponde en cada una de las columnas.

| | | |
|---|---|---|
| 3 | ____ | 2 |
| 6 | ____ | 5 |
| 9 | ____ | 2 |

| | | |
|---|---|---|
| 5 | ____ | 3 |
| 6 | ____ | 6 |
| 11 | ____ | 9 |

| | | |
|---|---|---|
| 5 | ____ | 2 |
| 6 | ____ | 3 |
| 11 | ____ | 6 |

| | | |
|---|---|---|
| 11 | ____ | 5 |
| 6 | ____ | 9 |
| 1 | ____ | 2 |

Fecha:_____

# Número 12

Verbalización:punto de partida, subo diagonal, bajo vertical
Punto de partida, curva diagonal y línea recta horizontal.

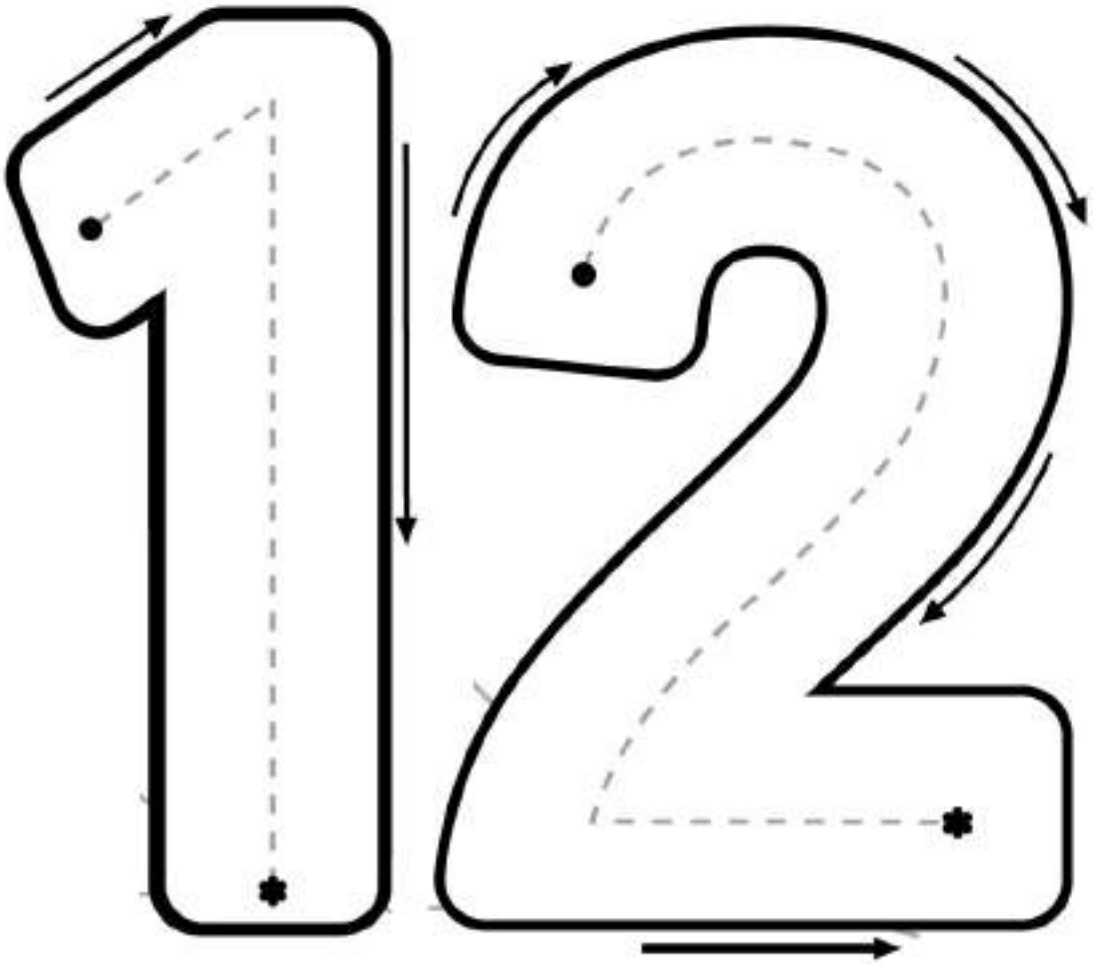

Rellena con goma Eva picada

Fecha:_____

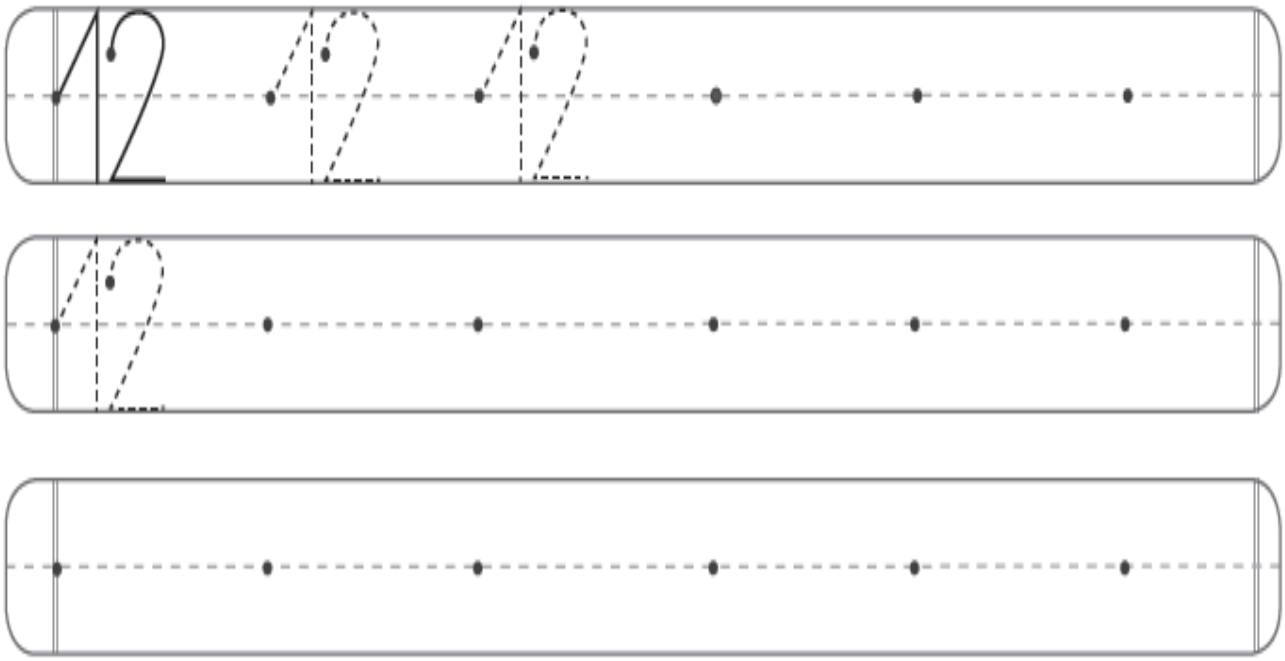

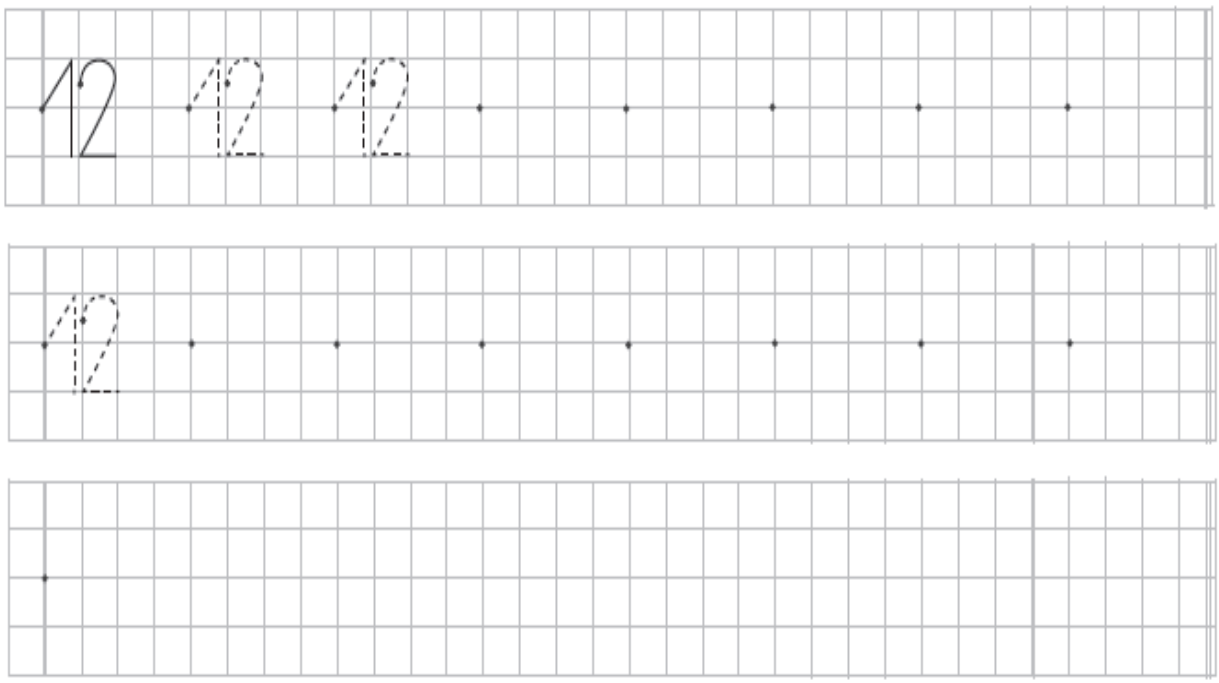

Grafica

Fecha:_____

# Aprendamos a restar (sustracciones)

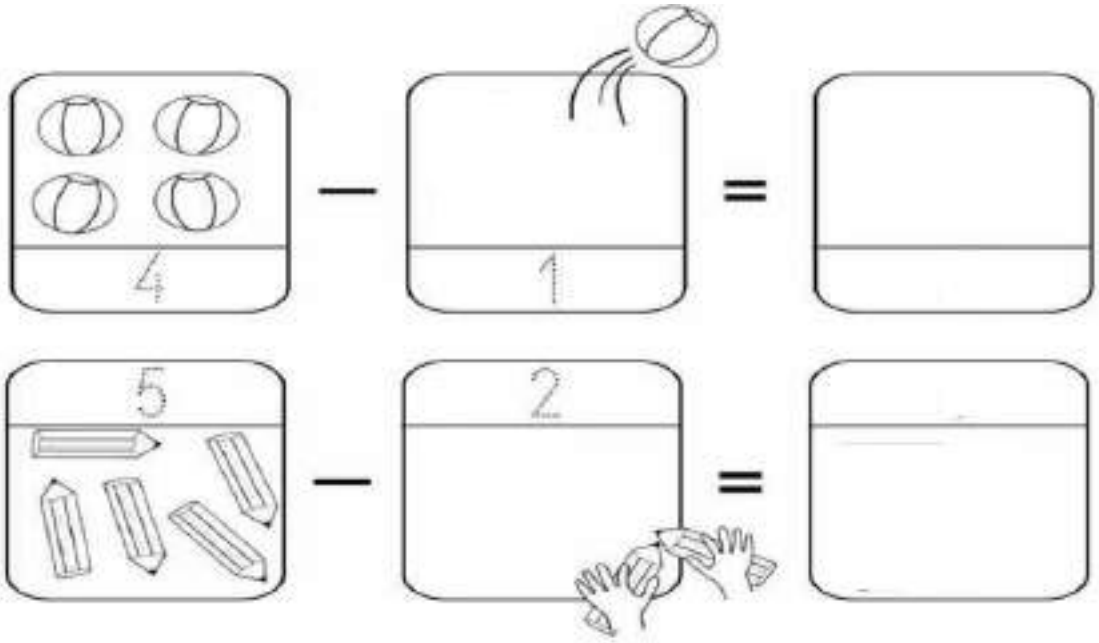


5
-
2
___

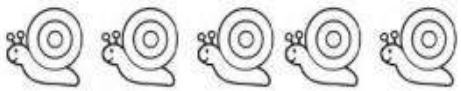

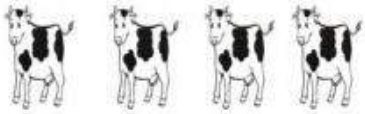

4
-
3
___

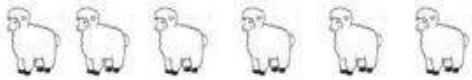

6
-
3
___

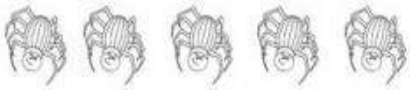

5
-
5
___

Fecha:_____

| | | | |
|---|---|---|---|
| 8 | 6 | 4 | 7 |
| -2 | -2 | -1 | -5 |
| _____ | _____ | _____ | _____ |

| | | |
|---|---|---|
| 9 | 5 | 7 |
| -7 | -4 | -0 |
| _____ | _____ | _____ |

Fecha:_____

# El rectángulo

Soy el
rectángulo.
Repasa mis
cuatro lados
y coloréame.

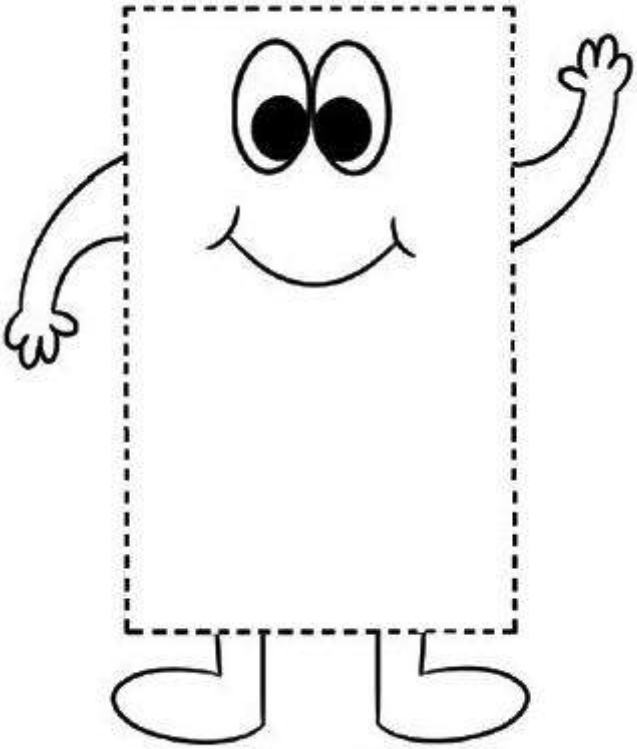

Observa y colorea sólo los rectángulos.

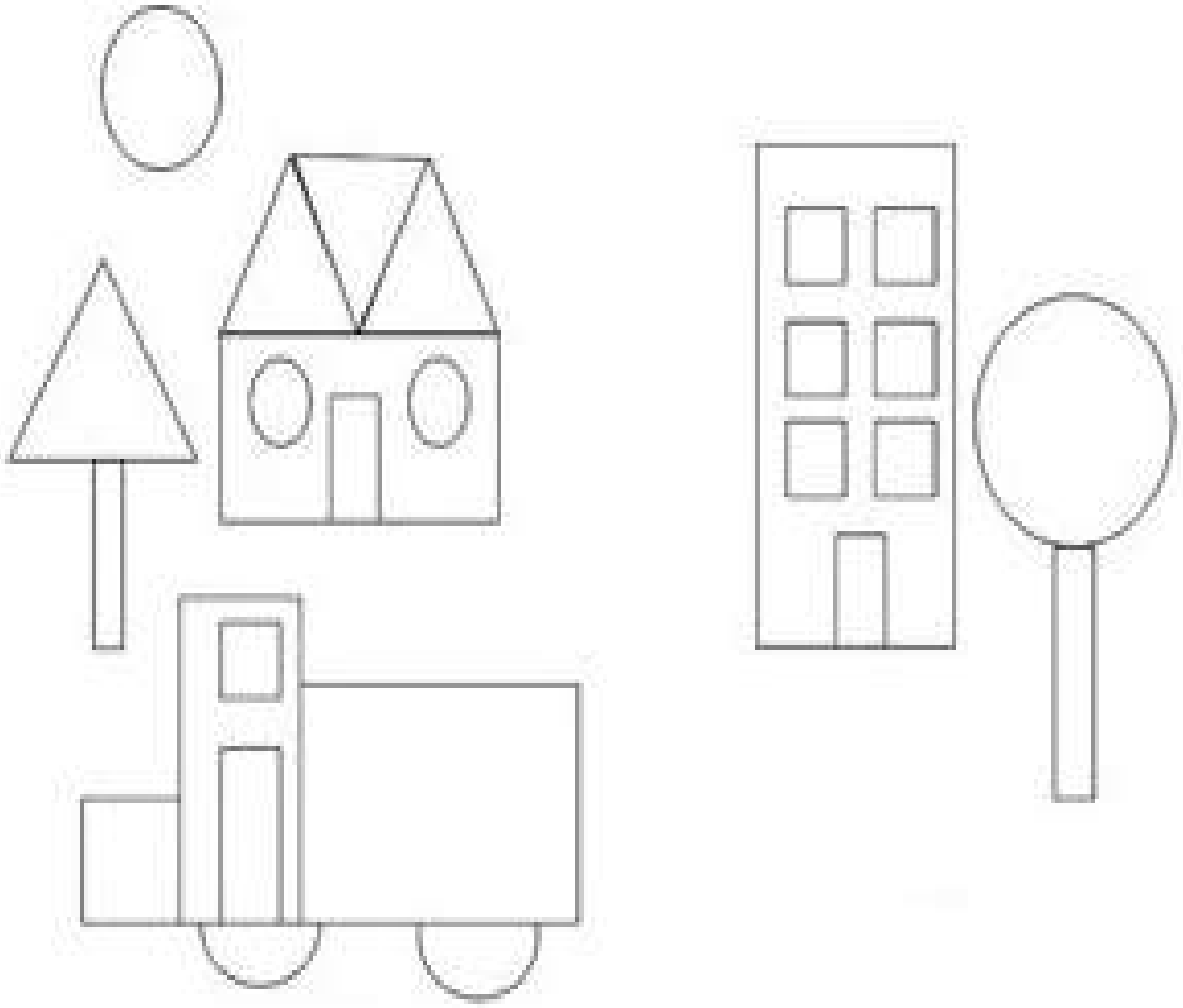

Fecha:_____

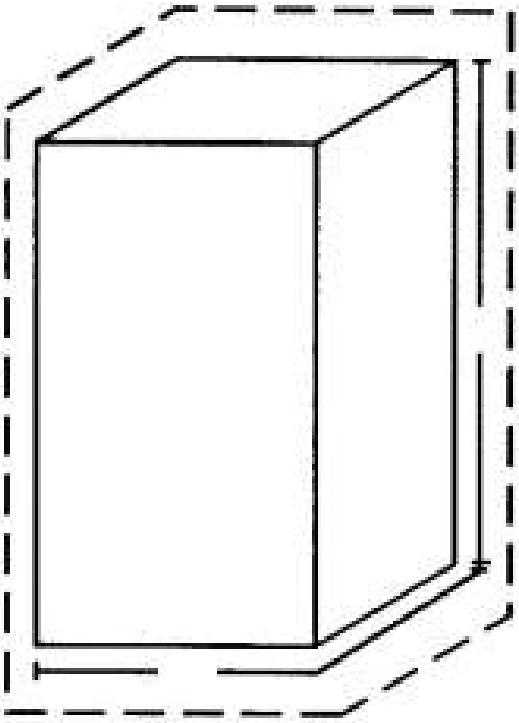

Soy el prisma. Tengo seis caras y mi cuerpo gordito y con volumen. ¡Coloréame!

¿Qué objeto se parece a este cuerpo geométrico?

Fecha:_____

# Número 13

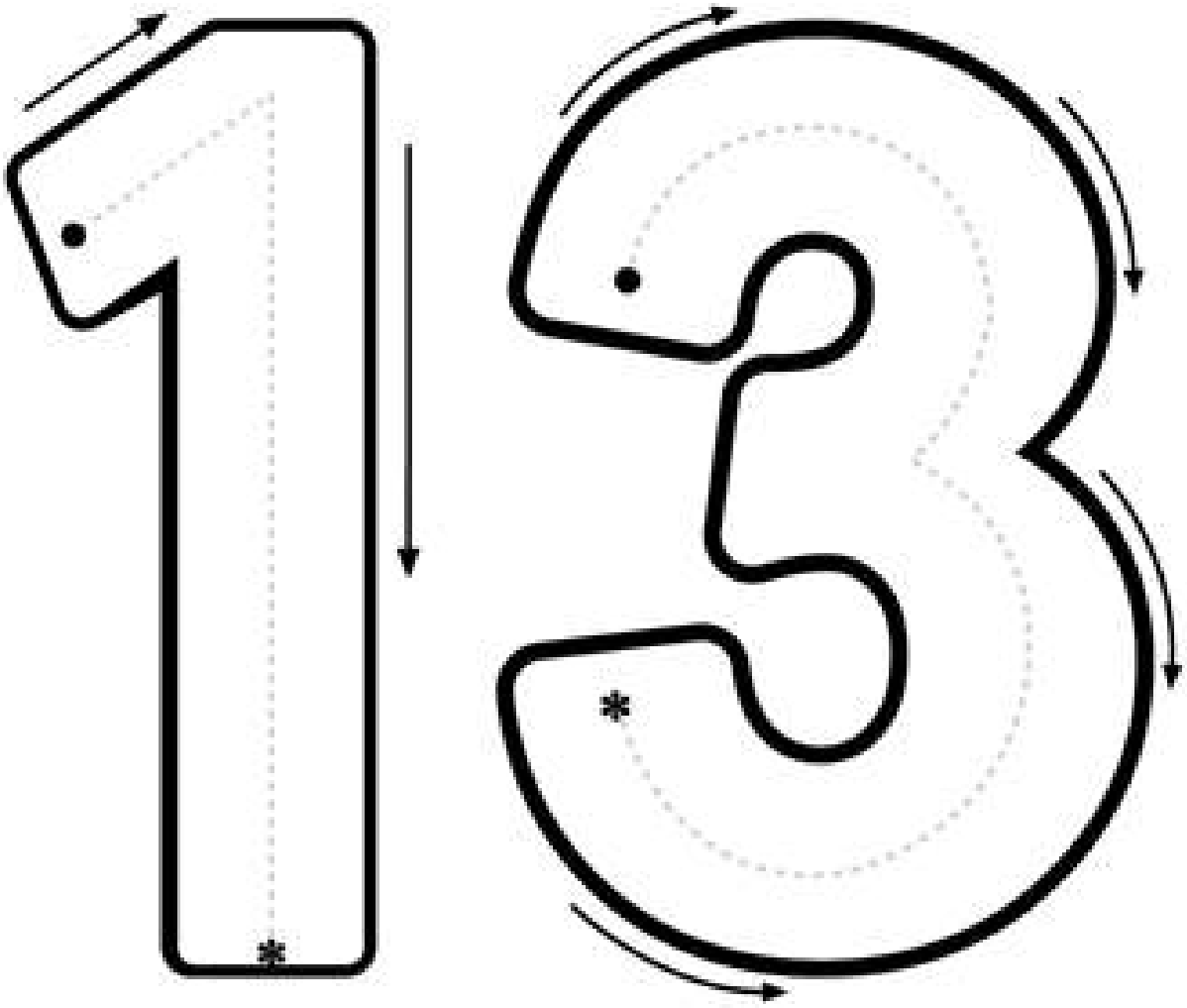

Verbalización: Punto de inicio, subo diagonal y bajo vertical. Bajo curva a derecha uno y dos

Con tu lápiz remarca el número, luego achura con líneas curvas.

Fecha:_____

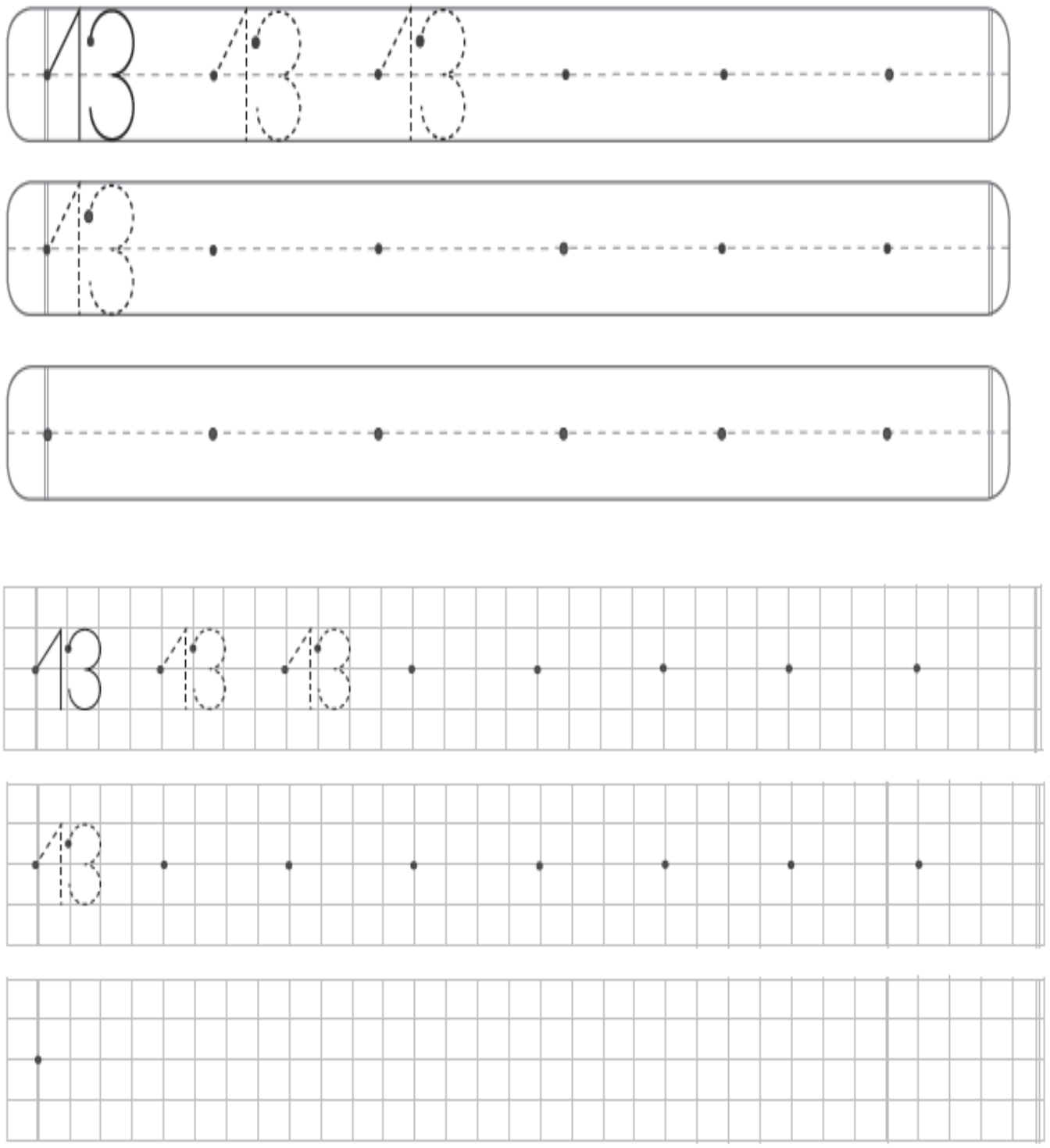

Grafica:

Fecha:_____

Resuelve los siguientes problemas.

1.-

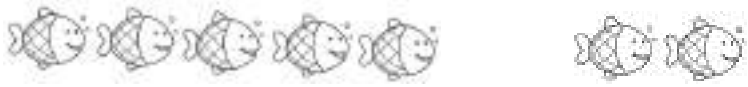

En una pecera hay 5 peces y luego nacieron 2 peces más.

¿Cuántos peces hay en total?

$\square + \square = \square$

2.-

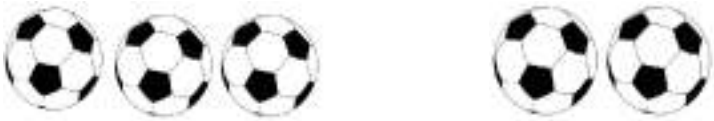

Lucas tiene 3 pelotas y le regalan 2 pelotas más.

¿Cuántas pelotas tiene ahora?

$\square + \square = \square$

Fecha:_____

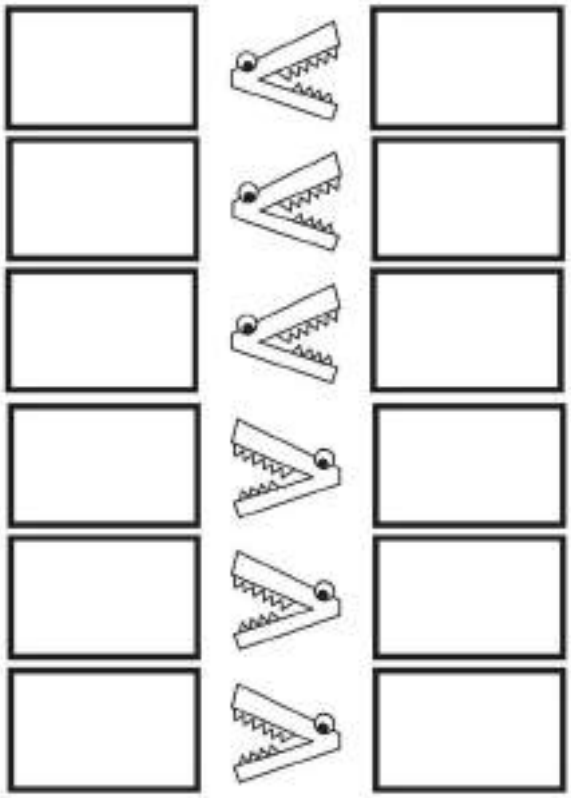

Observa y grafica el signo que corresponda **>** **<** o **=**

| | | | | | |
|---|---|---|---|---|---|
| 7 | ◯ | 12 | 11 | ◯ | 5 |
| 6 | ◯ | 13 | 5 | ◯ | 3 |
| 9 | ◯ | 9 | 8 | ◯ | 8 |

Ahora te invito a ti a graficar los números.

Fecha:_____

# Número 14

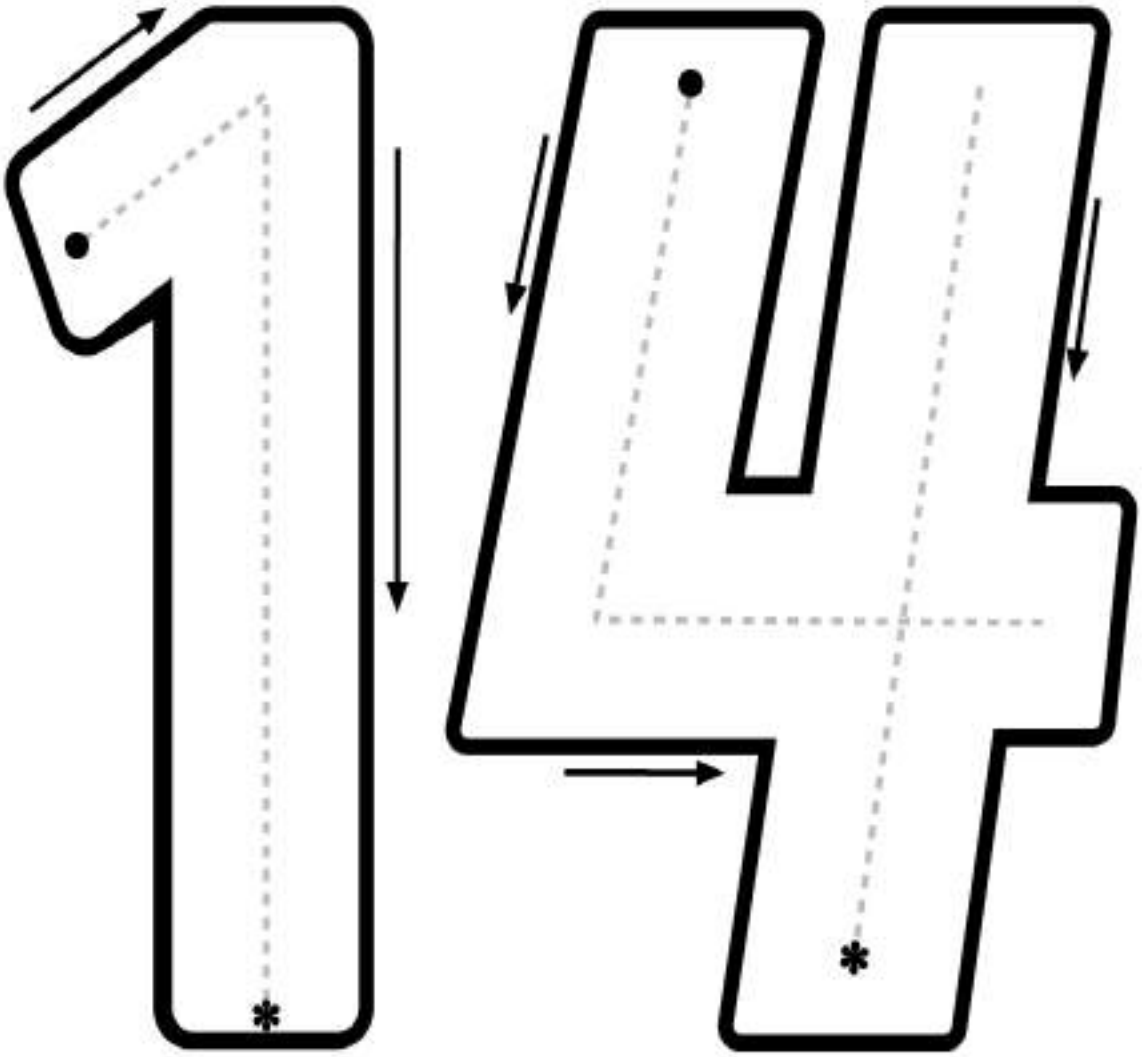

Verbalización: Punto de partida, subo diagonal y bajo vertical
Bajo línea vertical, doblo línea horizontal, levanto bajo y bajo recto dos.

Rellena con papel lustre picado.

Fecha:_____

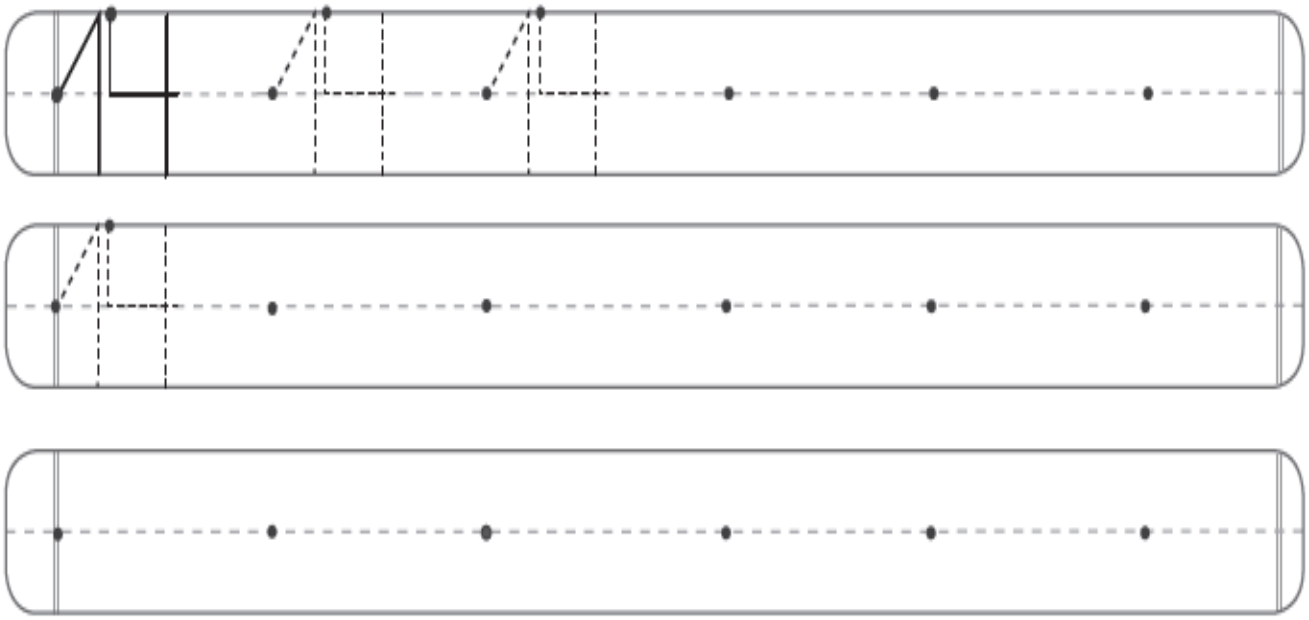

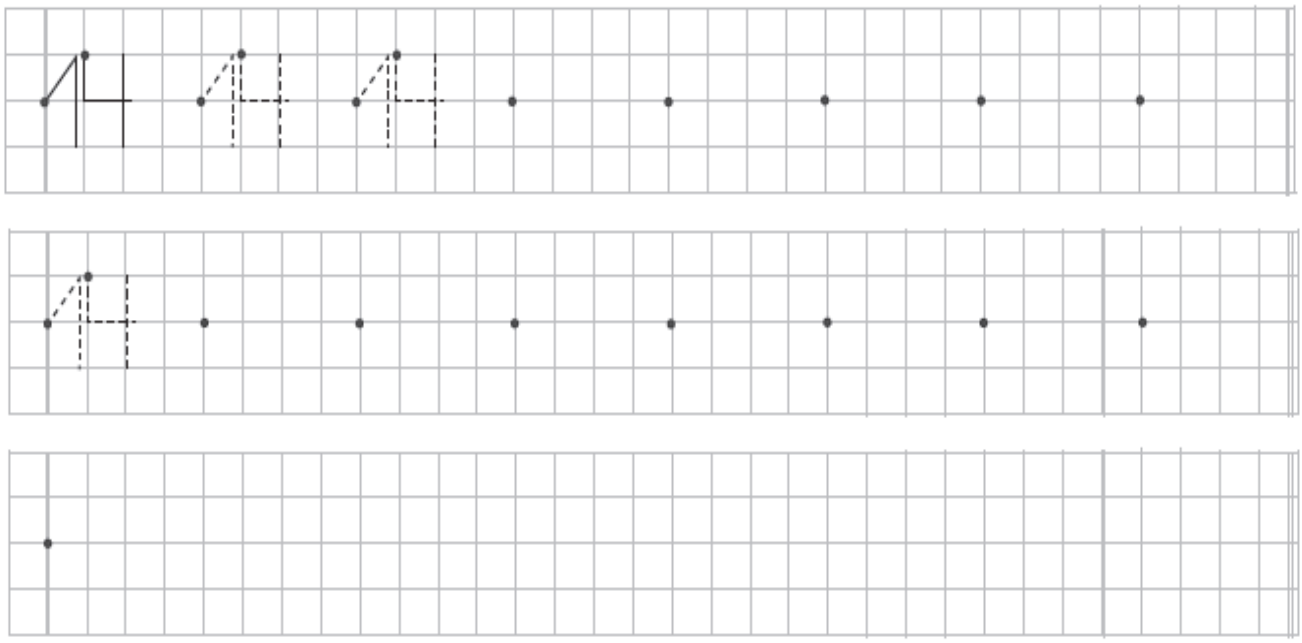

Grafica:

Fecha:_____

Observa y grafica el signo que corresponda **>** **<** o **=**

| | |
|---|---|
| 12 ☐ 12 | 13 ☐ 12 |
| 10 ☐ 6 | 7 ☐ 9 |
| 8 ☐ 8 | 5 ☐ 12 |
| 13 ☐ 11 | 4 ☐ 6 |
| 11 ☐ 12 | 11 ☐ 11 |
| 13 ☐ 6 | 10 ☐ 7 |

Fecha:_____

# Número 15

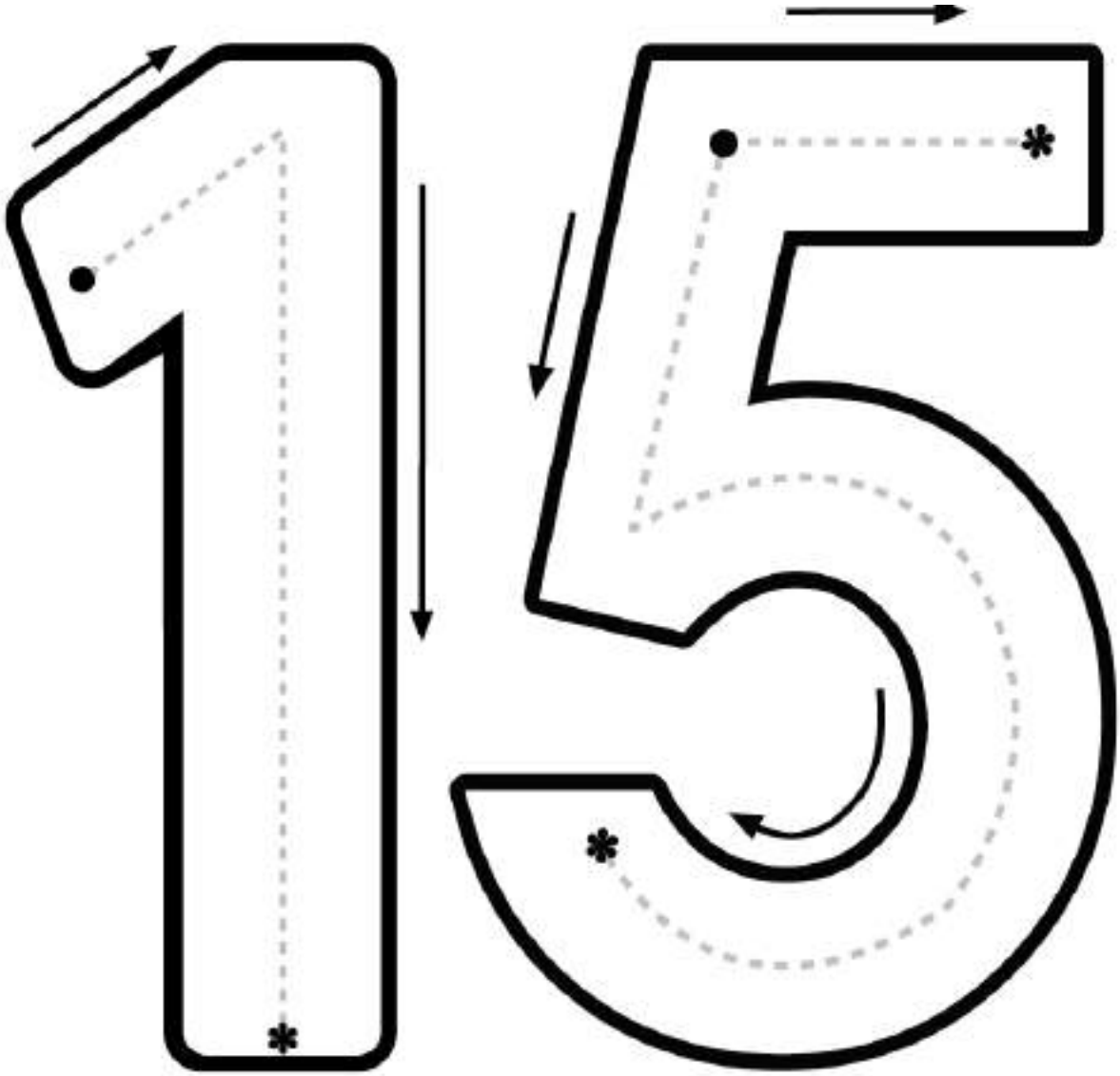

Verbalización: Punto de partida, subo diagonal y bajo vertical
Avanzo recto a la izquierda, bajo vertical, línea curva a la derecha.

Rellena con goma Eva picada.

Fecha:_____

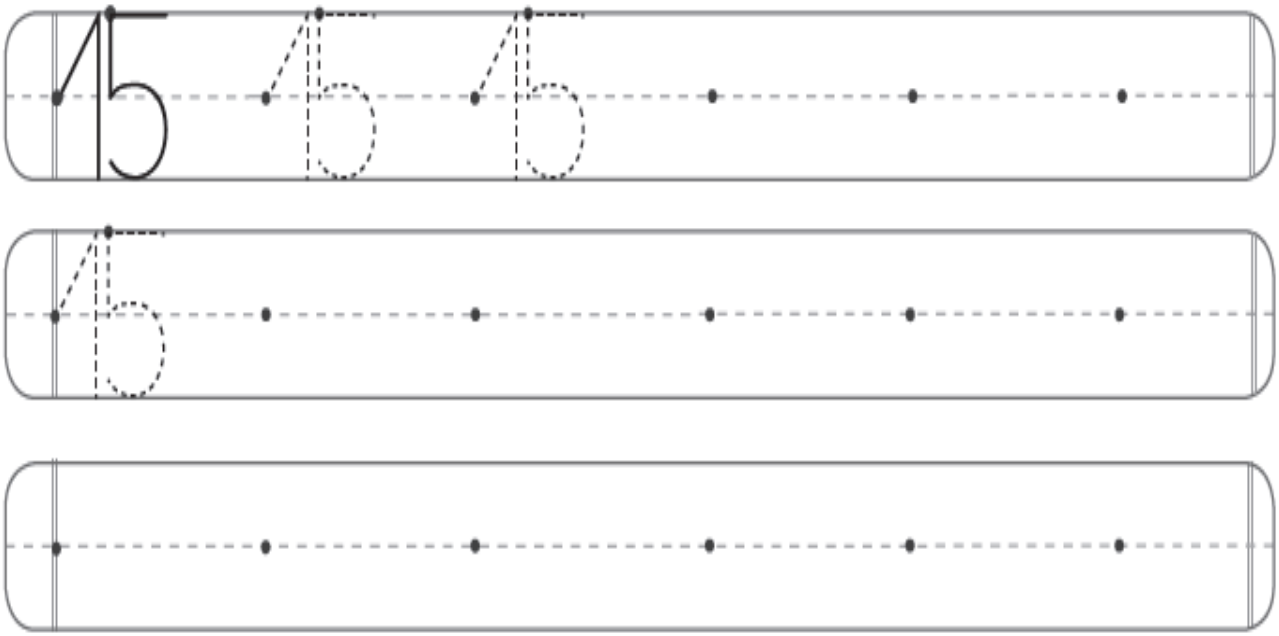

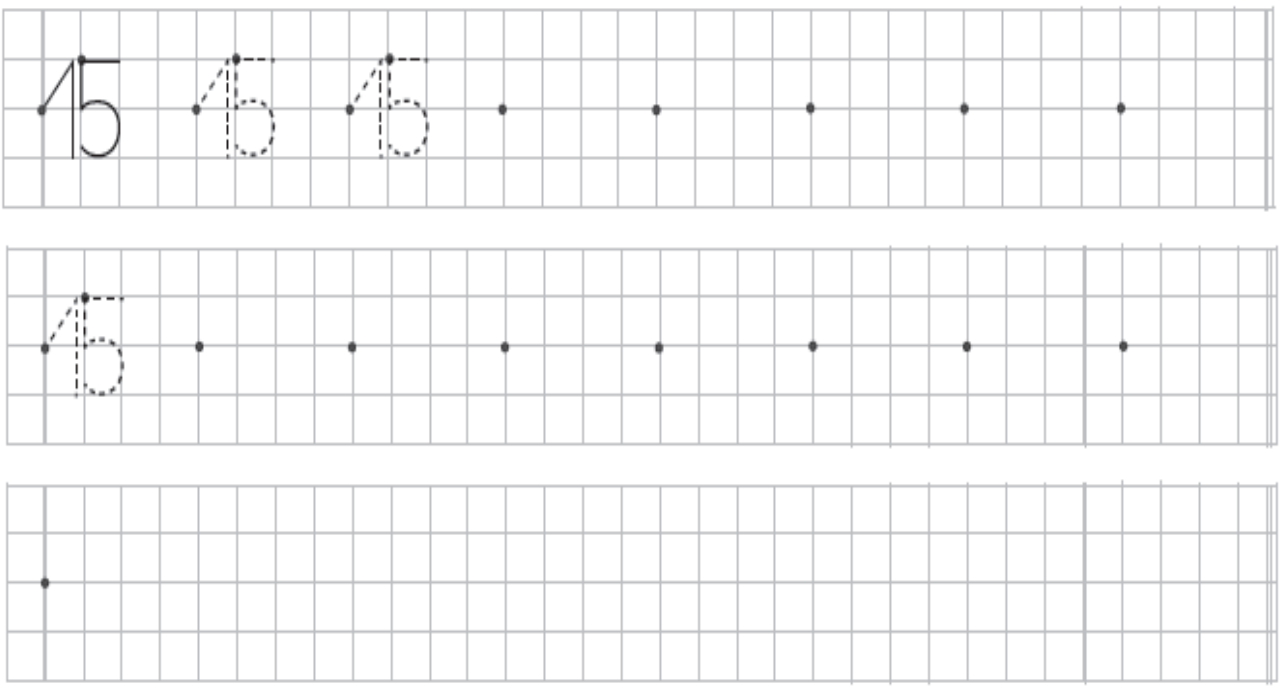

Grafica

Fecha:_____

# Aplica lo aprendido
# Números del 1 al 15.

1.-

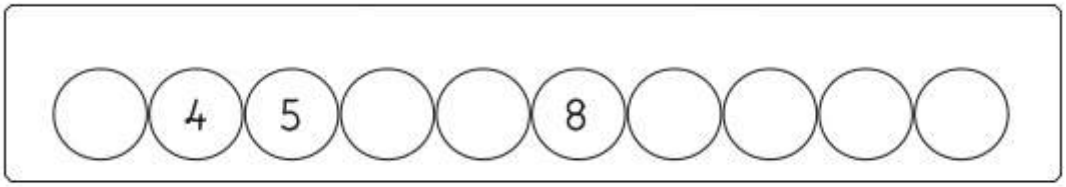

Completa la secuencia.

2.-

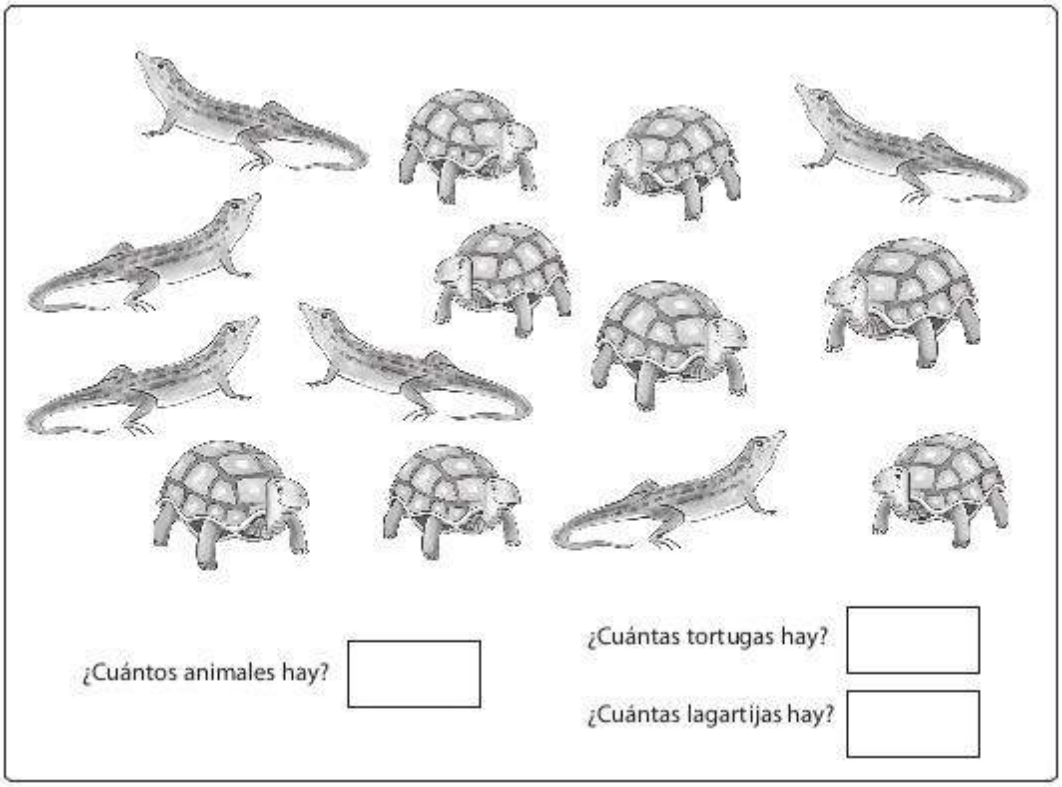

En el jardín zoológico hay un sector de lagartijas y tortugas.

3.-

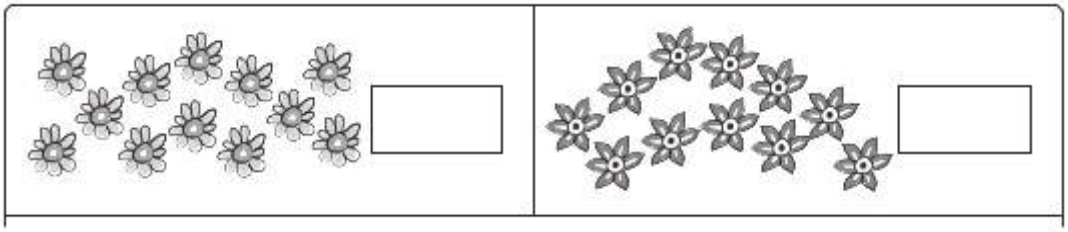

Anota en cada cuadro la cantidad de cada grupo de flores.

Luego en el recuadro anota el número mayor.

4.-

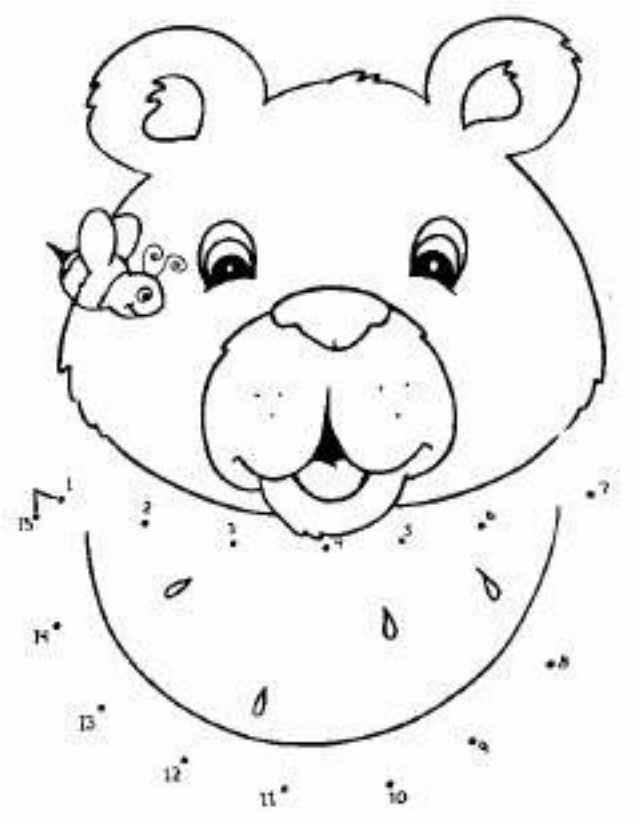

Completa uniendo los números del 1 al 15 y luego colorea.

5.-

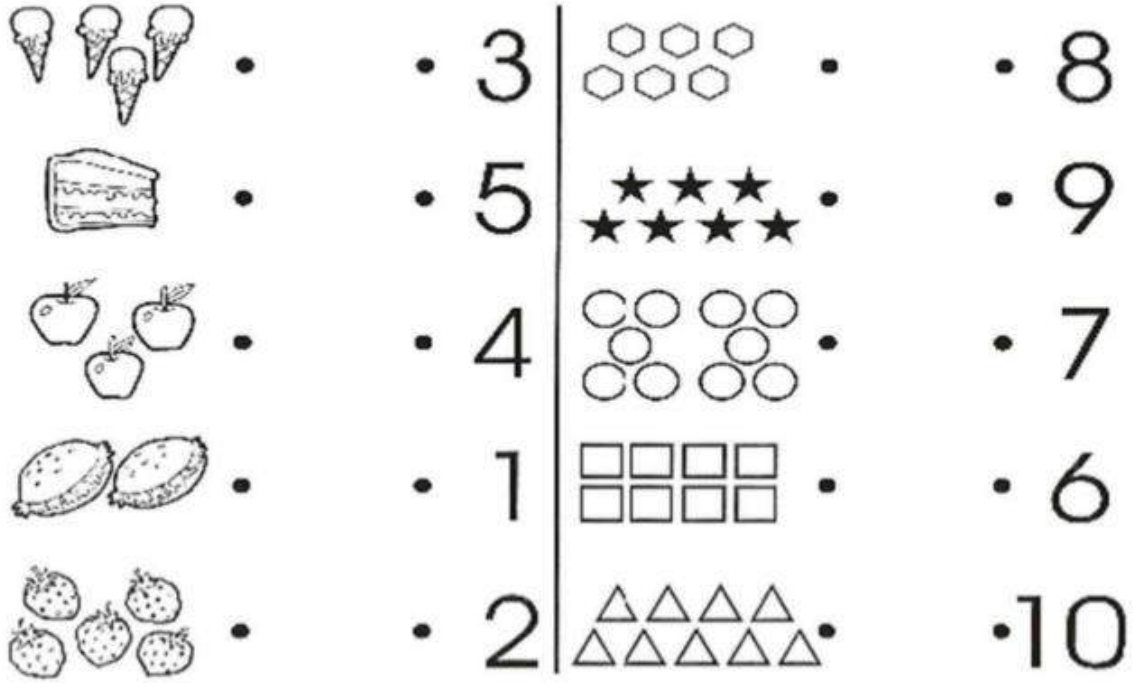

Cuenta los objetos y une con el número que corresponda.

Fecha:_____

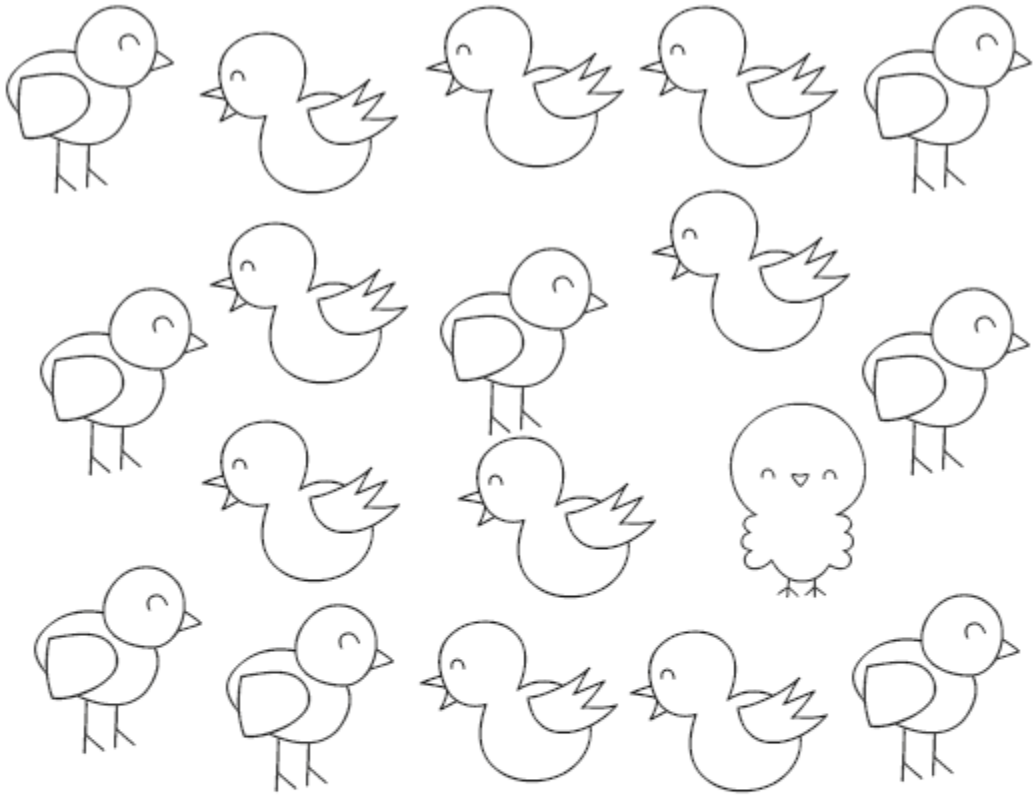

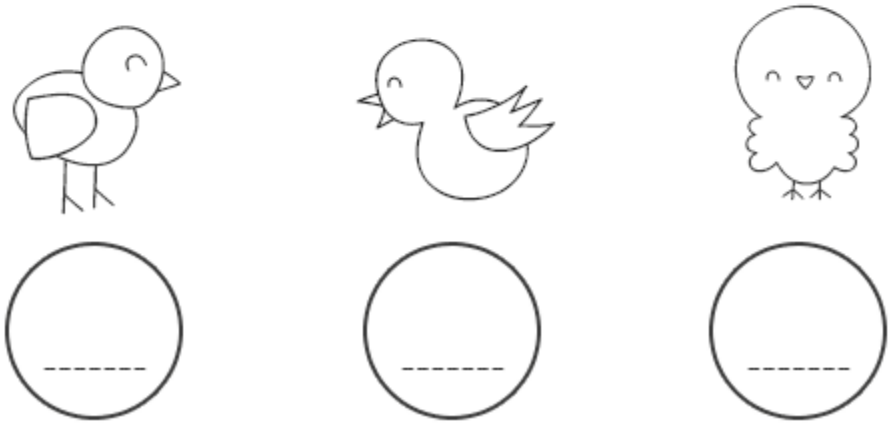

Clasifica y cuenta según la lateralidad de las aves

.

Fecha:_____

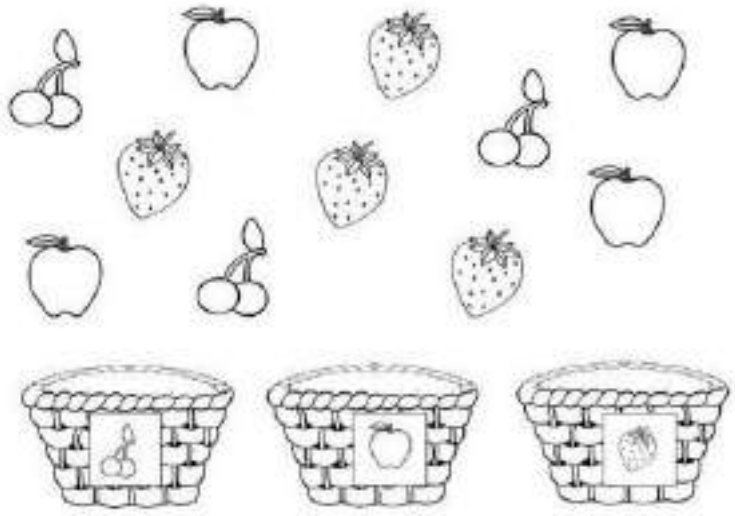

Clasifica uniendo cada fruta con su canasto.

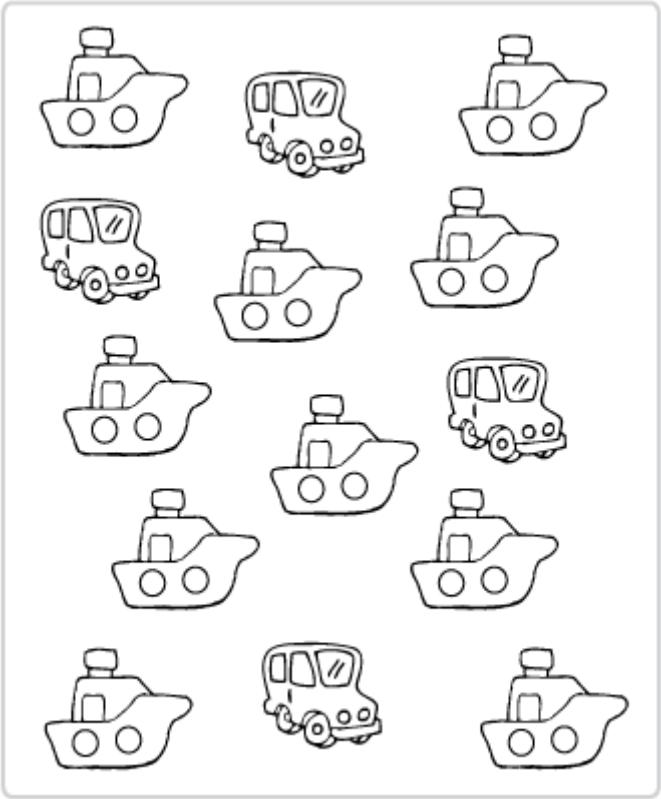

Clasifica pintando de color azul el medio de trasporte terrestre y rojo el medio de trasporte acuáticos.

Fecha:_____

# El óvalo

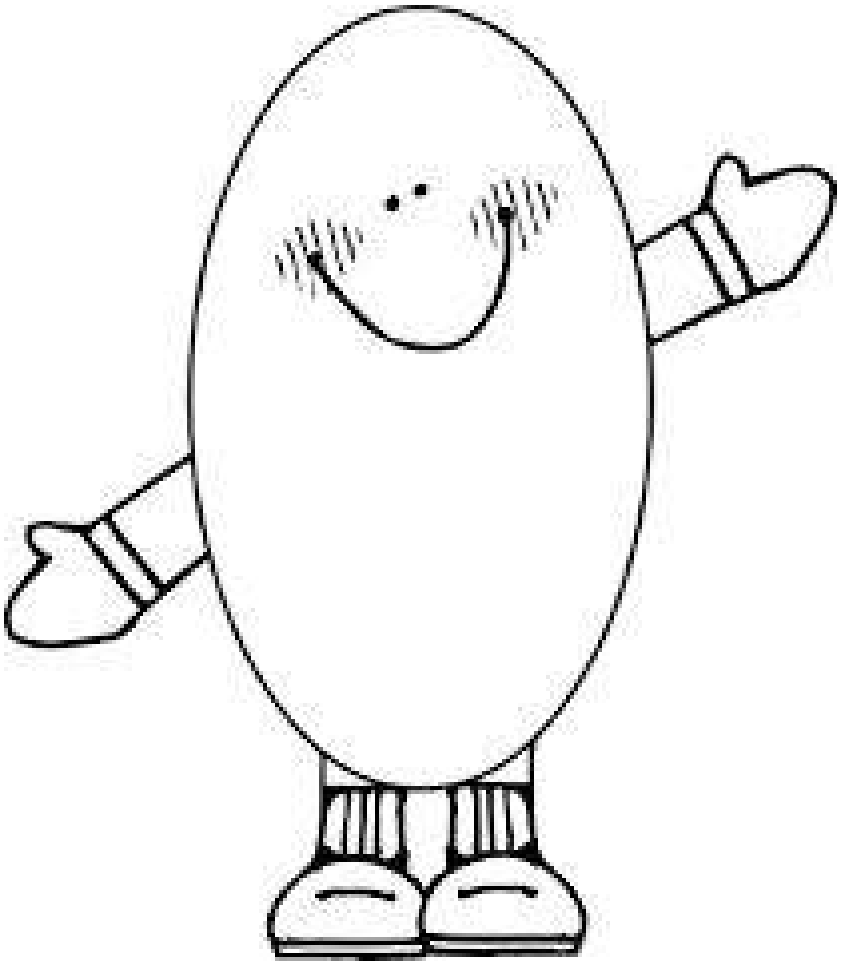

- Colorea el óvalo
- Dibuja muchos óvalos.

Fecha:_____

Observa y colorea solo los óvalos

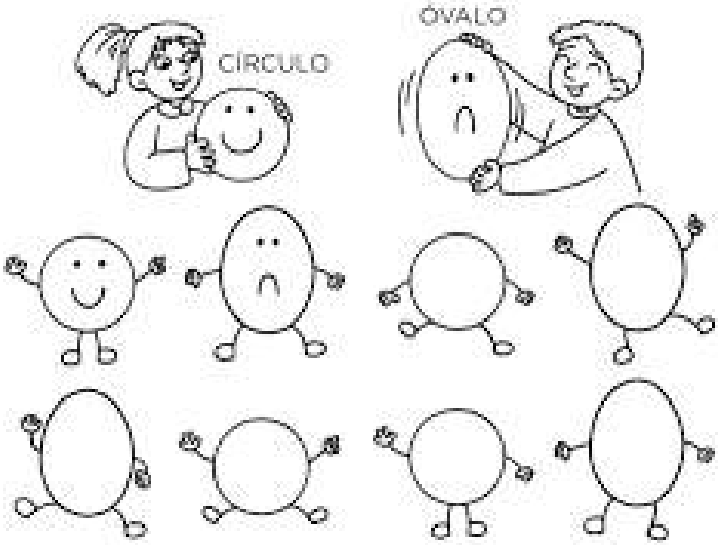


Marca con una **X** solo los óvalos.

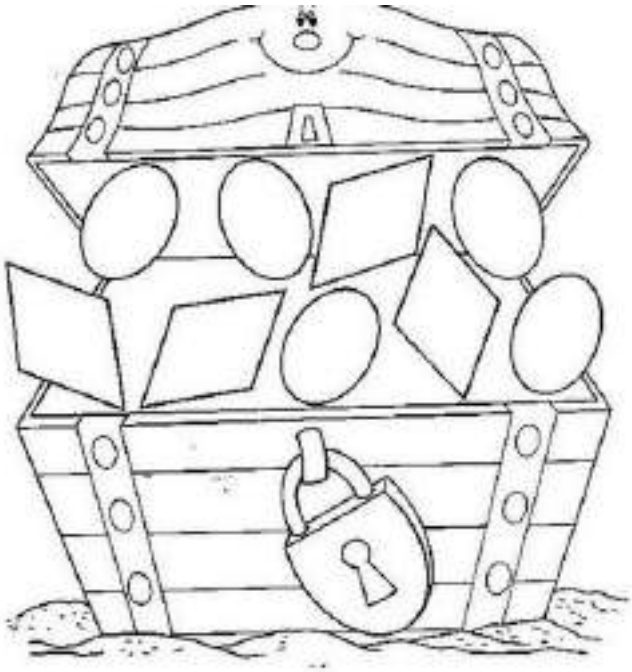

Fecha:_____

# Número 16

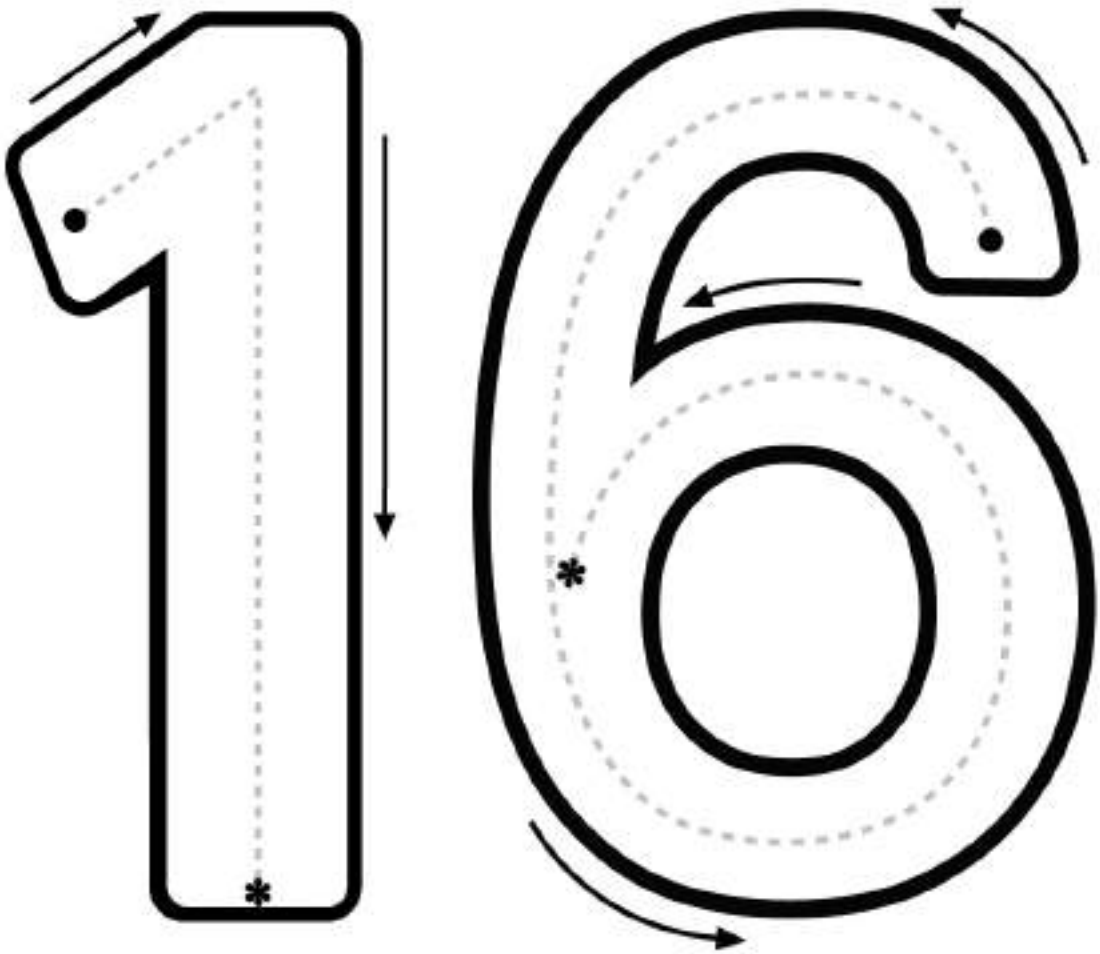

Verbalización: punto de partida subo diagonal y bajo vertical
Bajo curvo diagonal, círculo a la derecha, cierra.

Grafica muchos 16 alrededor y luego pinta el número.

Fecha:_____

.

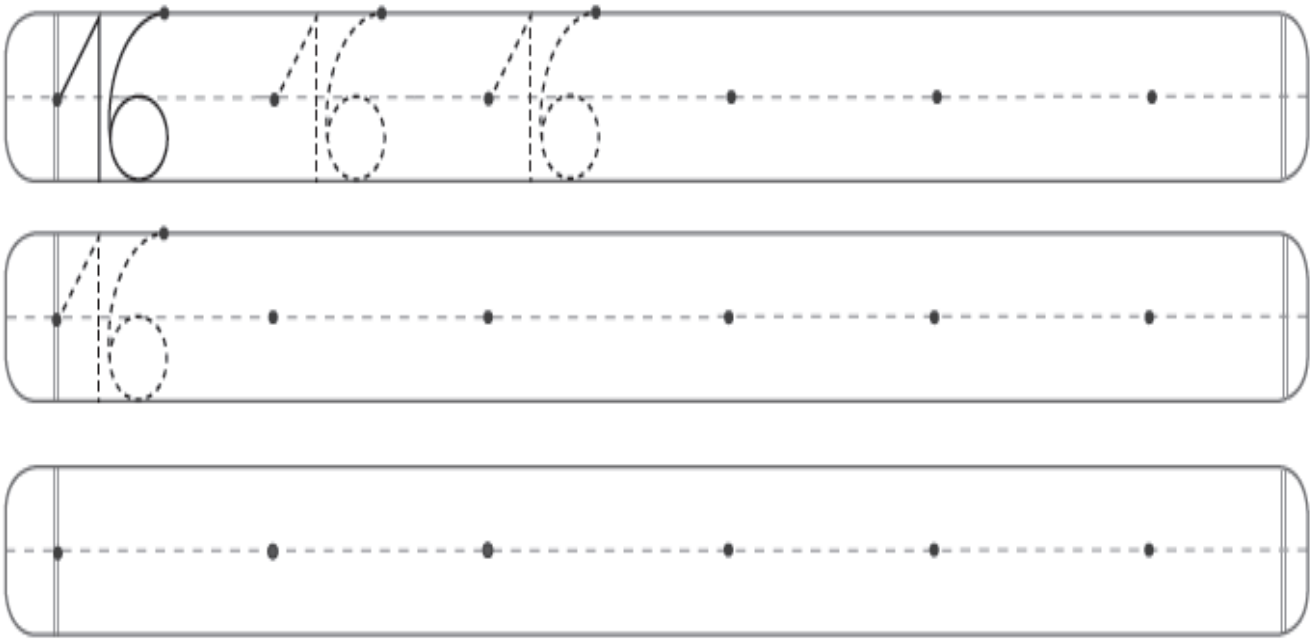

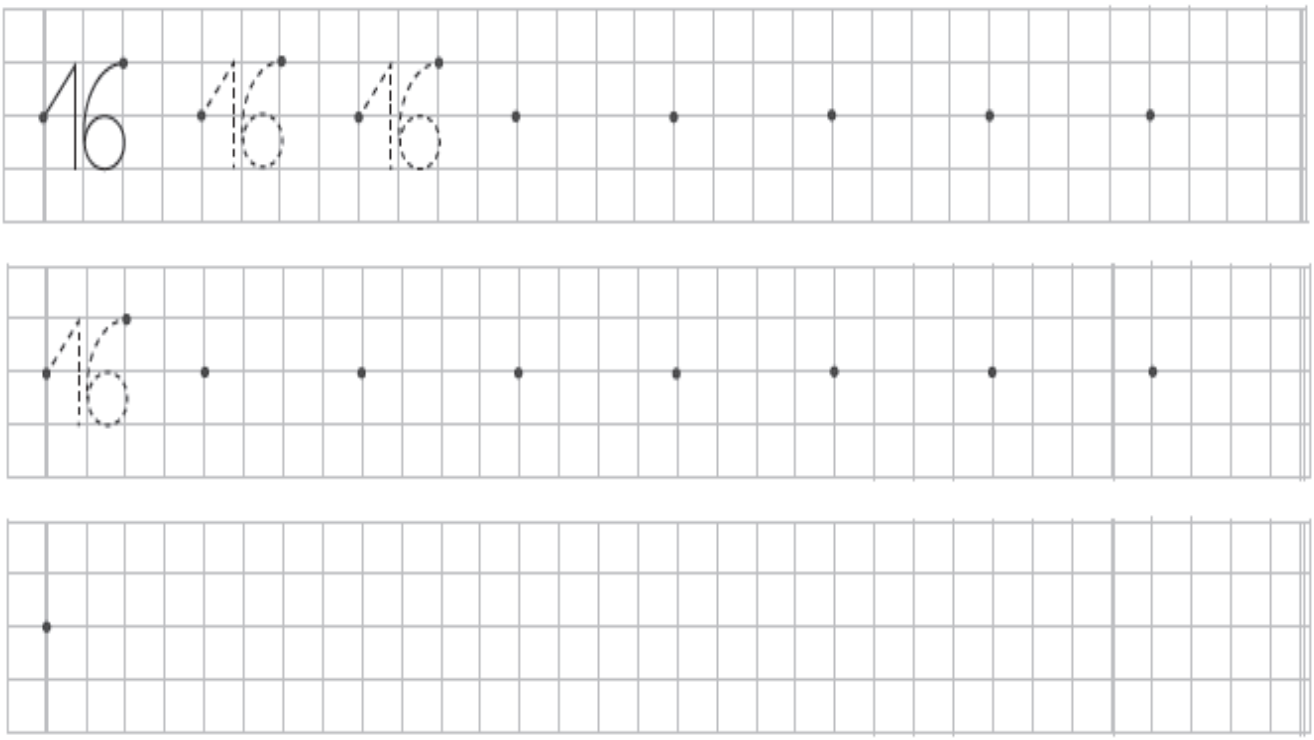

Grafica

Fecha:_____

# Unidades y decenas.

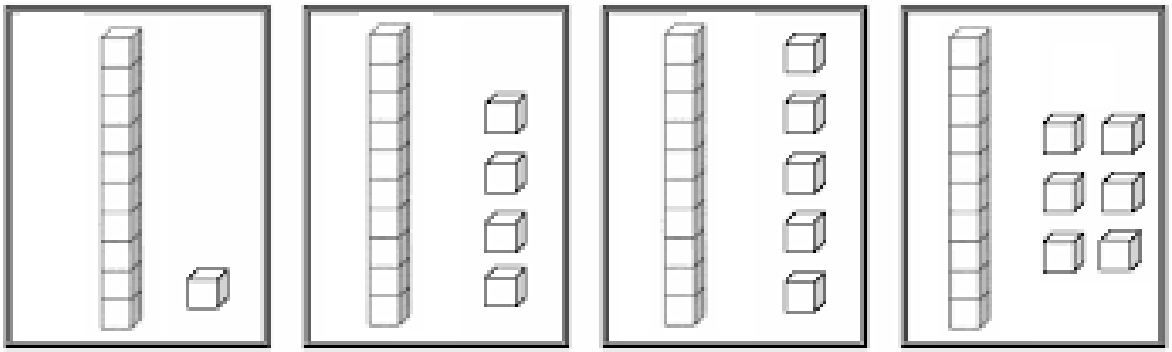

Escribe el número según las unidades y decenas

Ahora tu:

| d | u |
|---|---|
| 1 | 2 |

| d | u |
|---|---|
| 1 | 5 |

| d | u |
|---|---|
| 1 | 6 |

Fecha:_____

# El rombo

Soy el
rombo.
Repasa mis
cuatro lados
y coloréame.

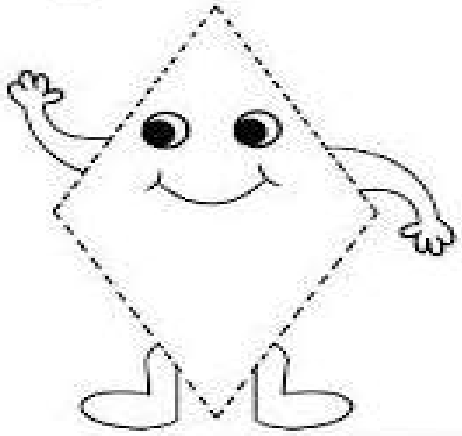

Completa el pez y luego colorea.

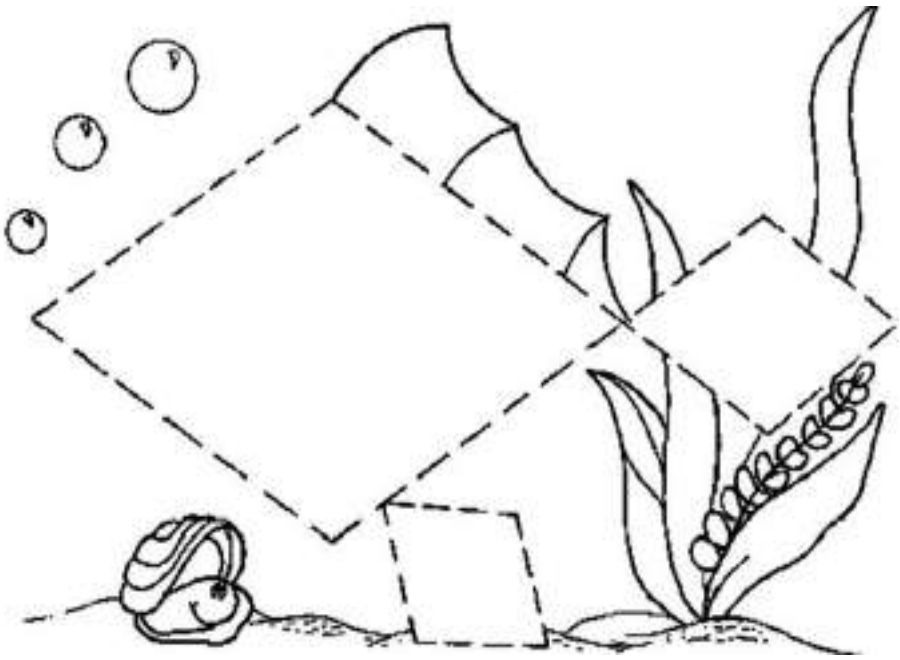

Fecha:_____

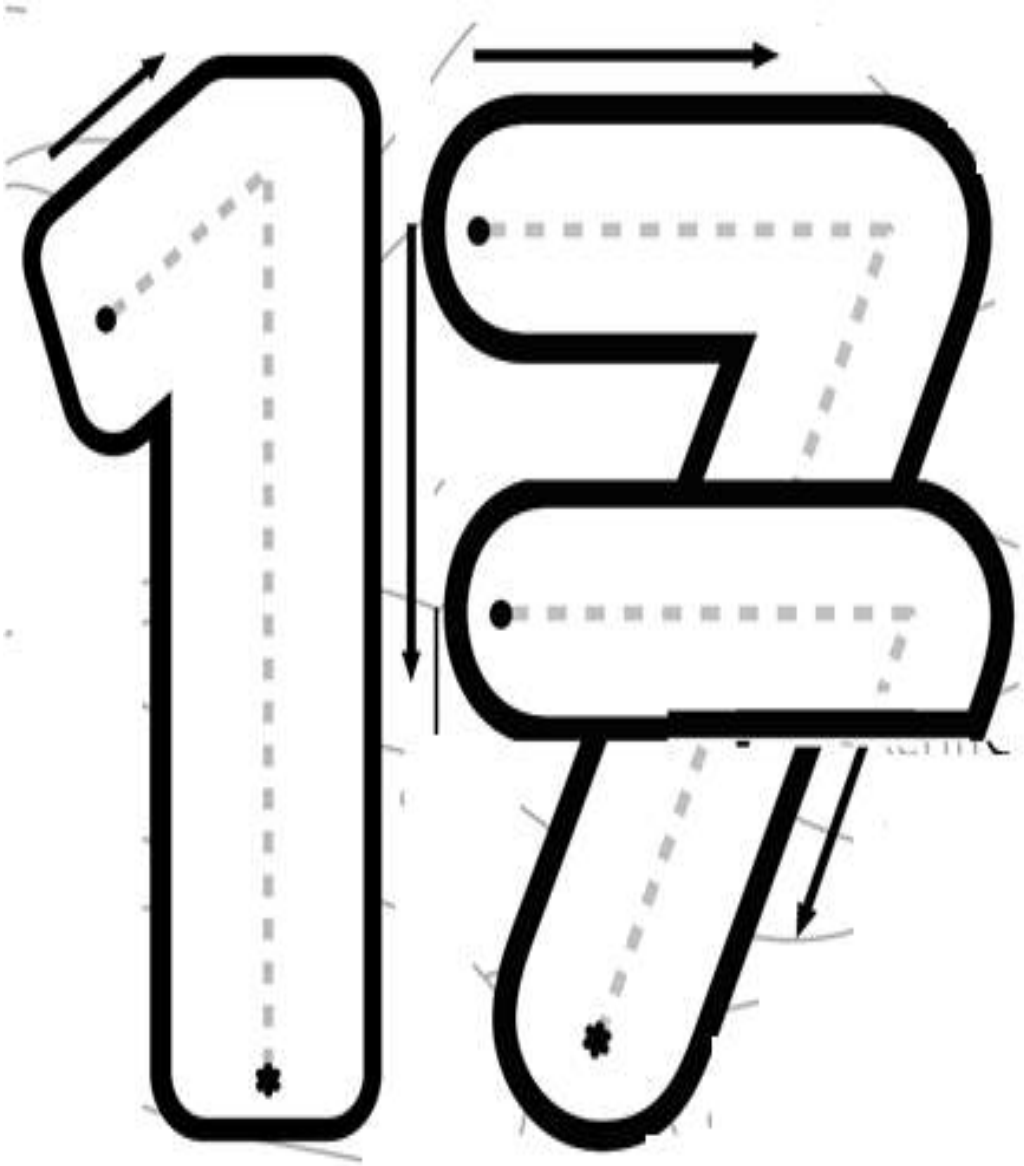

Verbalización: punto de partida, subo diagonal, bajo vertical
Avanzo recto a la derecha, bajo recto dos cuadrados.

Achura con líneas rectas.

Fecha:_____

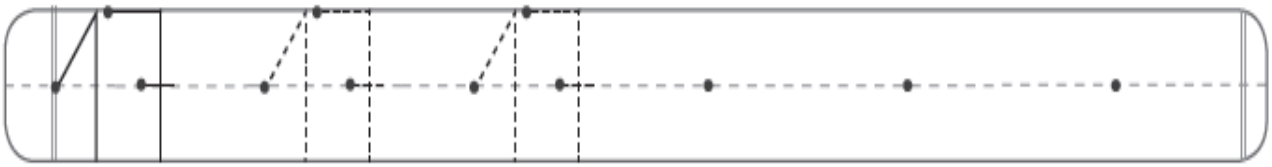

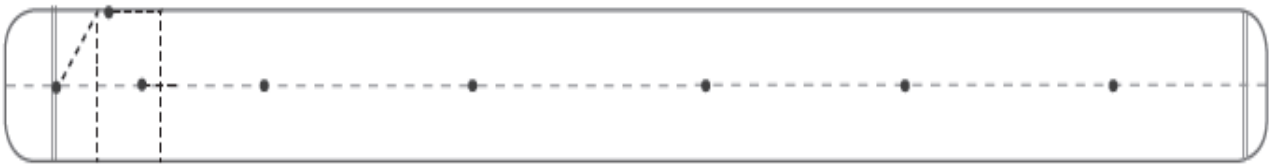

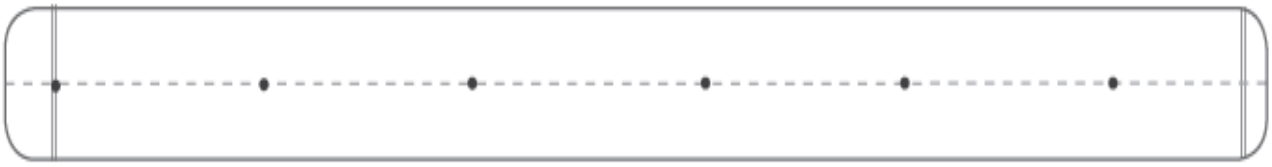

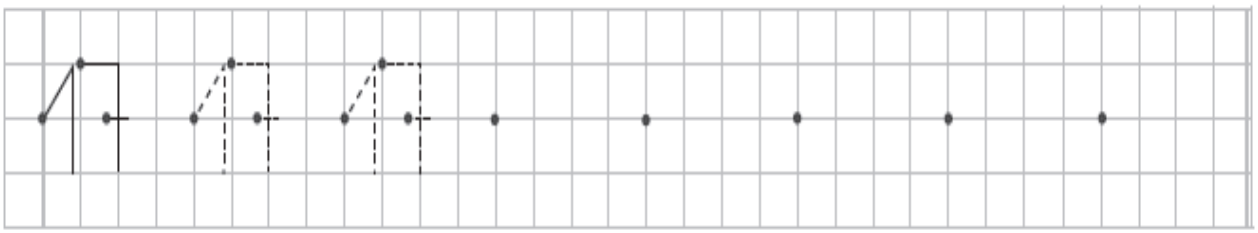

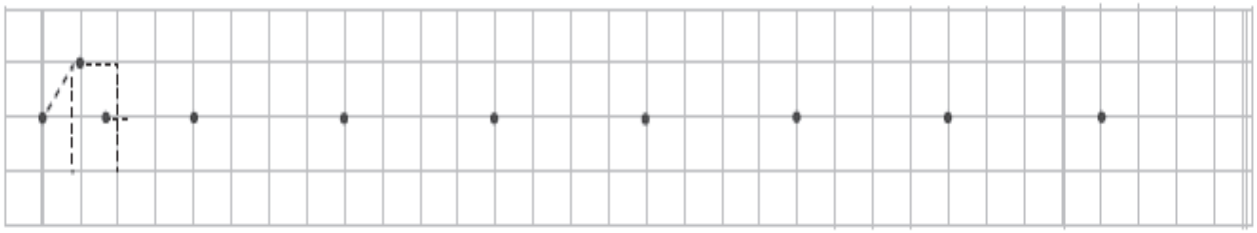

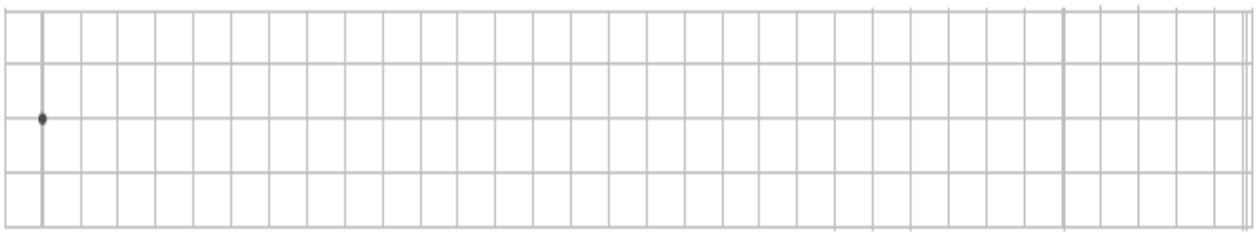

Grafica**:**

Fecha:_____

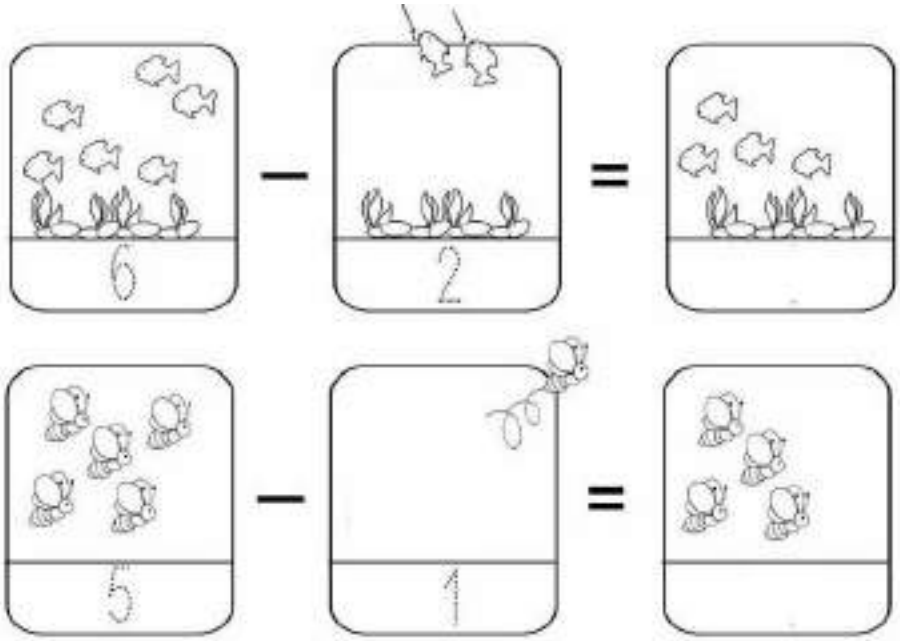

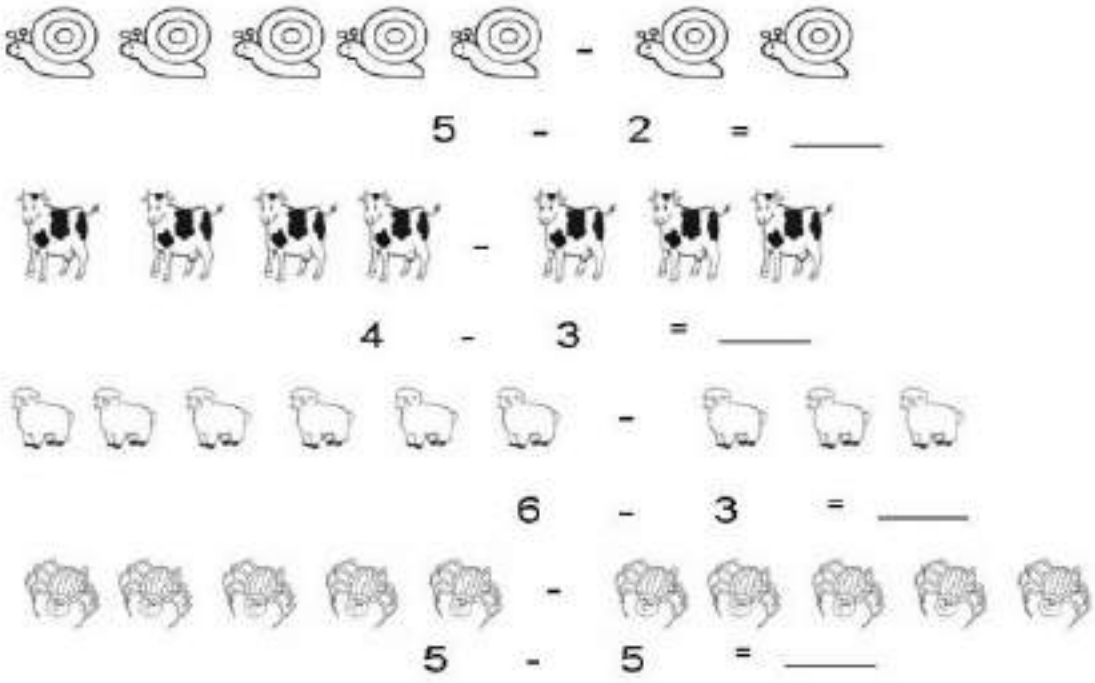

Resuelve:.

Fecha:_____

Resuelve.

| | | | |
|---|---|---|---|
| 6 - 4 = | 9 - 3 = | 8 - 1 = | 7 - 6 = |
| 9 - 8 = | 4 - 2 = | 7 - 4 = | 9 - 1 = |
| 6 - 5 = | 7 - 1 = | 9 - 5 = | 8 - 6 = |

| | | |
|---|---|---|
| 9 - 5 = | 5 - 2 = | 8 - 6 = |
| 4 - 3 = | 7 - 6 = | 9 - 2 = |

Fecha:_____

# Número 18

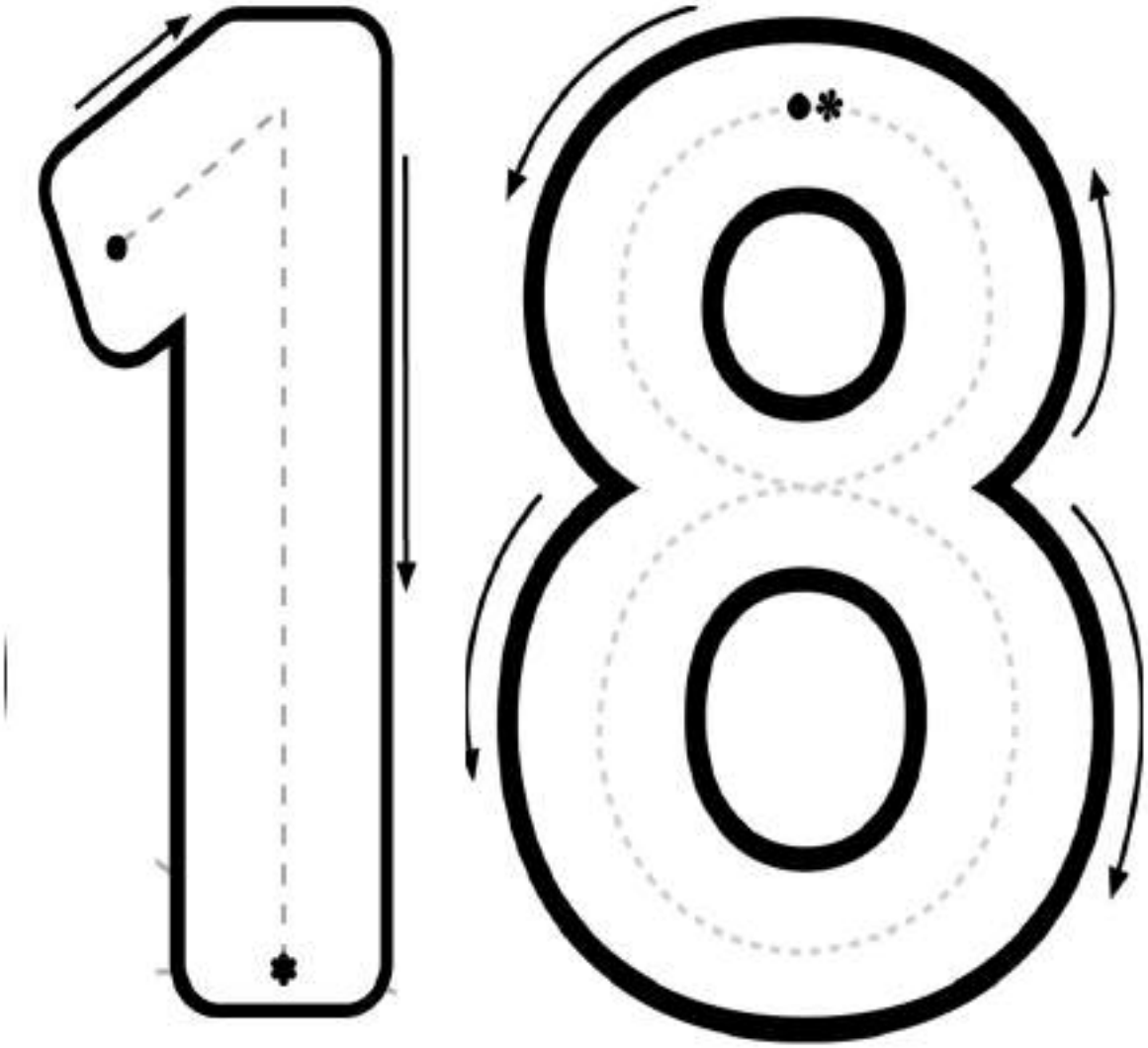

Verbalización: punto de partida, subo diagonal bajo línea recta,
Curva a la izquierda, doblo curvo a la derecha

Fecha:_____

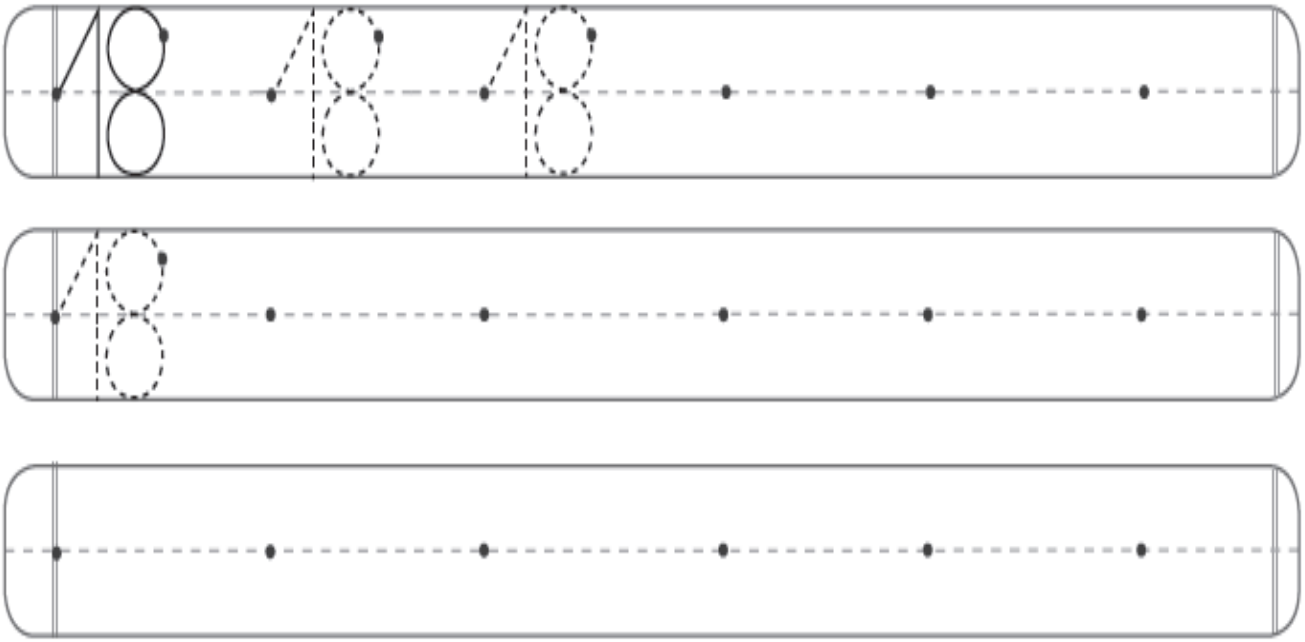

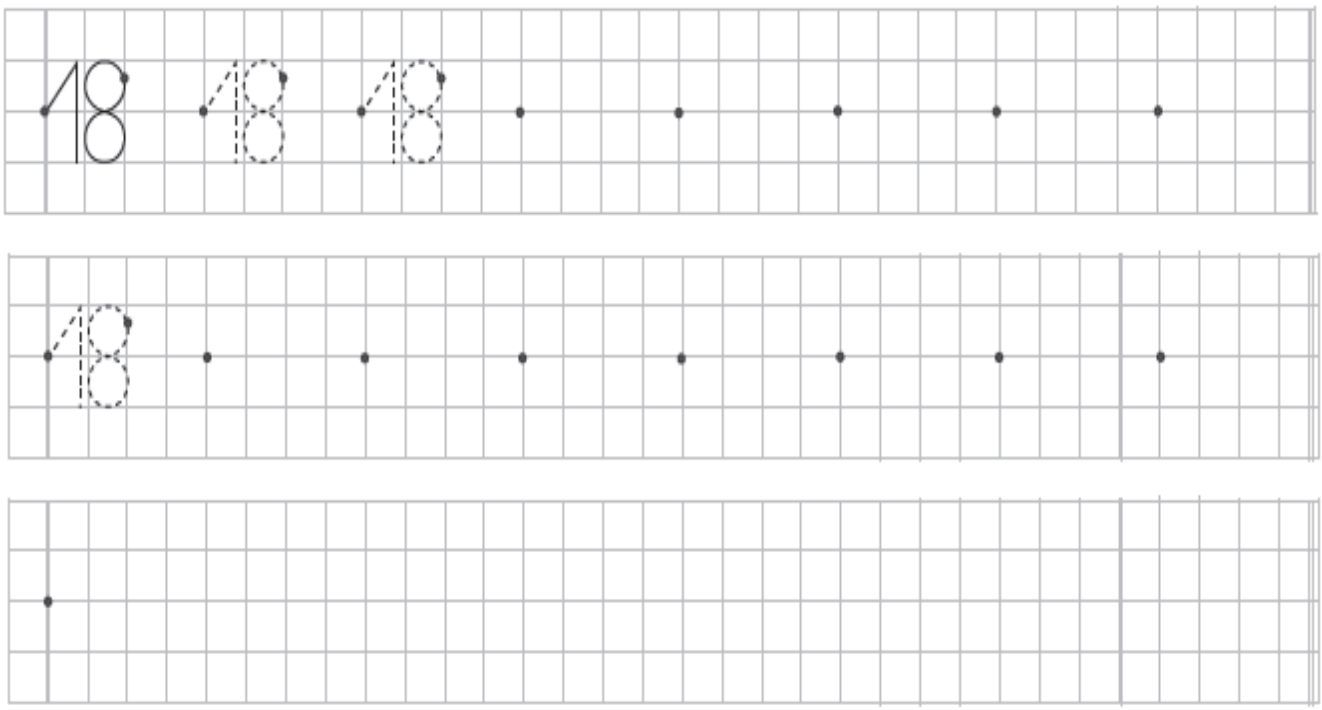

Grafica

Fecha:_____

# Número 19

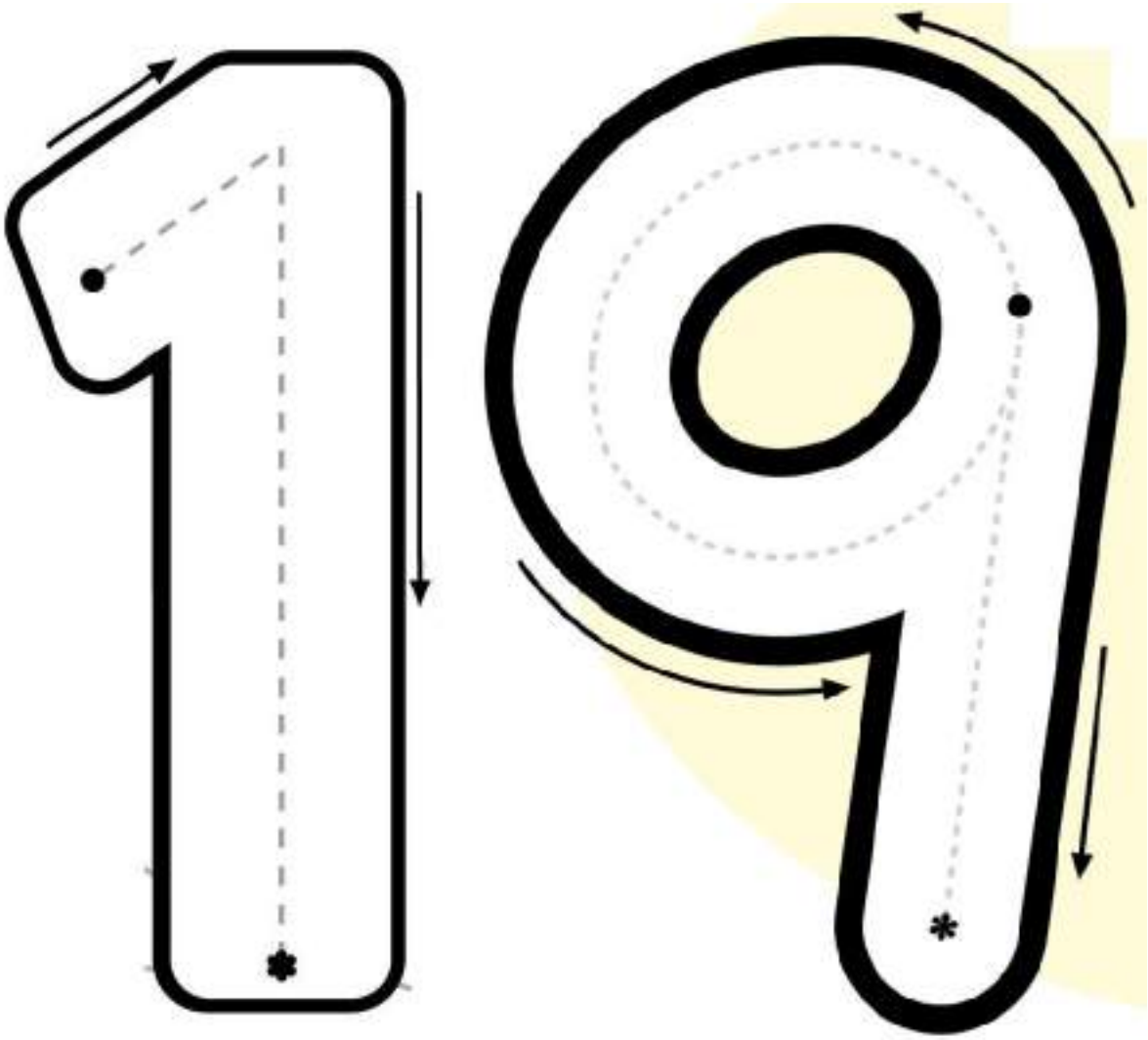

Verbalización: Punto de partida, subo diagonal, bajo recto vertical
Línea curva a punto de inicio, bajo recto vertical dos cuadrados.

Rellena con muchas x de colores.

Fecha:_____

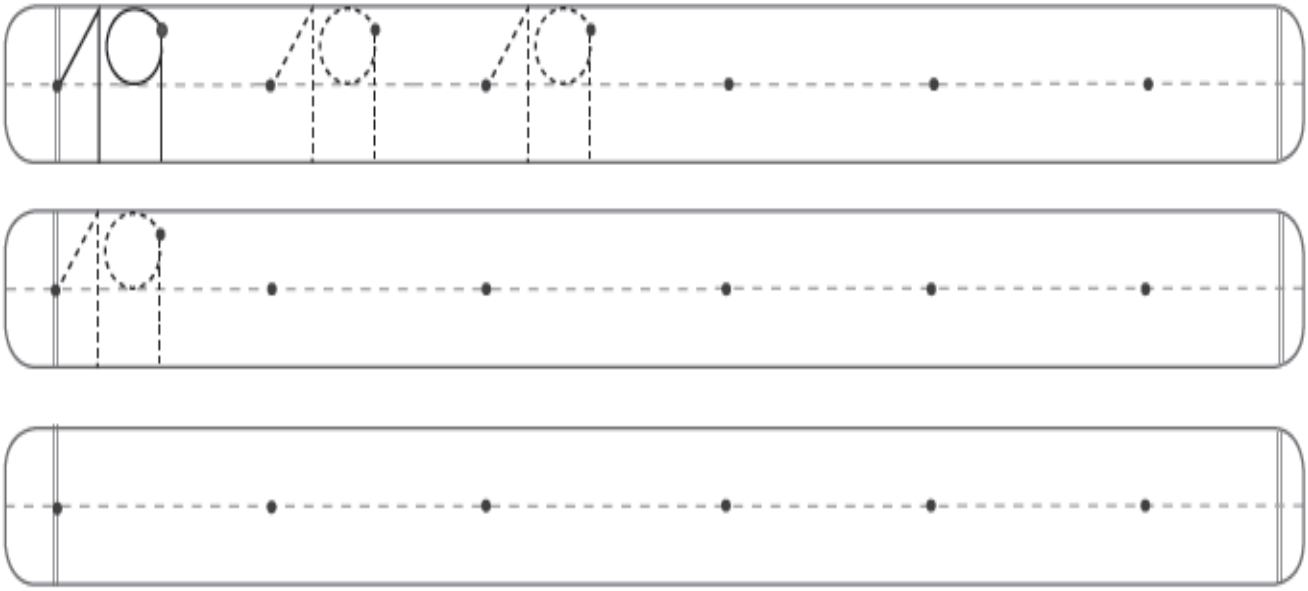

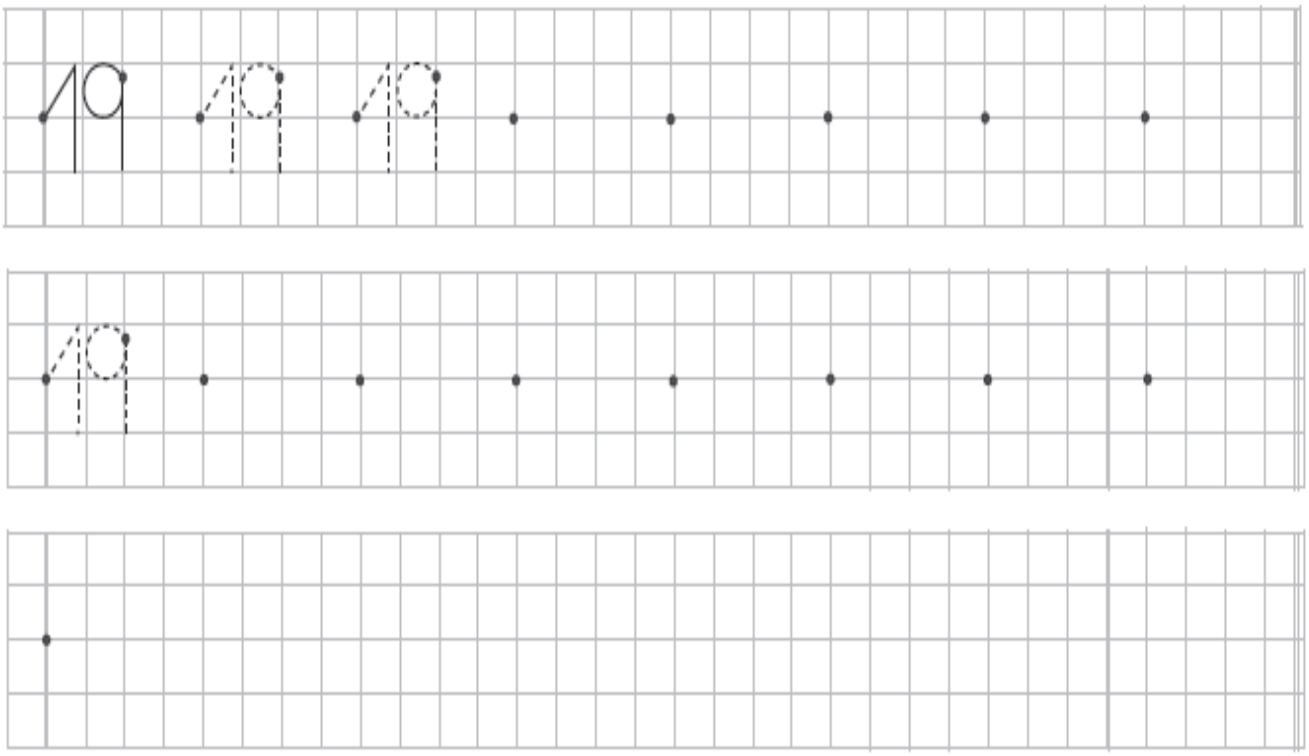

Grafica.

Fecha:_____

# Número 20

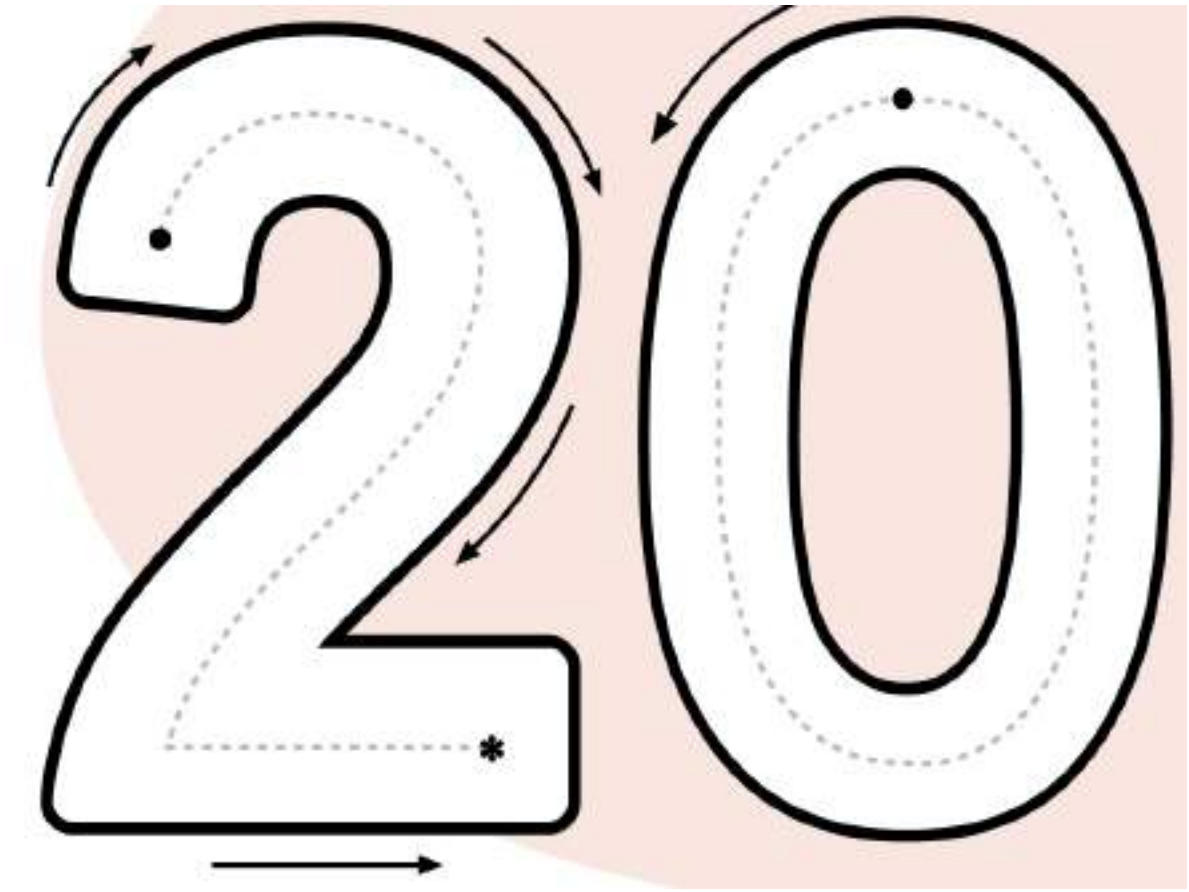

Verbalización: punto de partida bajo diagonal, y línea recta horizontal.
Línea curva en dos cuadrados, me devuelvo hasta el punto de inicio.

Rellena con papel rasgado.

Fecha:_____

Grafica

20 20 20

20

20 20 20

20

Fecha:_____

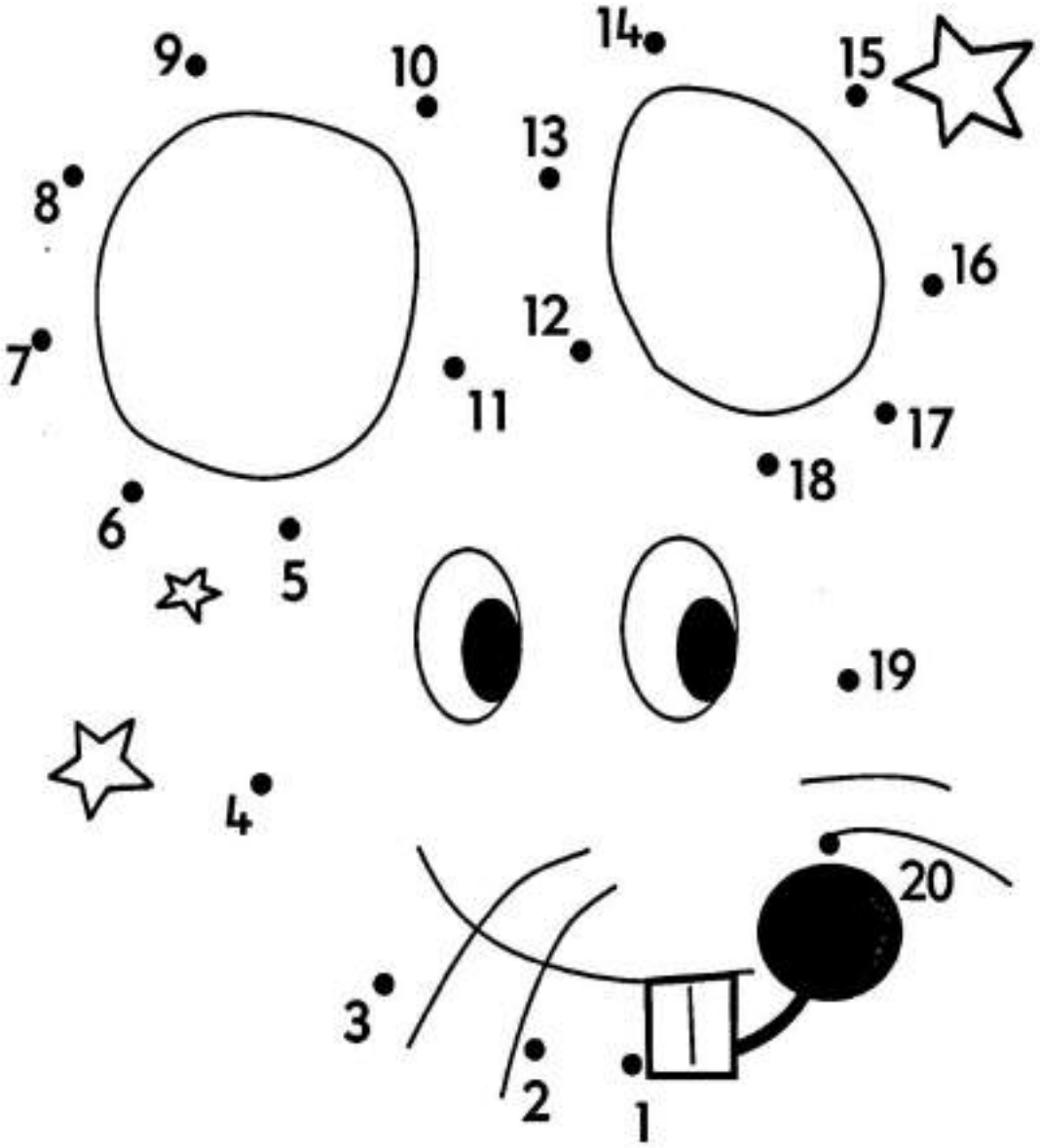

Une  con lineas los números del 1 al 20, luego pinta.

Fecha:_____

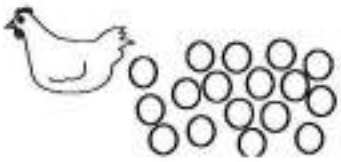

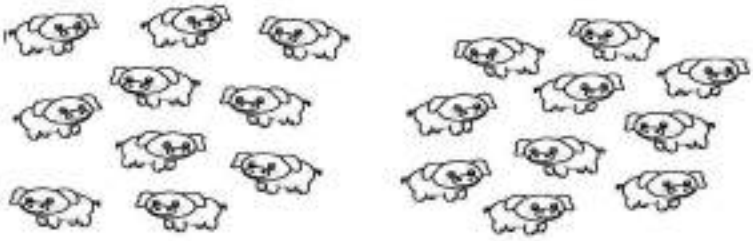

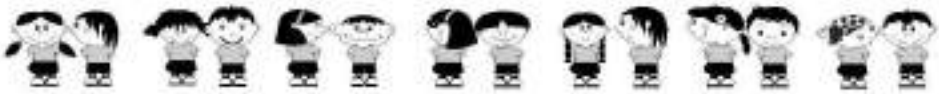

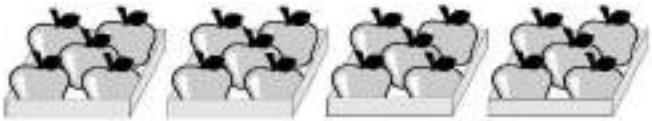

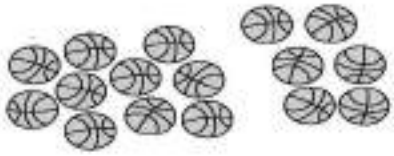

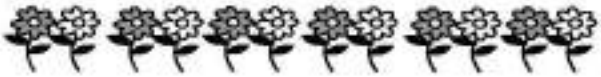

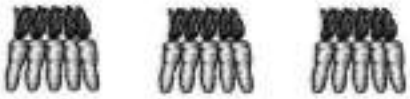

Cuenta y escribe el número.

Fecha:_____

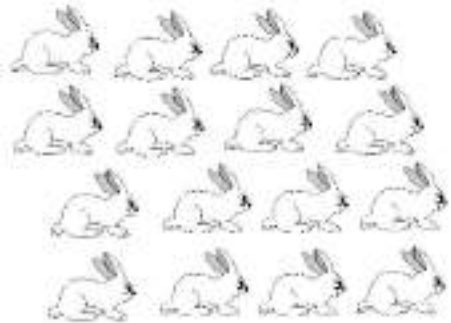

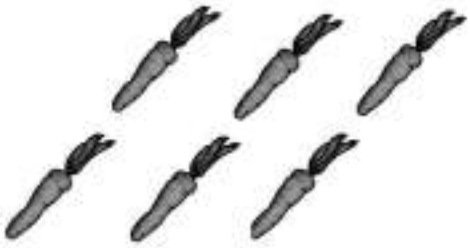

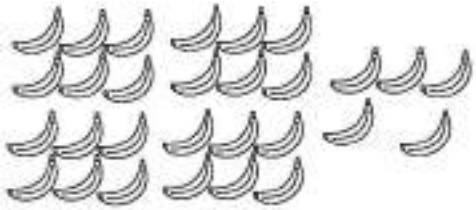

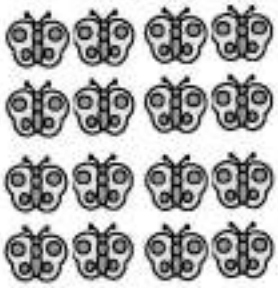

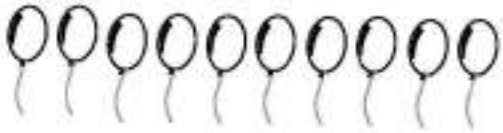

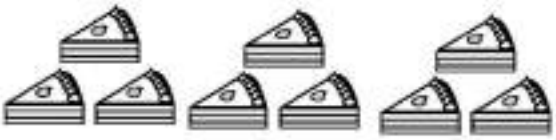

Cuenta y escribe el número.

Fecha:_____

# Tareas

| Fecha | Páginas | Fecha | Páginas |
|---|---|---|---|
| | | | |
| | | | |
| | | | |
| | | | |
| | | | |
| | | | |
| | | | |
| | | | |
| | | | |
| | | | |
| | | | |
| | | | |
| | | | |
| | | | |
| | | | |
| | | | |
| | | | |
| | | | |
| | | | |
| | | | |
| | | | |
| | | | |
| | | | |
| | | | |
| | | | |
| | | | |
| | | | |
| | | | |
| | | | |
| | | | |
| | | | |
| | | | |
| | | | |
| | | | |
| | | | |