EL CAMINO DEL APRENDIZAJE

MATEMÁTICA

Kínder

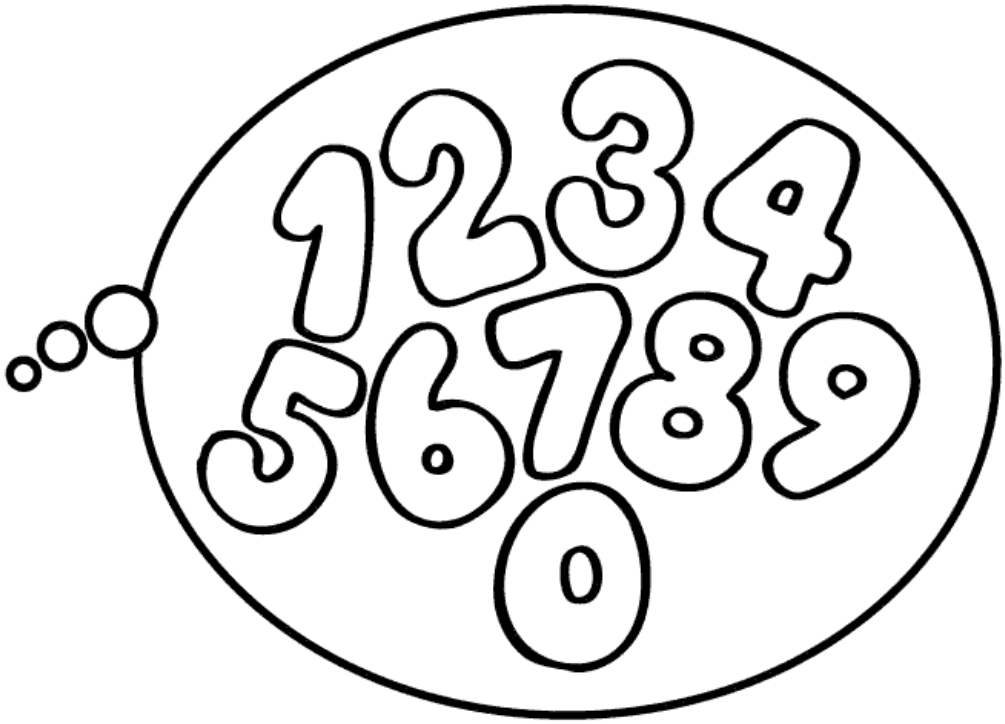

Nombre: _____ **Curso:** _____

Índice

Nociones básicas..... 5 - 15

Número 1 al 5..... 15 - 32

Número 6 al 10..... 33 - 55

Número 11 y 15..... 58 - 82

Número 16 al 20..... 87 - 105

El círculo..... 36

El cuadrado 39

El rectángulo..... 69

El óvalo..... 85

El rombo..... 90

Vocabulario Visual

Con el apoyo de tu familia podrás saber que significan estos símbolos que te ayudarán a comprender y sobrellevar tus quehaceres diarios.

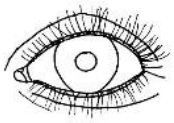	**Observar**
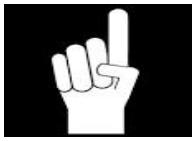	**Dedo índice**
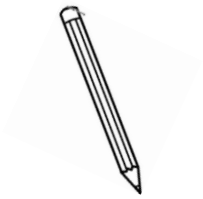	**Graficar**
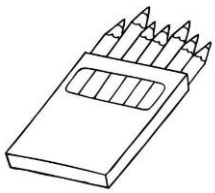	**Colorear**
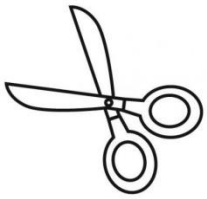	**Recortar**
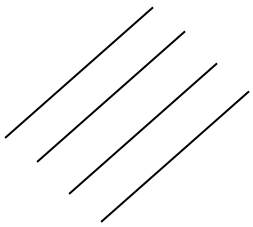	**Achurar**

Nociones básicas

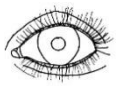

Observa y Colorea las gallinas que se encuentran abajo.

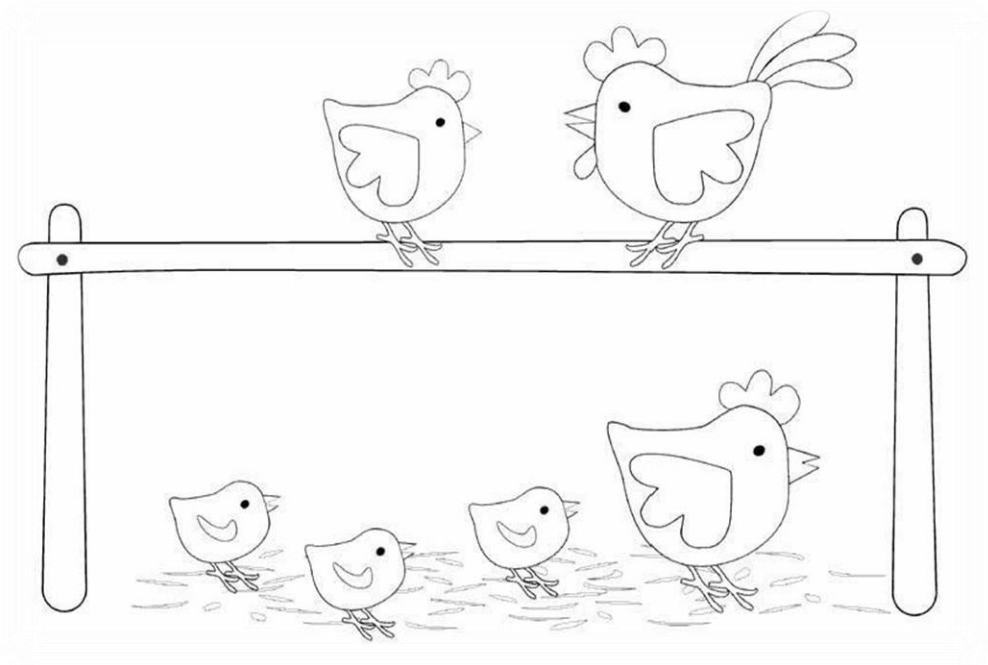

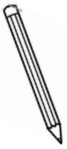

Dibuja abajo del árbol 3 manzanas.

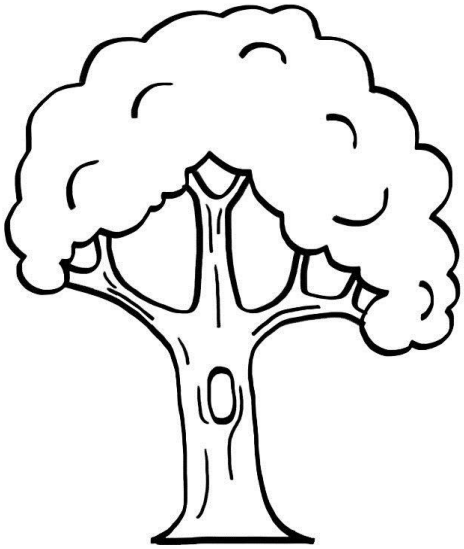

Fecha:_____

Encierra en un círculo al niño que está arriba del resbalín.

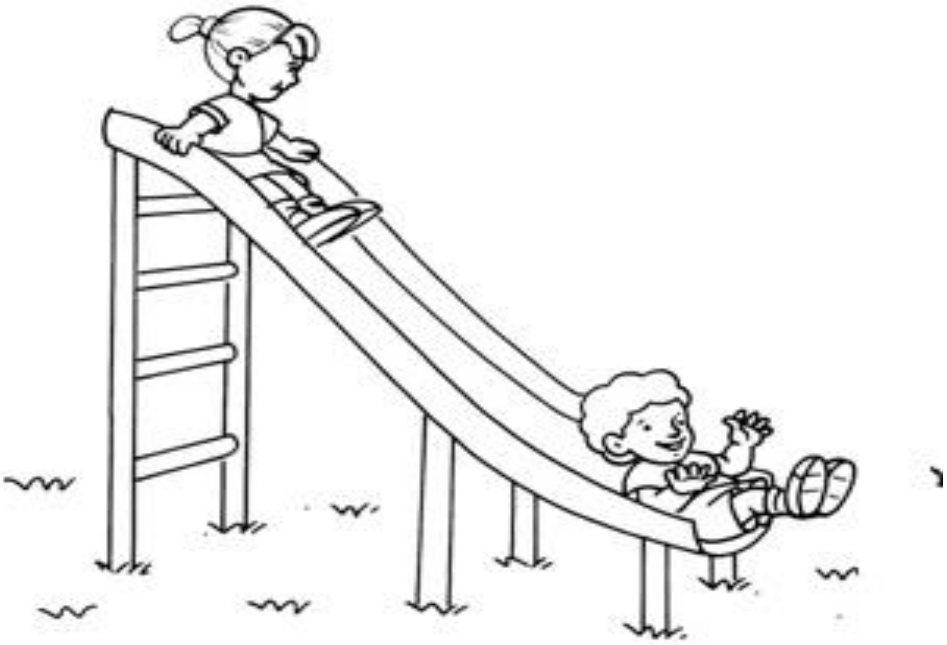

Marca con una x las pelotas que están arriba de la mesa.

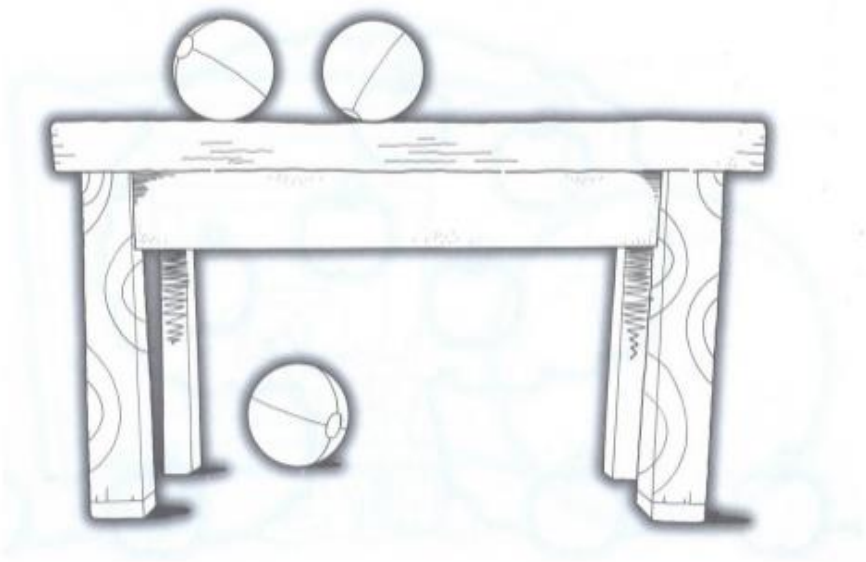

Fecha:_____

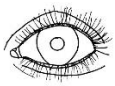

Observa y colorea el pato más grande y achura con líneas el pato más chico.

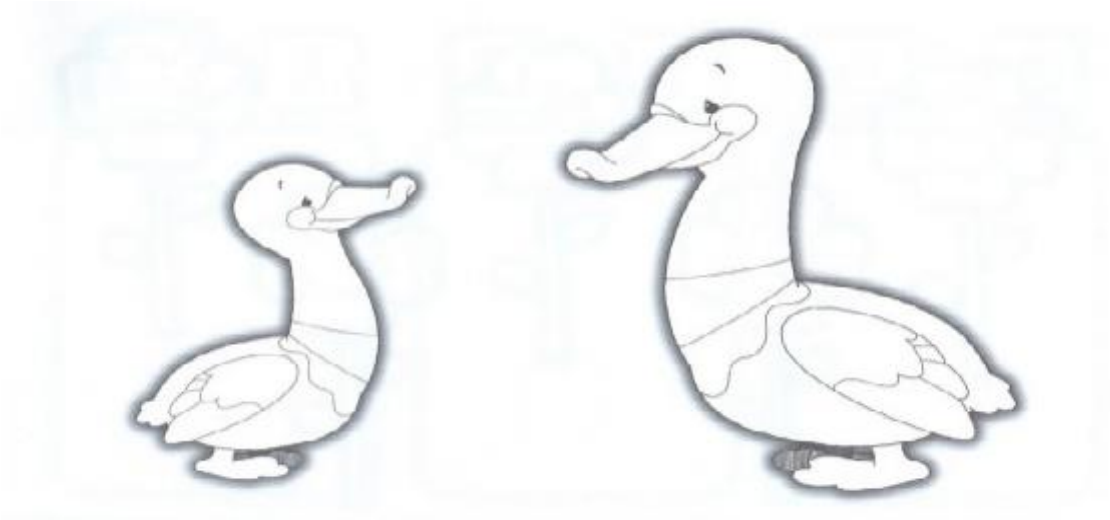

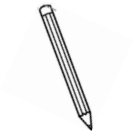

Dibuja una flor más chica y un árbol grande.

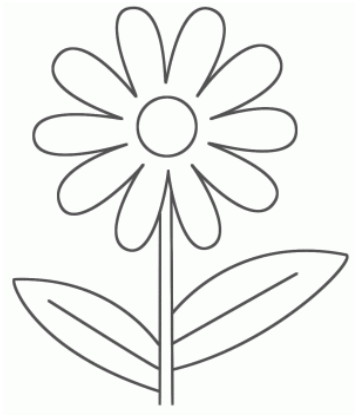

Fecha:_____

Pinta el lado derecho del niño y achura el lado izquierdo del niño.

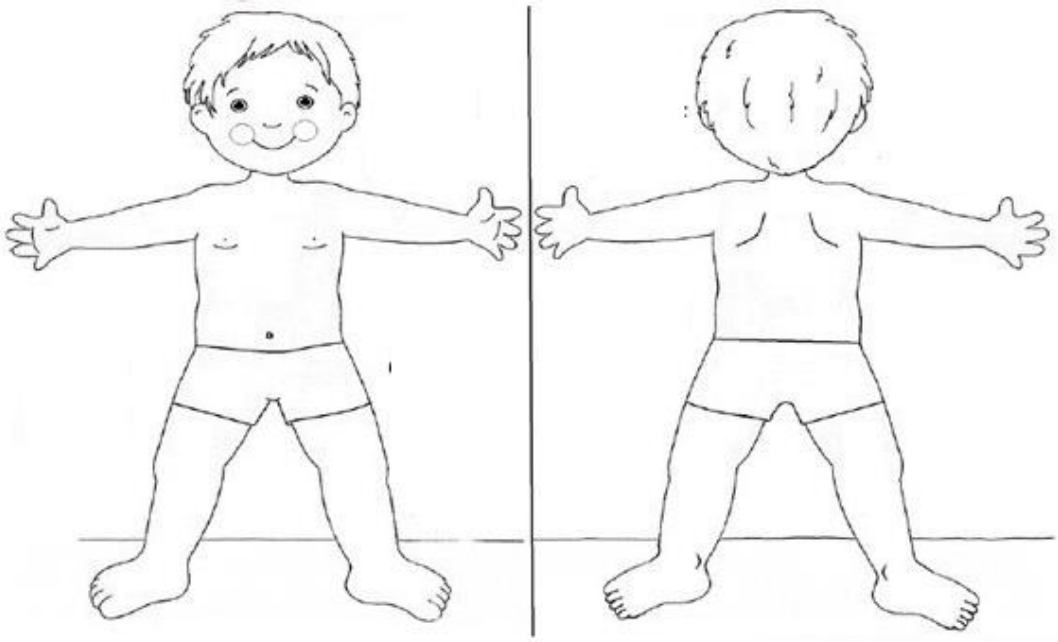

Pinta de color rojo la mano derecha y de color verde la mano izquierda.

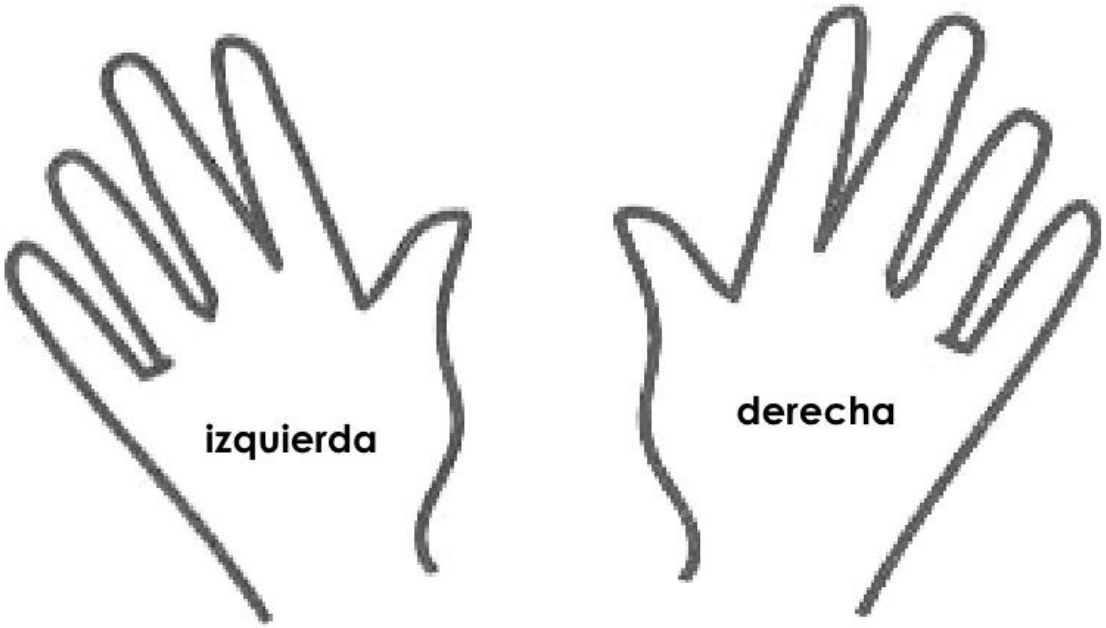

Fecha:_____

Marca con una cruz la corbata más ancha y encierra en un círculo la corbata más angosta.

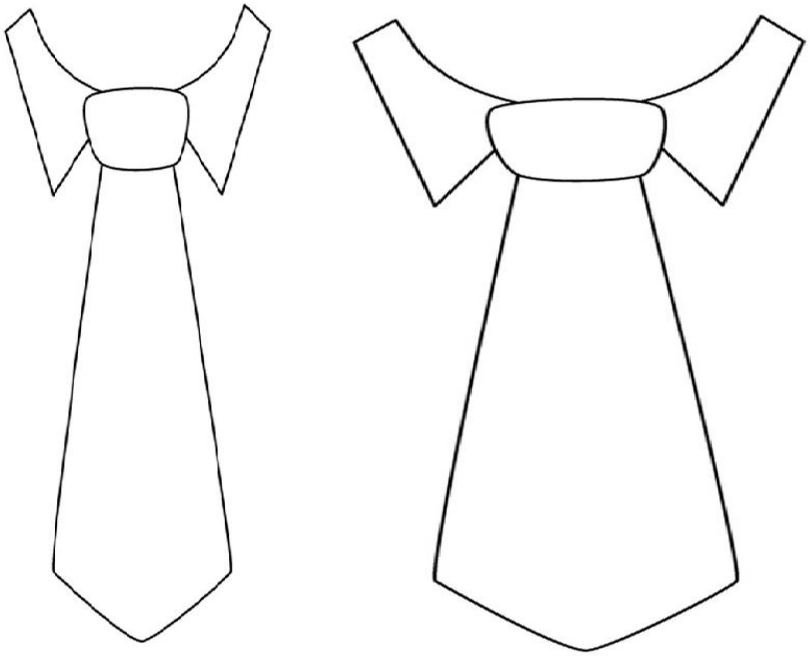

Une cada auto con su carretera.

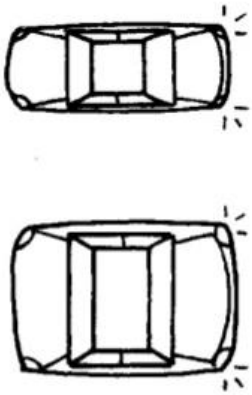

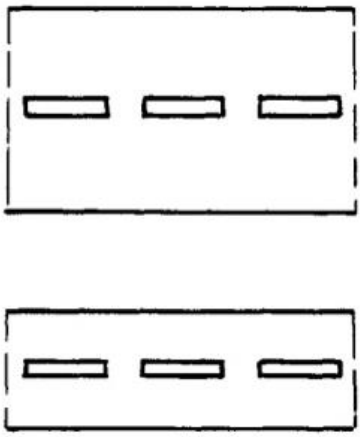

Fecha:_____

Colorea el gusano más corto.

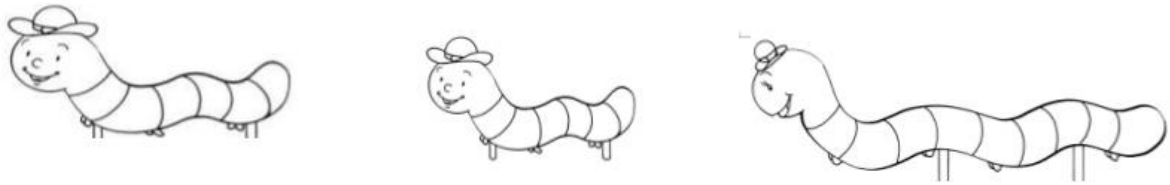

Colorea el cocodrilo más largo.

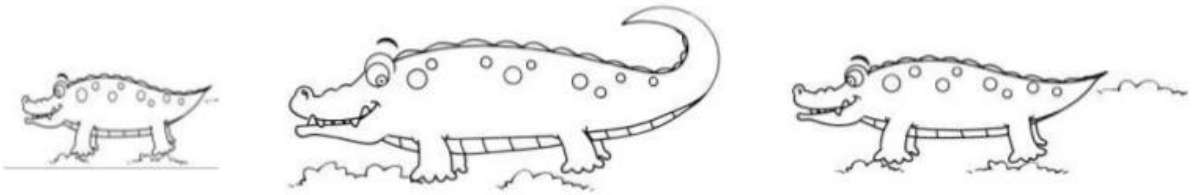

Dibuja un cinturón largo y un cinturón corto.

Fecha:_____

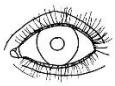
Observa y pinta la manzana.

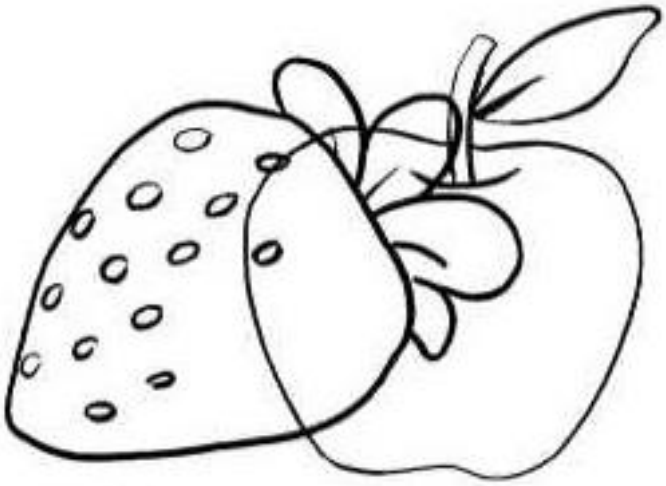

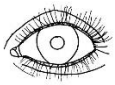
Ahora observamos con mucha atención y pintamos el plátano y el tomate.

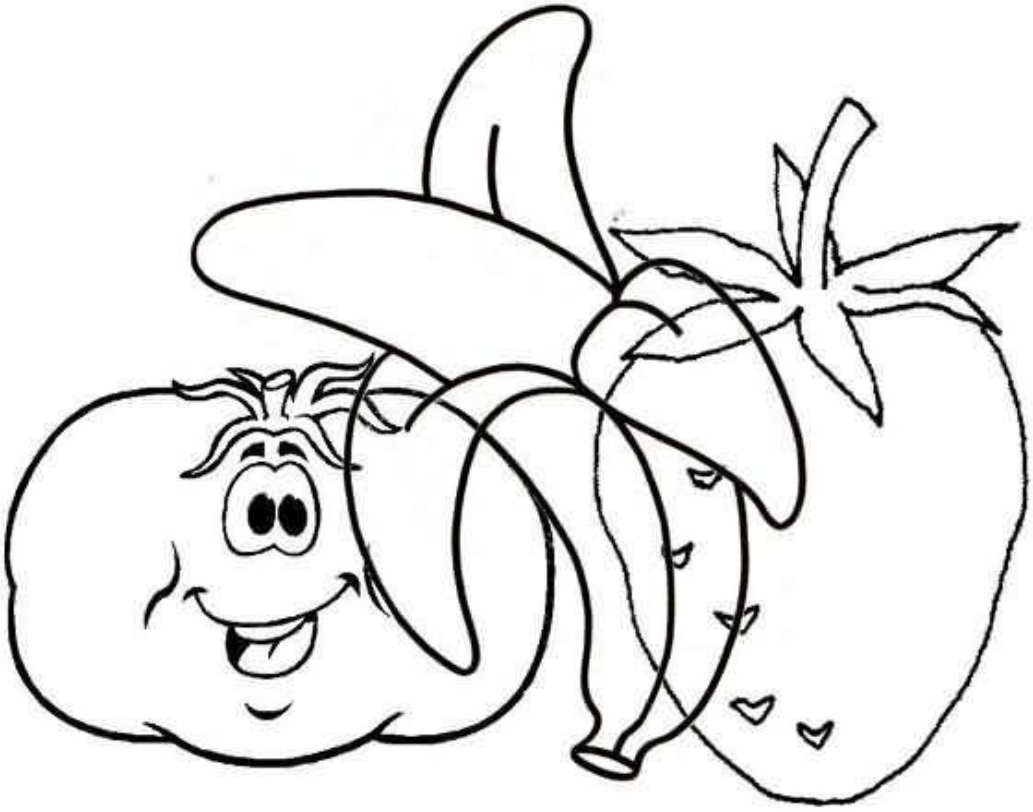

Fecha:_____

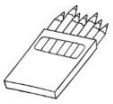

Colorea los peces que están adentro de la pecera.

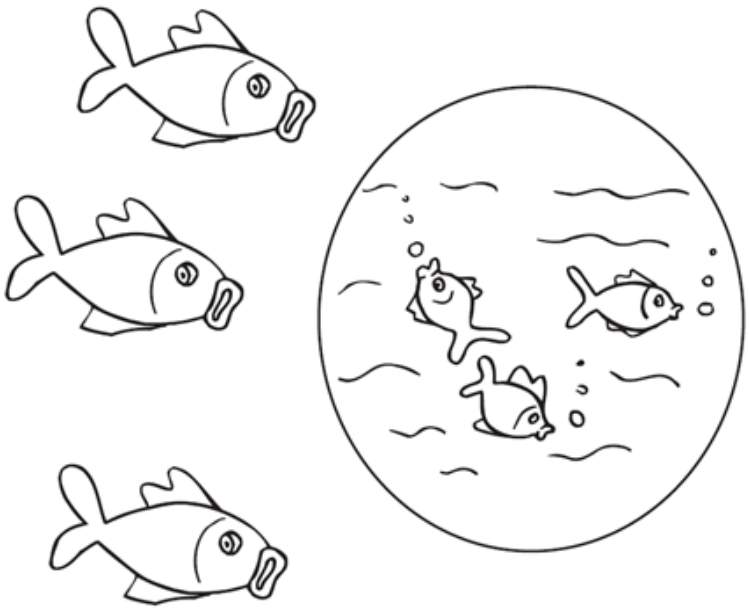

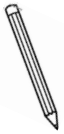

Dibuja un perro afuera de la su casa.

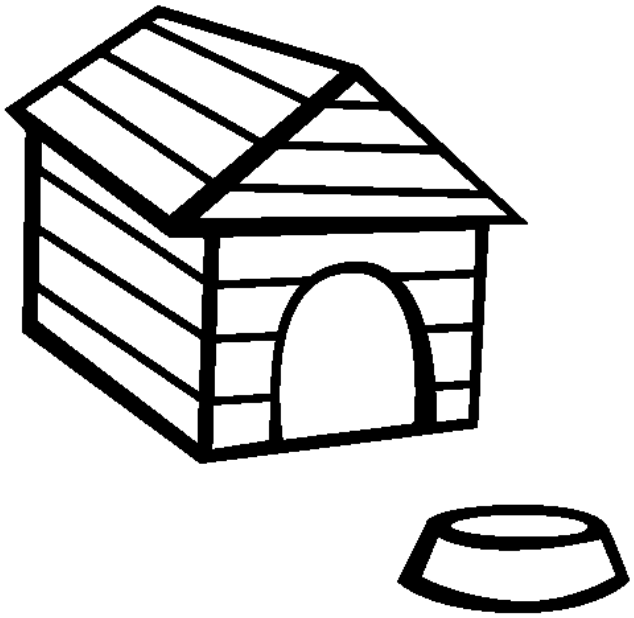

Fecha:_____

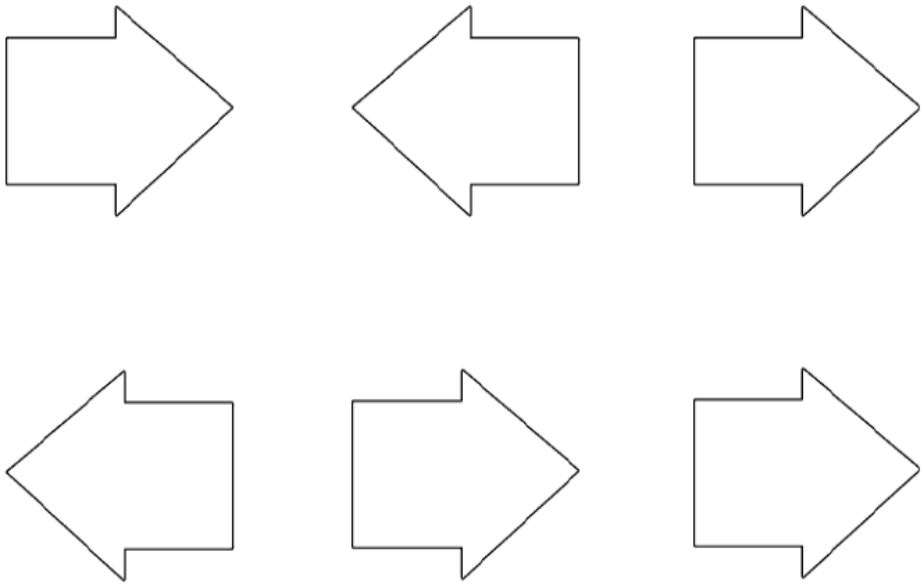

Colorea las fechas que van hacia la derecha.

Dibuja fechas que van hacia la izquierda.

Fecha:_____

Aplica lo aprendido

Dibuja y pinta al lado el opuesto de cada imagen.

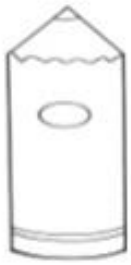 Grueso	Delgado
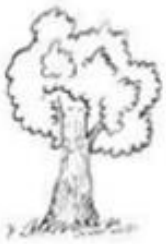 Alto	Bajo
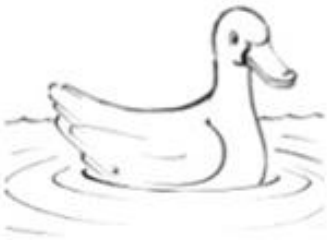 Grande	Pequeño
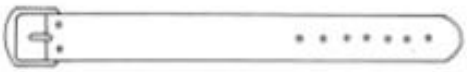 Largo	Corto

Fecha:_____

Te invito a conocer el mundo de los números.

Número 1

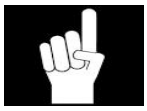

Verbaliza los movimientos: punto de partida, subo diagonal, bajo vertical.

Repasa con tu dedo índice los números 1 desde el punto de partida.

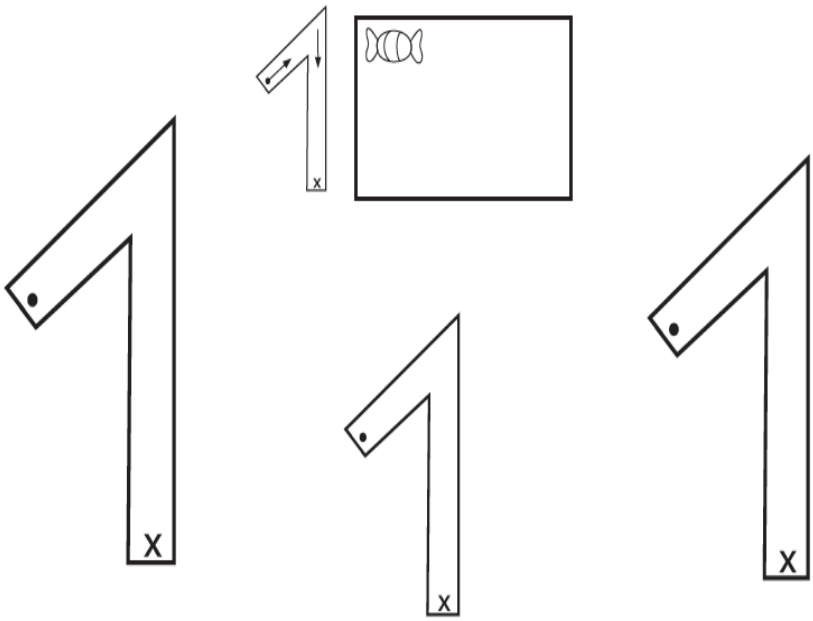

Marcar con lápiz de color los números que aparecen en la imagen.

Dibuja 1 elemento según la unidad que estamos aprendiendo.

Fecha:_____

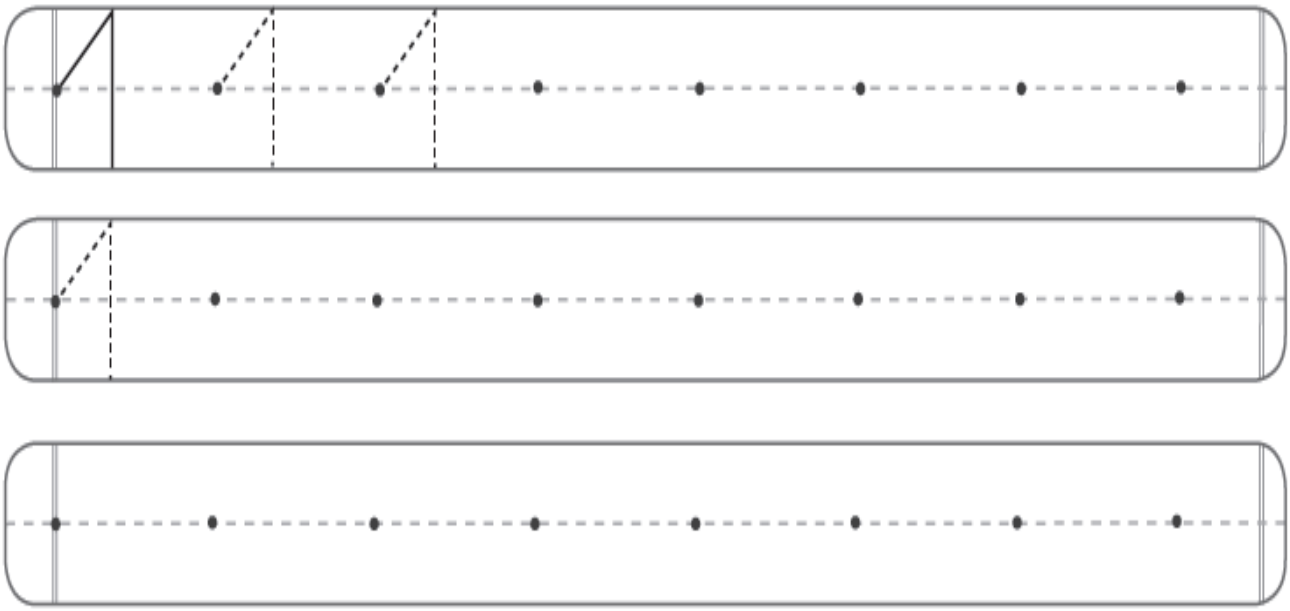

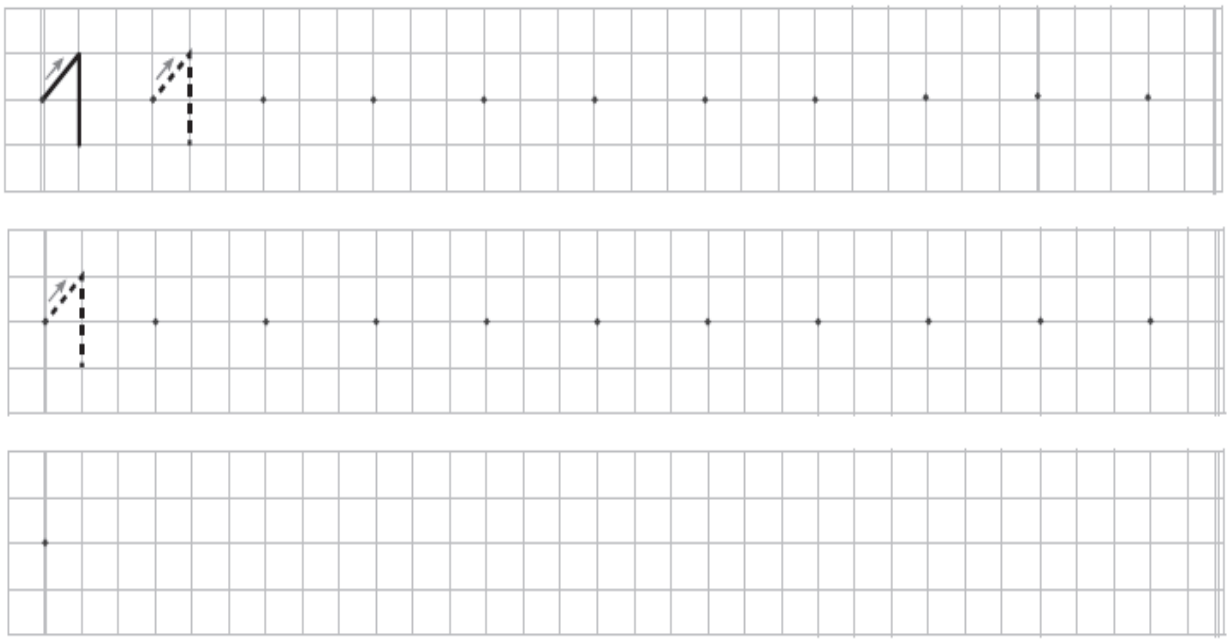

Te invito a graficar el número 1.

Fecha:_____

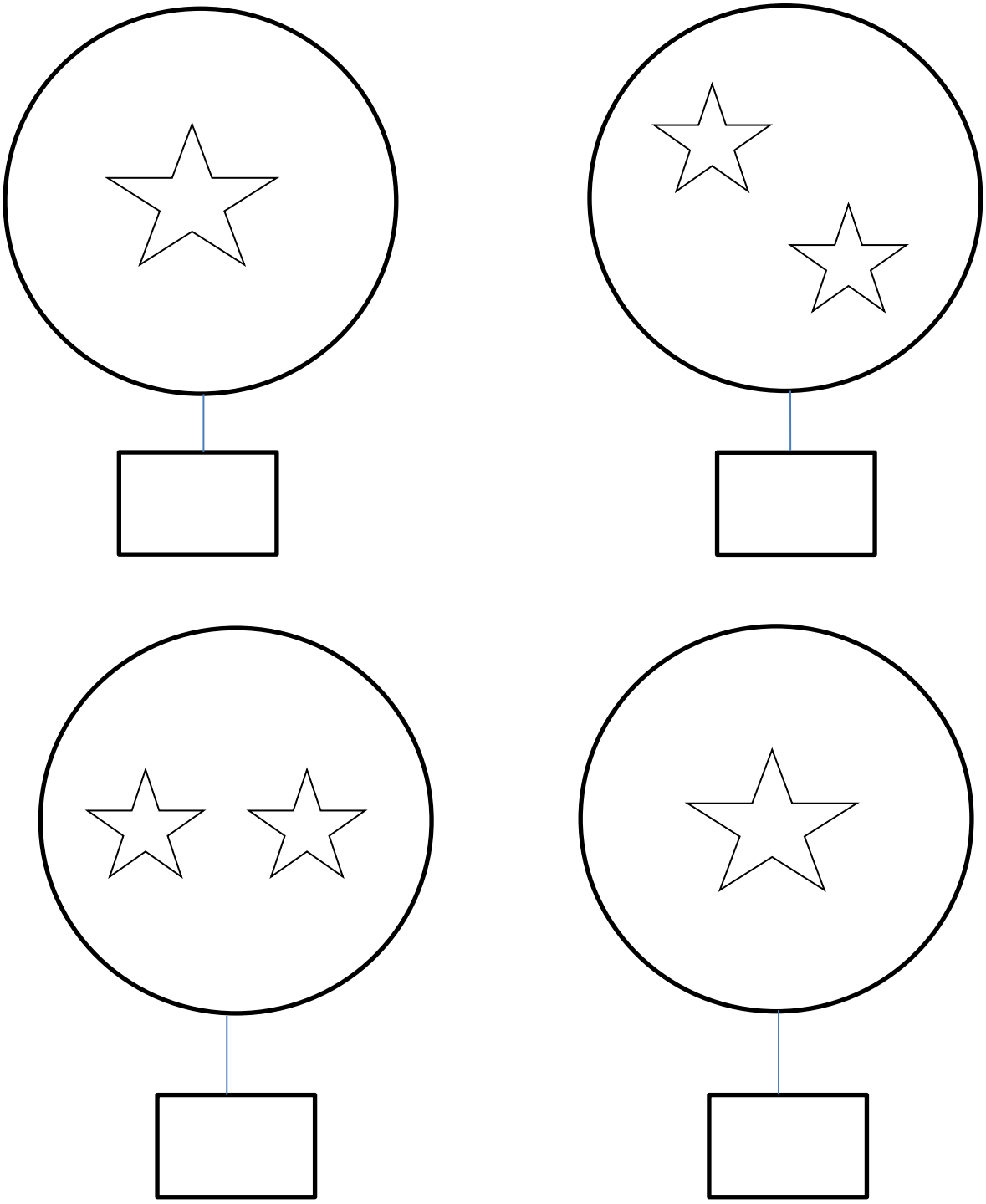

Observa y grafica el número 1 en los conjuntos que correspondan.

Fecha:_____

Patrones

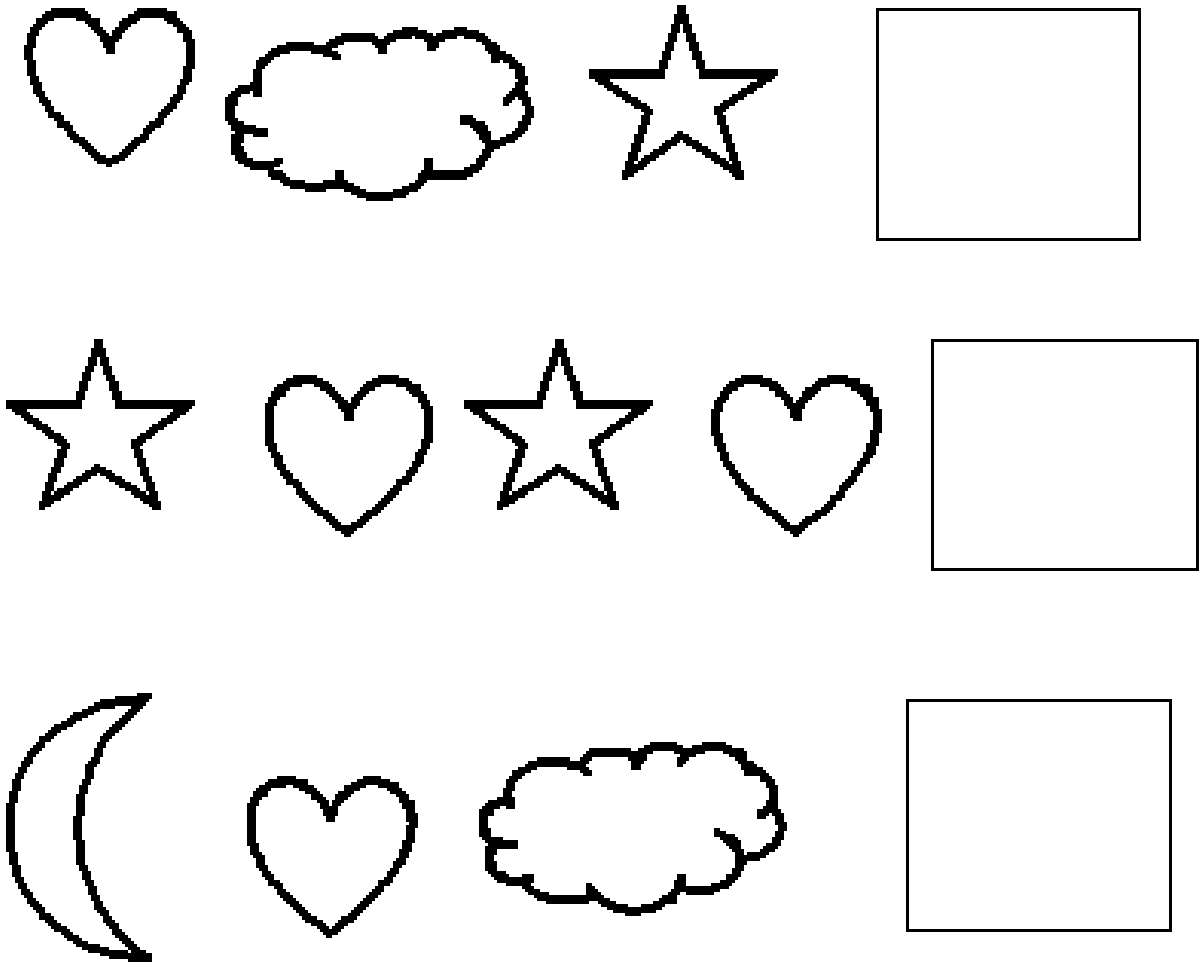

Completa el patrón que corresponde en el recuadro.

Fecha:_____

Número 2

Verbaliza de los movimientos, punto de inicio, curva, bajo diagonal y línea recta horizontal.

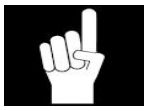

Repasa con tu dedo índice el número 2 desde el punto de partida.

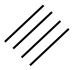

Achura con x de colores el número 2 y luego grafica números 2 alrededor.

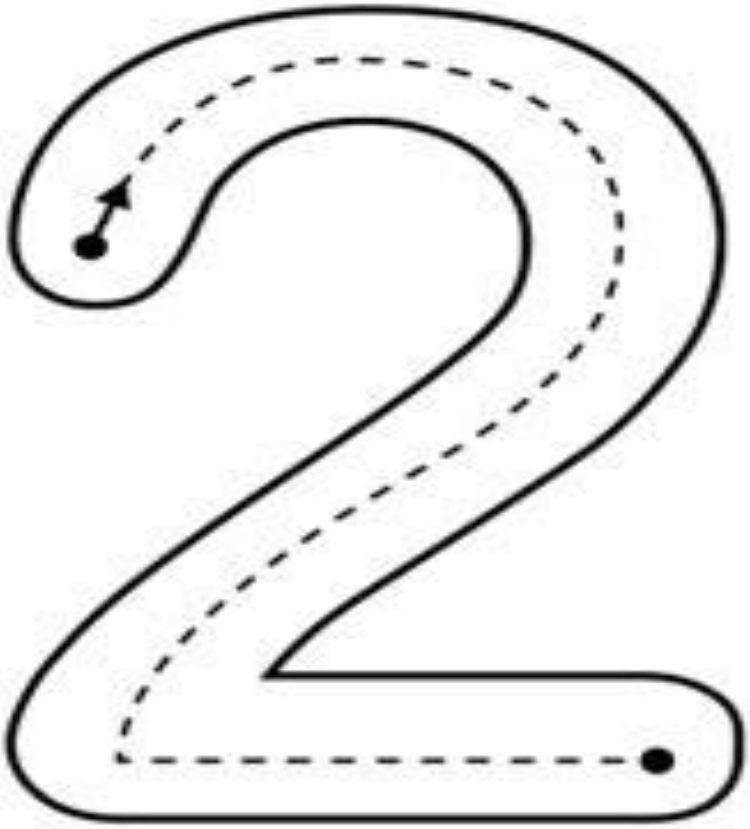

Fecha:_____

Te invito a graficar el número 2.

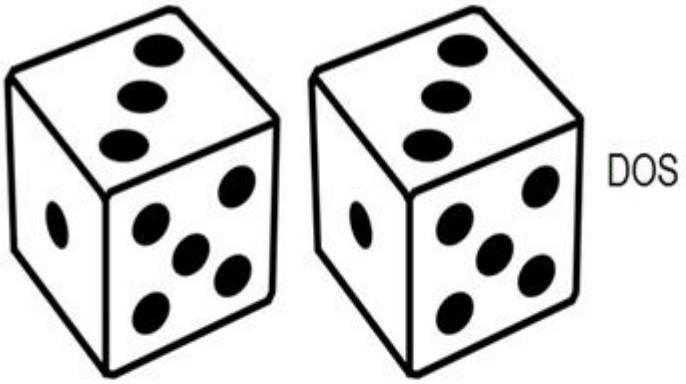

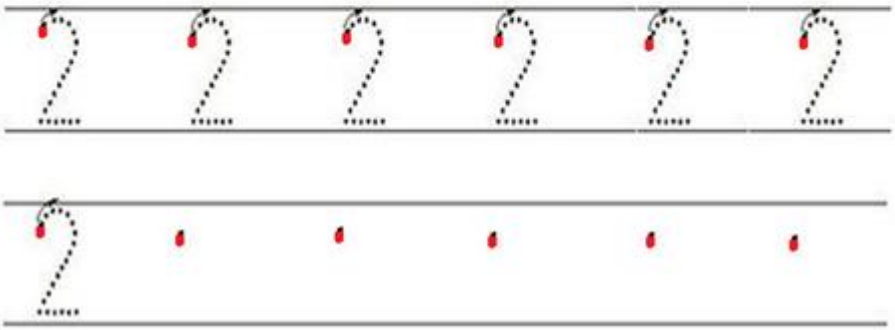

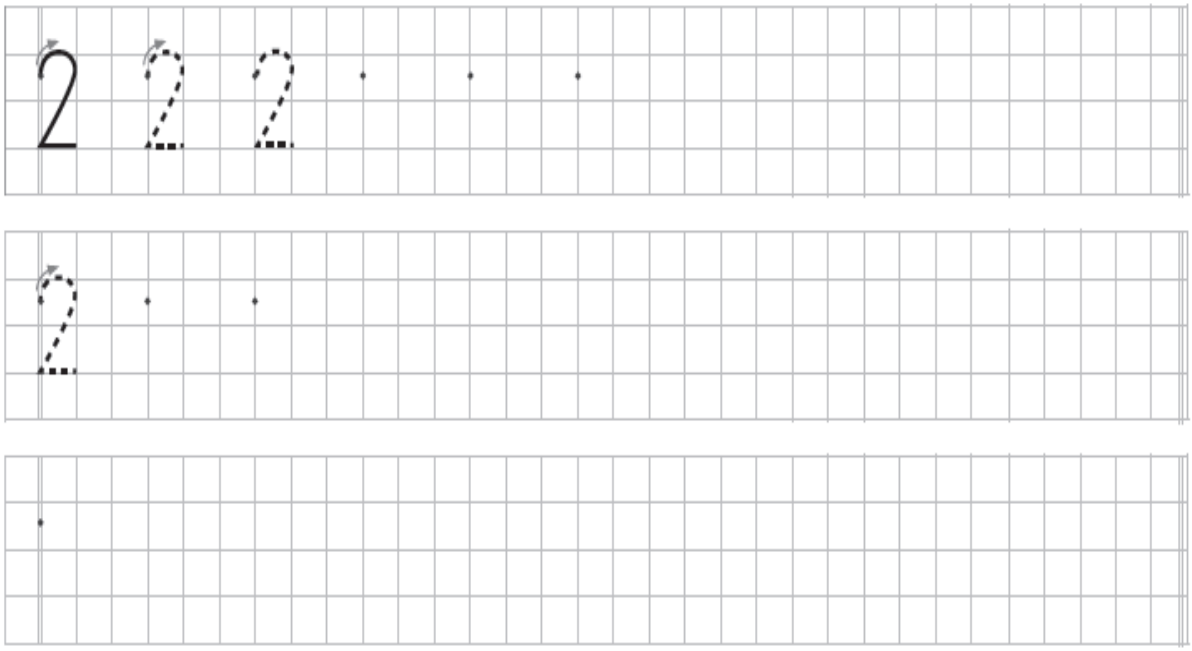

Fecha:_____

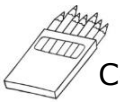

Colorea de rojo todos los 1 y de azul todos los números 2

1 3 5 2 1 4 3 2

5 1 2 3 5 1 2 3

4 2 5 1 2 2 3 1

2 1 2 3 4 1 4 5

Fecha:_____

Número 3

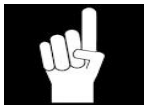

Verbaliza los movimientos: punto de partida, bajo curva a la derecha (bis)

Repasa con tu dedo índice

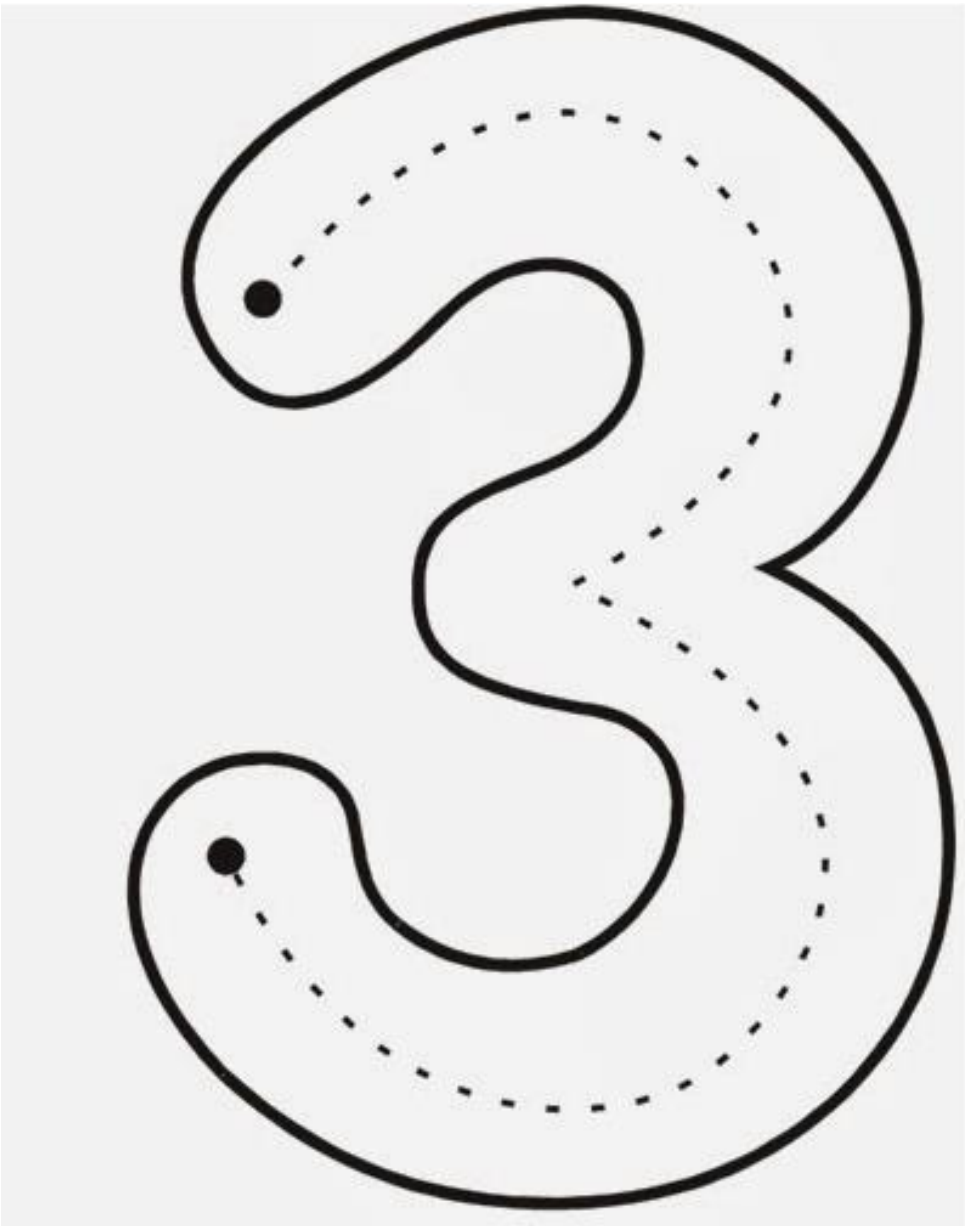

Rellenar con dactilopintura.

Fecha:_____

Te invito a graficar el número 3.

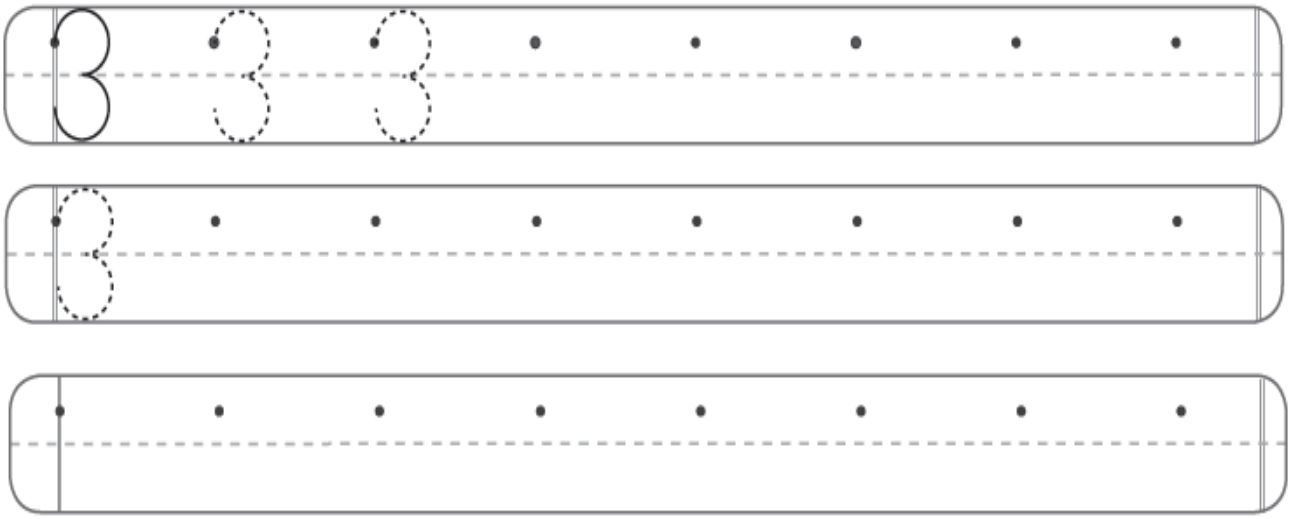

Grafica el número 3 en la hoja cuadriculada.

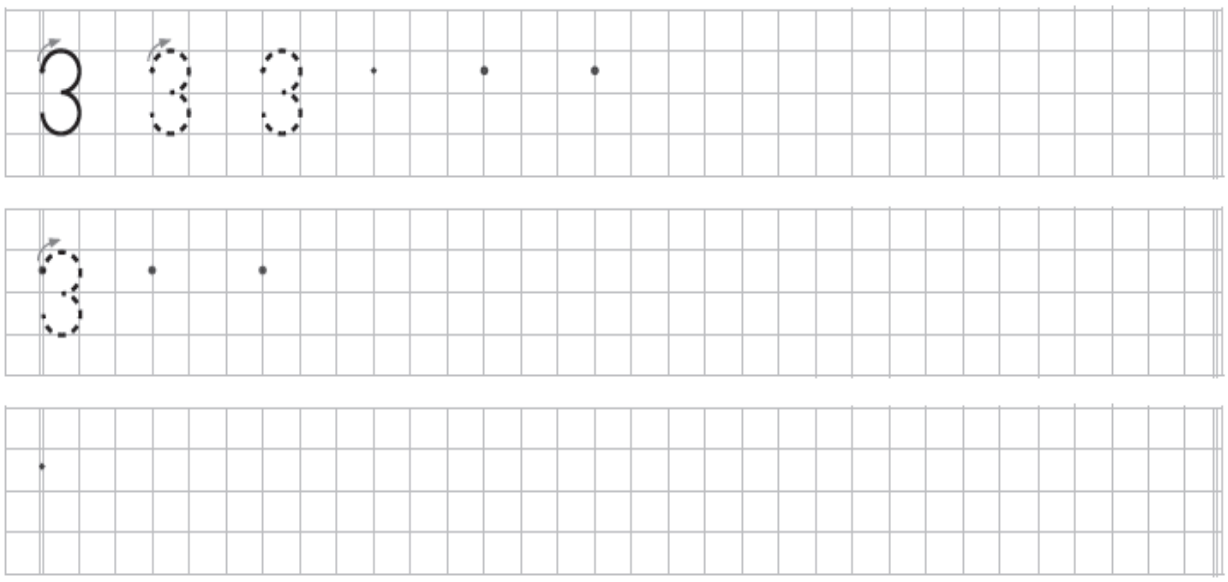

Fecha:_____

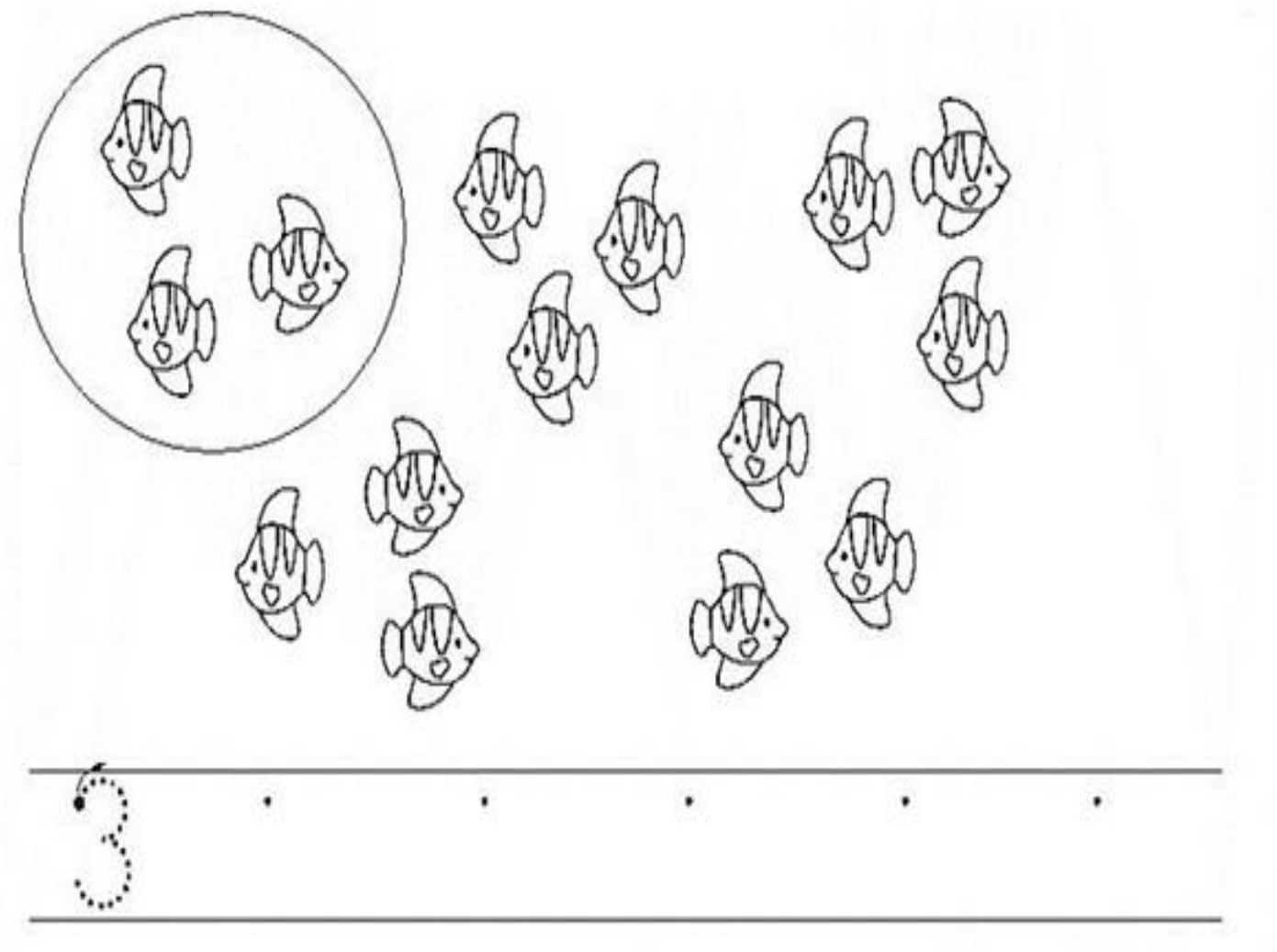

Forma conjuntos de 3 elementos y graficar desde le punto de inicio.

Fecha:_____

Patrones

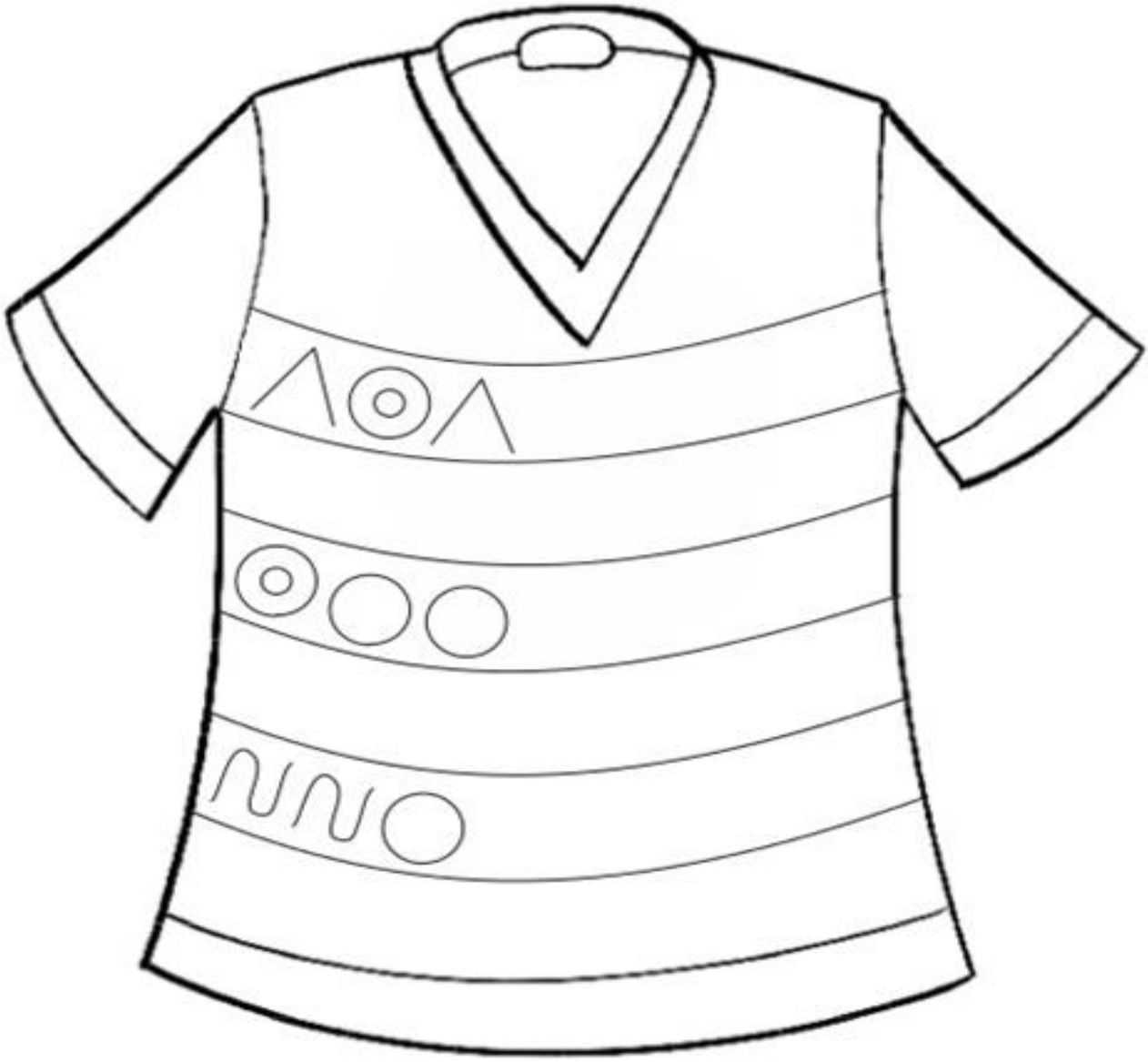

Completa el patrón A-B.

Fecha:_____

Número 4

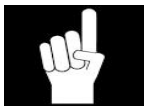

Verbalización: Punto de partida, bajo línea vertical, doblo horizontal levanto y bajo lento.

Repasa con tu dedo índice.

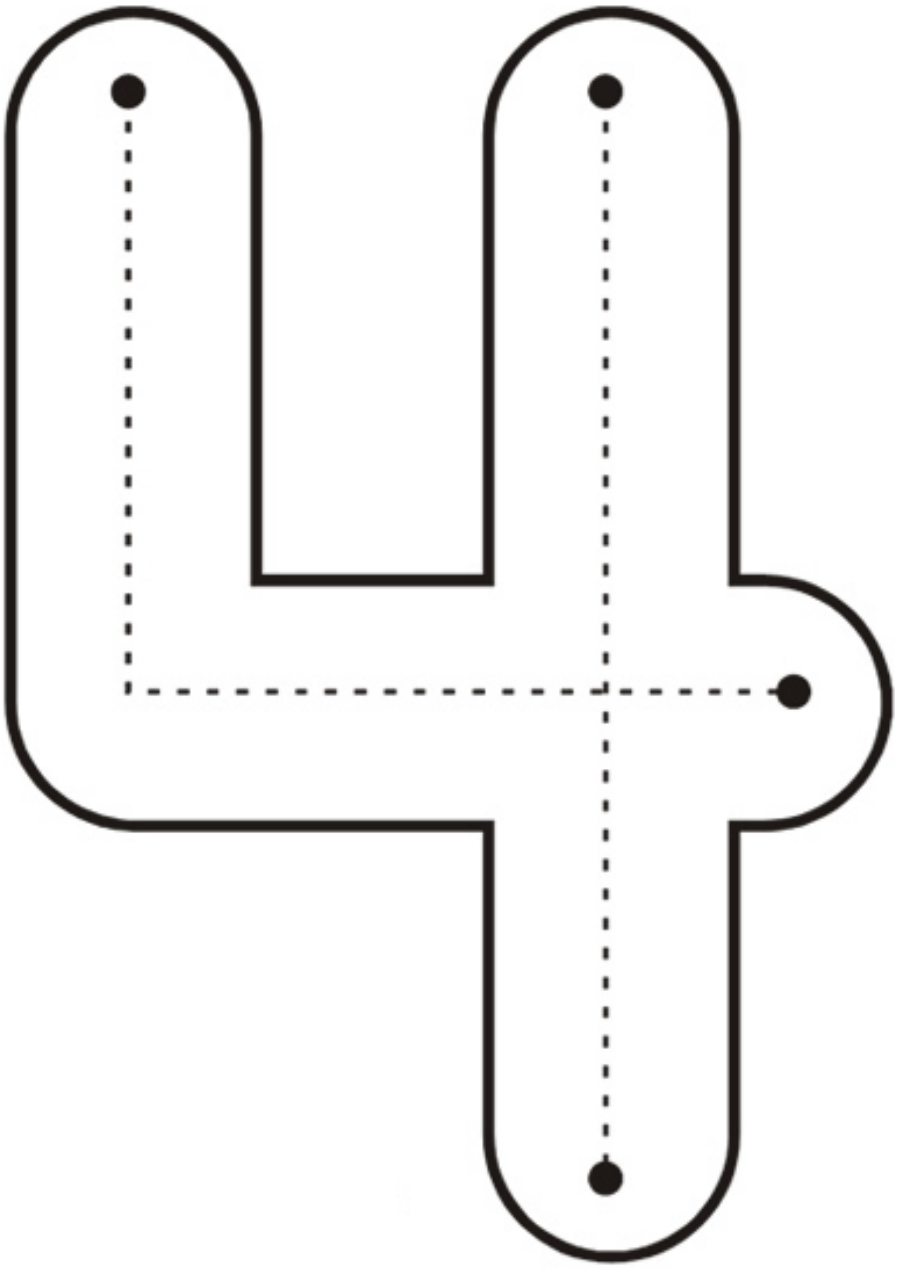

Rellenar con papel lustre picado.

Fecha:_____

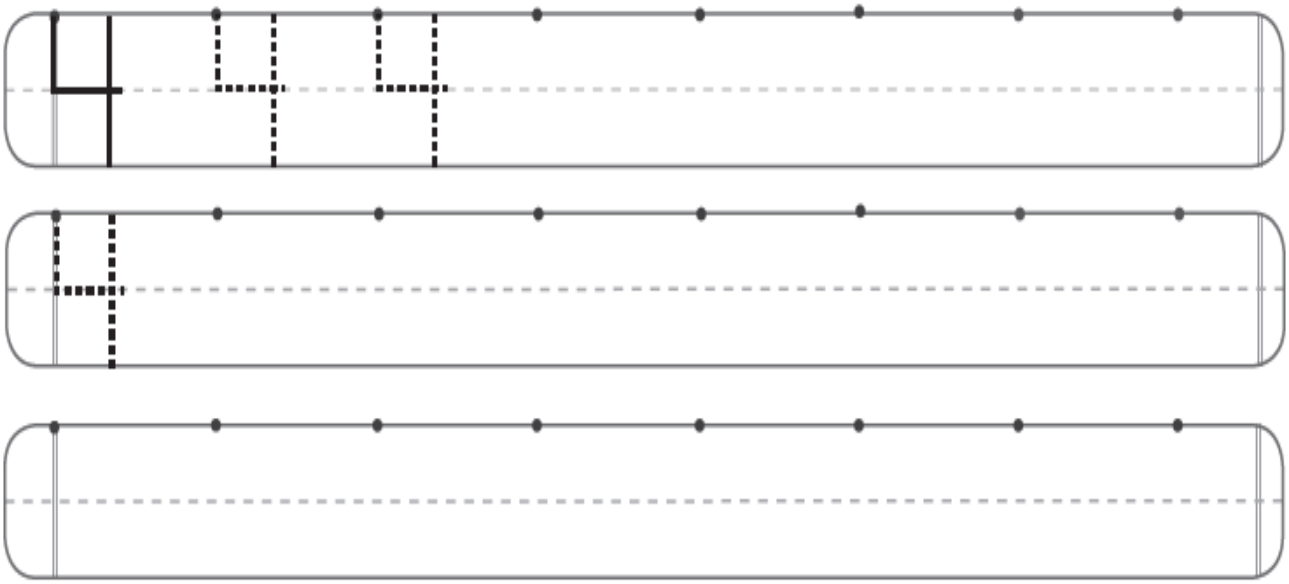

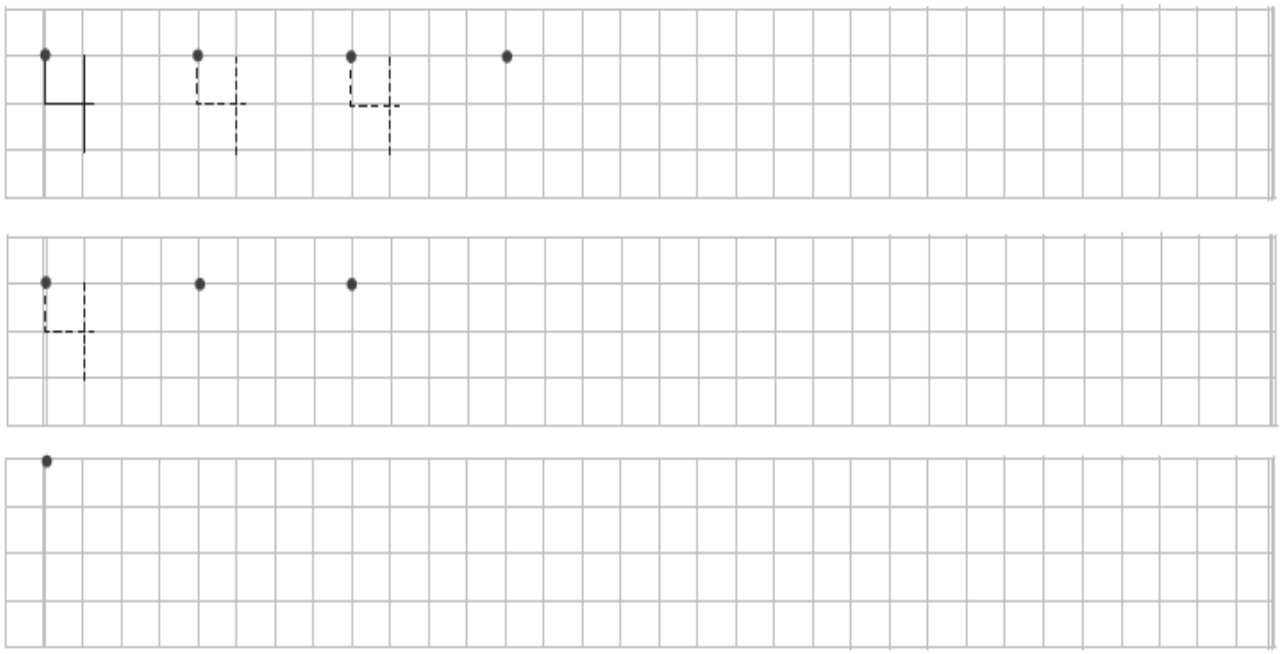

Te invito a graficar el número 4.

Fecha:_____

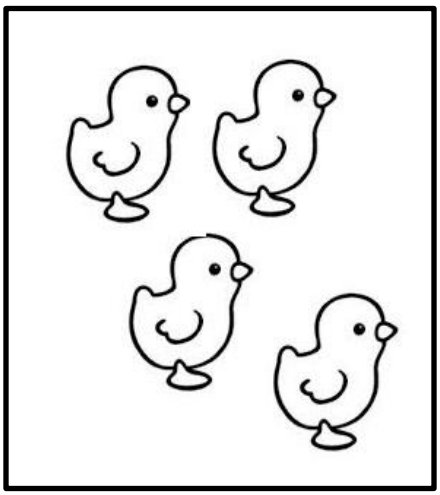

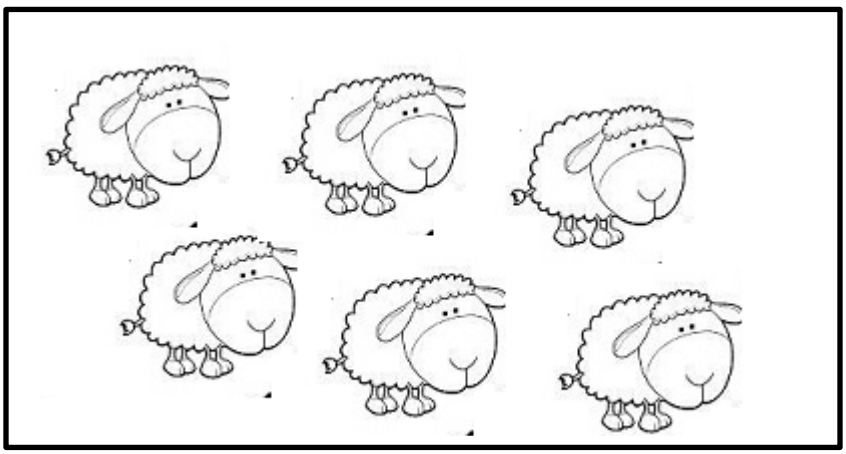

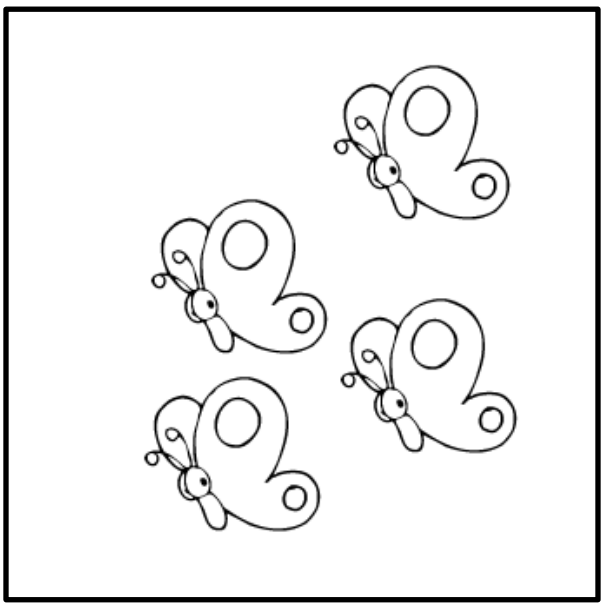

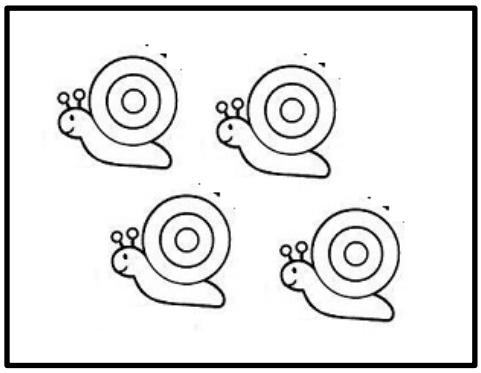

Colorea el grupo que tiene 4 elementos.

Fecha:_____

Número 5

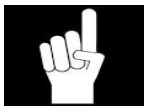

Verbalización: Punto de partida, avanzo recto a la izquierda, bajo vertical, línea curva a la derecha.

Repasa con tu dedo índice

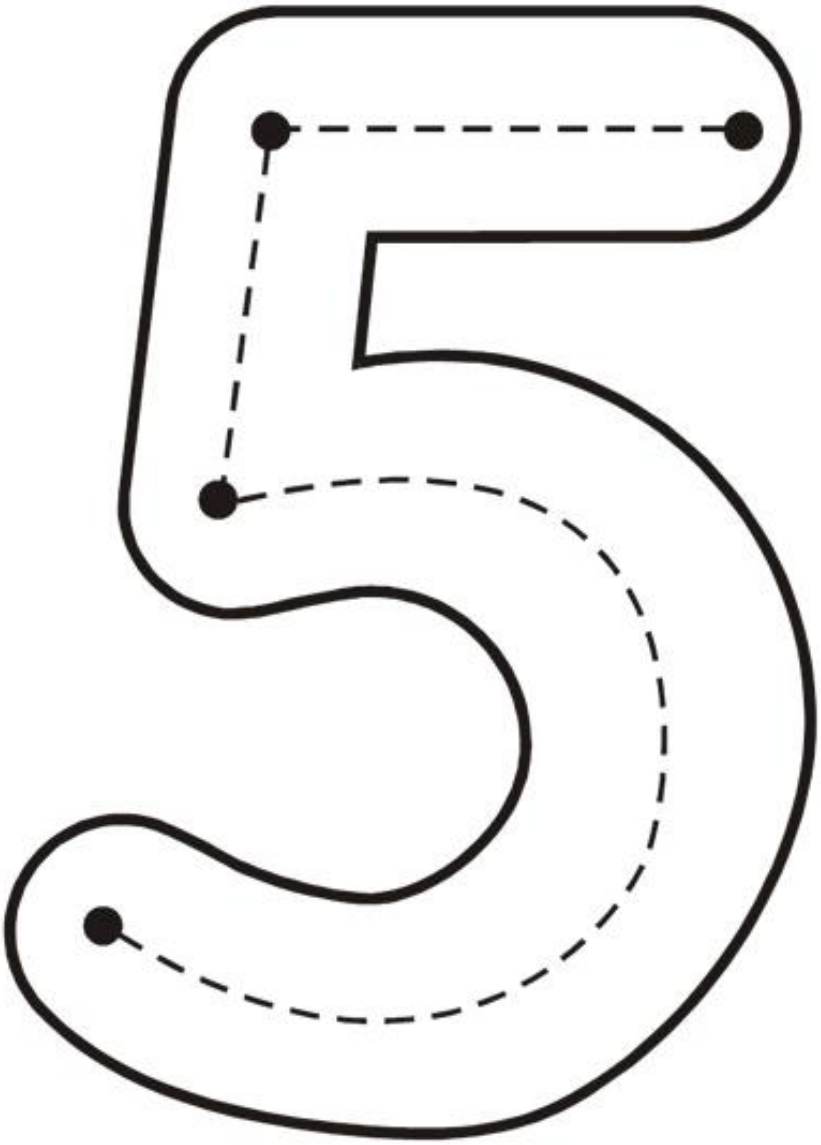

Rellena con lana picada y dibuja 5 elementos relacionados a la unidad.

Fecha:_____

Grafica verbalizando el número.

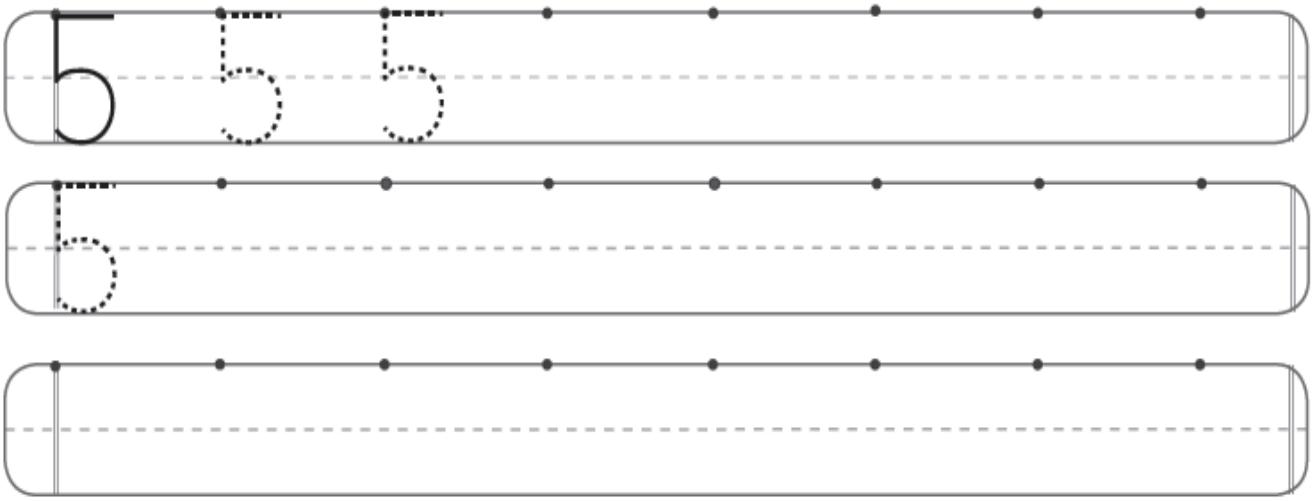

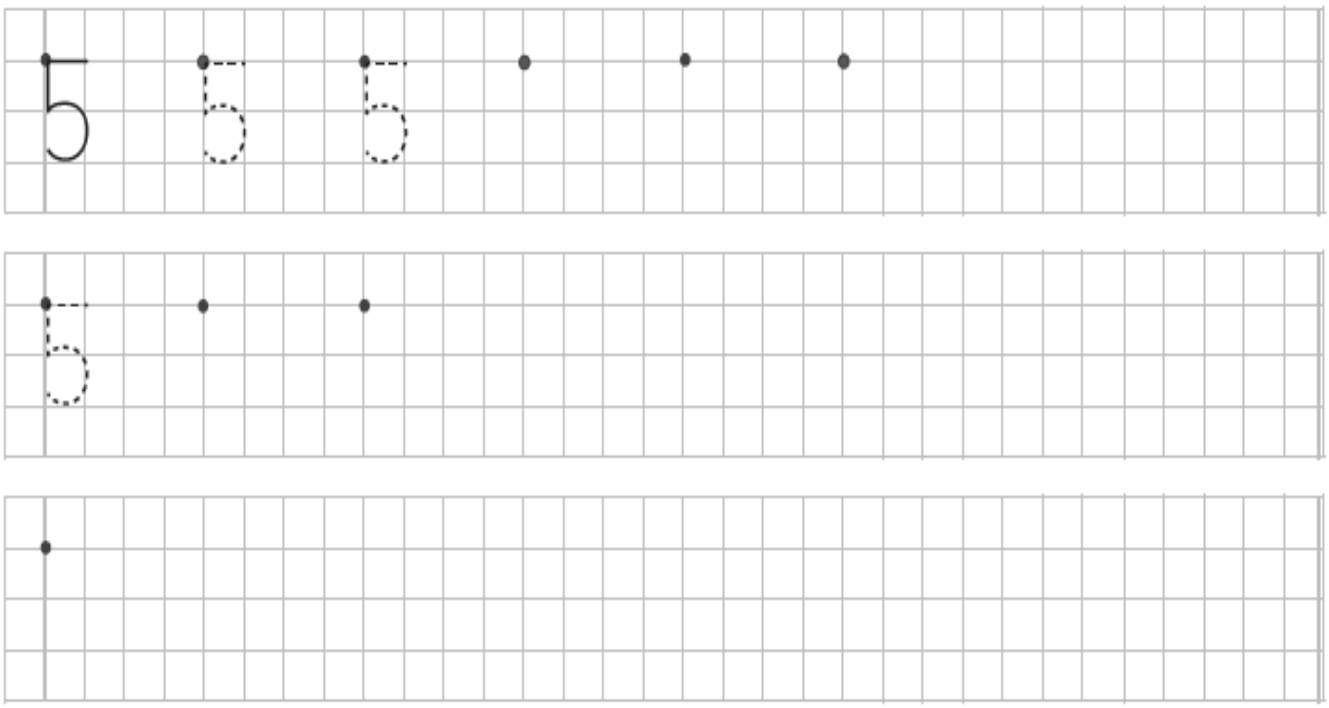

Fecha:_____

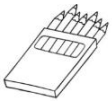

Te invito a colorear según el número.

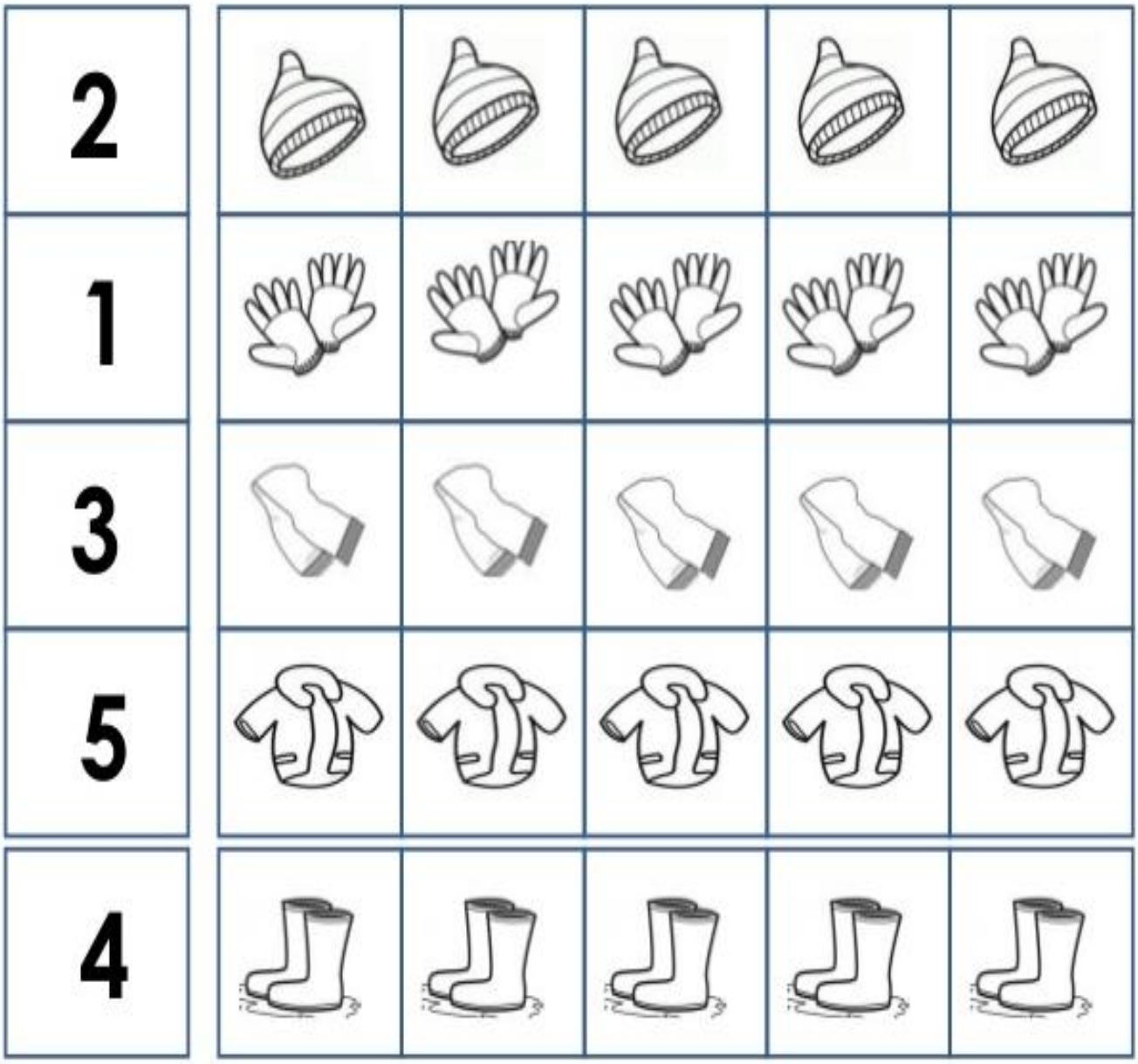

Fecha:_____

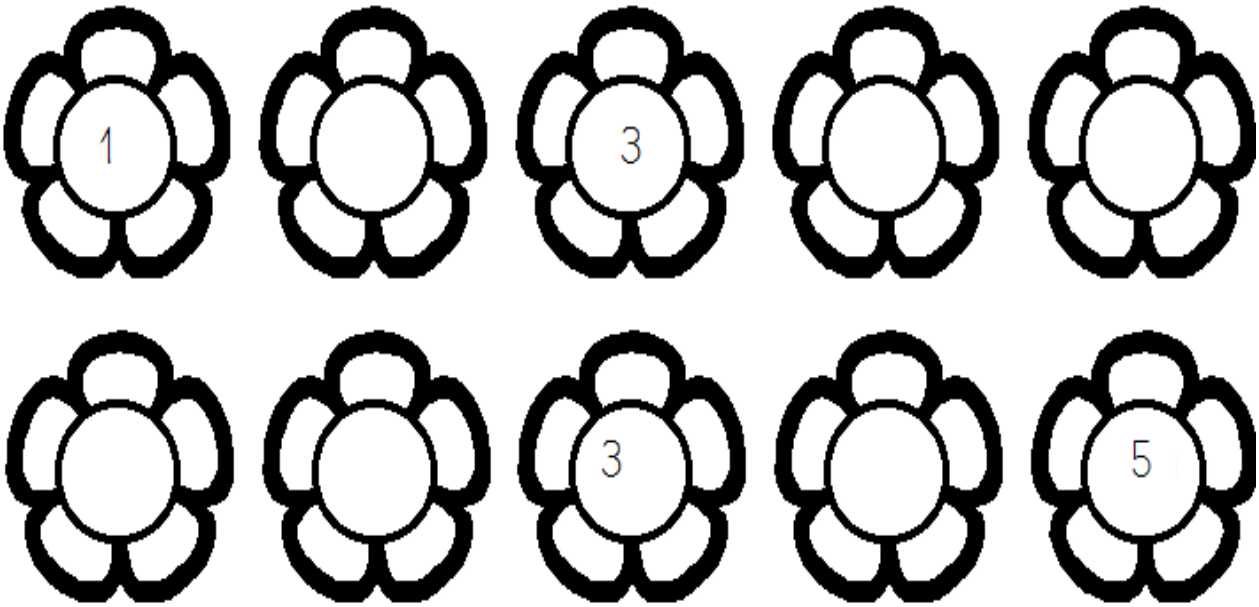

Completa la secuencia númerica.

Grafica los número del 1 al 5 y viceversa, siguiendo la secuencia.

1 - - - -

5 - - - -

Fecha:_____

Número 6

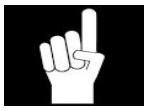

Verbalización: Punto de partida, bajo curvo diagonal, círculo a la derecha y cierro.

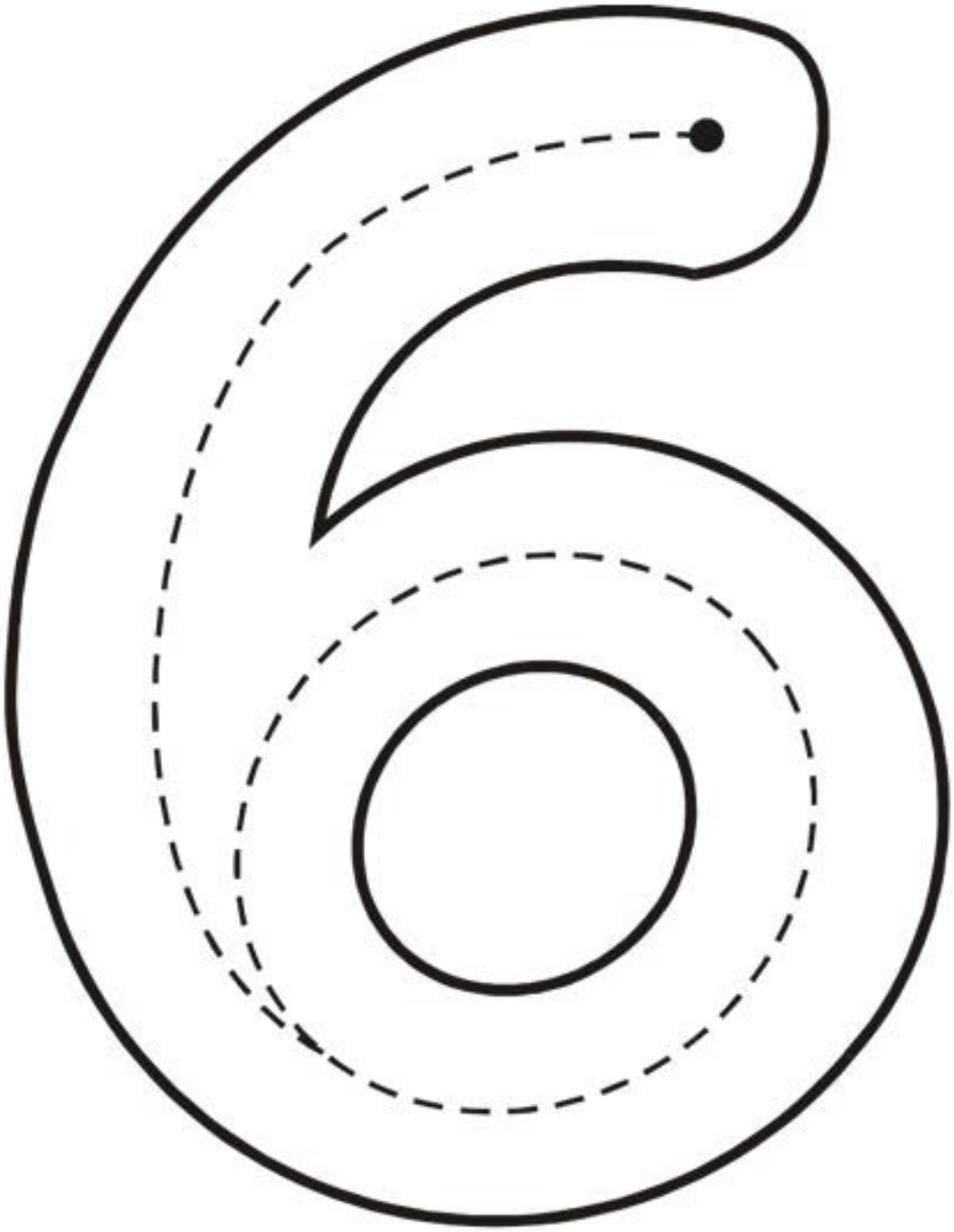

Repasa con tu dedo índice

Pinta el número 6 con dáctilo-pintura.

Fecha:_____

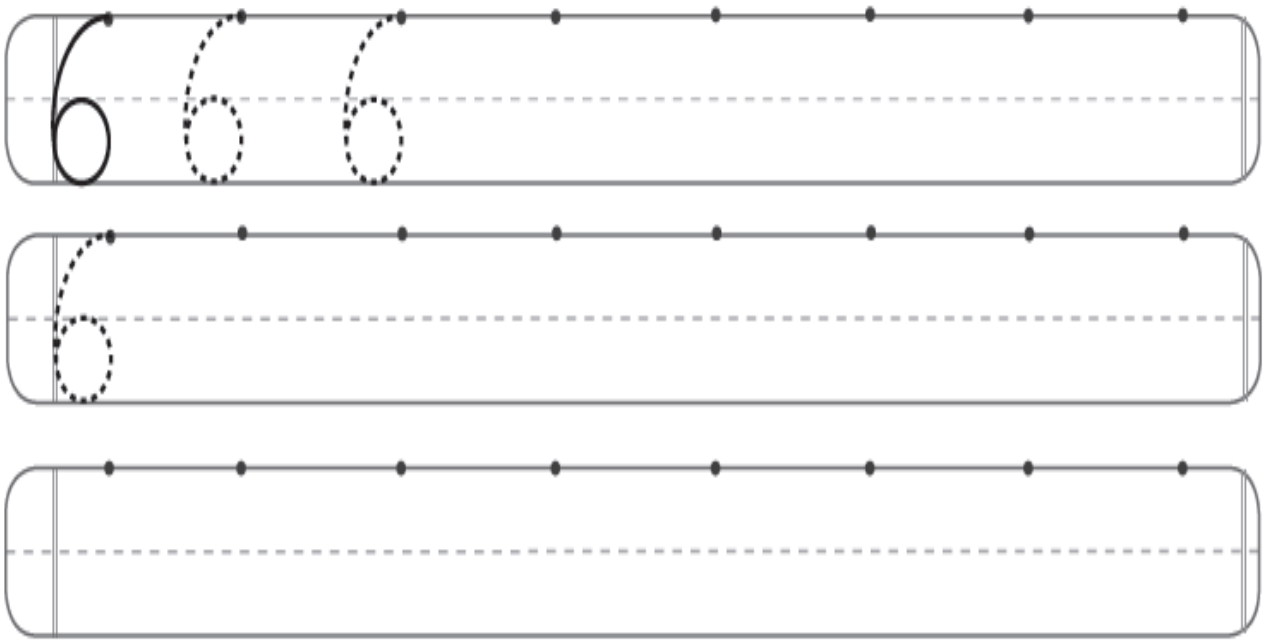

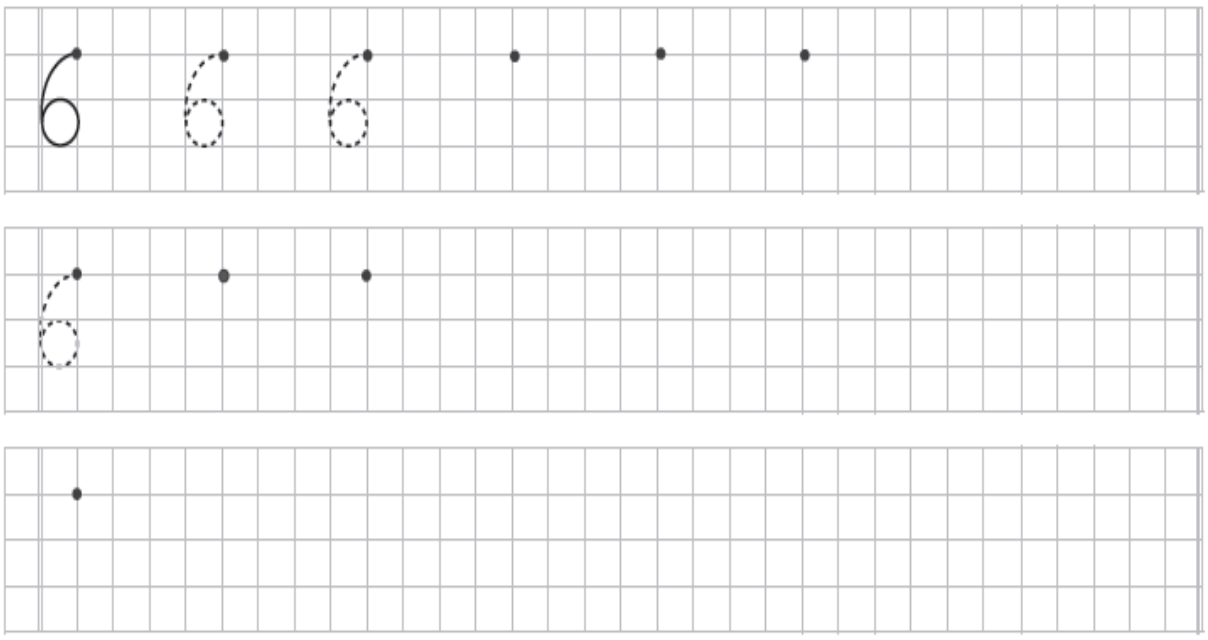

Grafica verbalizando el número.

Fecha:_____

Observa el cuadrado y marca con **X** sólo los números 6.

6	6	6	0	6	6	6
	8	6	2	6	9	6
	6	6	8	6	3	6
	6	5	3	6	2	6
	6	6	9	6	0	6
	3	6	6	6	8	6
						6

Te invito a graficar los números del 1 al 6

Fecha:_____

El círculo

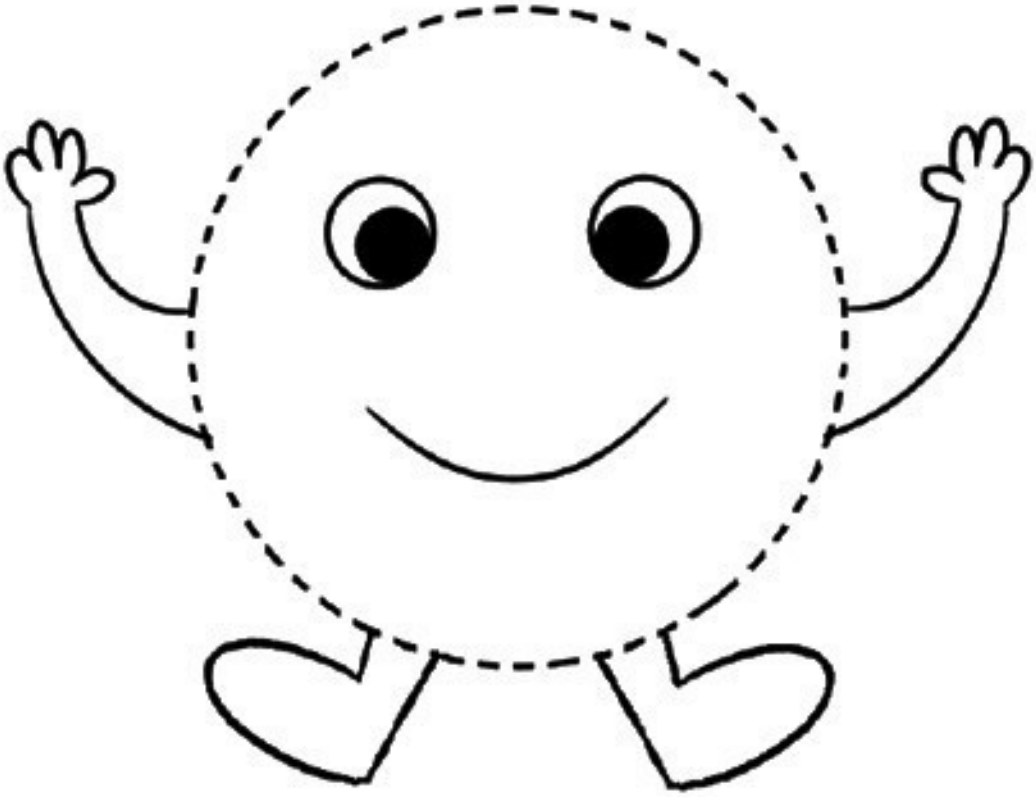

Soy el círculo.
Repasa mi exterior y colorea mi interior.

Fecha:_____

Patrones

Completa los patrones A-B

○	△				

+	☺				

☆	○				

△	△				

Fecha:_____

Secuencias

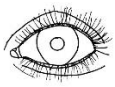
Observa la secuencia y grafica los números del 1 al 4 según corresponda.

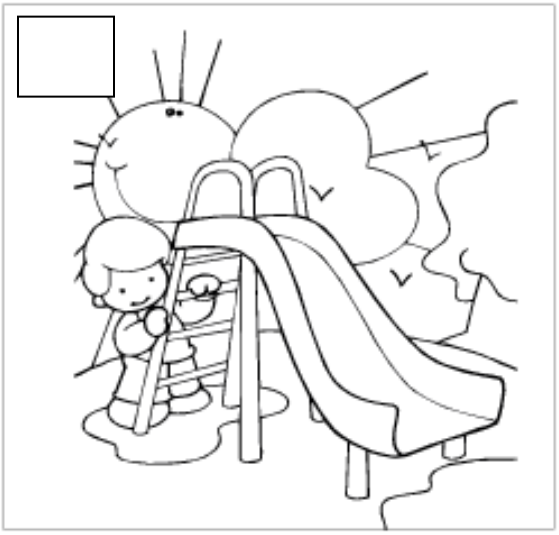

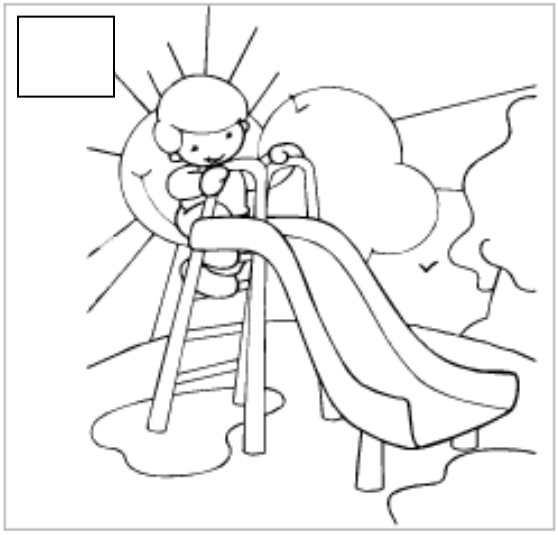

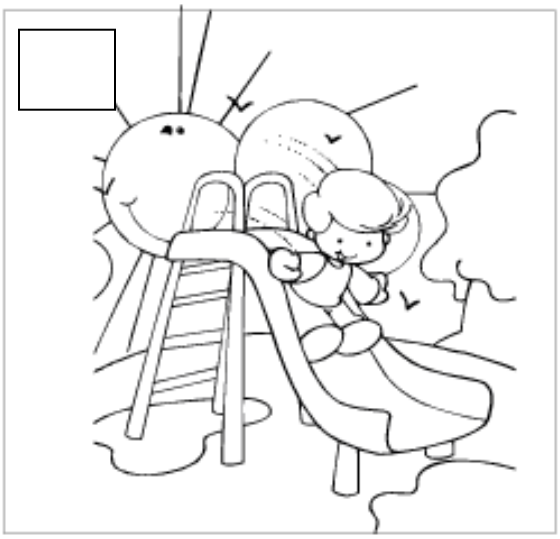

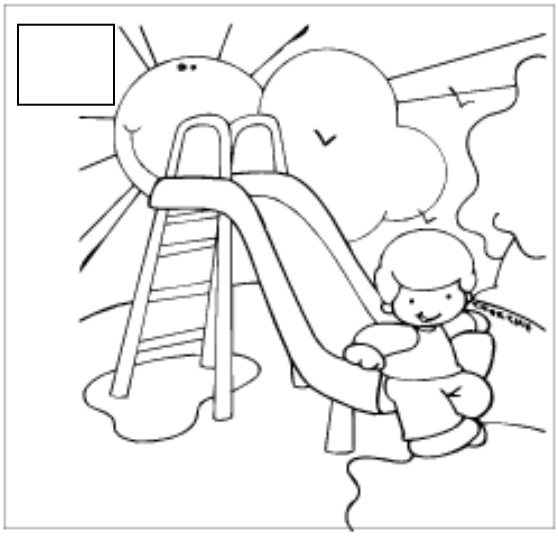

Fecha:_____

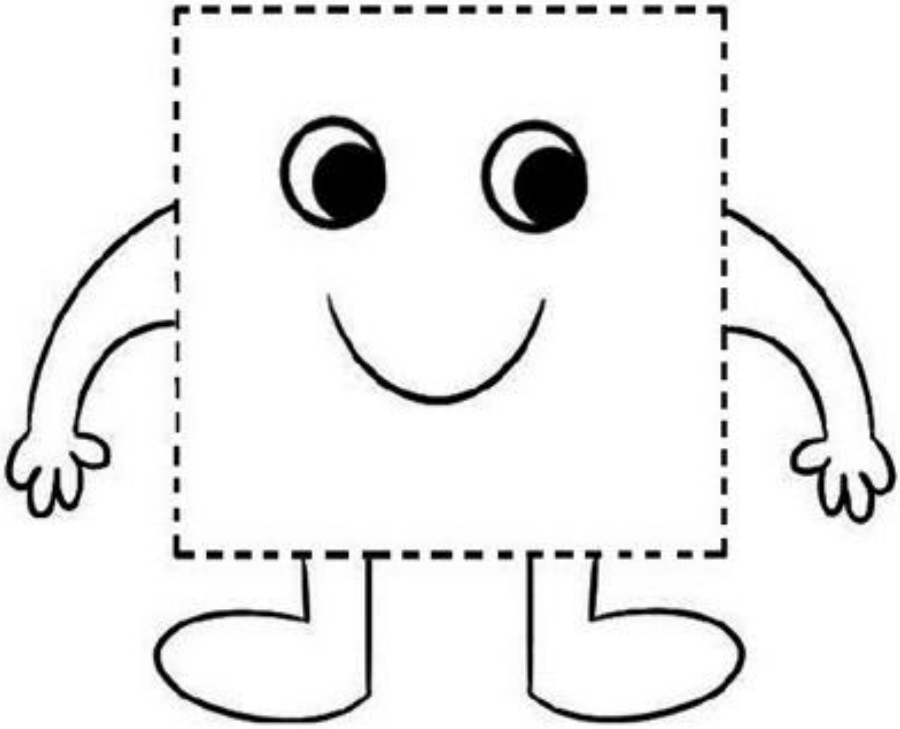

Soy el
cuadrado.
Repasa mis
cuatro
lados y
coloréame.

Fecha:_____

Antecesor y sucesor

ANTECESOR | SUCESOR

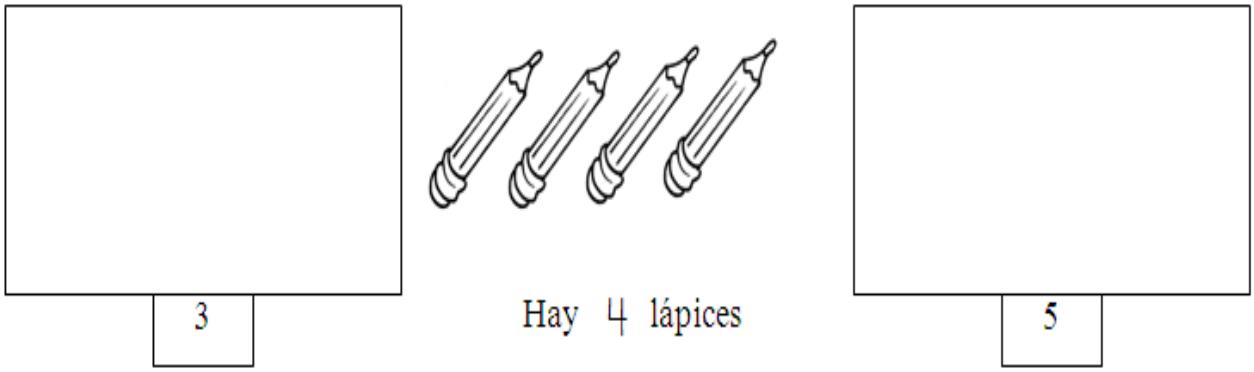

ANTECESOR | SUCESOR

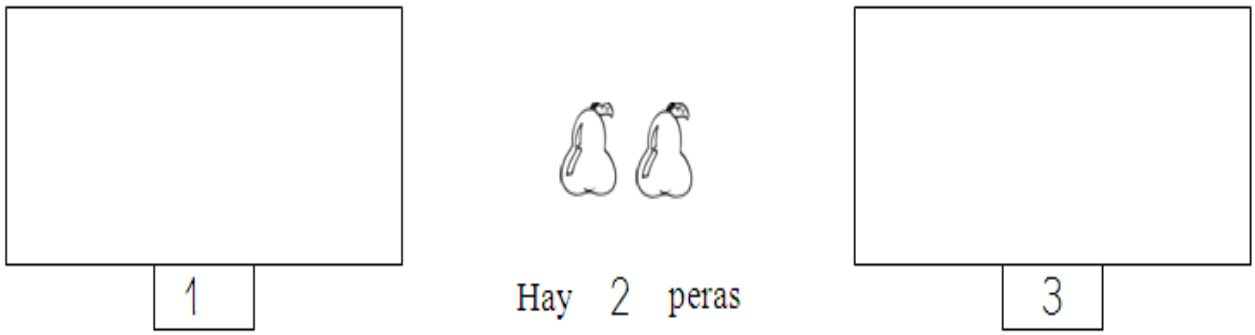

Ejercita:

Antecesor		Sucesor
	4	
	2	
	5	

Fecha:_____

Secuencia numérica

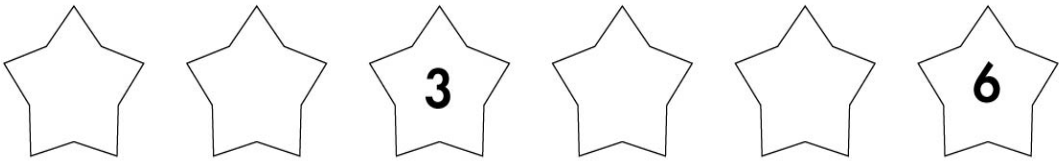

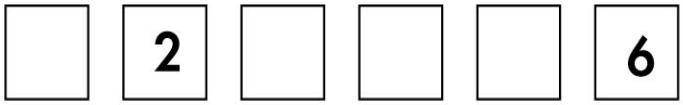

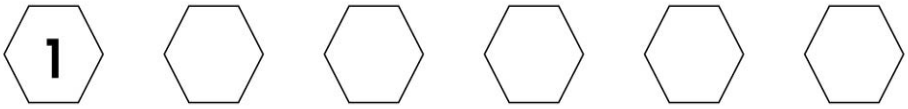

Grafica los números para formar la secuencia

Ahora te invito a ti a graficar los números del 1 al 6.

Ahora viceversa

Fecha:_____

Número 7

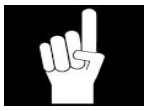

Verbalización: punto de partida, avanzo recto a la derecha, bajo recto vertical, levanto línea pequeña horizontal.

Repasa con tu dedo índice

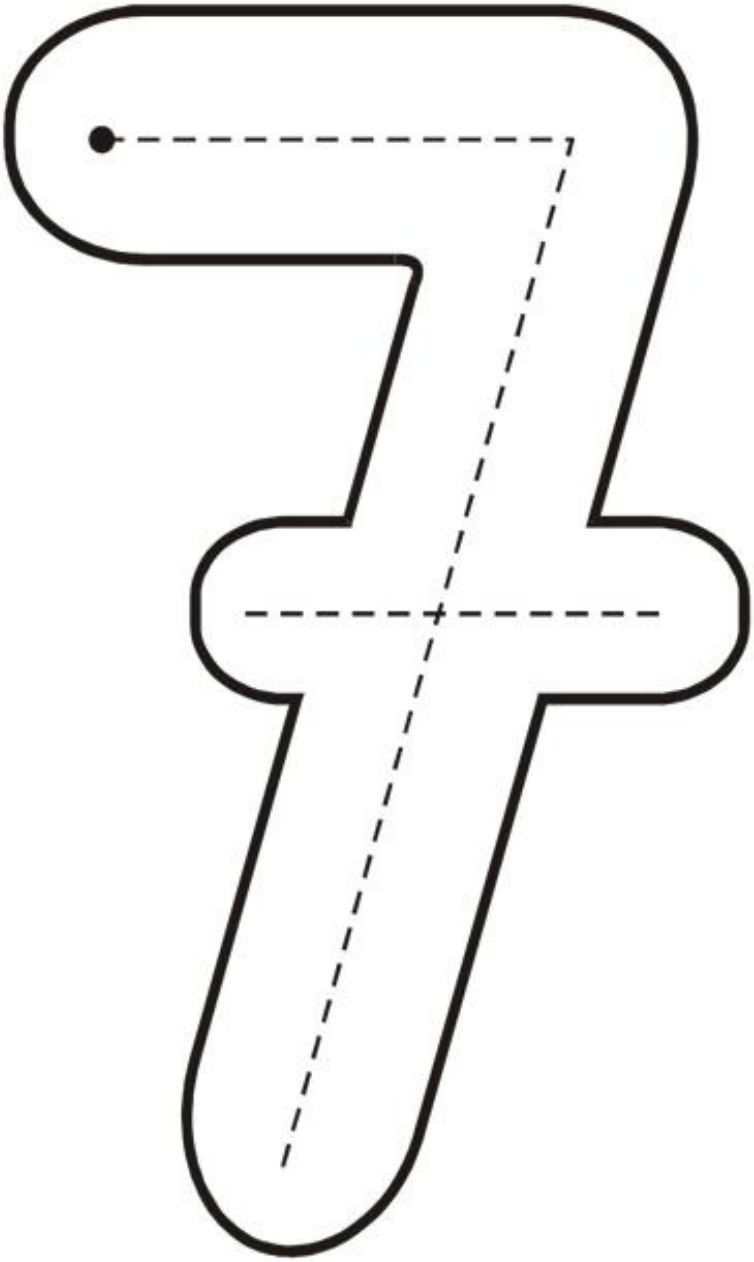

Achura con muchas **X** de colores y dibuja 7 pelotas.

Fecha:_____

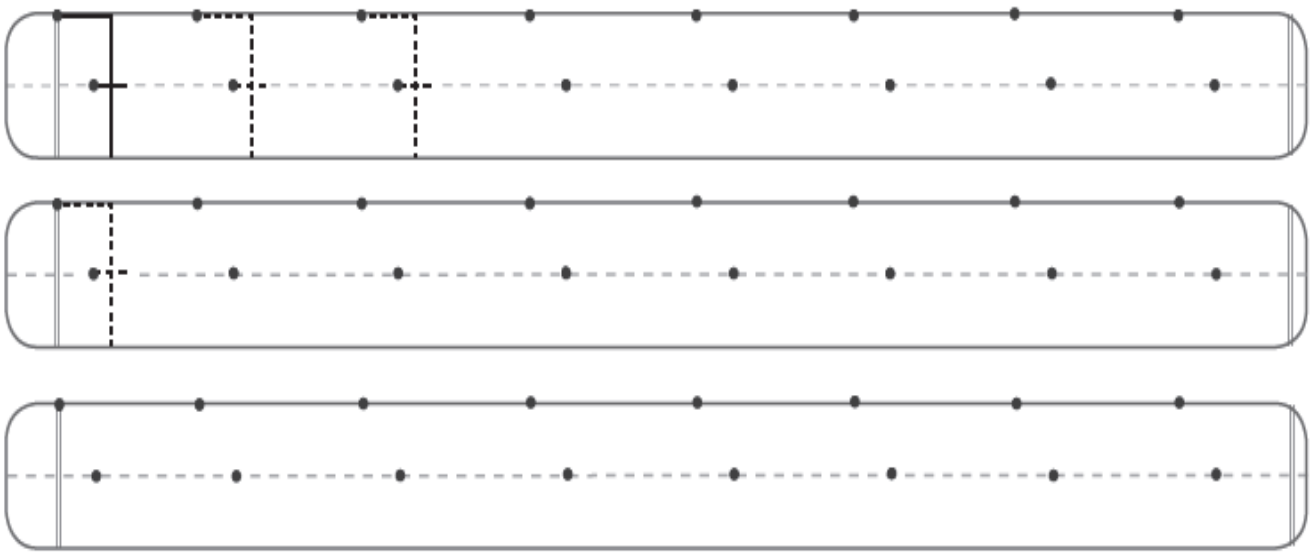

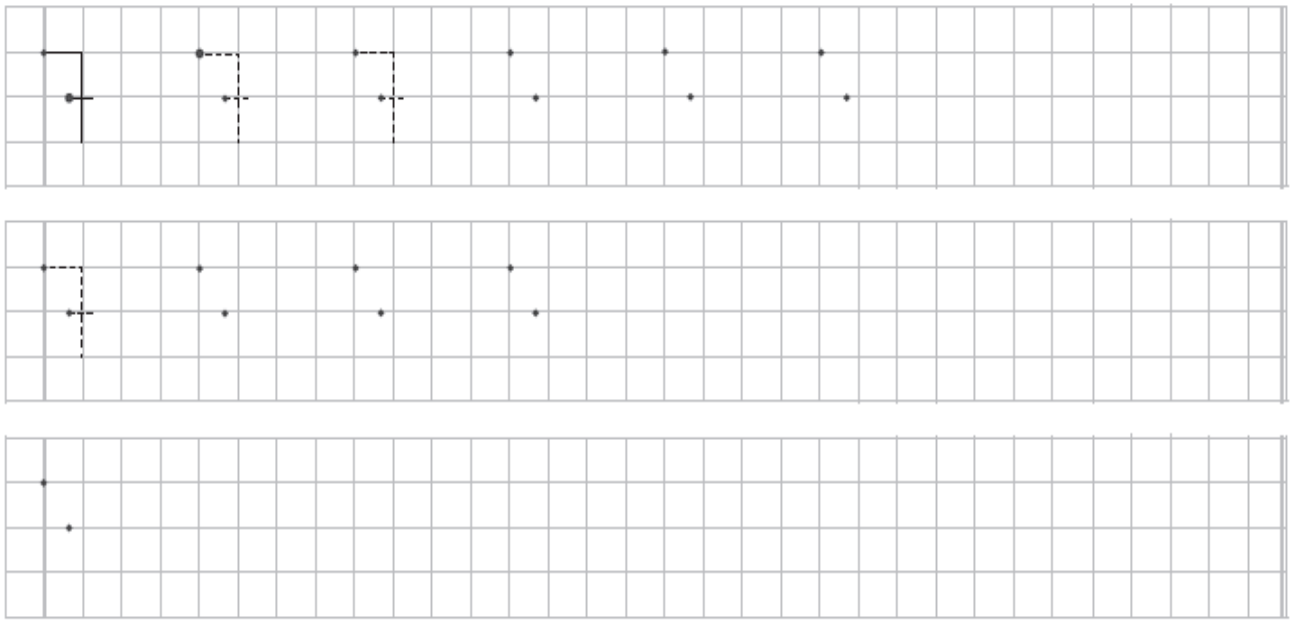

Te invitamos a graficar

Fecha:_____

Patrones

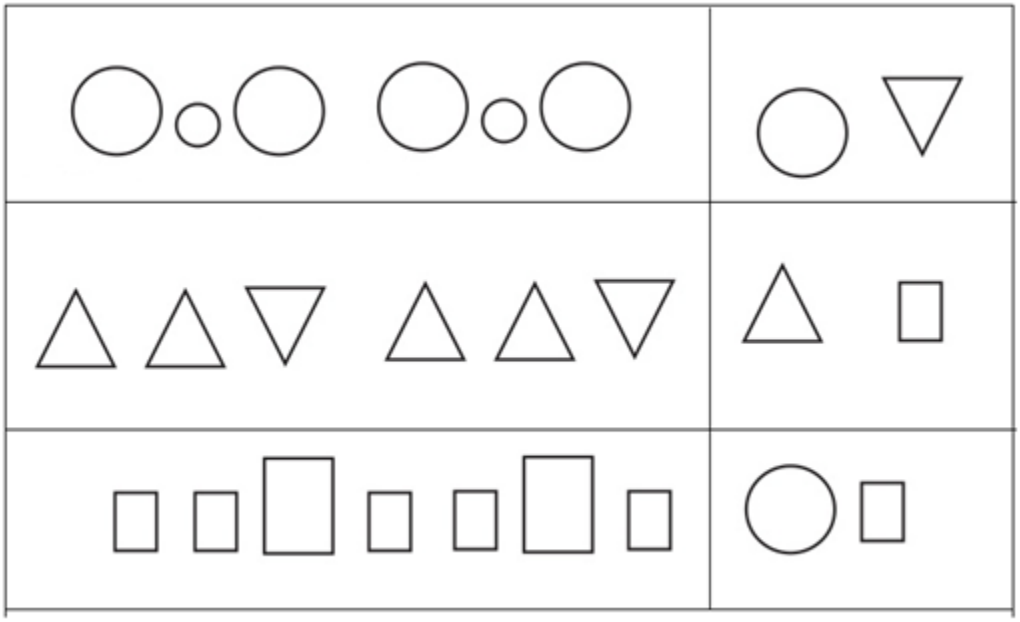

Marca con una **X** la figura que sigue en el patrón

Ahora te invitamos a crear 2 patrones utilizando papel lustre.

Fecha:_____

Número 8

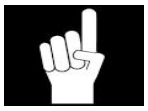

Verbalización: Punto de partida , curva a la izquierda, doblo curvo a la derecha, cierro en punto de inicio.

Repasa con tu dedo índice

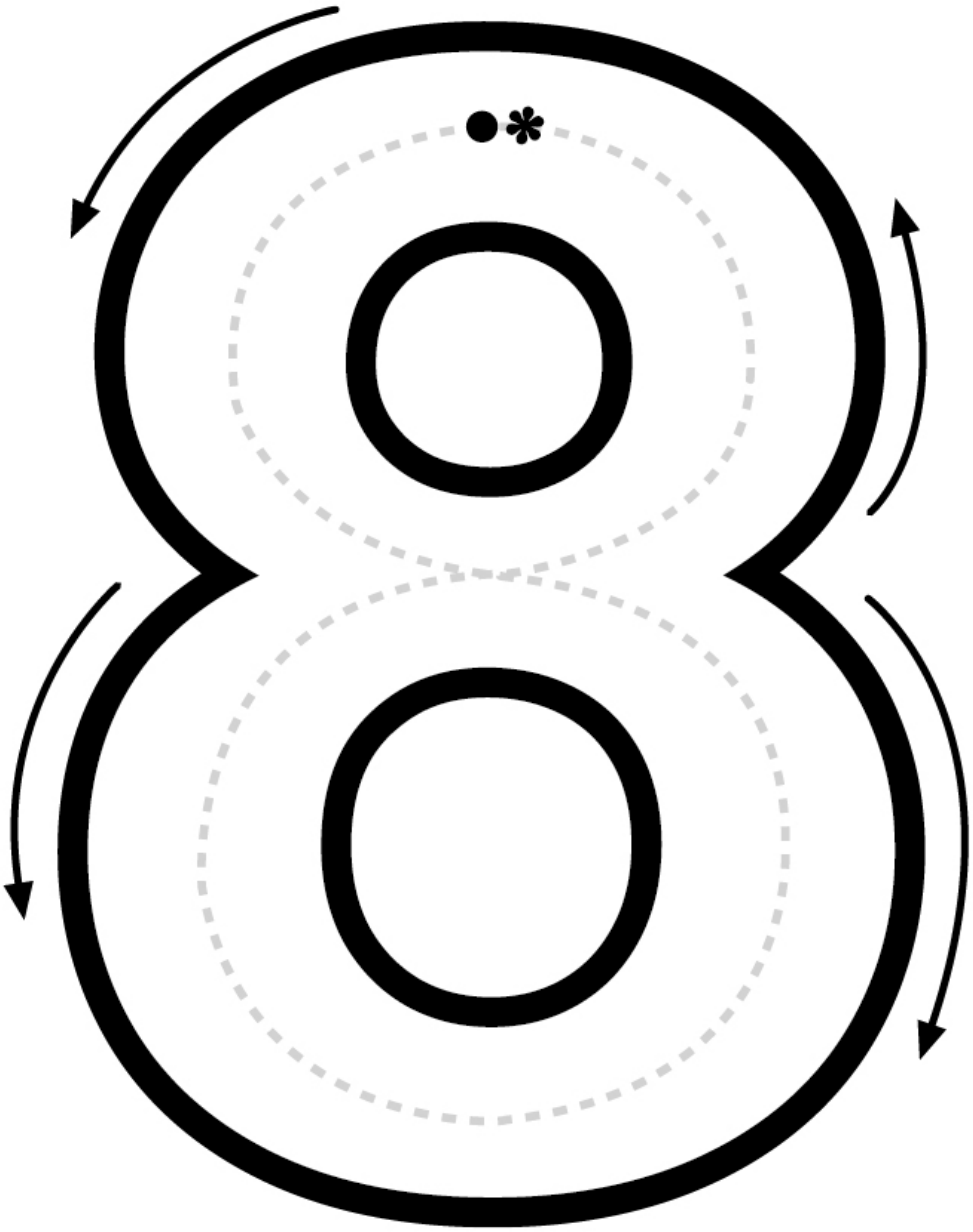

Achurar con círculos de colores.

Fecha:_____

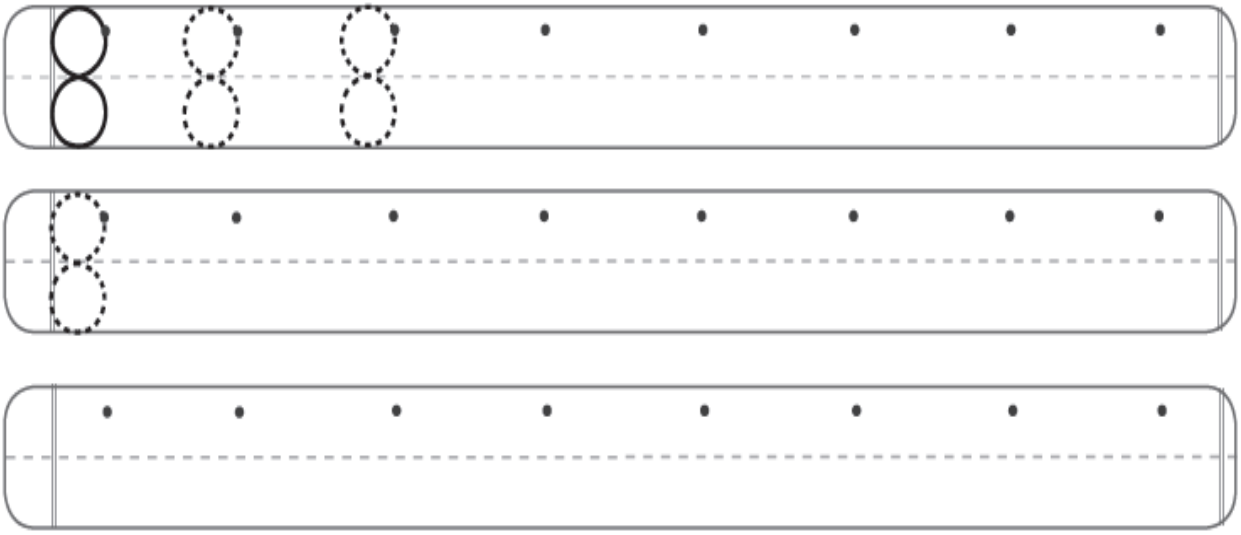

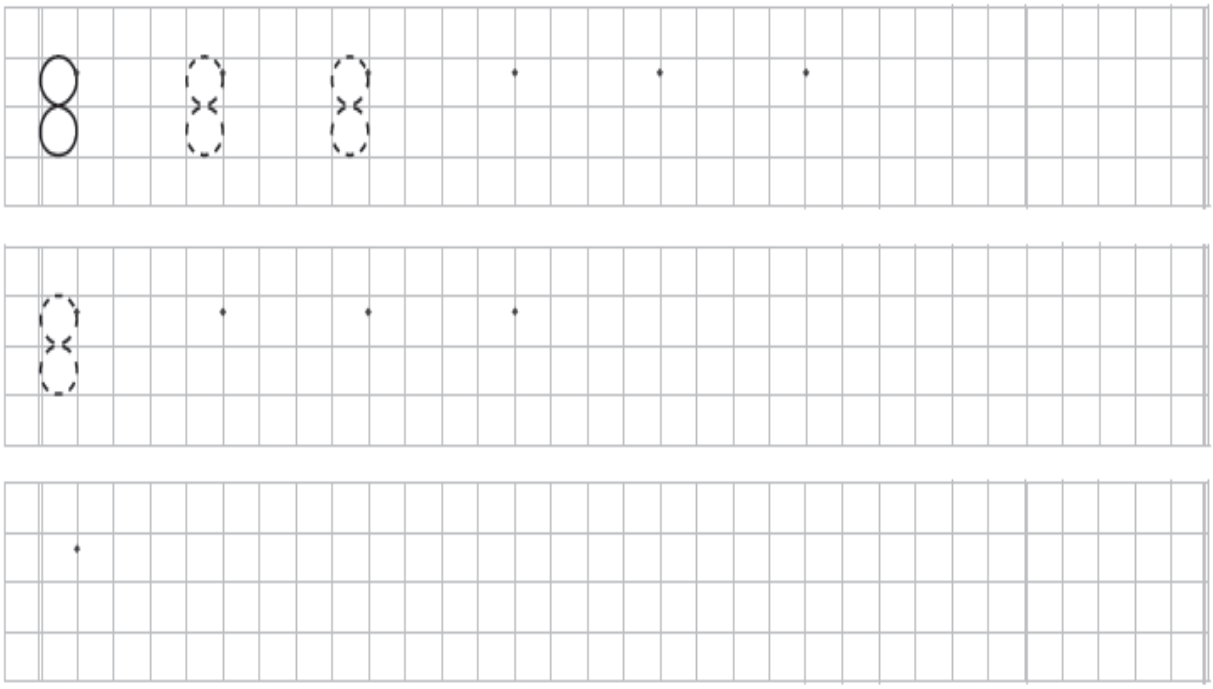

Te invitamos a graficar

Fecha:_____

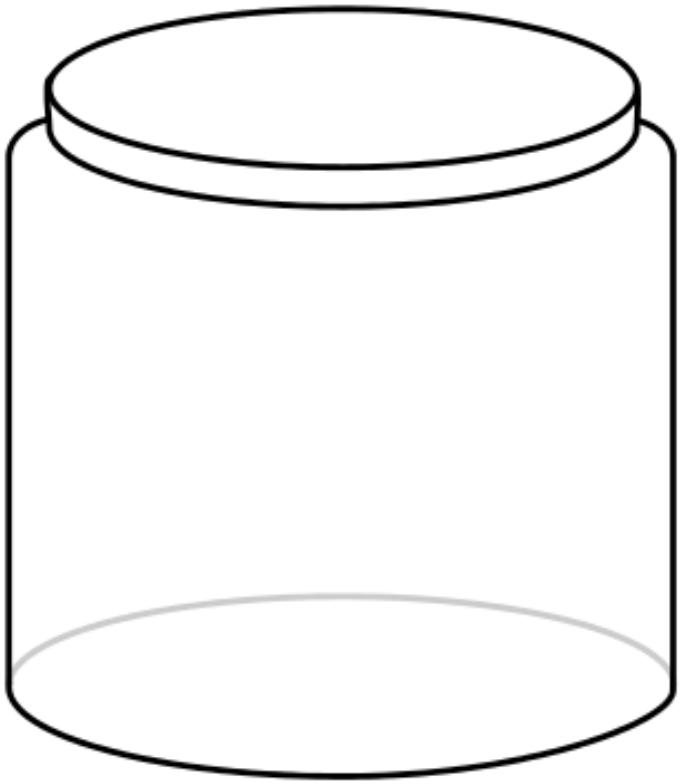

Dibuja 8 pelotas dentro del brasco,luego repasa con tu lápiz de color los números.

0 1 2 3 4

5 6 7 8 9

Fecha:_____

Signo más

¿Qué es sumar?
Sumar es añadir

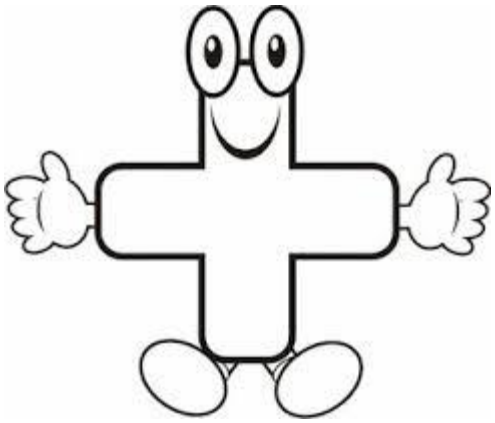

Te invito a colorear de rojo.

Ahora te invitamos a resover un problema con nuestro amigo Suma.

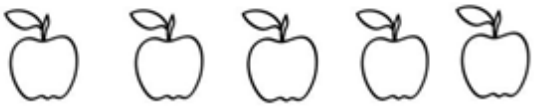

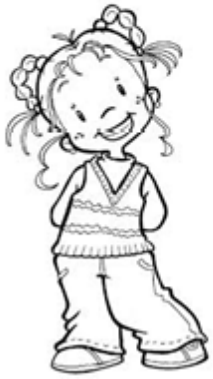

Javiera tenía cinco manzanas y compro cuatro más
¿cuántas manzanas tiene ahora?

5 + 4=

Fecha:_____

Seriación

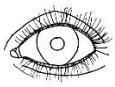
Observa con atención los lápices y númeralos desde el más corto al más largo. Colorea

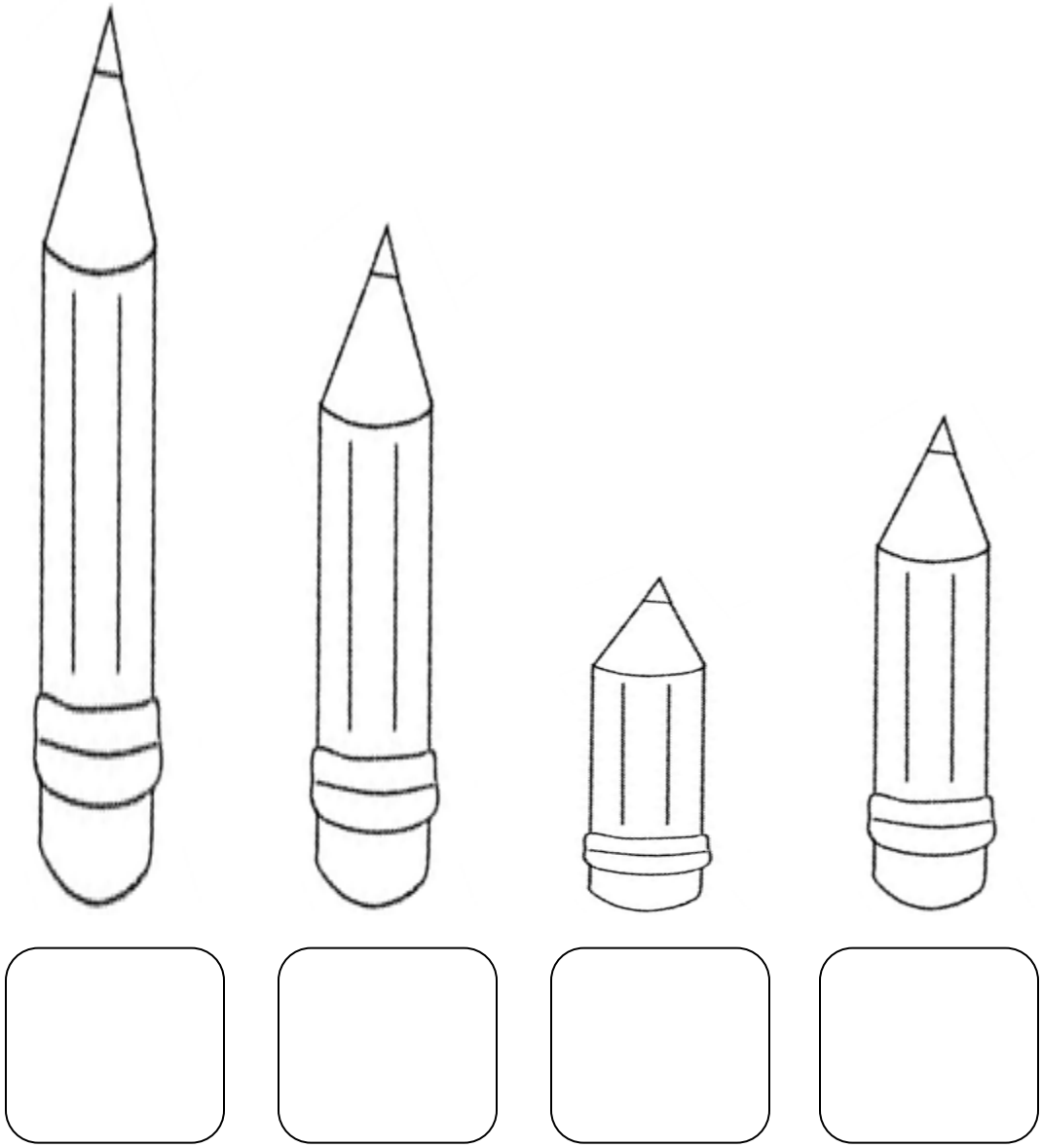

Fecha:_____

Número 9

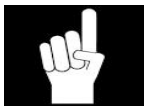

Verbalización: punto de partida, línea curva hasta el punto de inicio, bajo recto vertical.

Repasa con tu dedo índice

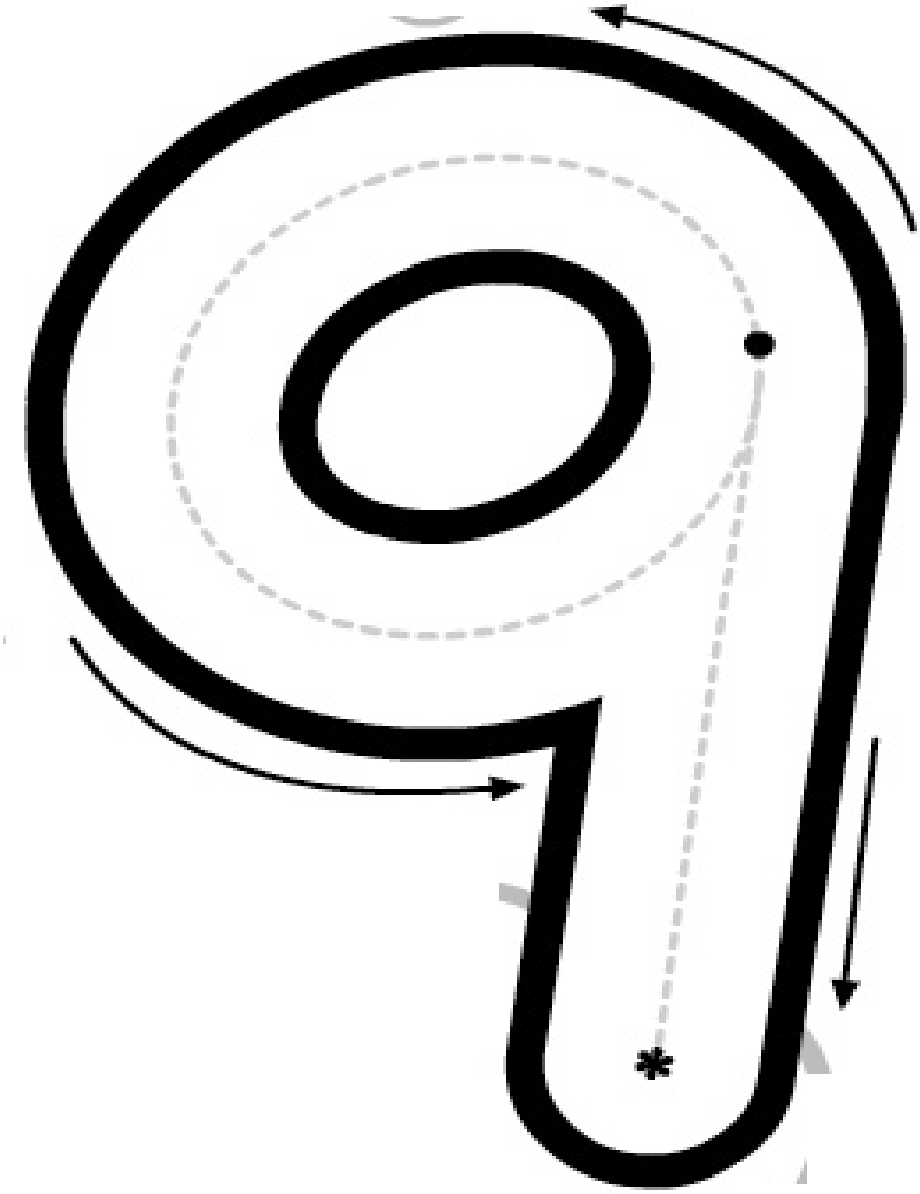

Pinta de muchos colores

Fecha:_____

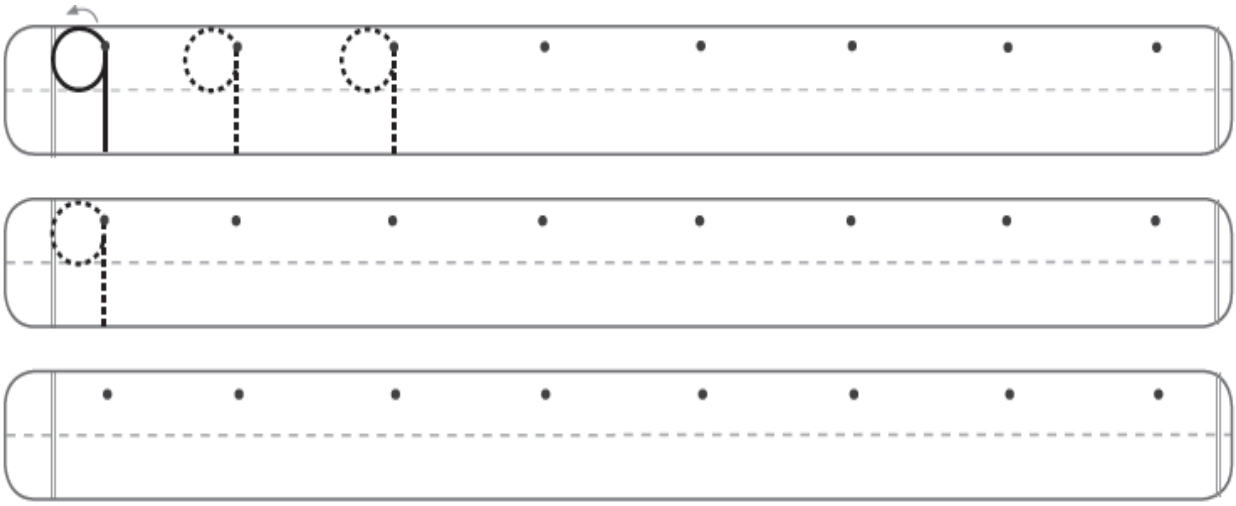

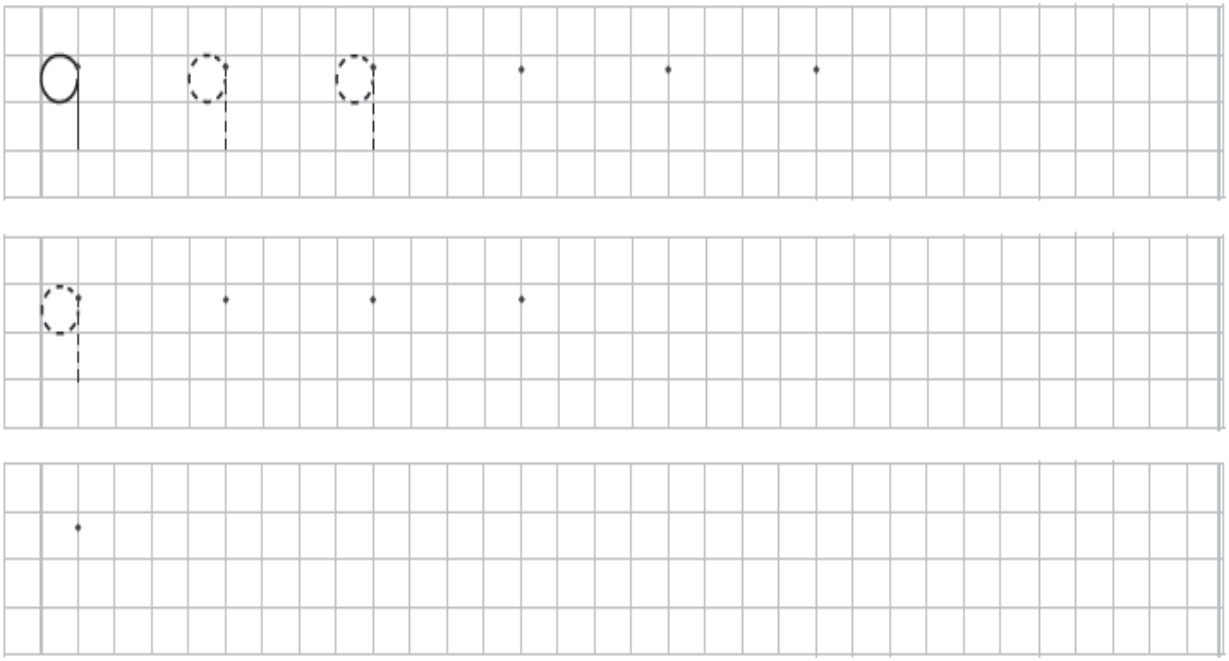

Te invitamos a graficar

Fecha:_____

Antecesor y sucesor

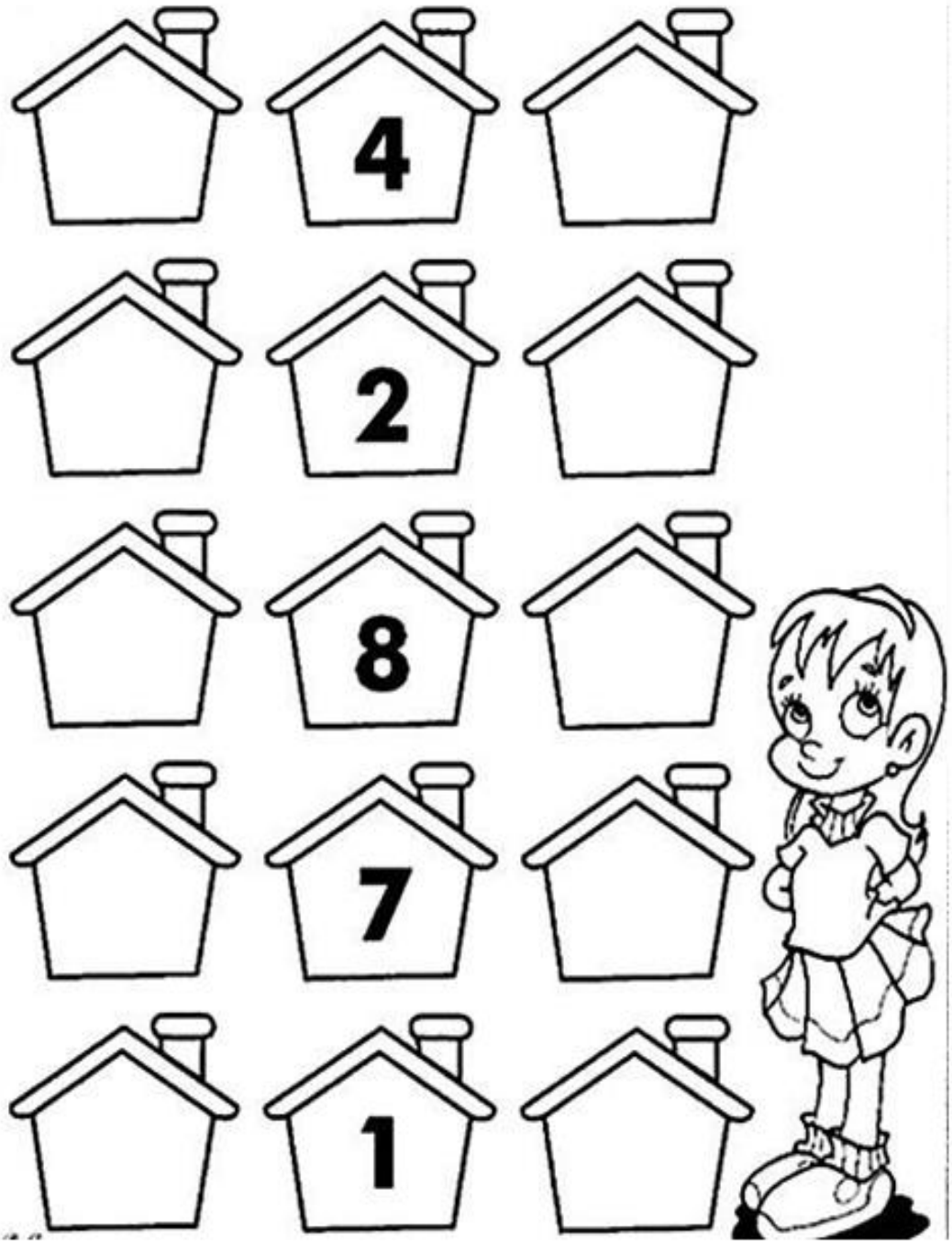

Te invito a completar el antecesor y sucesor.

Fecha:_____

Signo menos

¿Qué es restar?
Restar es quitar o eliminar

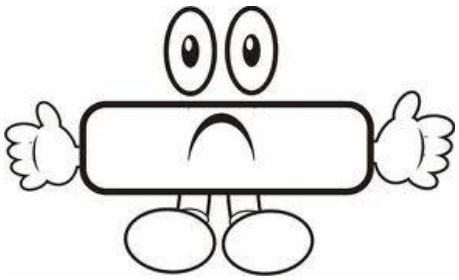

Te invito a colorear de azul.

Ahora te invitamos a resolver el problema con nuestro nueva amiga.

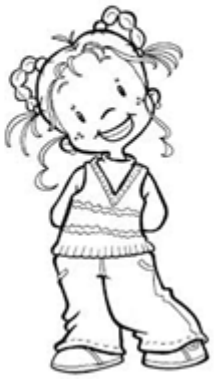

Javiera reunió ocho huevos en la canasta.
Pero al salir se le rompieron tres huevitos.
¿cuántos le quedaron ahora?

8 – 3 =

Fecha:_____

Número 10

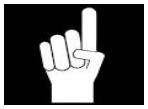

Verbalización: punto de partida, subo diagonal y bajo vertical; luego punto de partida línea curva, subo punto de partida.

Repasa con tu dedo índice

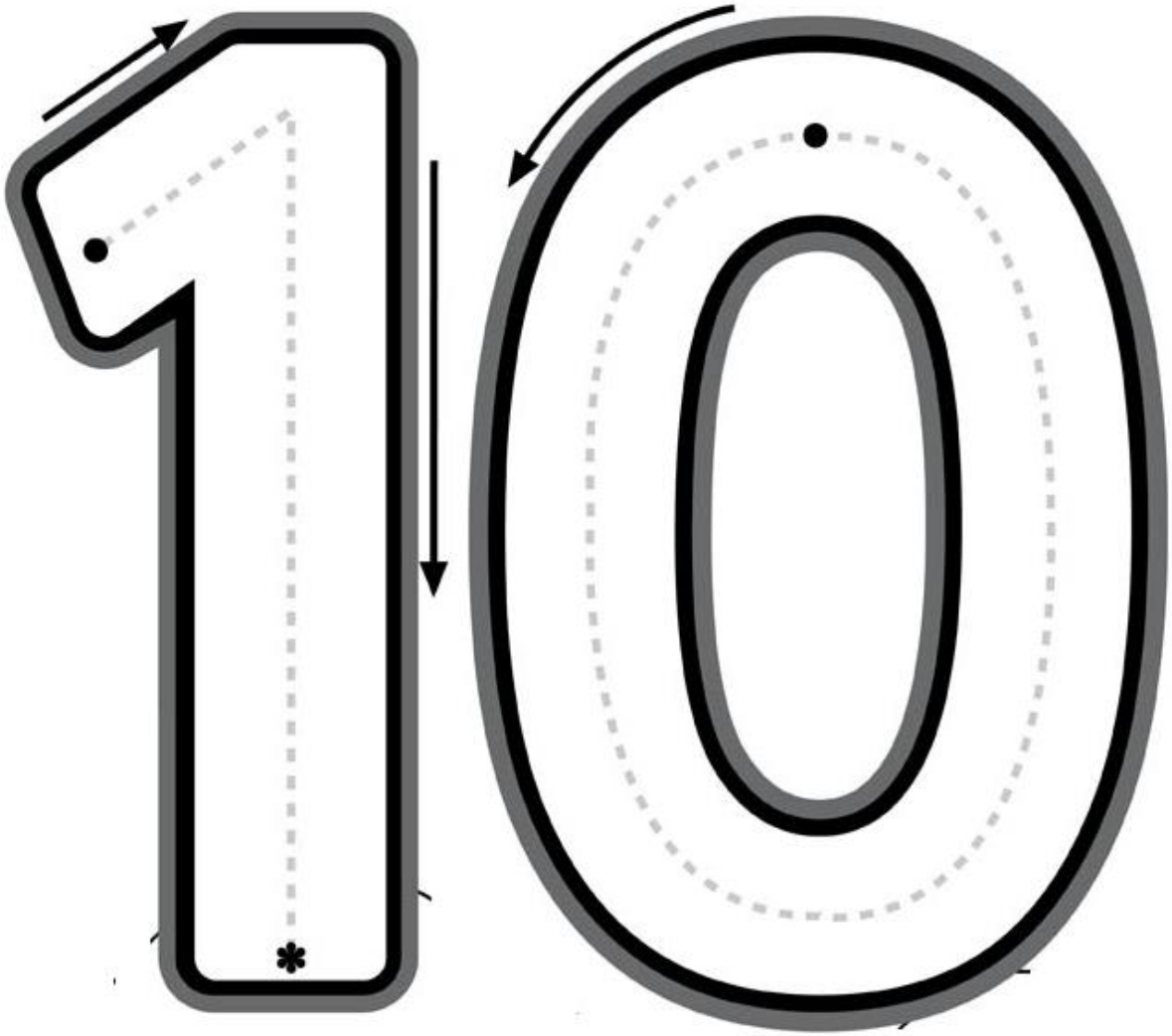

Rellenar con goma Eva picada.

Fecha:_____

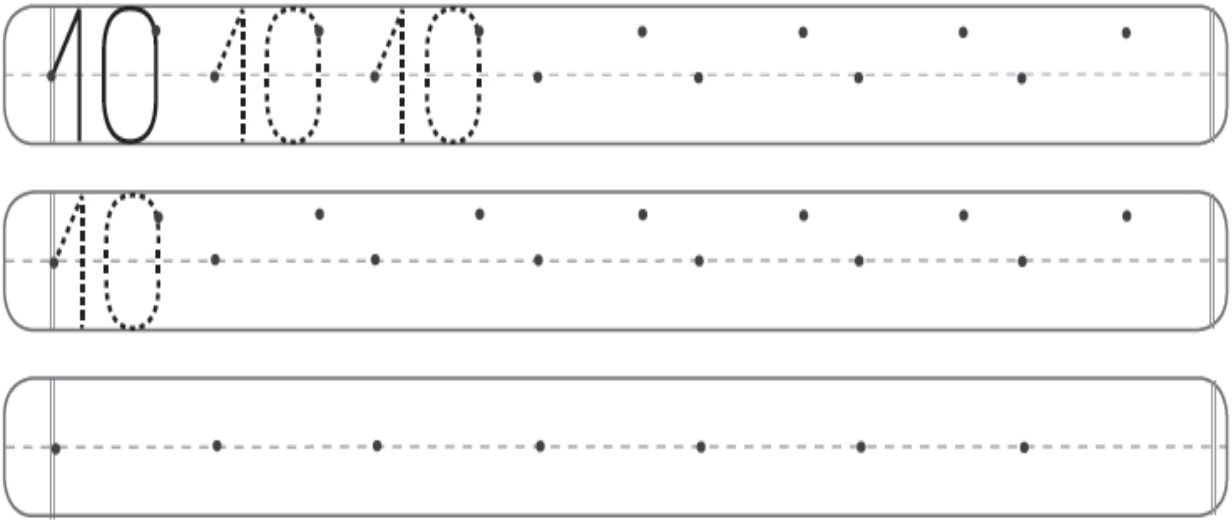

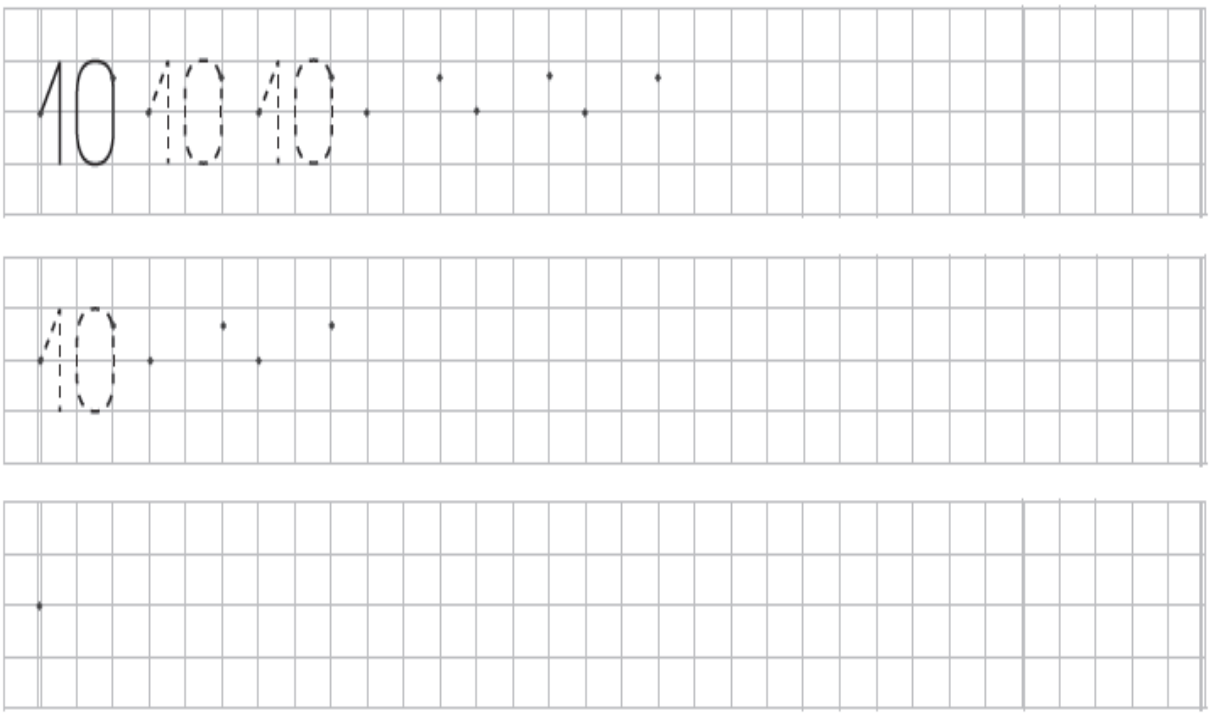

Te invitamos a graficar.

Fecha:_____

Aplica lo aprendido

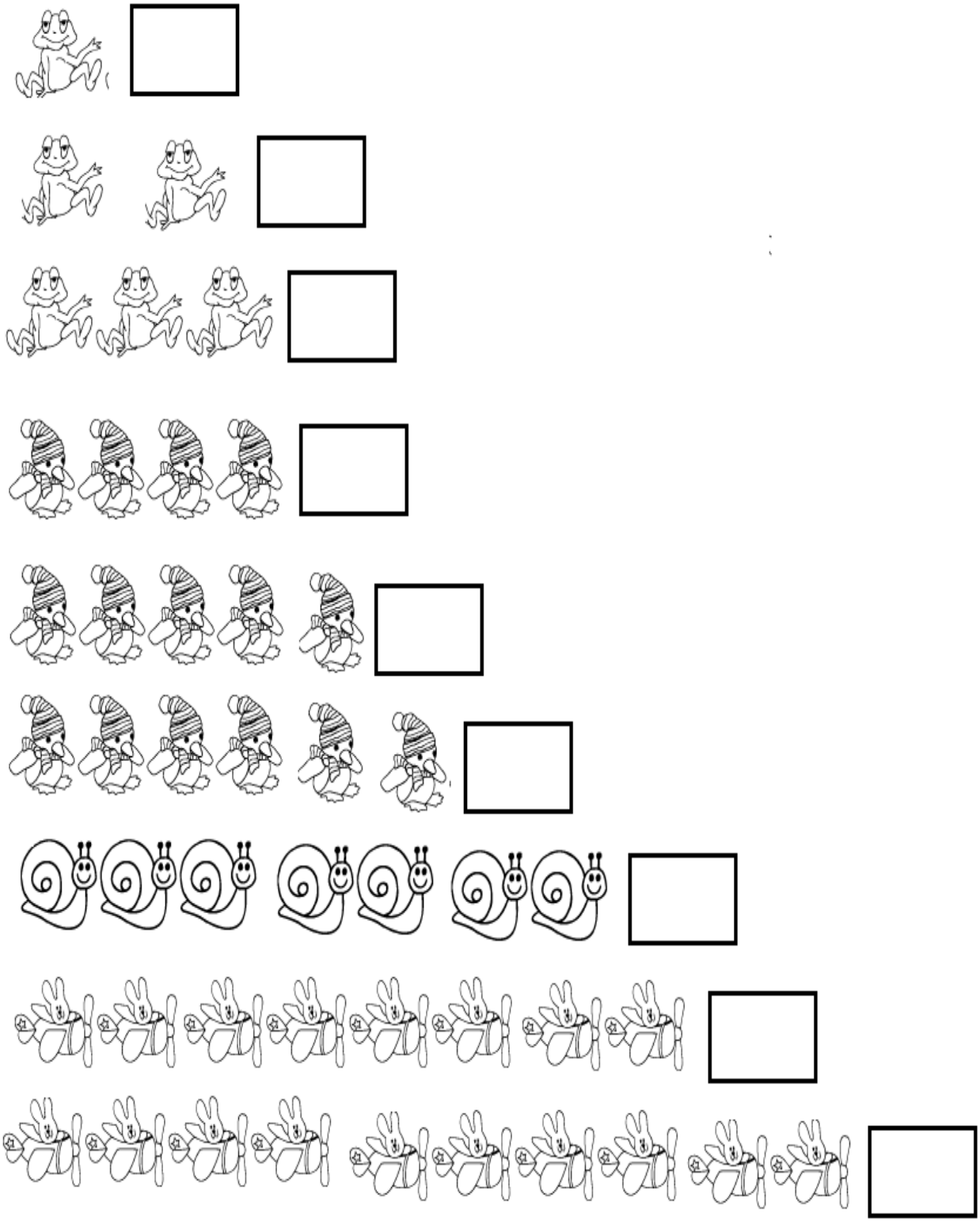

Te invito a contar y graficar los números del 1 al 10.

Aplica lo aprendido

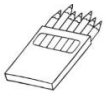

Te invito a completar el cuadro siguiendo los colores

	ROJO	AZUL	Amarillo
○			
□			
△			

Ahora te invitamos a crear un dibujo utilizando las figuras geométricas aprendidas.

Fecha:_____

Número 11

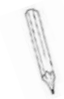

Verbalización: punto de partida, subo diagonal bajo vertical.

Repasa con tu lápiz el número 11

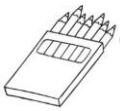

Colorea de muchos colores.

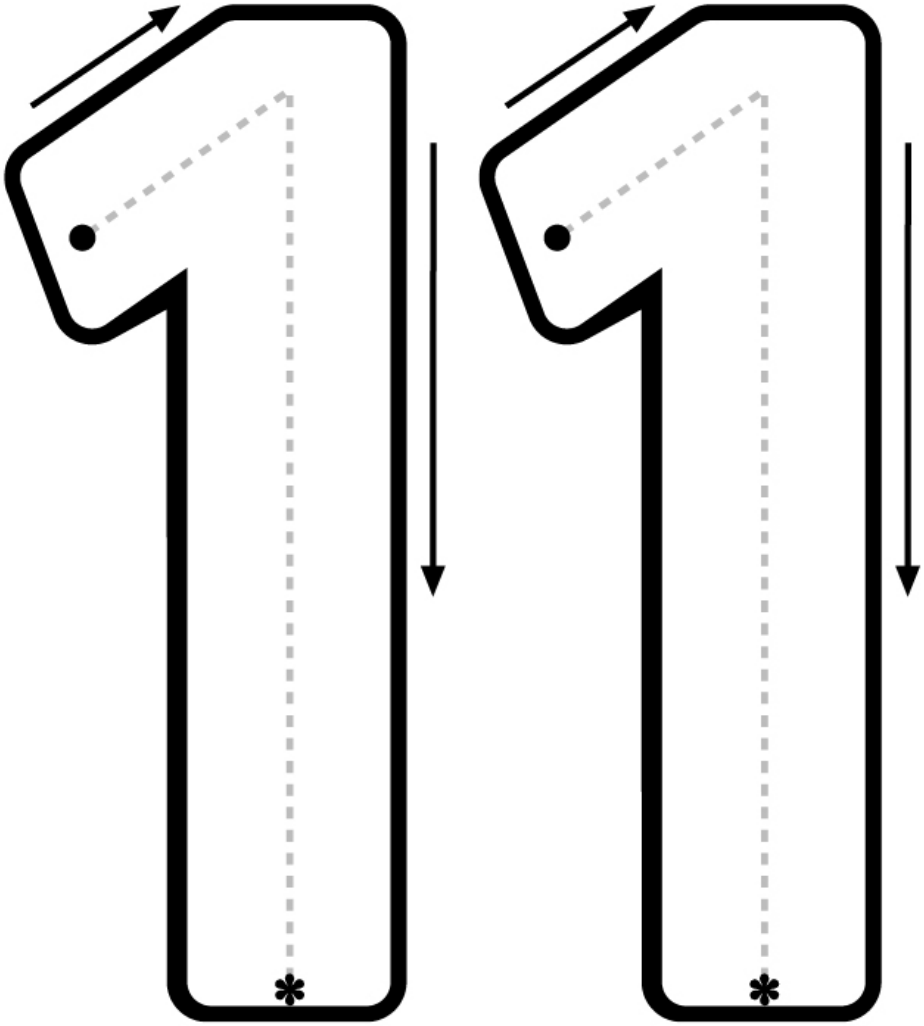

Fecha:_____

Te invito a graficar.

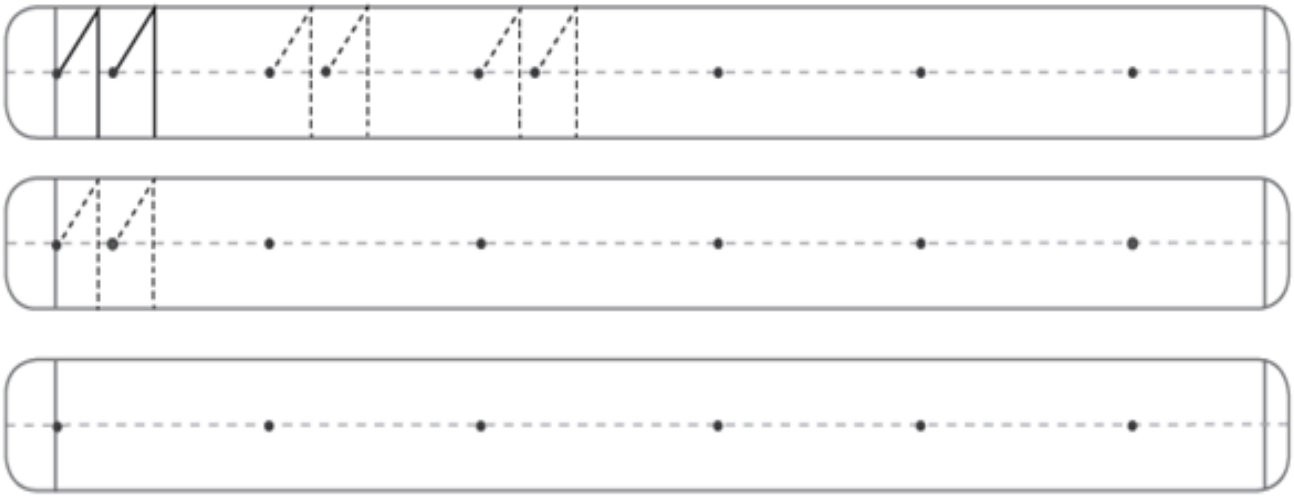

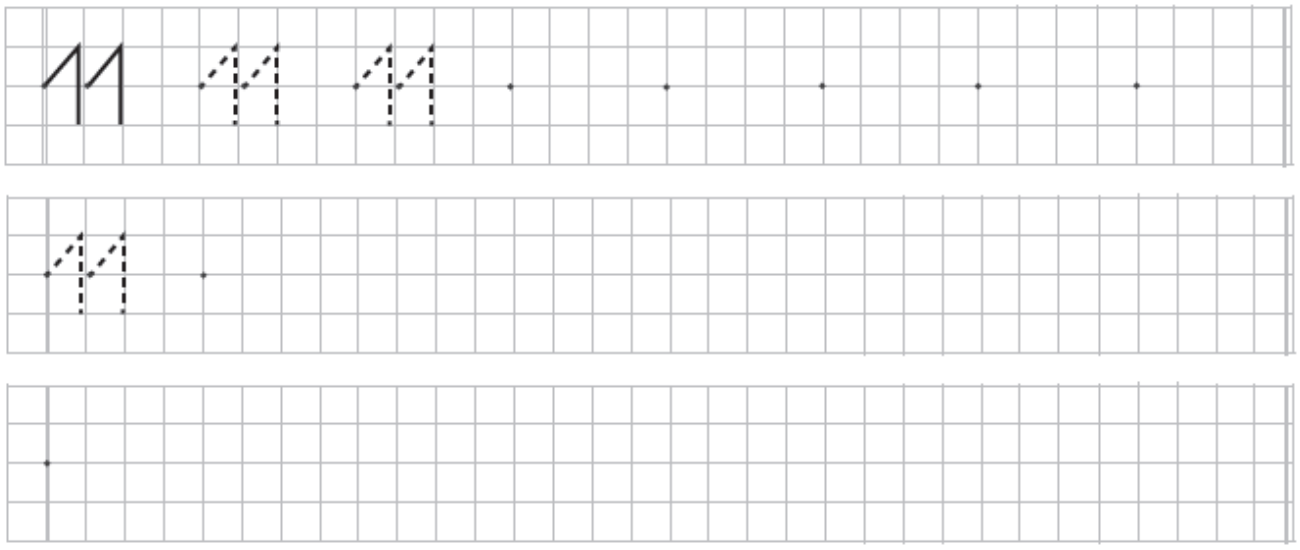

Fecha:_____

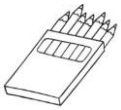

Cuenta y pinta 11 pelotas.

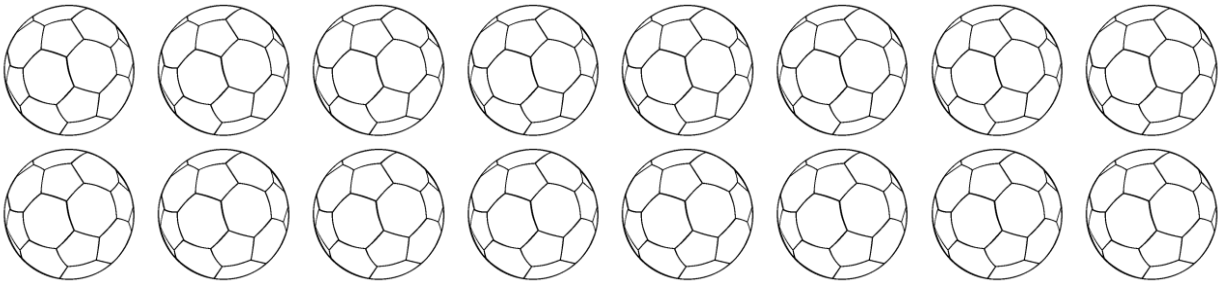

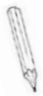

Dibuja las flores que faltan para completar 11.

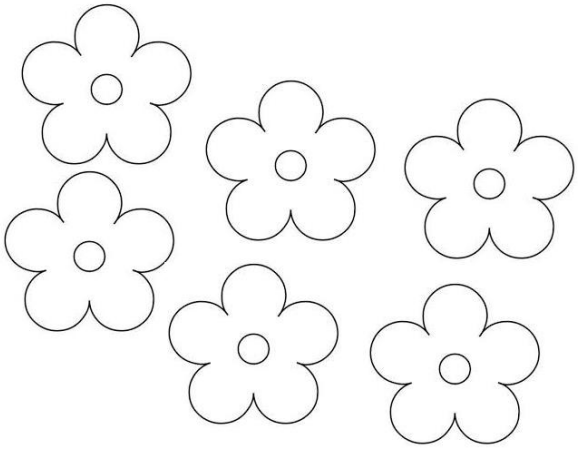

Fecha:_____

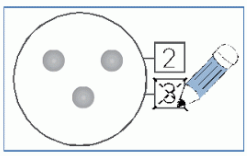

Cuenta las naranjas y marca con una **X** como el ejemplo.

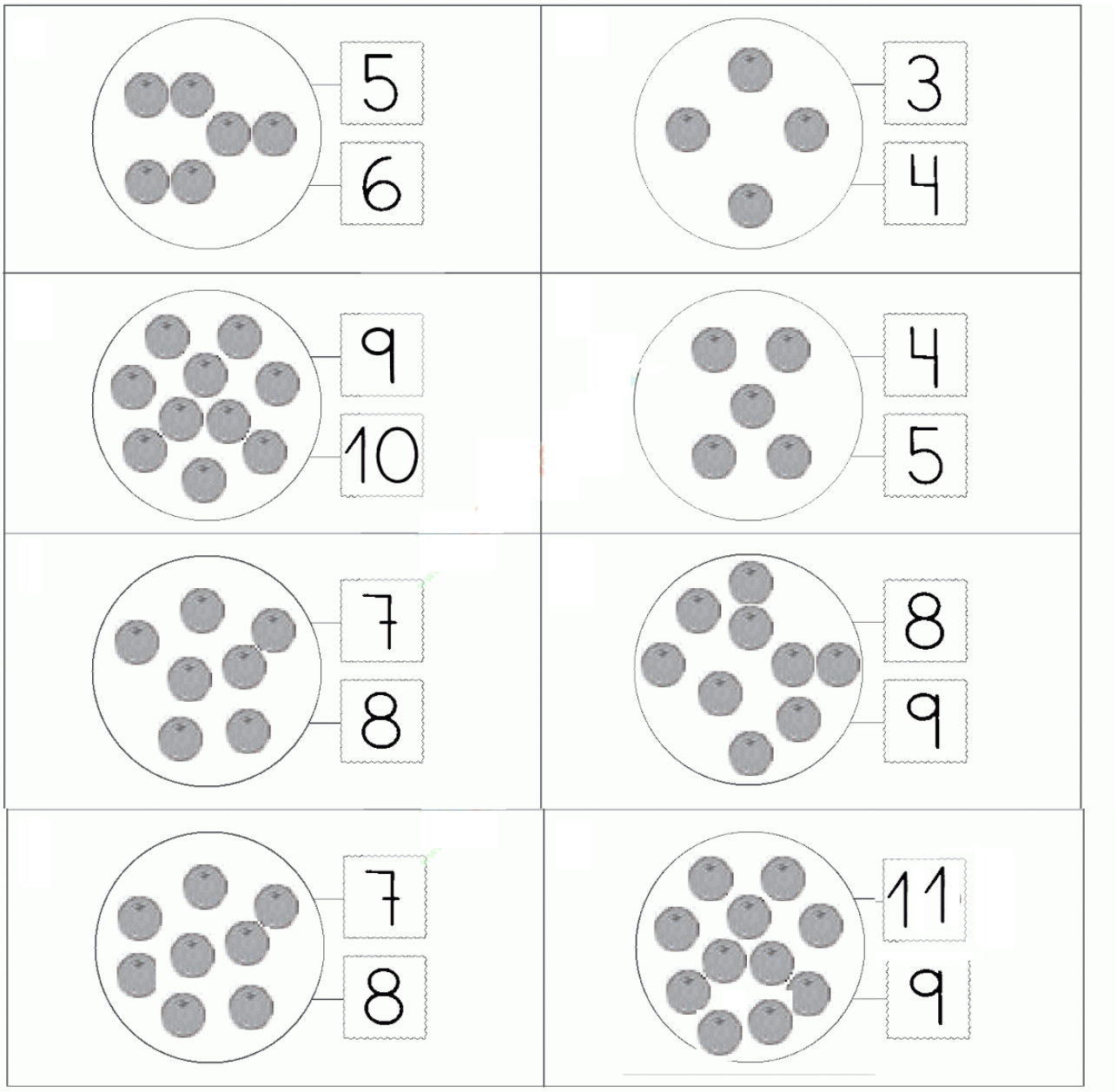

Fecha:_____

Completa las secuencias.

1			4	5					
	3	4			7		9		
	2		4		6	7			
1		3	4	5					

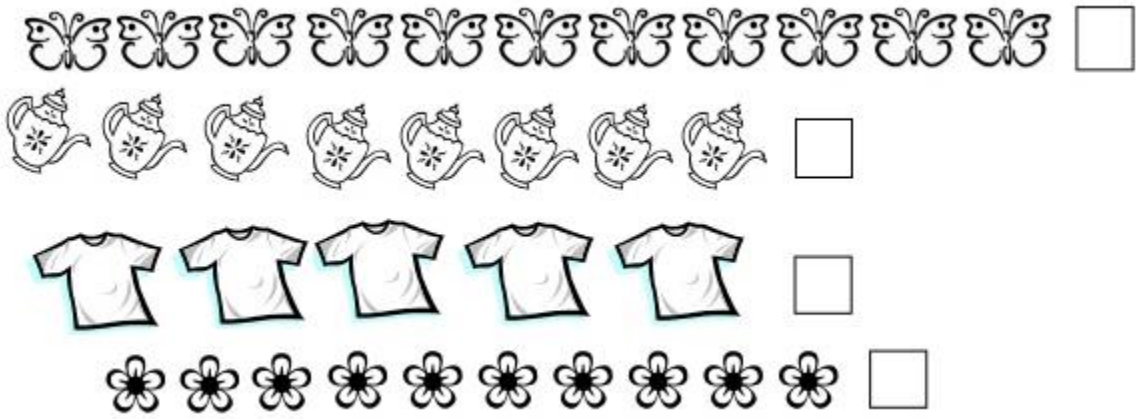

Cuenta y escribe el número que corresponda

Fecha:_____

Signos mayor, menor e igual que:

> < =

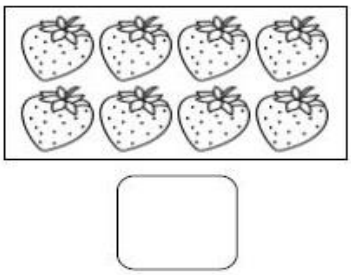

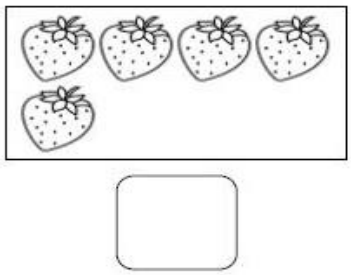

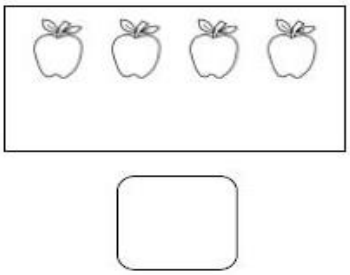

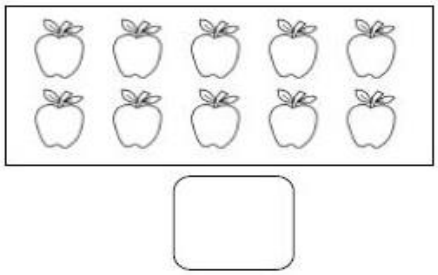

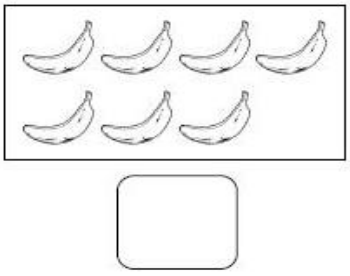

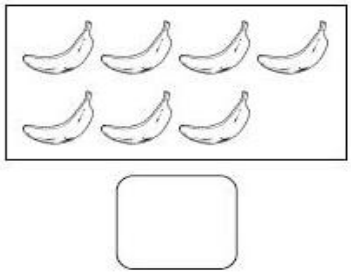

Escribe la cantidad y resuelve según corresponda.

Fecha:_____

Observa y grafica el signo que corresponde en cada una de las columnas.

3	____	2
6	____	5
9	____	2

5	____	3
6	____	6
11	____	9

5	____	2
6	____	3
11	____	6

11	____	5
6	____	9
1	____	2

Fecha:_____

Número 12

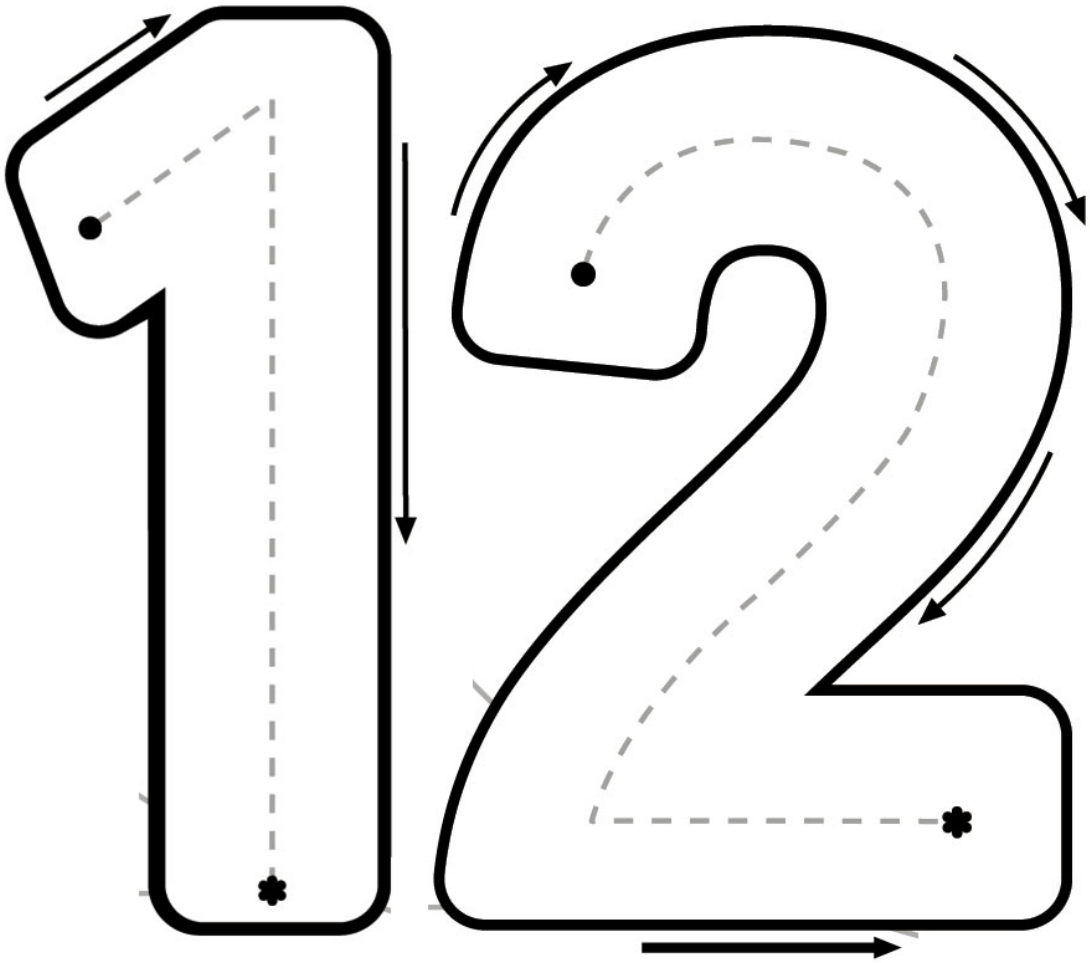

Verbalización:punto de partida, subo diagonal, bajo vertical
Punto de partida, curva diagonal y línea recta horizontal.

Rellena con goma Eva picada

Fecha:_____

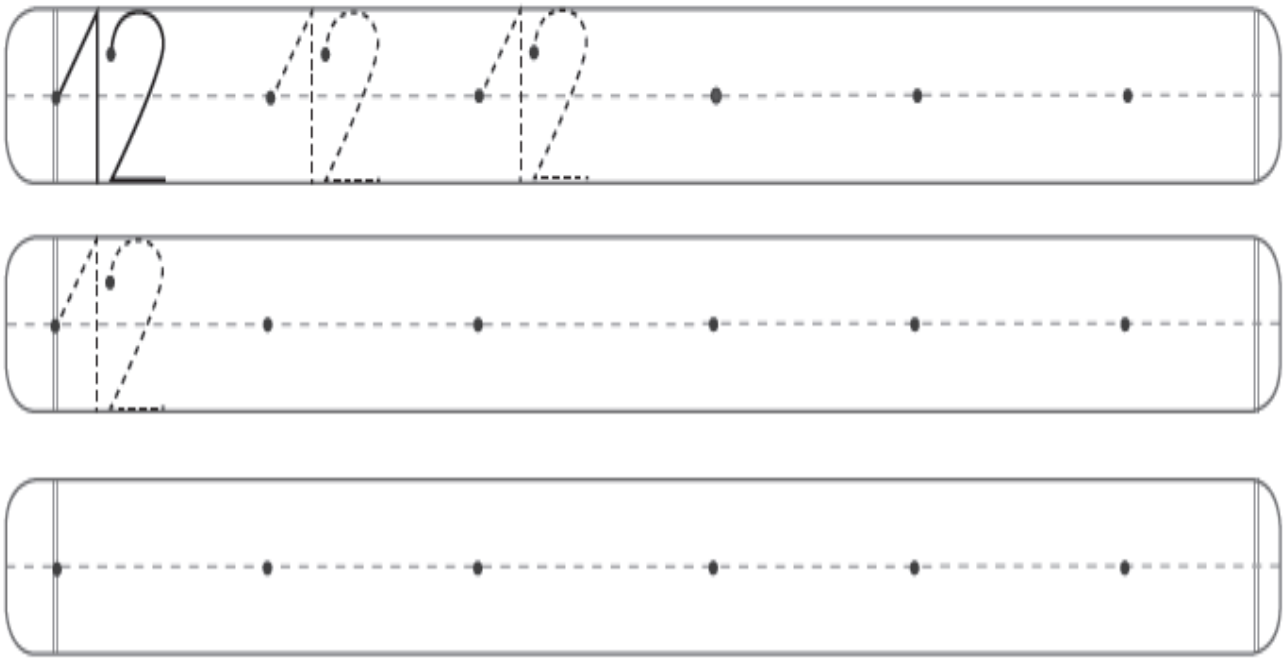

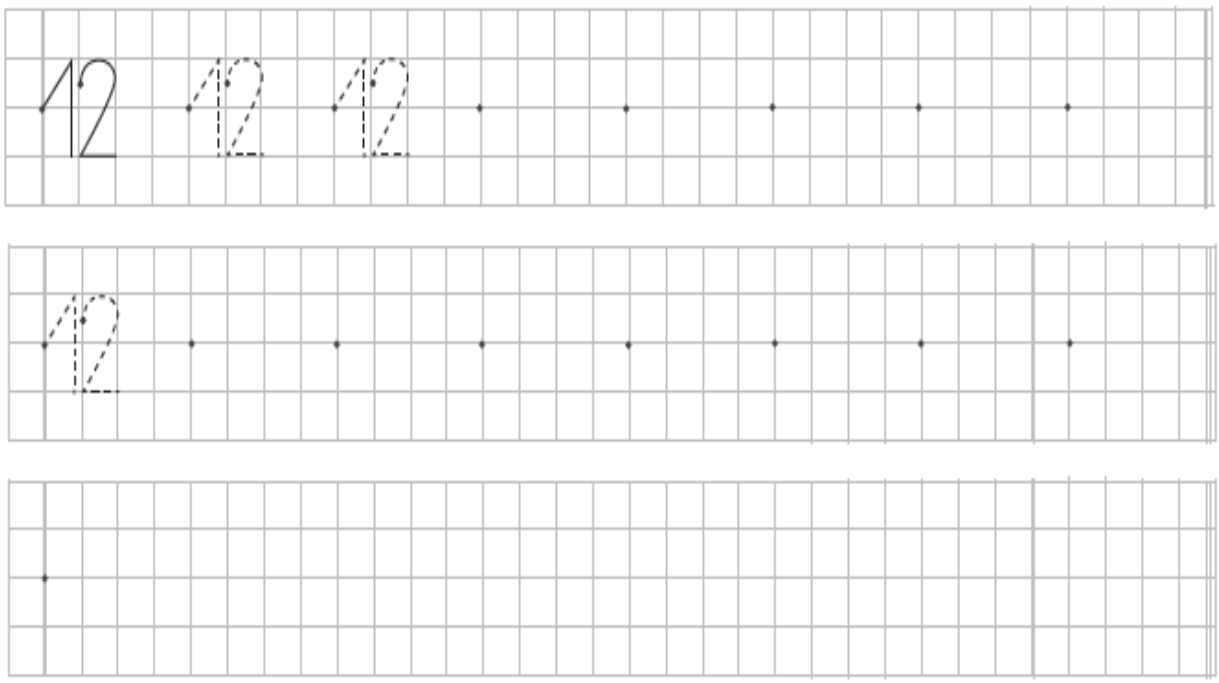

Grafica

Fecha:_____

Aprendamos a restar (sustracciones)

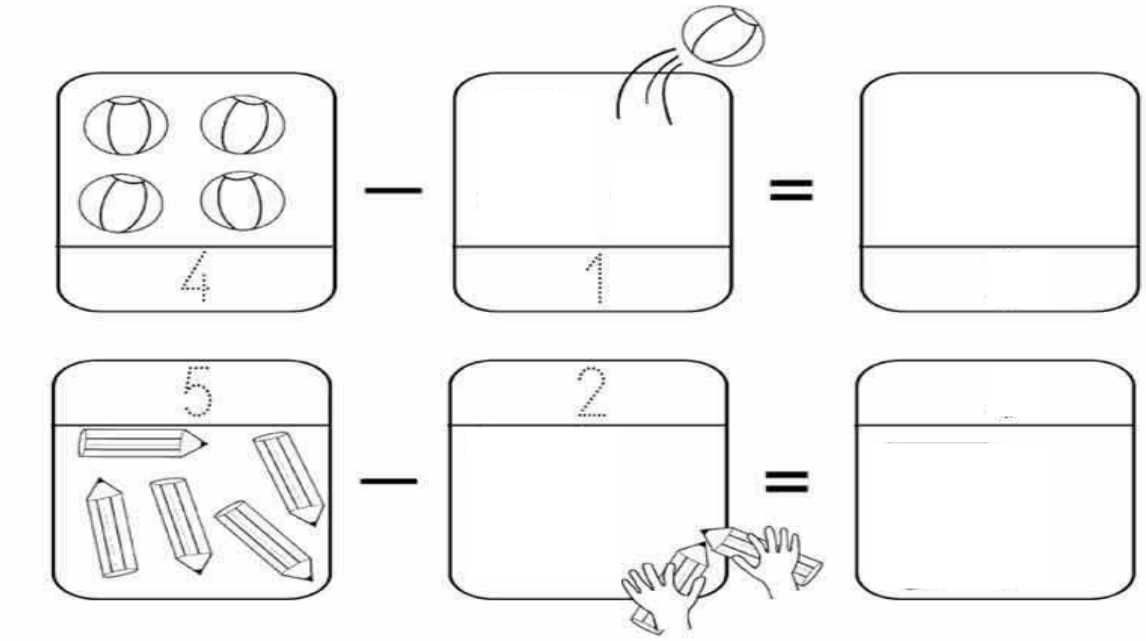

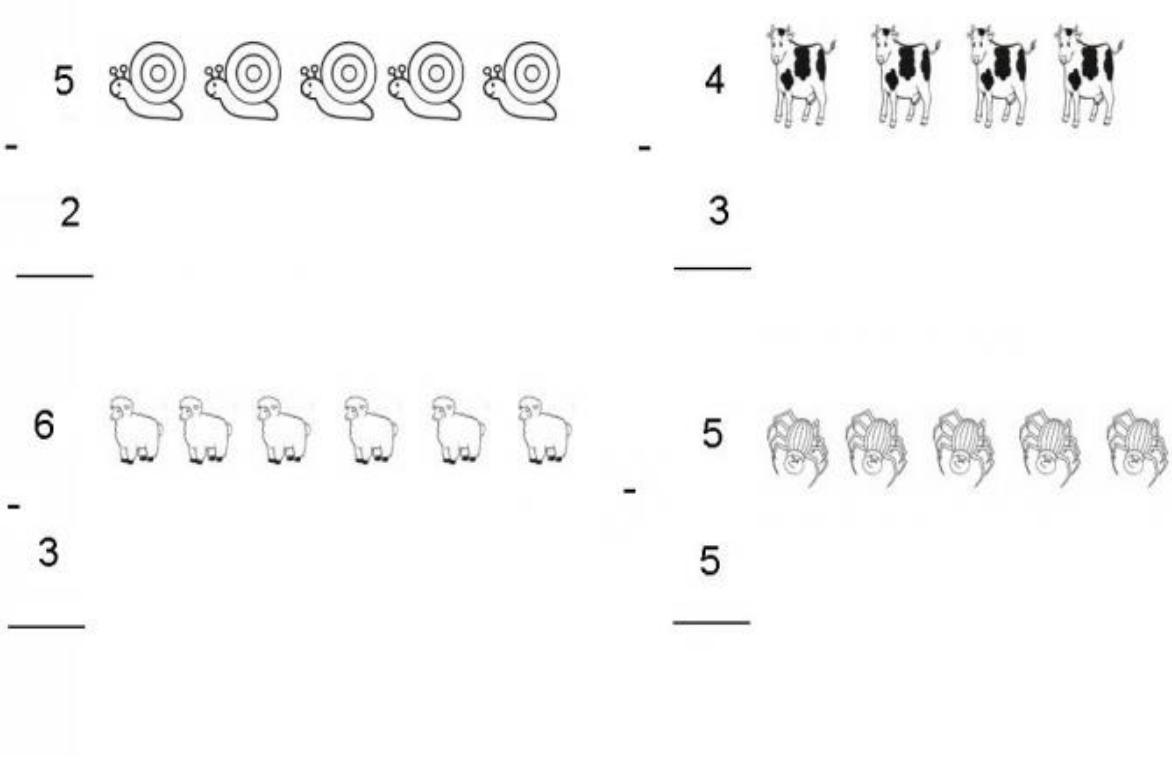

Fecha:_____

8	6	4	7
-2	-2	-1	-5
_____	_____	_____	_____

9	5	7
-7	-4	-0
_____	_____	_____

Fecha:_____

El rectángulo

Soy el
rectángulo.
Repasa mis
cuatro lados
y coloréame.

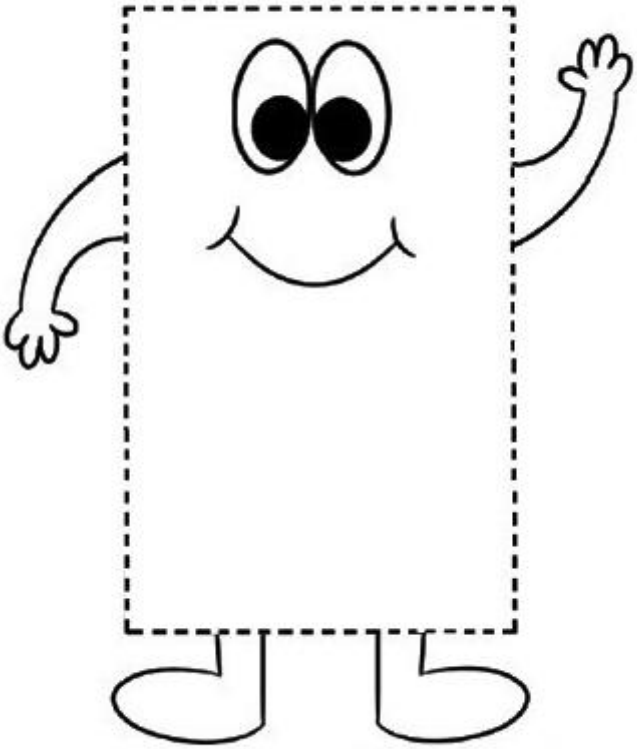

Observa y colorea sólo los rectángulos.

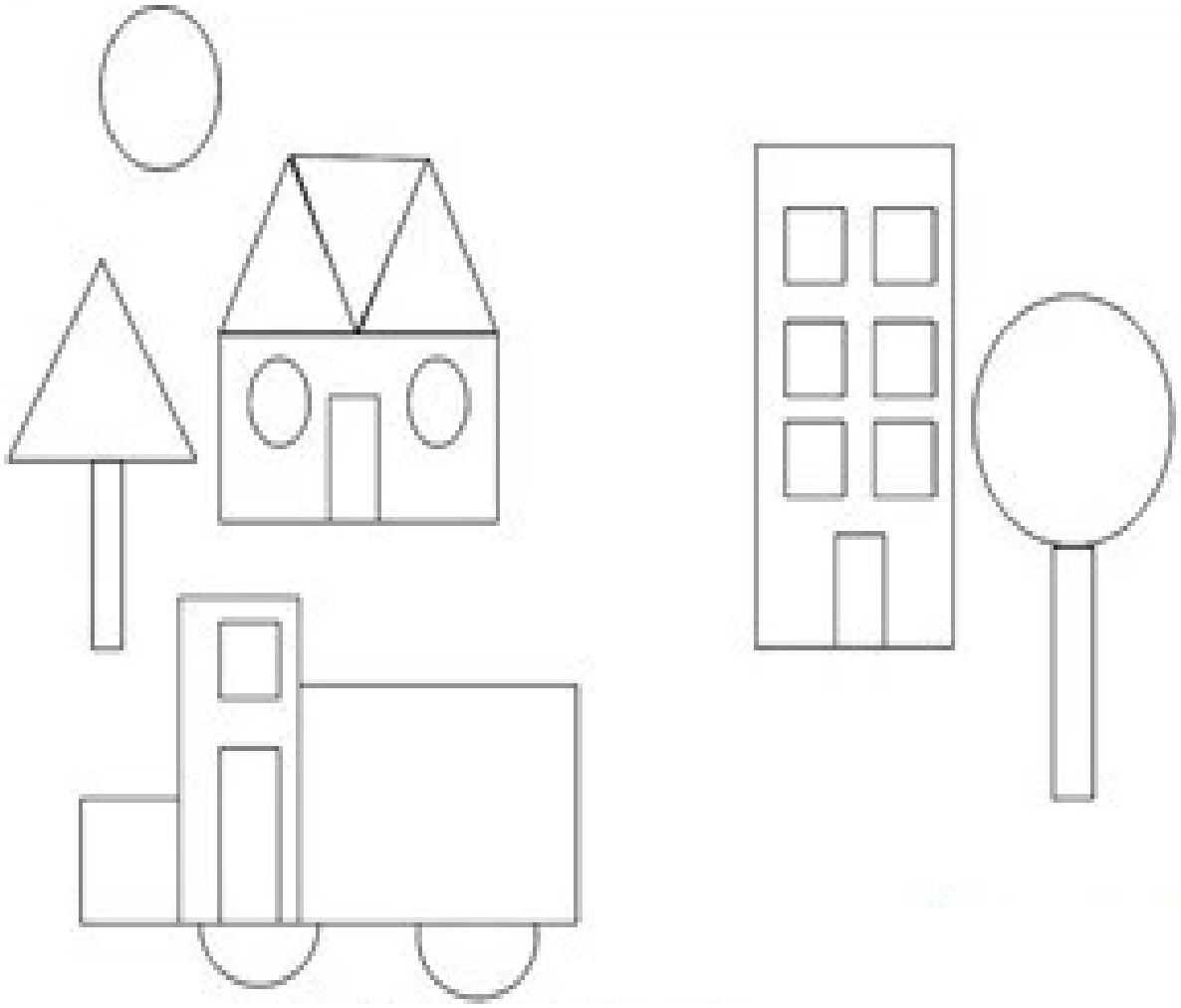

Fecha:_____

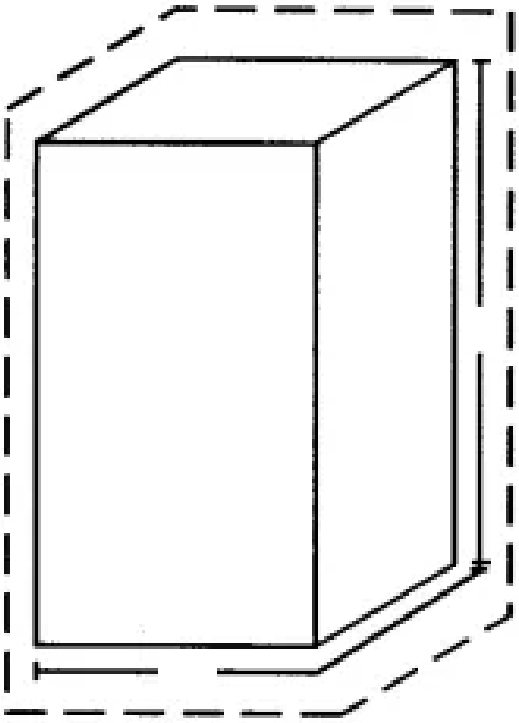

Soy el prisma. Tengo seis caras y mi cuerpo gordito y con volumen. ¡Coloréame!

¿Qué objeto se parece a este cuerpo geométrico?

Fecha:_____

Número 13

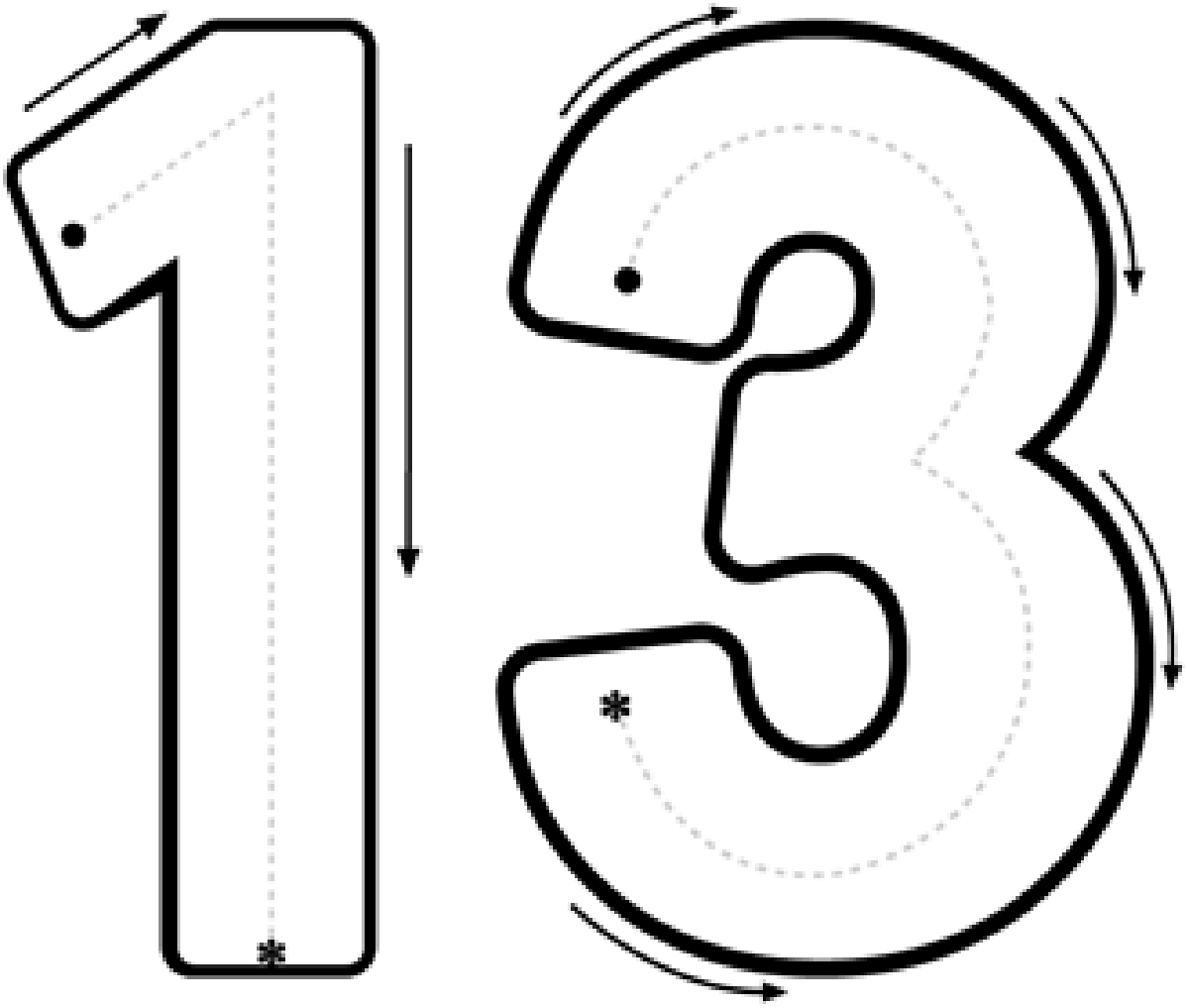

Verbalización: Punto de inicio, subo diagonal y bajo vertical. Bajo curva a derecha uno y dos

Con tu lápiz remarca el número, luego achura con líneas curvas.

Fecha:_____

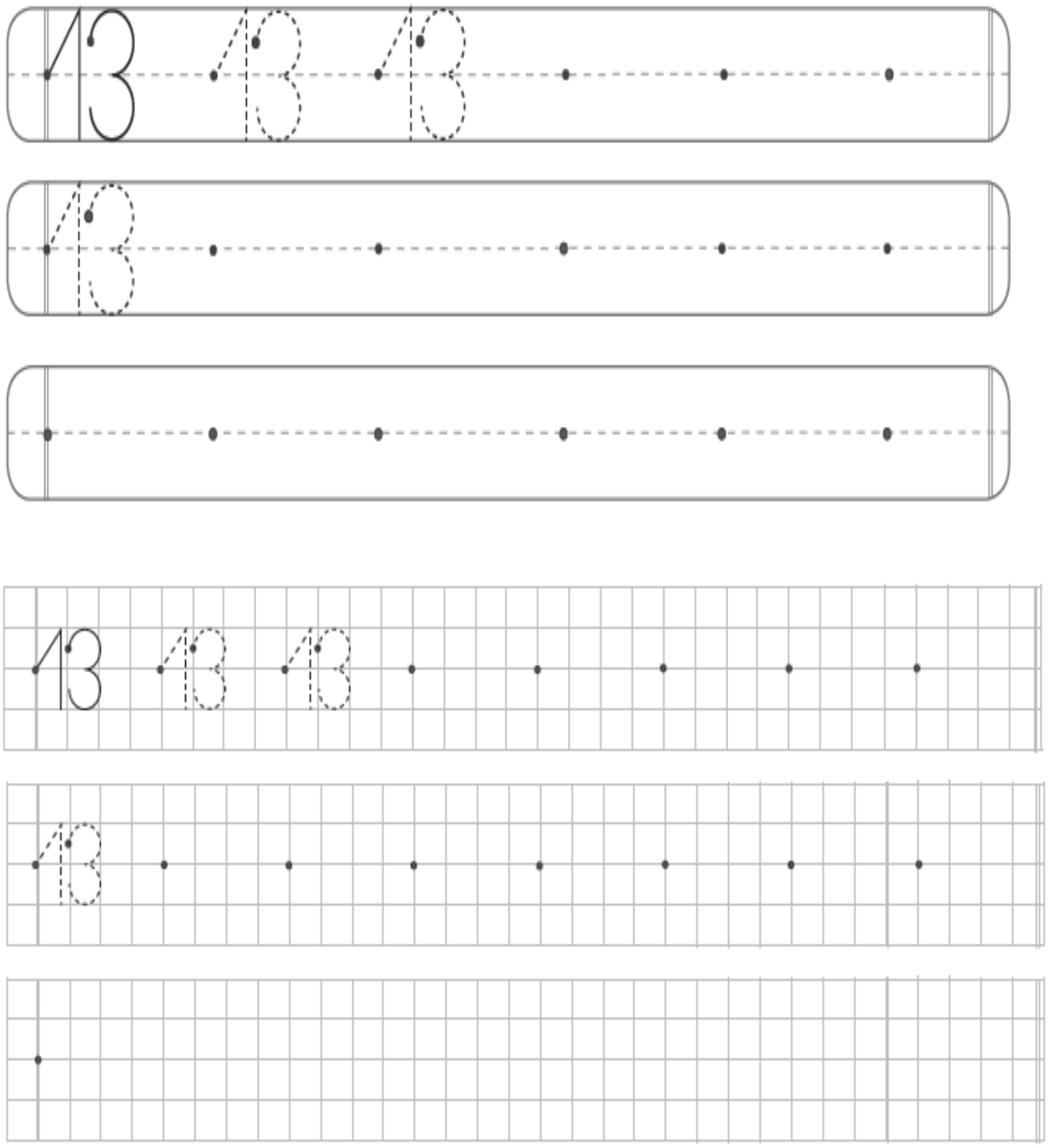

Grafica:

Fecha:_____

Resuelve los siguientes problemas.

1.-

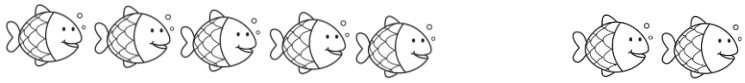

En una pecera hay 5 peces y luego nacieron 2 peces más.

¿Cuántos peces hay en total?

	+		=	

2.-

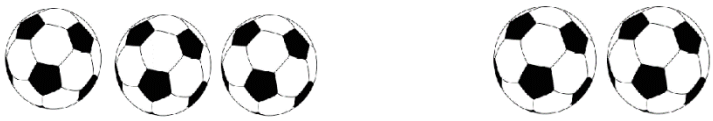

Lucas tiene 3 pelotas y le regalan 2 pelotas más.

¿Cuántas pelotas tiene ahora?

	+		=	

Fecha:_____

Observa y grafica el signo que corresponda **>** **<** o **=**

7	◯	12	11	◯	5
6	◯	13	5	◯	3
9	◯	9	8	◯	8

Ahora te invito a ti a graficar los números.

	<	
	<	
	<	
	>	
	>	
	>	

Fecha:_____

Número 14

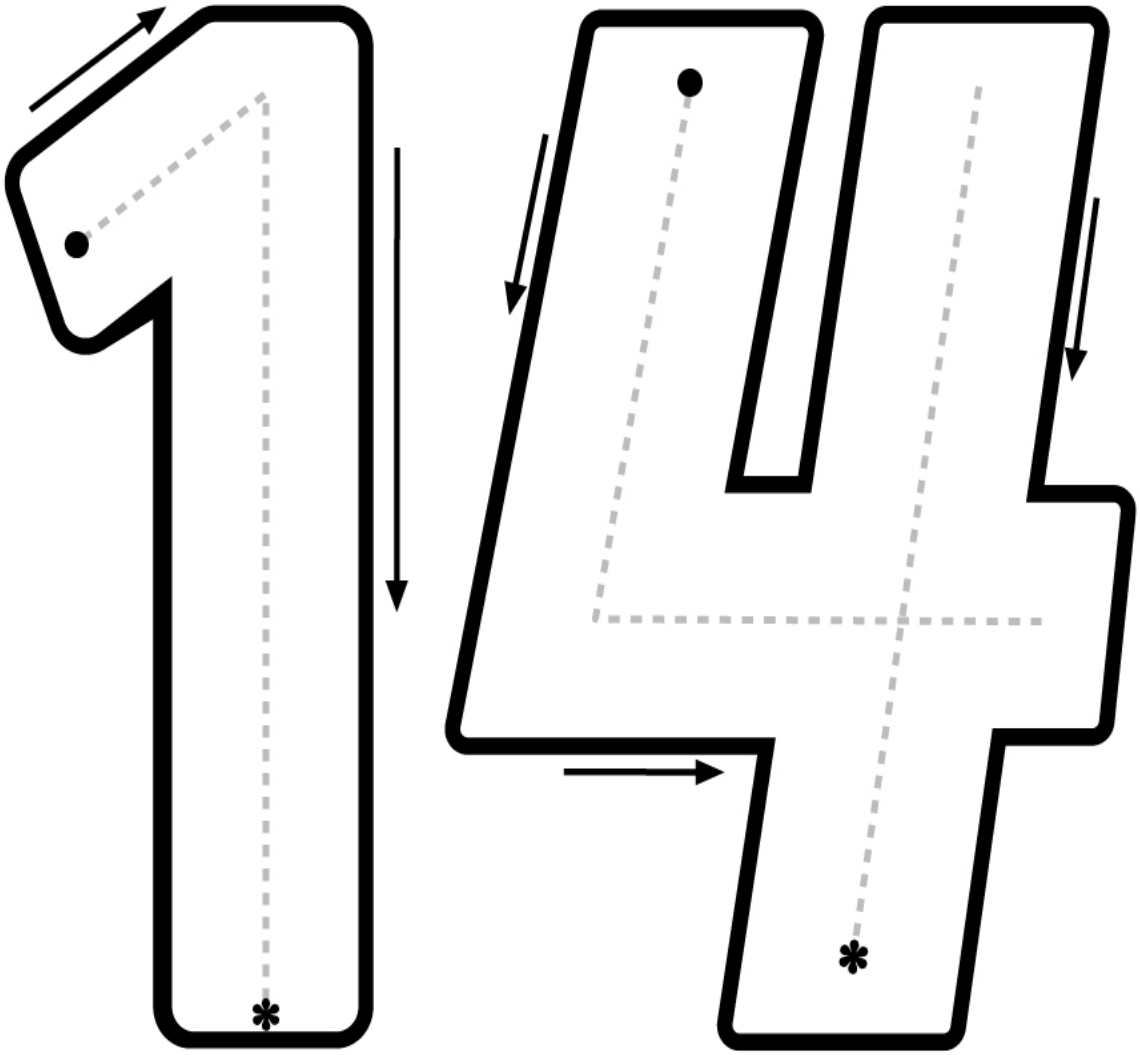

Verbalización: Punto de partida, subo diagonal y bajo vertical
Bajo línea vertical, doblo línea horizontal, levanto bajo y bajo recto dos.

Rellena con papel lustre picado.

Fecha:_____

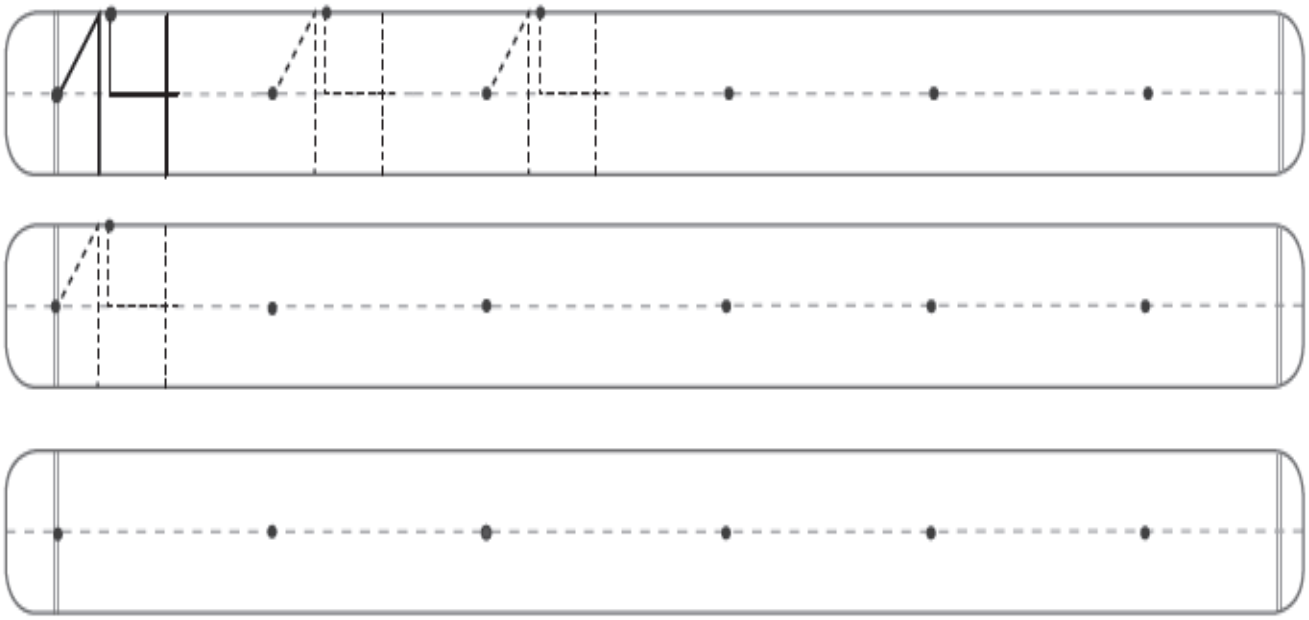

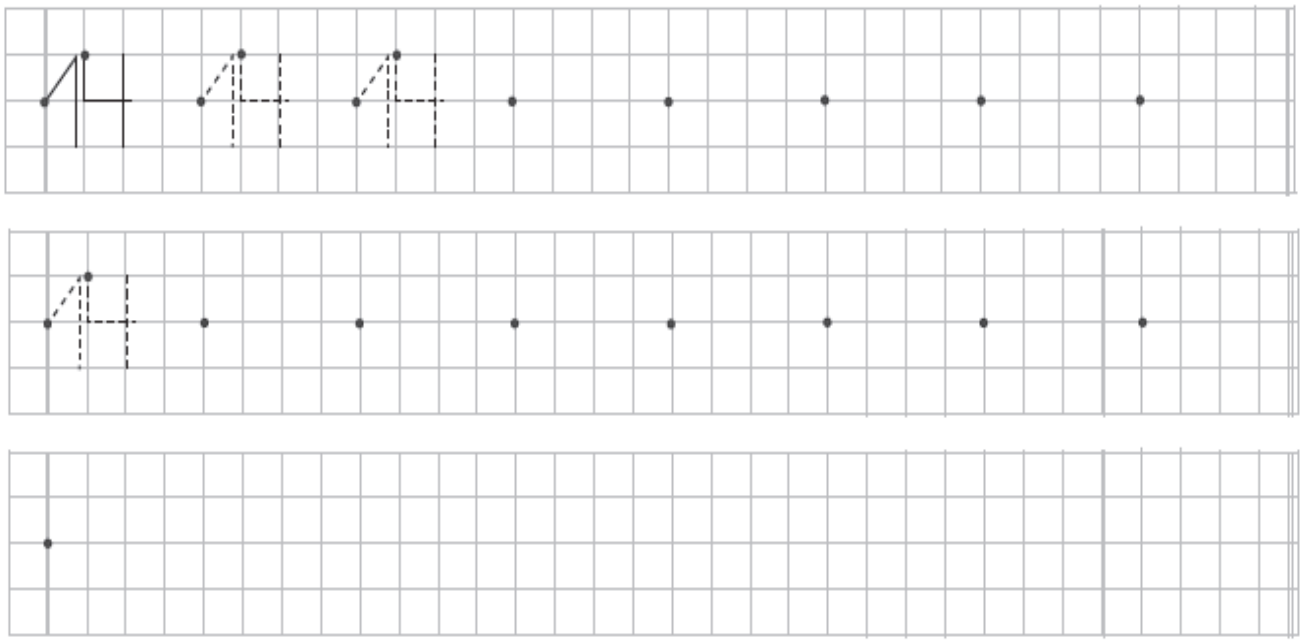

Grafica:

Fecha:_____

Observa y grafica el signo que corresponda **>** **<** o **=**

12 ☐ 12	13 ☐ 12
10 ☐ 6	7 ☐ 9
8 ☐ 8	5 ☐ 12
13 ☐ 11	4 ☐ 6
11 ☐ 12	11 ☐ 11
13 ☐ 6	10 ☐ 7

Fecha:_____

Número 15

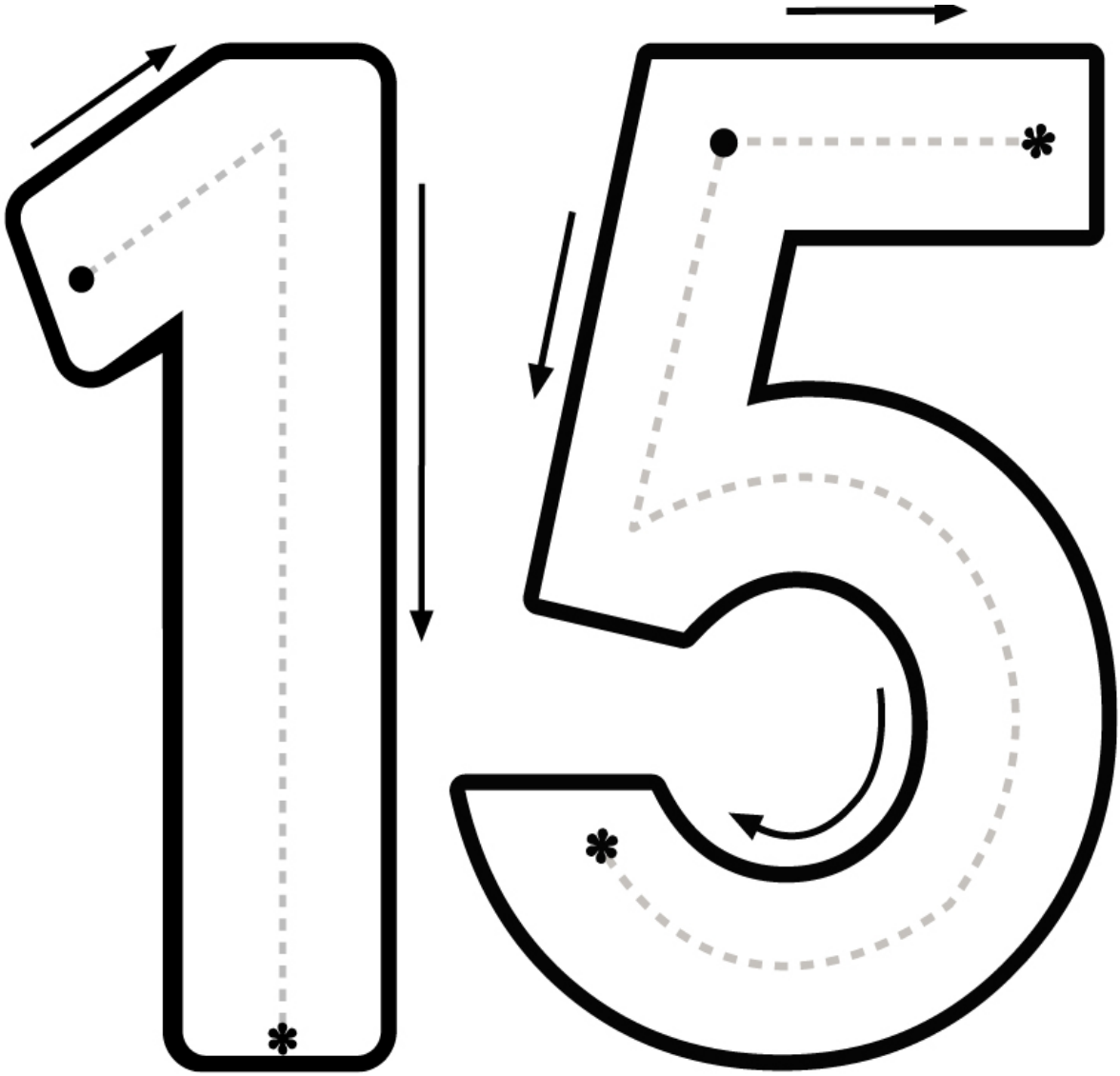

Verbalización: Punto de partida, subo diagonal y bajo vertical
Avanzo recto a la izquierda, bajo vertical, línea curva a la derecha.

Rellena con goma Eva picada.

Fecha:_____

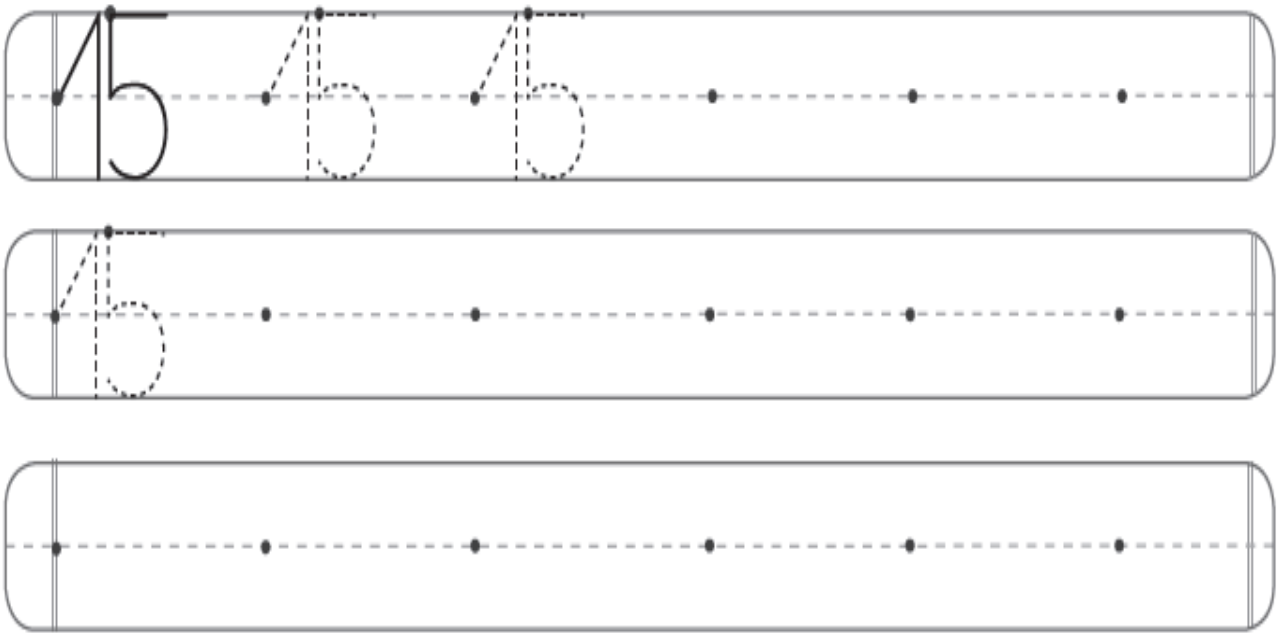

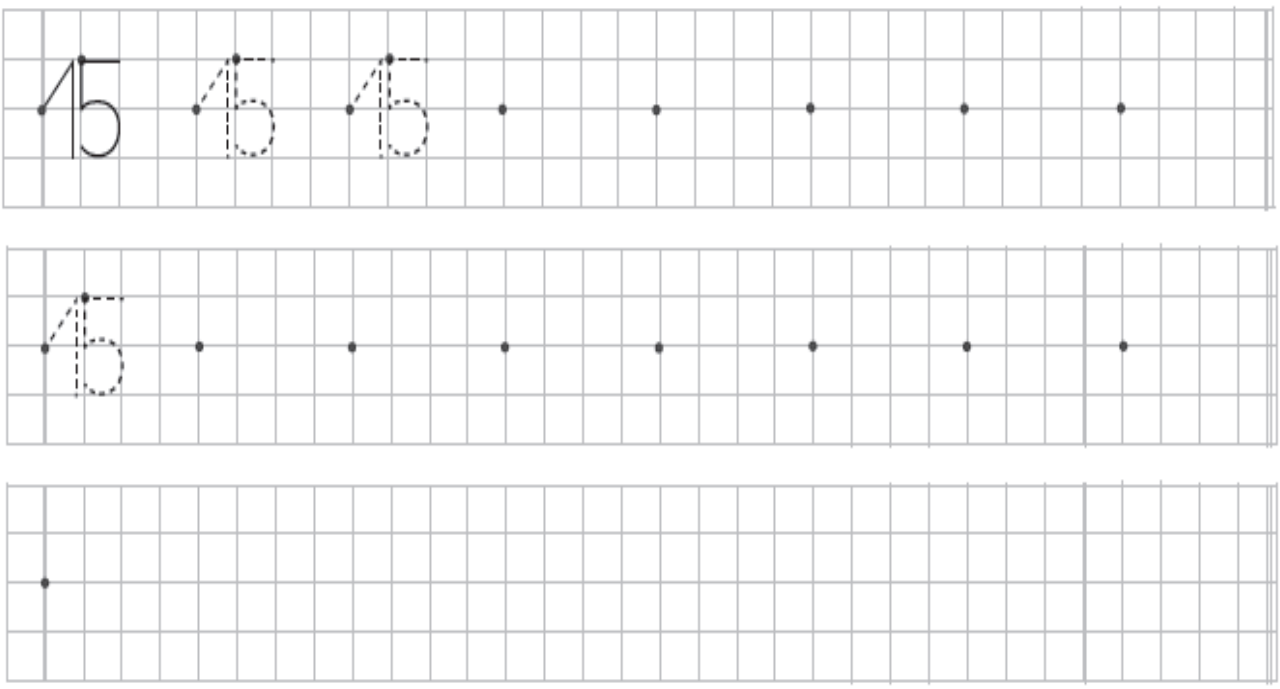

Grafica

Fecha:_____

Aplica lo aprendido
Números del 1 al 15.

1.-

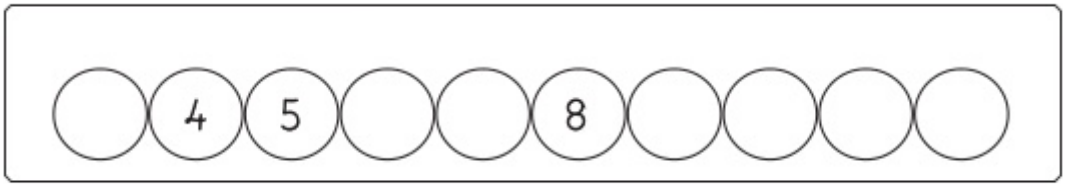

Completa la secuencia.

2.-

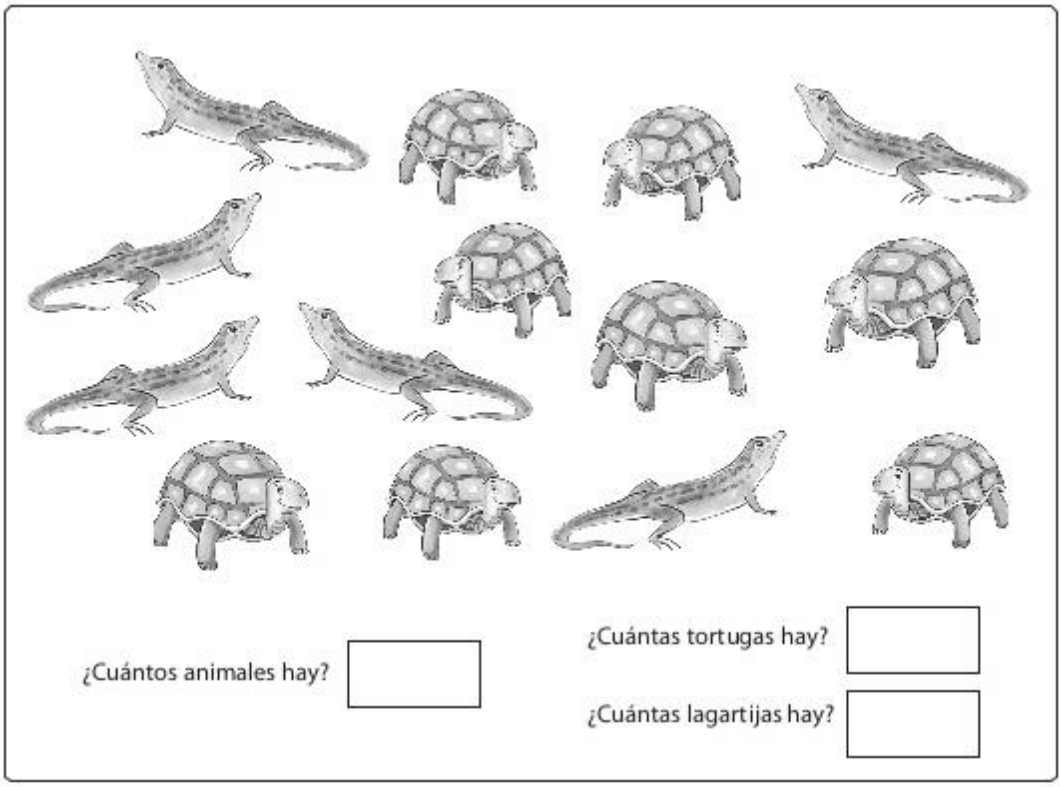

En el jardín zoológico hay un sector de lagartijas y tortugas.

3.-

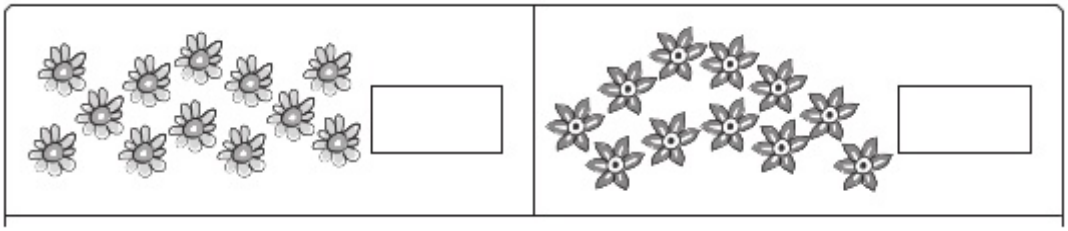

Anota en cada cuadro la cantidad de cada grupo de flores.

Luego en el recuadro anota el número mayor.

4.-

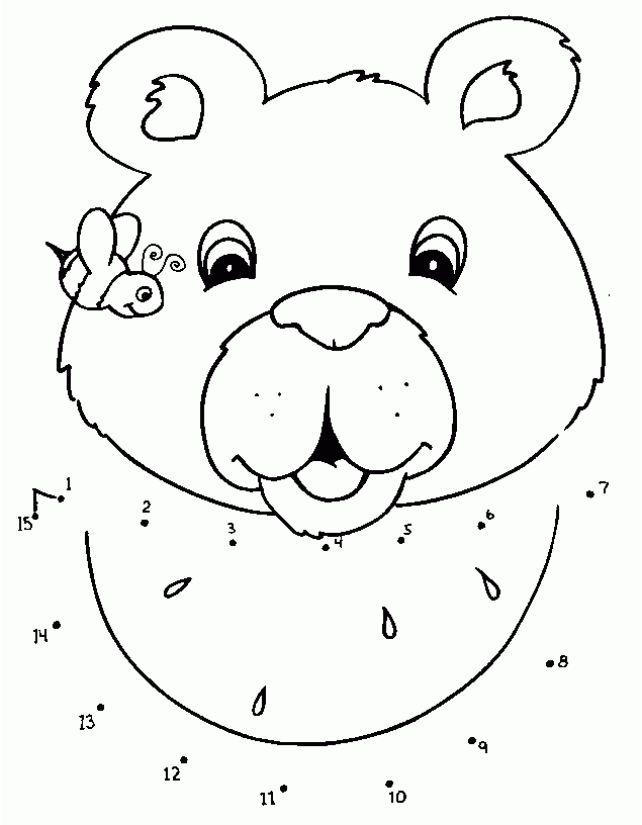

Completa uniendo los números del 1 al 15 y luego colorea.

5.-

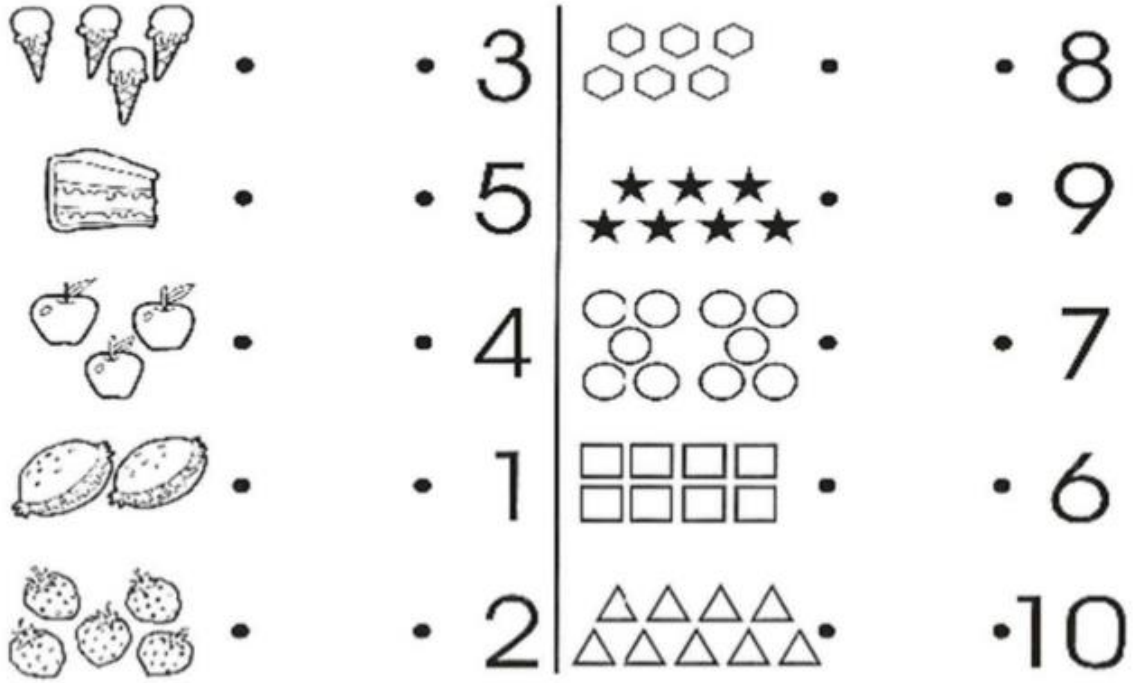

Cuenta los objetos y une con el número que corresponda.

Fecha:_____

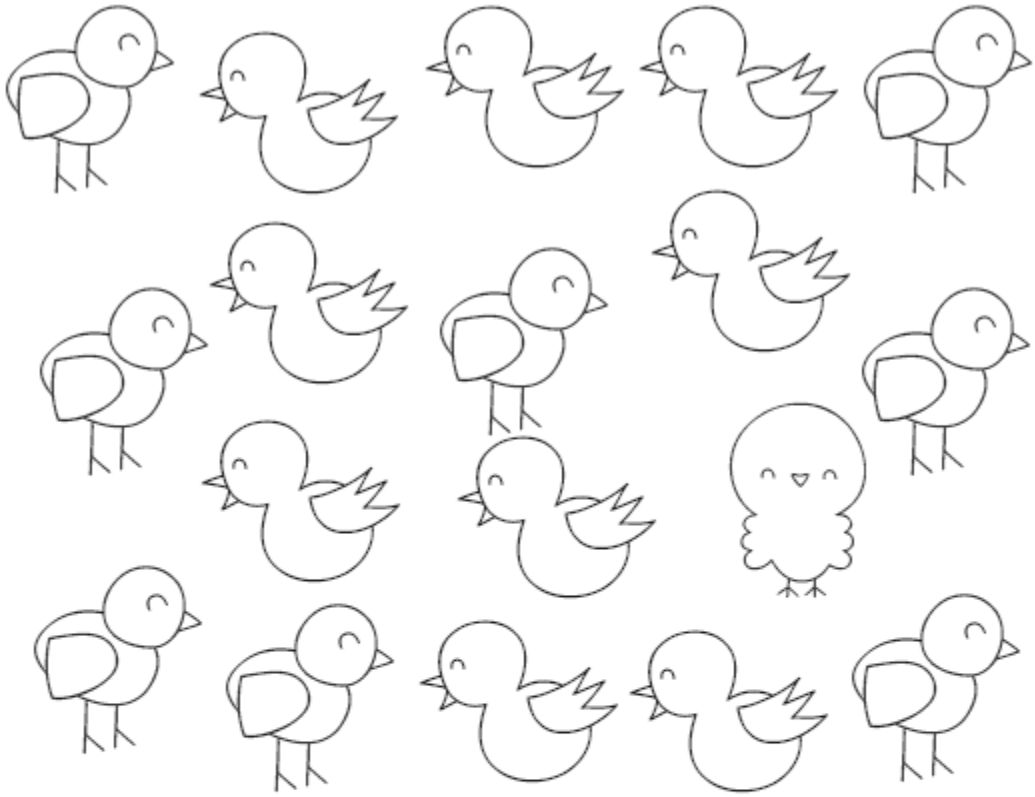

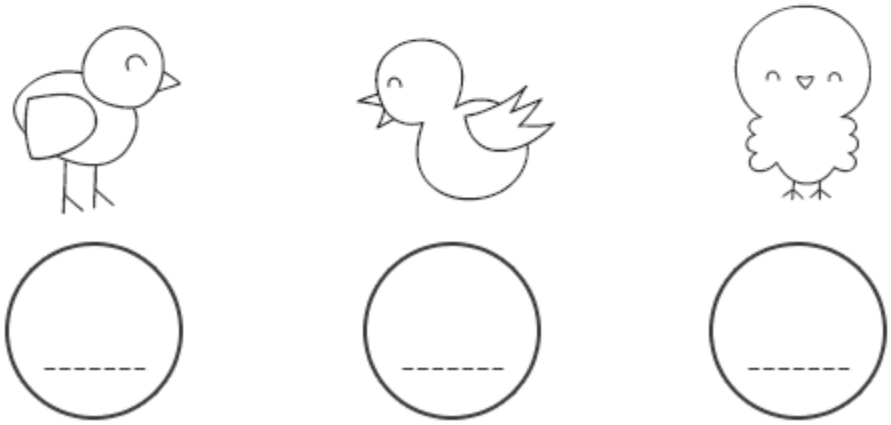

Clasifica y cuenta según la lateralidad de las aves

.

Fecha:_____

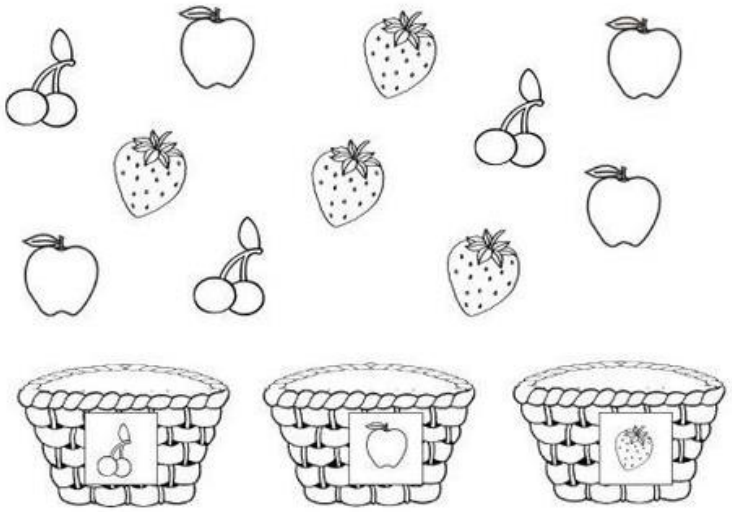

Clasifica uniendo cada fruta con su canasto.

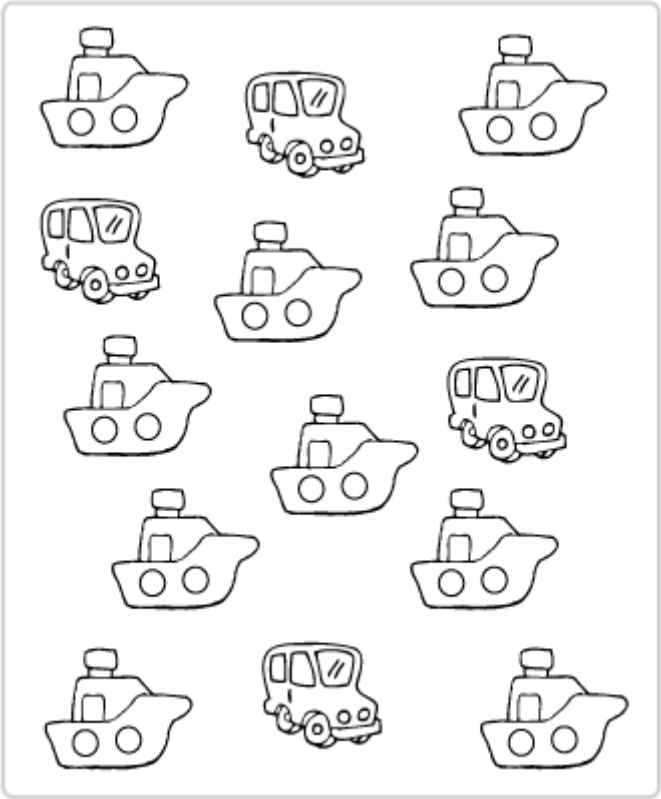

Clasifica pintando de color azul el medio de trasporte terrestre y rojo el medio de trasporte acuáticos.

Fecha:_____

El óvalo

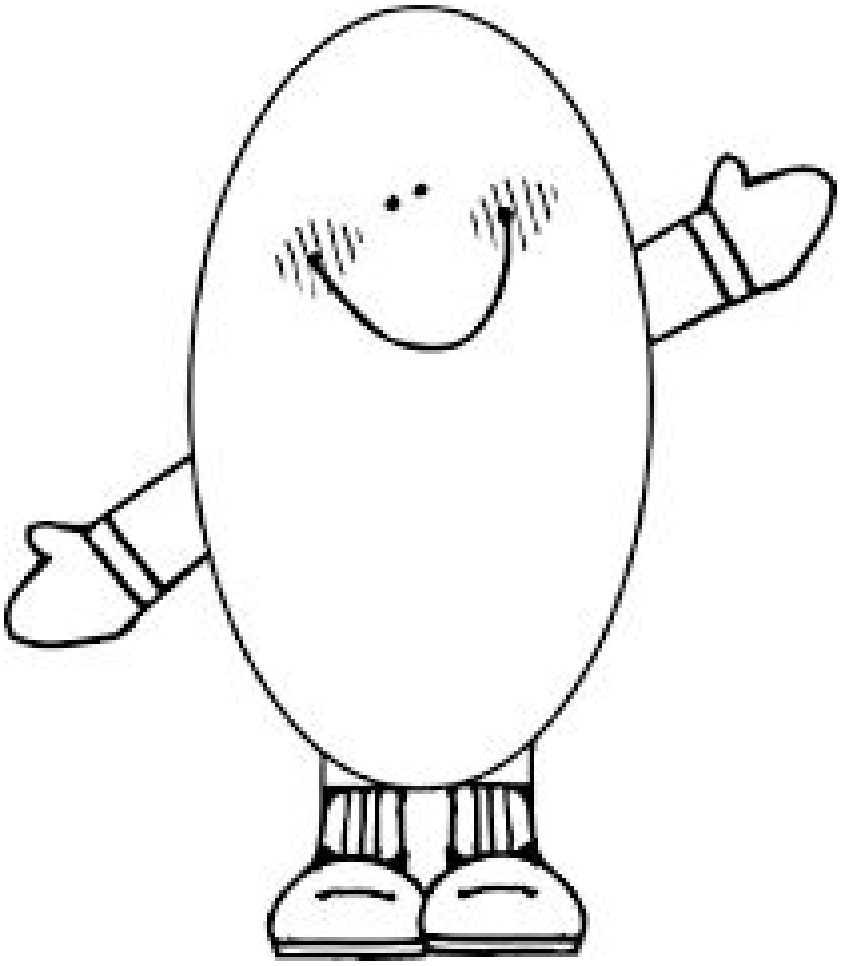

- Colorea el óvalo
- Dibuja muchos óvalos.

Fecha:_____

Observa y colorea solo los óvalos

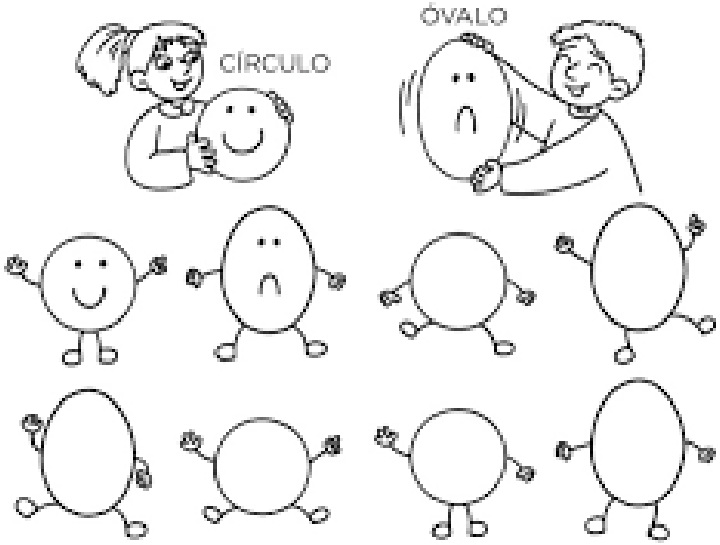

Marca con una **X** solo los óvalos.

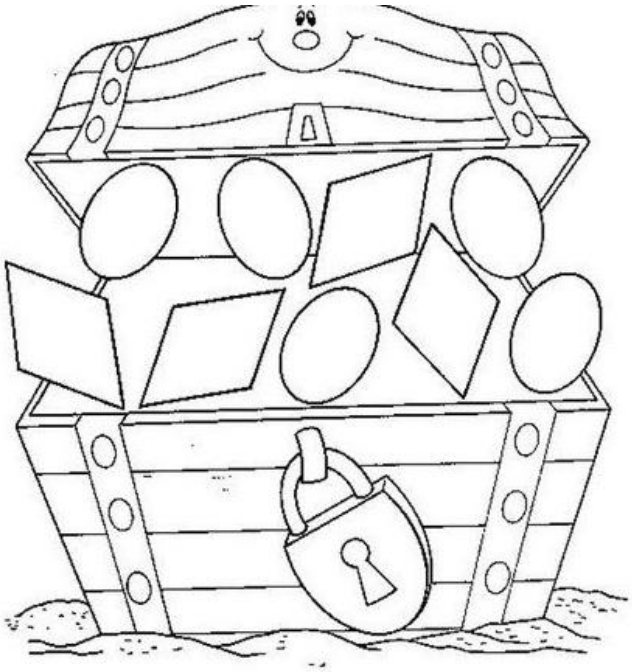

Fecha:_____

Número 16

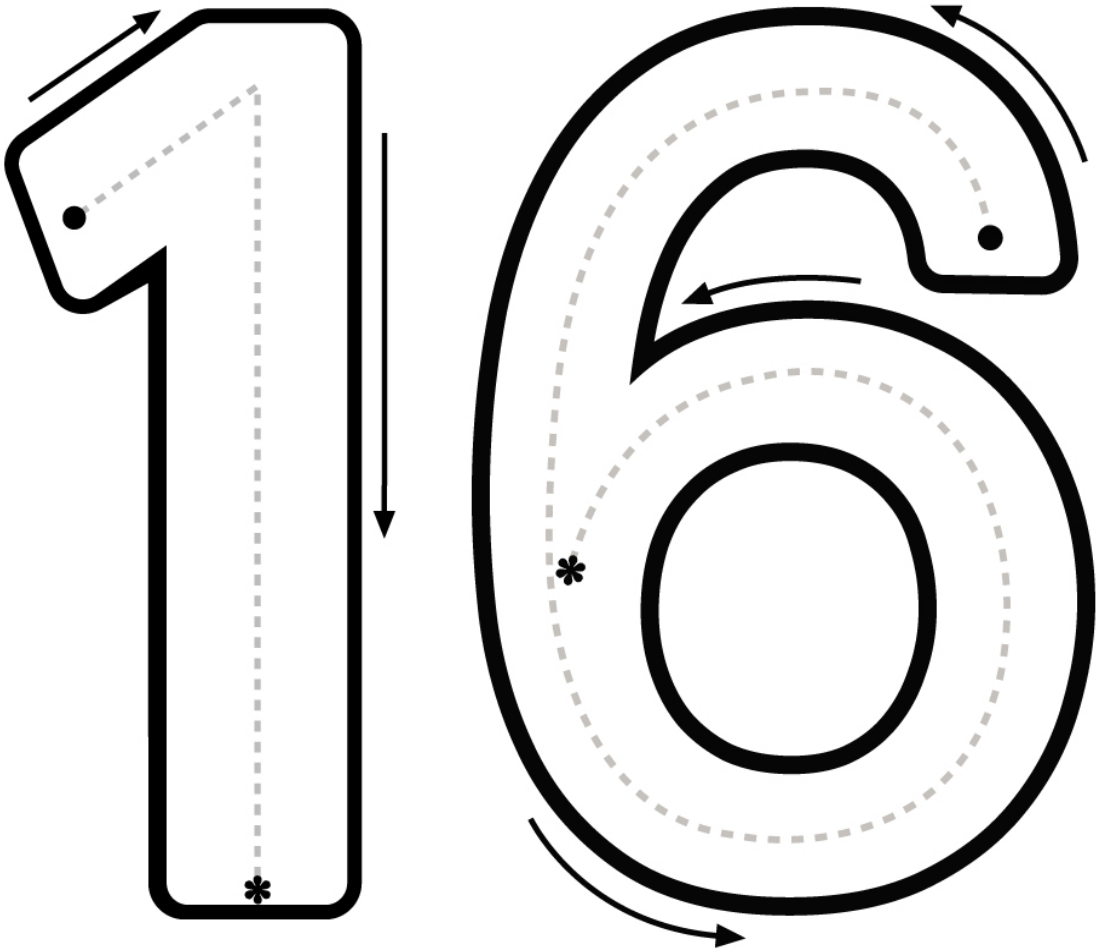

Verbalización: punto de partida subo diagonal y bajo vertical
Bajo curvo diagonal, círculo a la derecha, cierra.

Grafica muchos 16 alrededor y luego pinta el número.

Fecha:_____

.

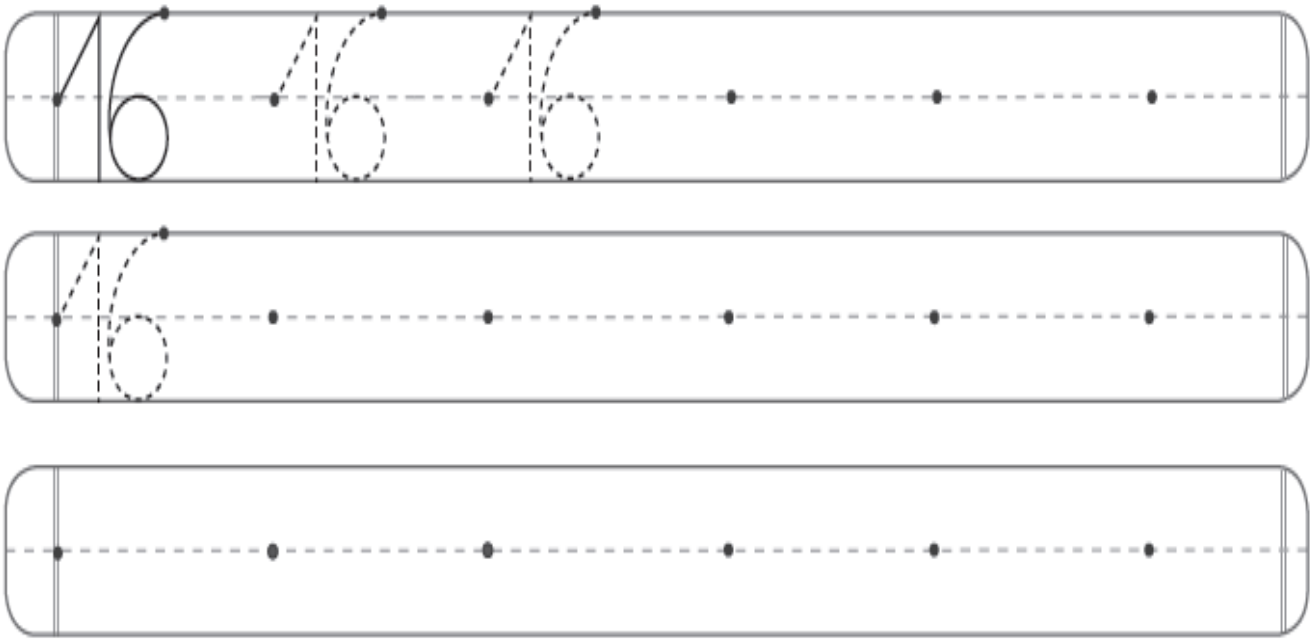

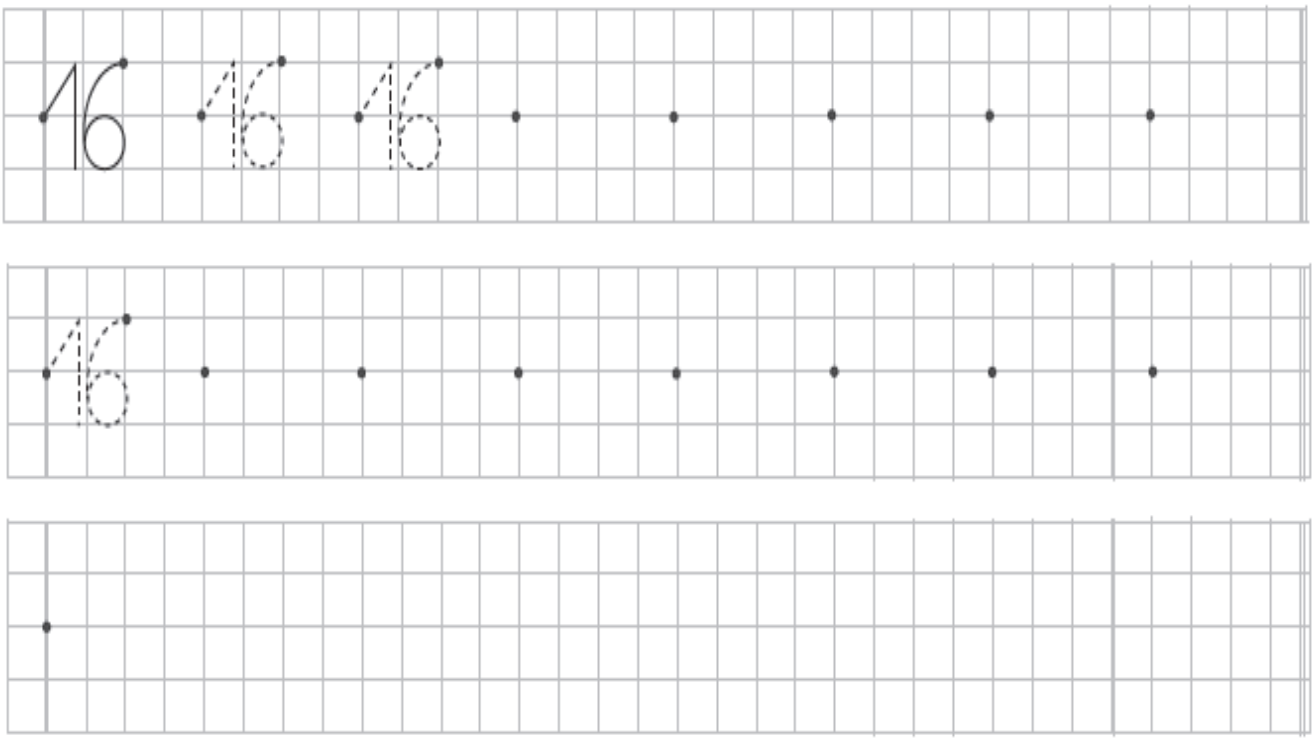

Grafica

Fecha:_____

Unidades y decenas.

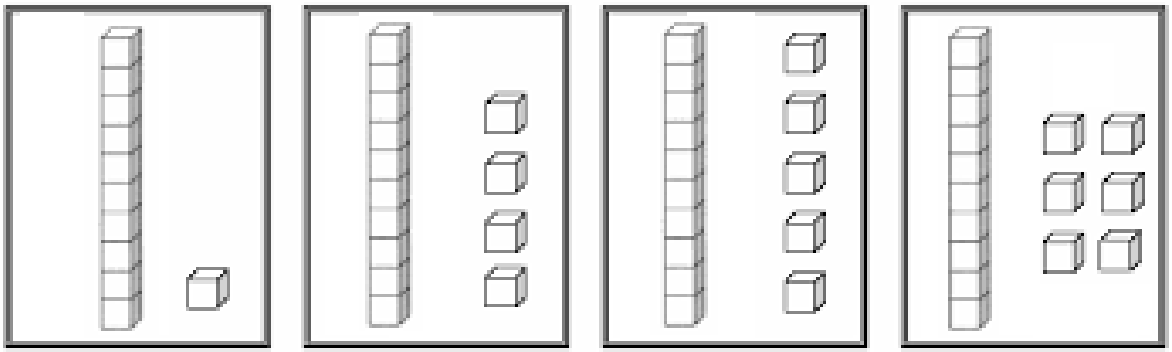

Escribe el número según las unidades y decenas

Ahora tu:

d	u
1	2

d	u
1	5

d	u
1	6

Fecha:_____

El rombo

Soy el
rombo.
Repasa mis
cuatro lados
y coloréame.

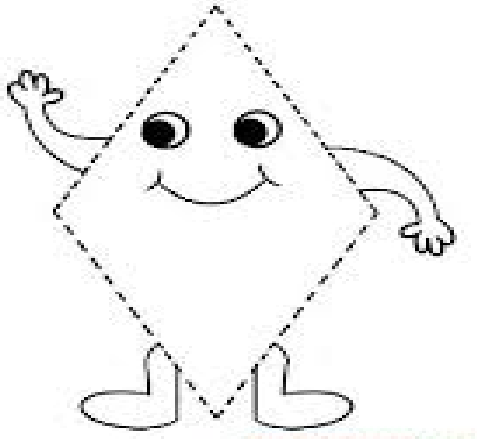

Completa el pez y luego colorea.

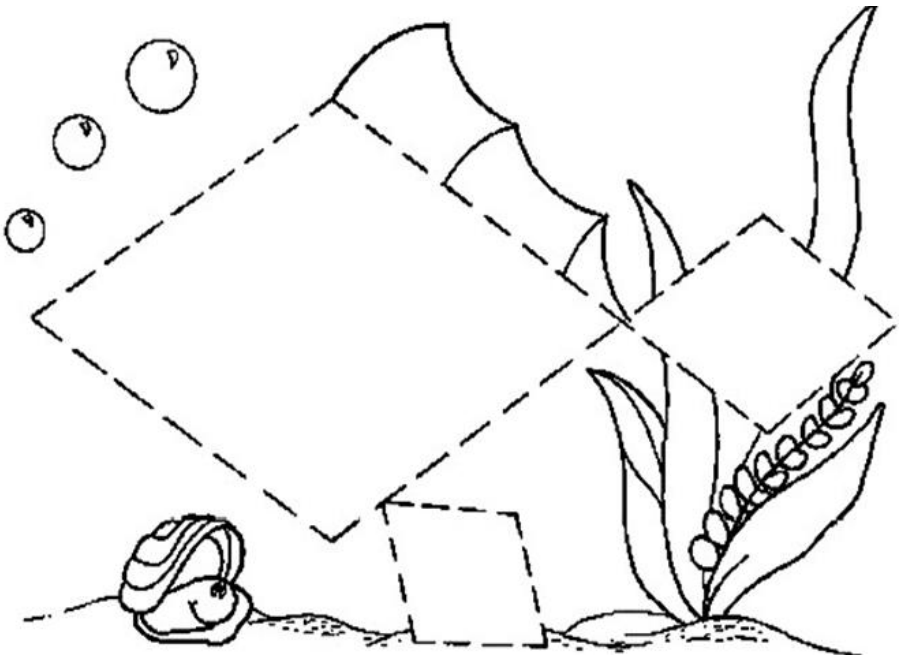

Fecha:_____

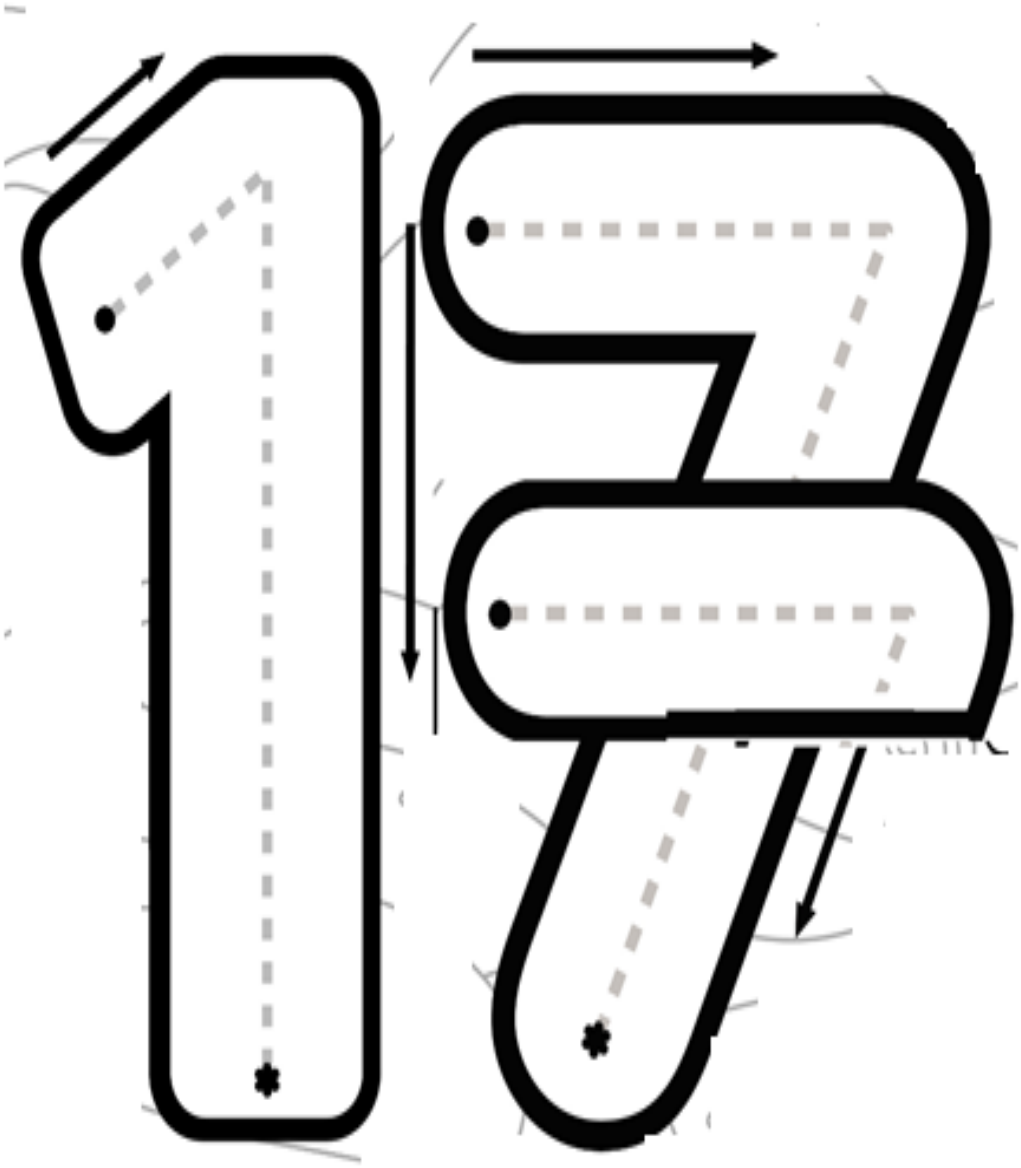

Verbalización: punto de partida, subo diagonal, bajo vertical
Avanzo recto a la derecha, bajo recto dos cuadrados.

Achura con líneas rectas.

Fecha:_____

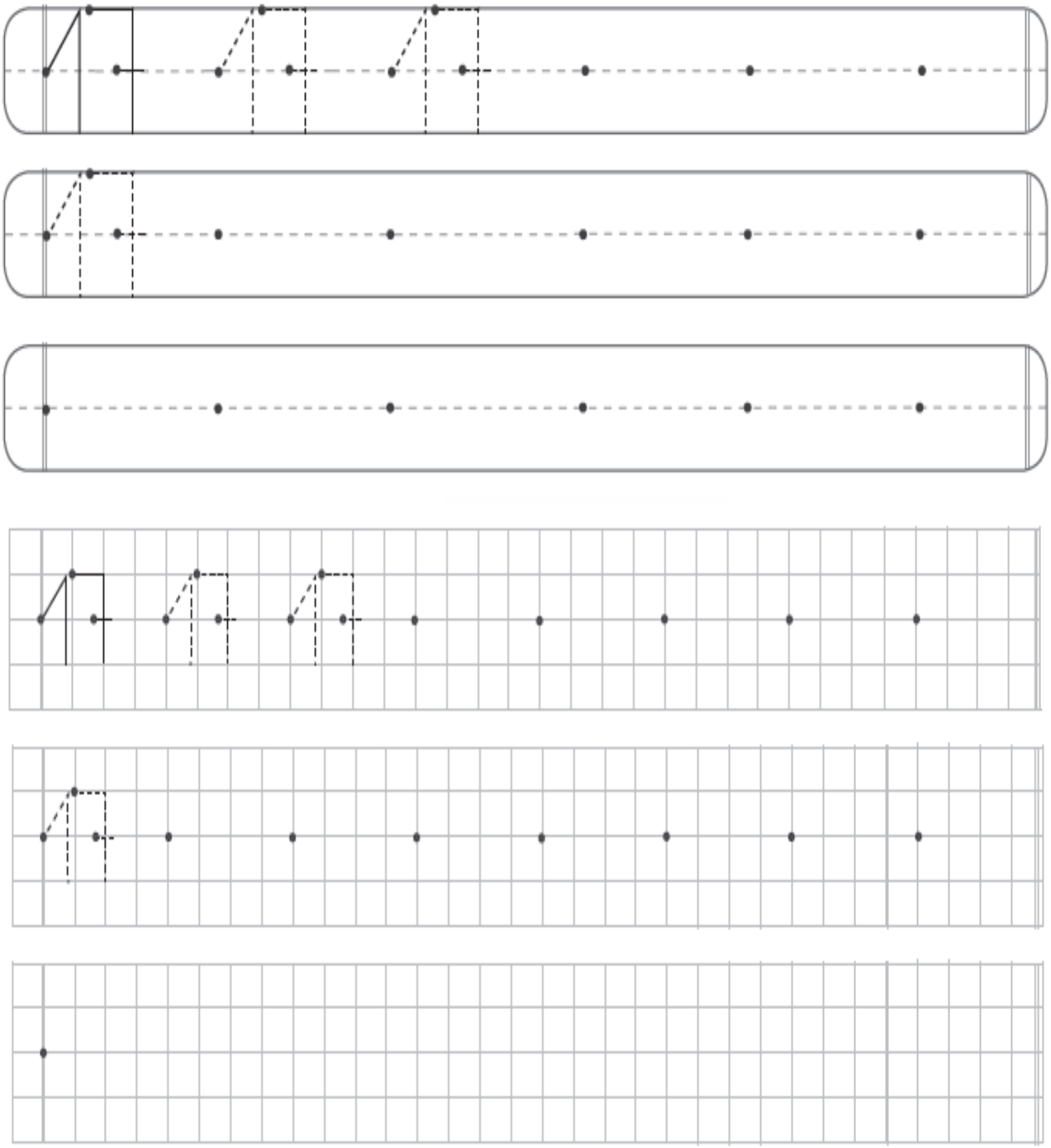

Grafica**:**

Fecha:_____

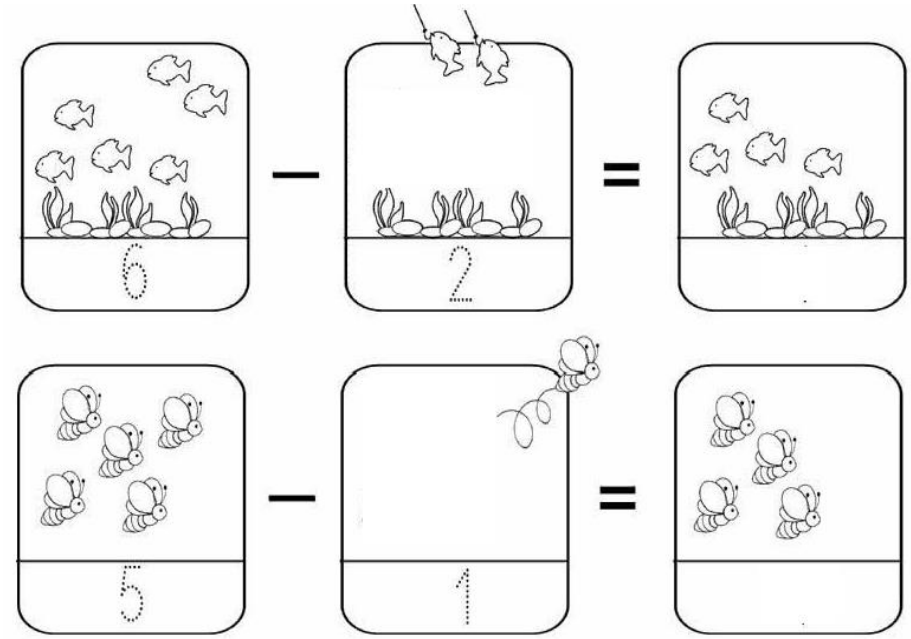

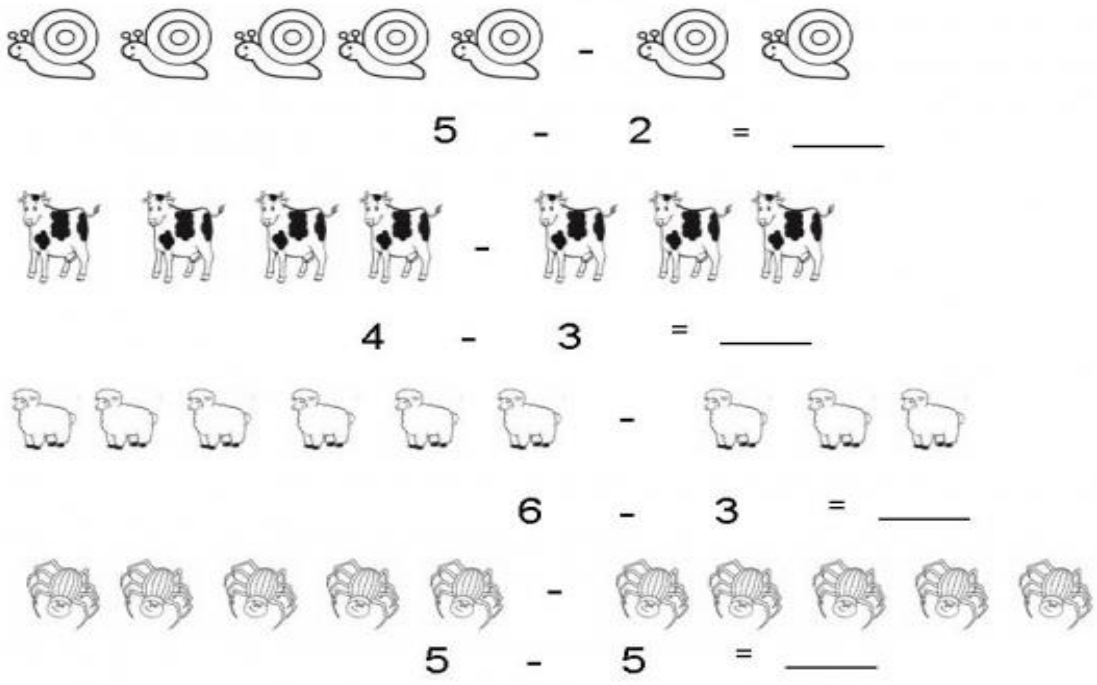

Resuelve:.

Fecha:_____

Resuelve.

6 - 4 =	9 - 3 =	8 - 1 =	7 - 6 =
9 - 8 =	4 - 2 =	7 - 4 =	9 - 1 =
6 - 5 =	7 - 1 =	9 - 5 =	8 - 6 =

9 - 5 =	5 - 2 =	8 - 6 =
4 - 3 =	7 - 6 =	9 - 2 =

Fecha:_____

Número 18

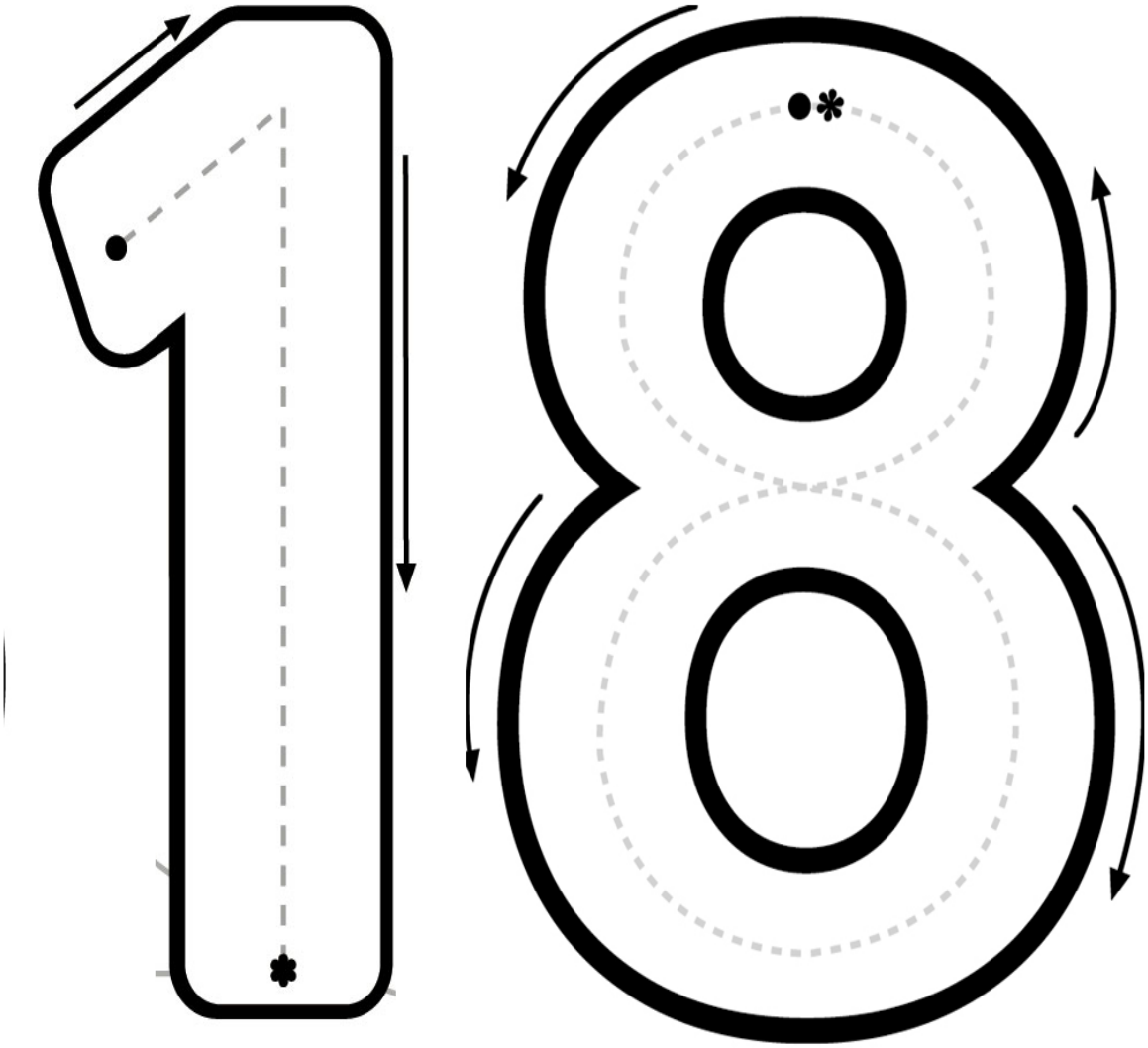

Verbalización: punto de partida, subo diagonal bajo línea recta,
Curva a la izquierda, doblo curvo a la derecha

Fecha:_____

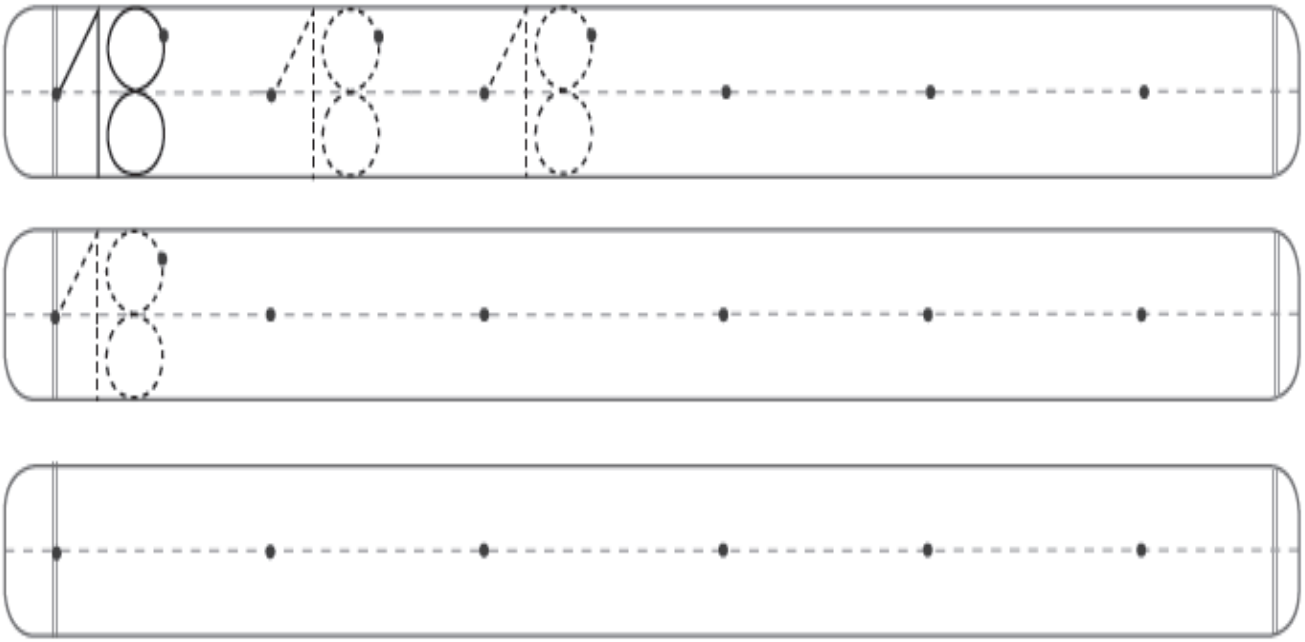

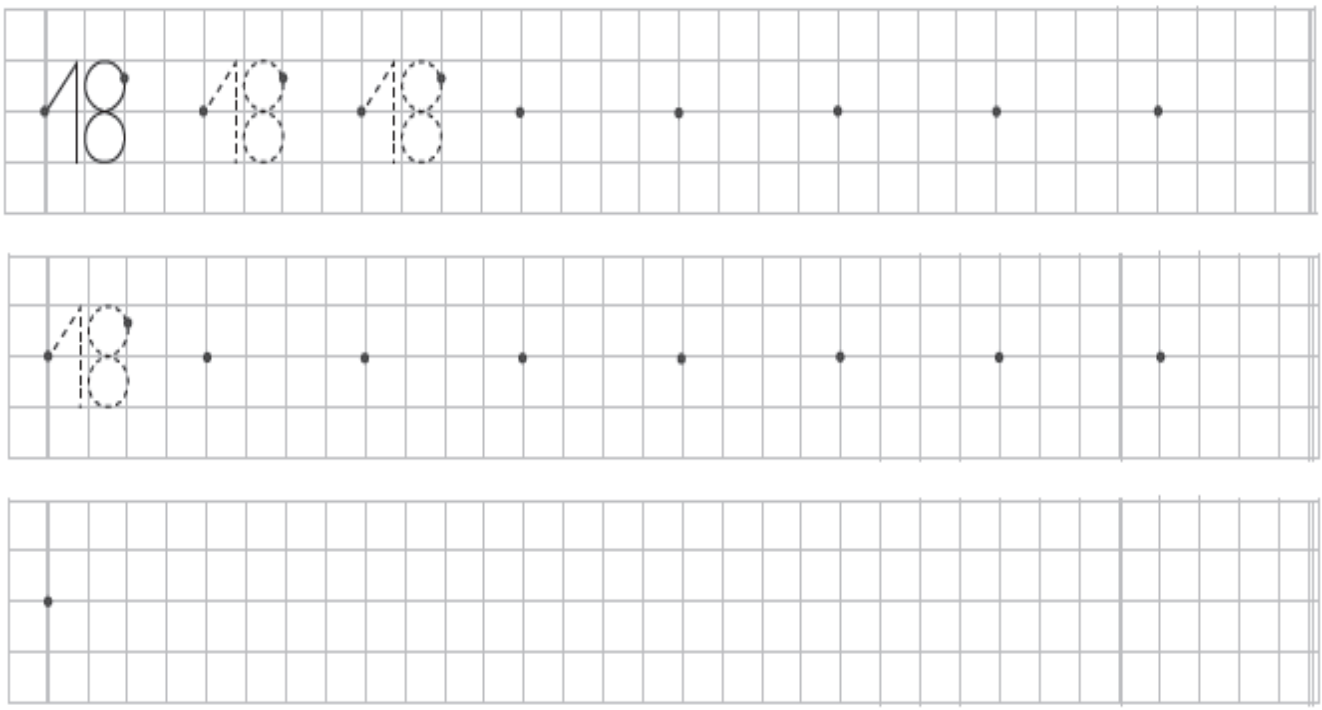

Grafica

Fecha:_____

Número 19

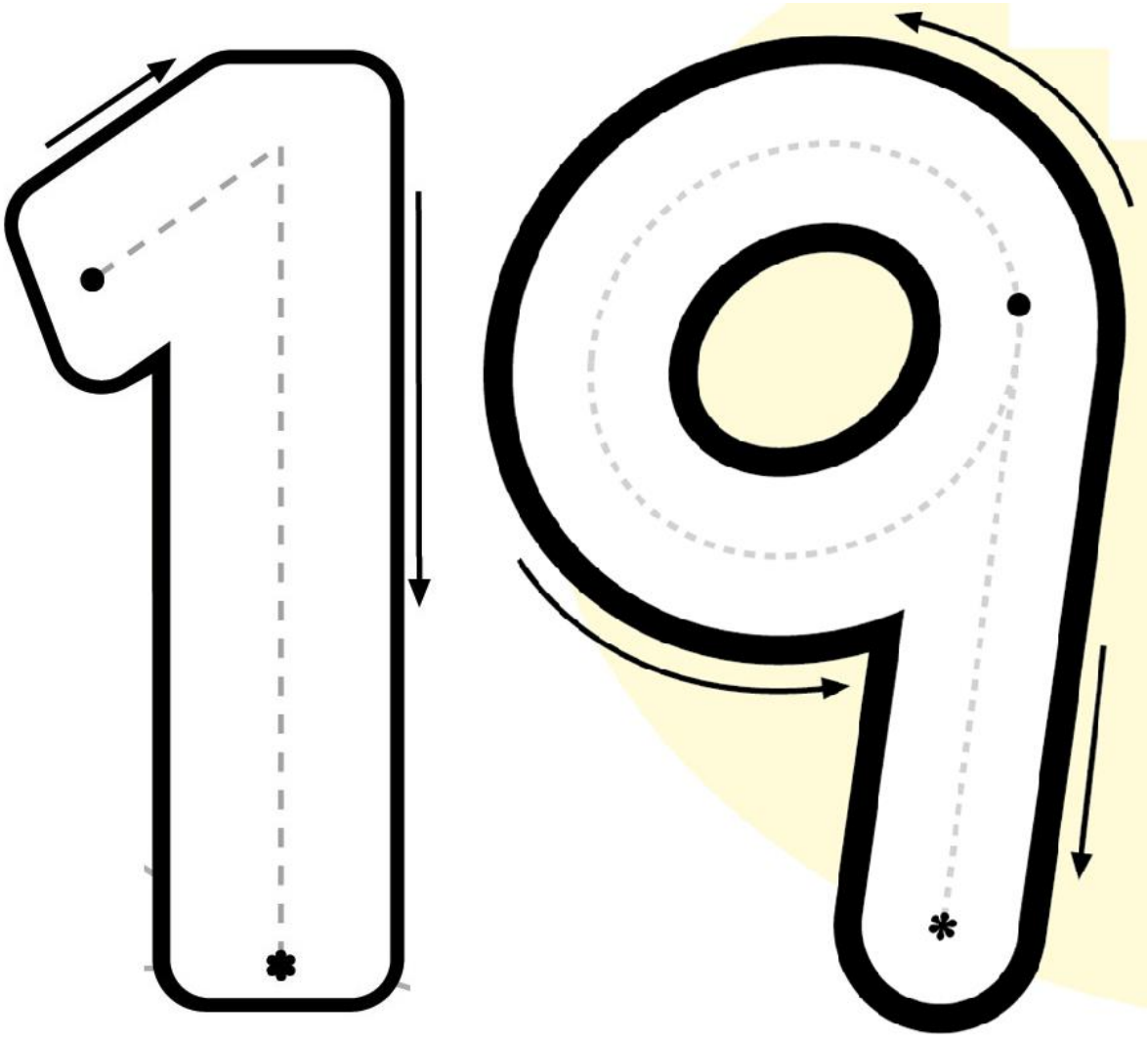

Verbalización: Punto de partida, subo diagonal, bajo recto vertical
Línea curva a punto de inicio, bajo recto vertical dos cuadrados.

Rellena con muchas x de colores.

Fecha:_____

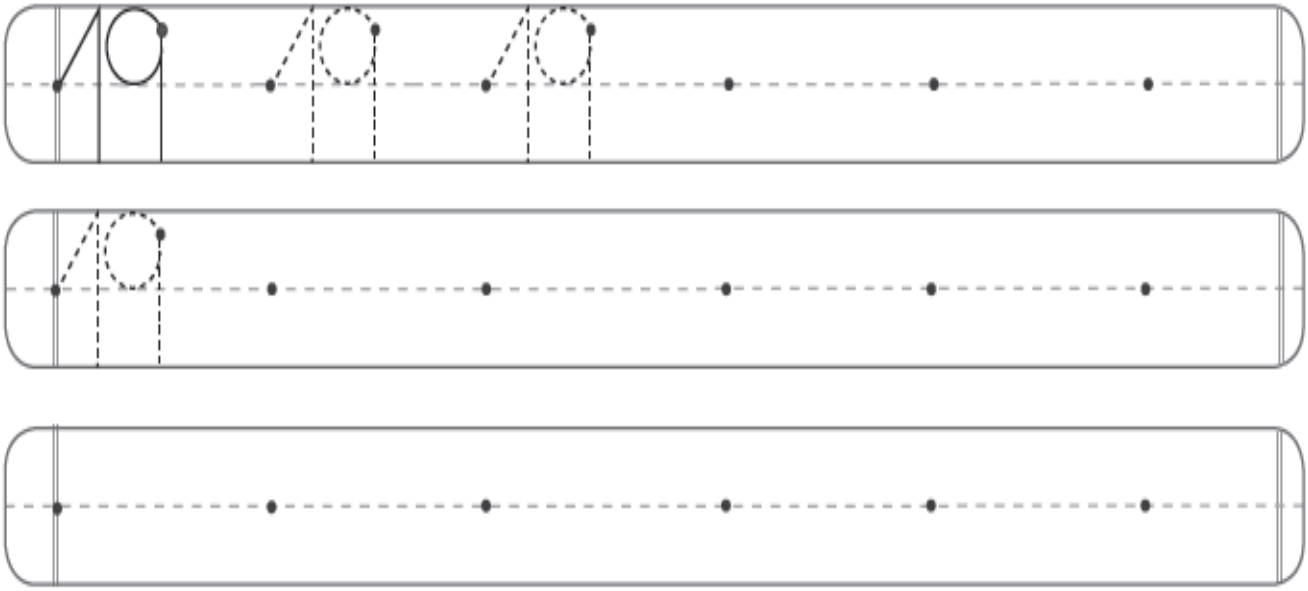

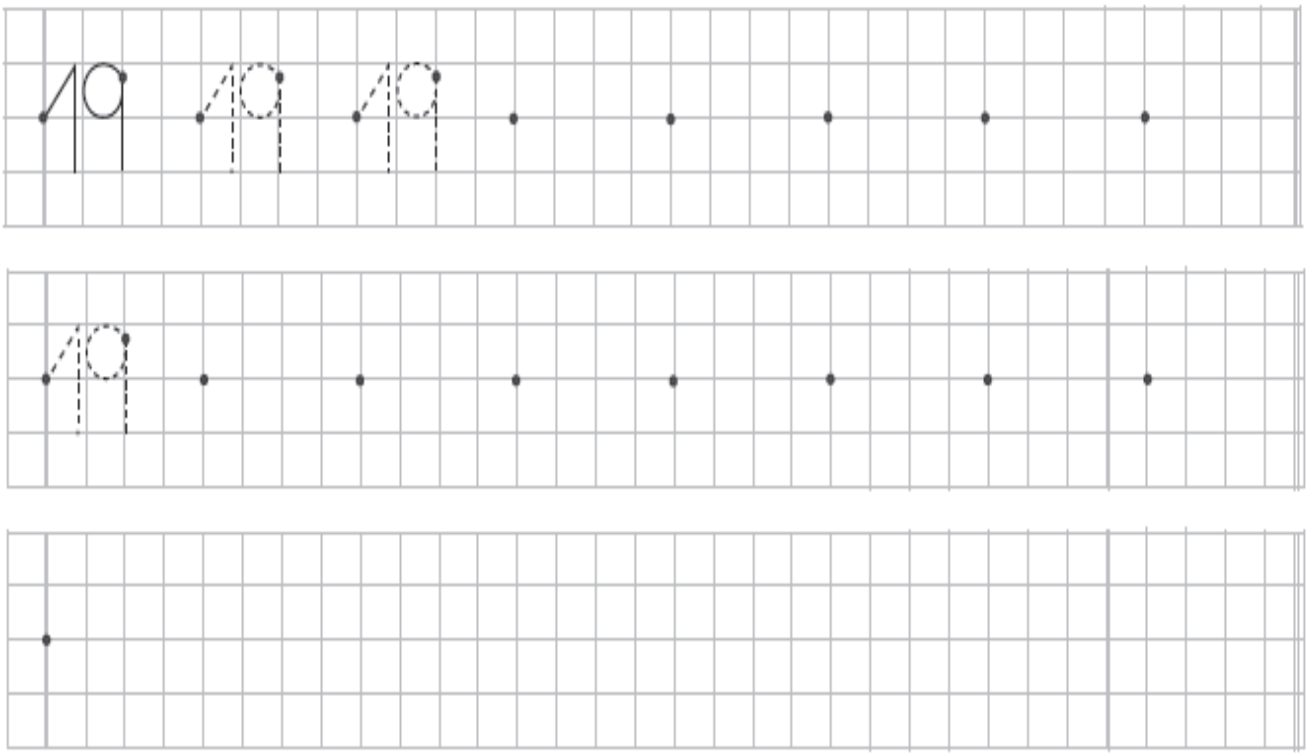

Grafica.

Fecha:_____

Número 20

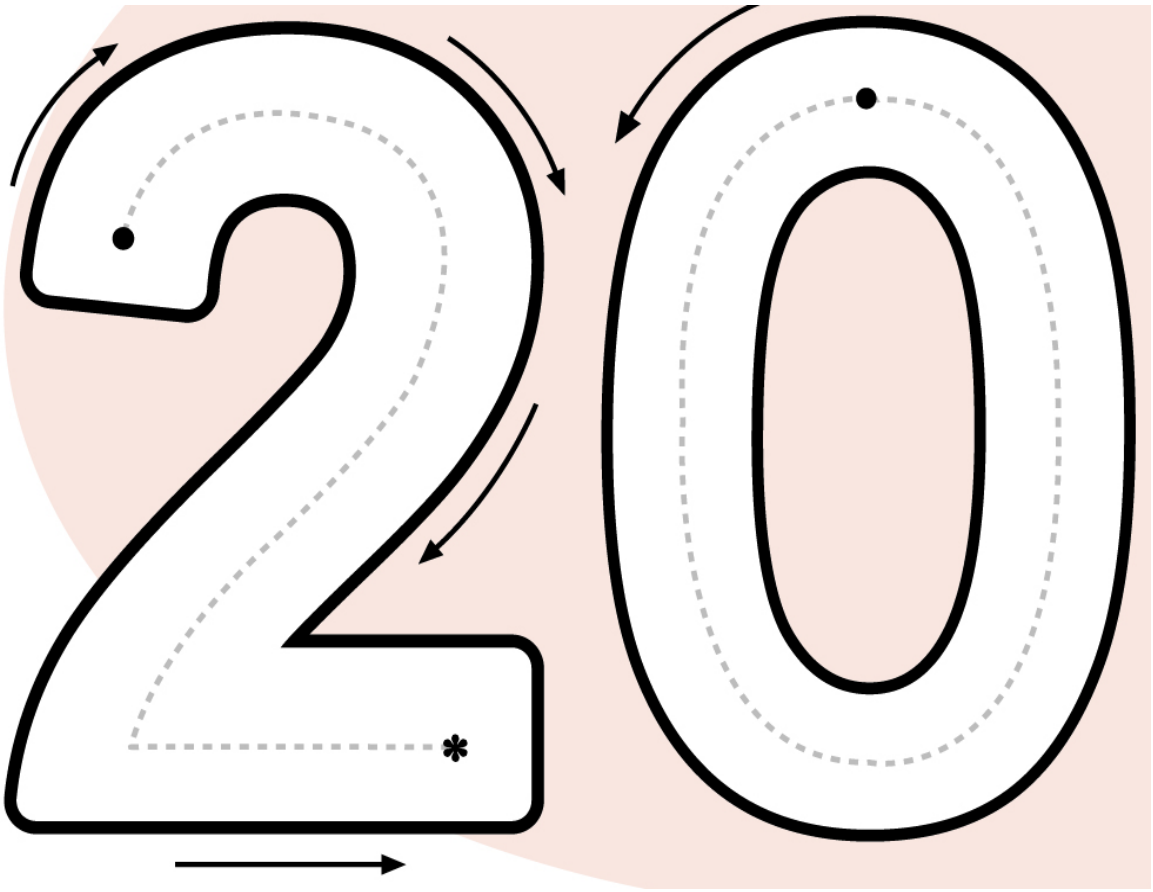

Verbalización: punto de partida bajo diagonal, y línea recta horizontal.
Línea curva en dos cuadrados, me devuelvo hasta el punto de inicio.

Rellena con papel rasgado.

Fecha:_____

Grafica

20 20 20

20

20 20 20

20

Fecha:_____

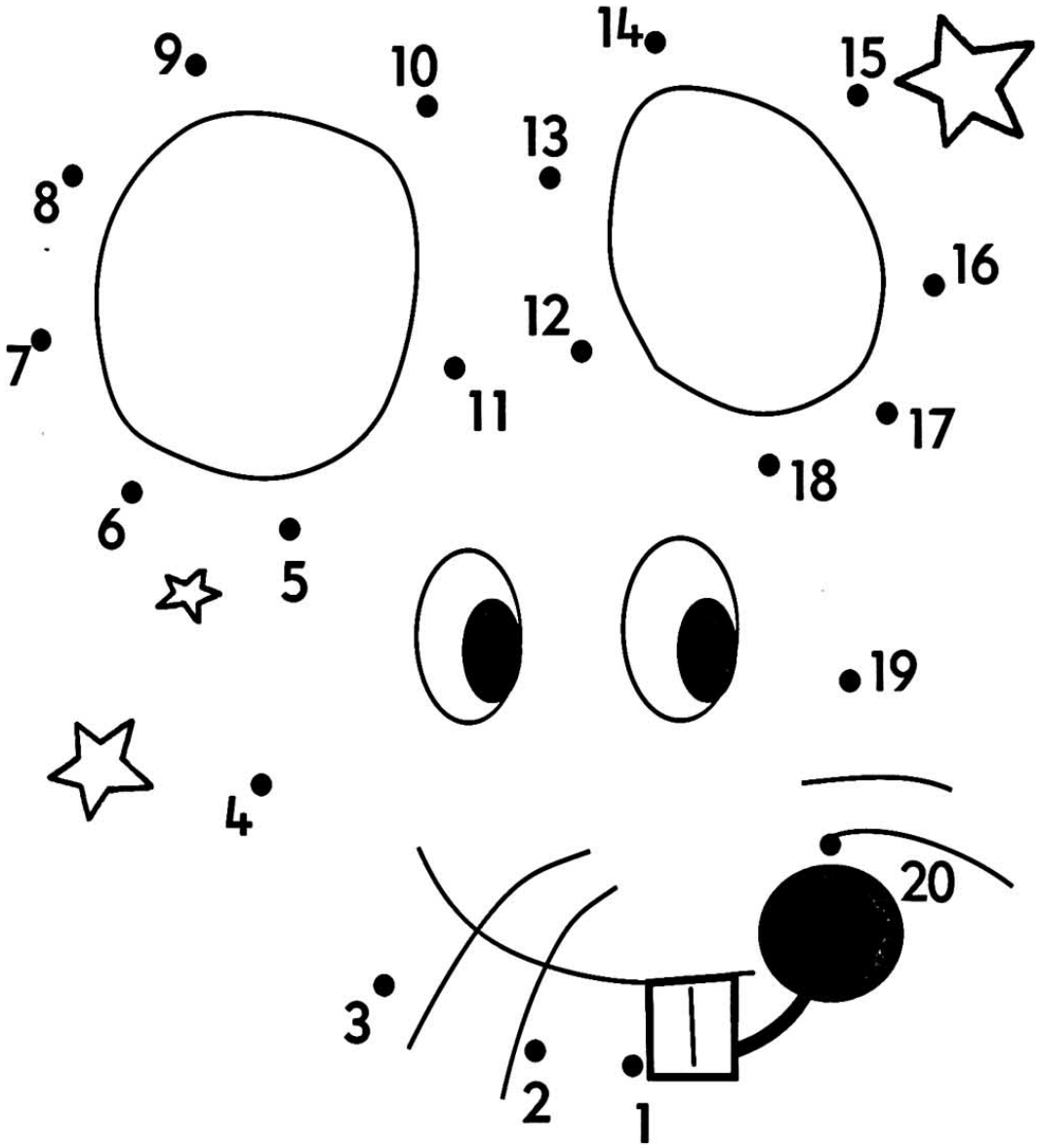

Une con lineas los números del 1 al 20, luego pinta.

Fecha:_____

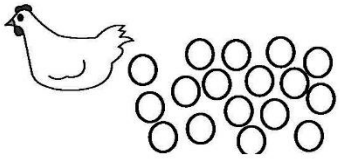

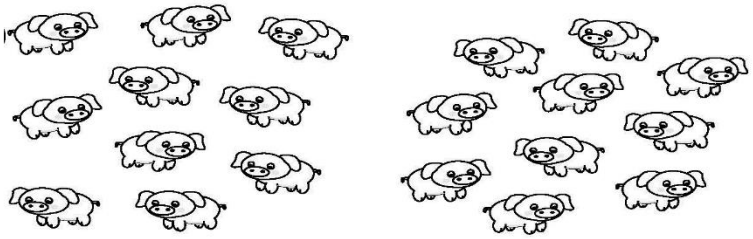

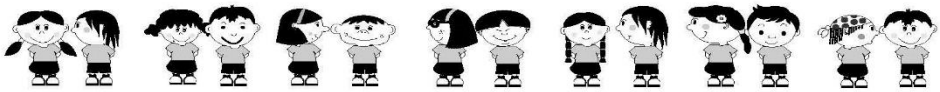

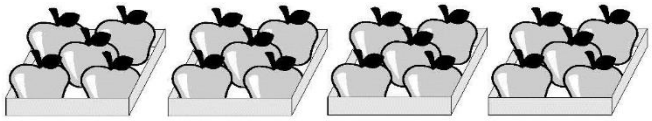

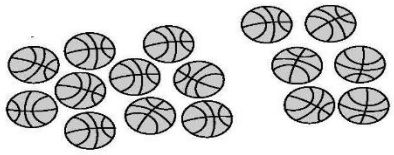

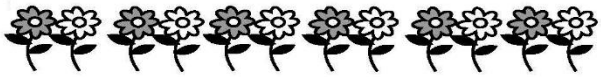

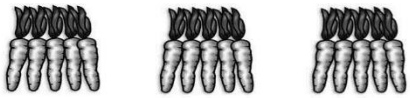

Cuenta y escribe el número.

Fecha:_____

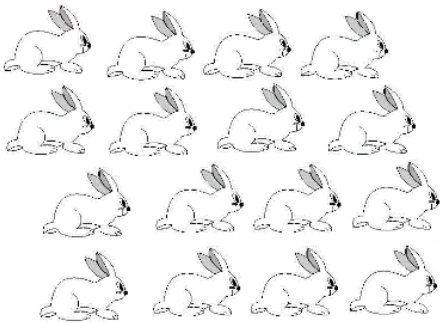

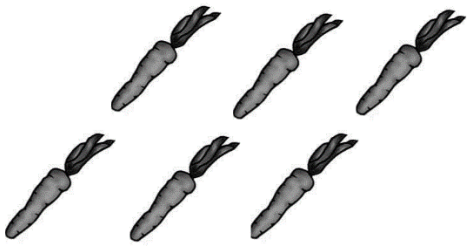

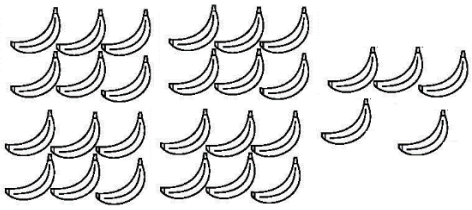

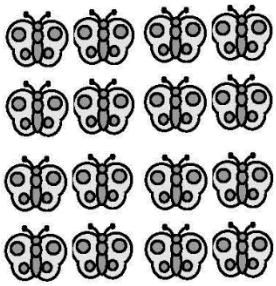

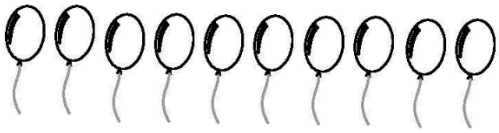

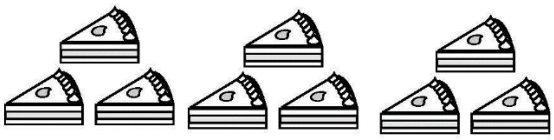

Cuenta y escribe el número.

Fecha:_____

Tareas

Fecha	Páginas	Fecha	Páginas