EL CAMINO DEL APRENDIZAJE

PENSAMIENTO MATEMÁTICO

Kínder

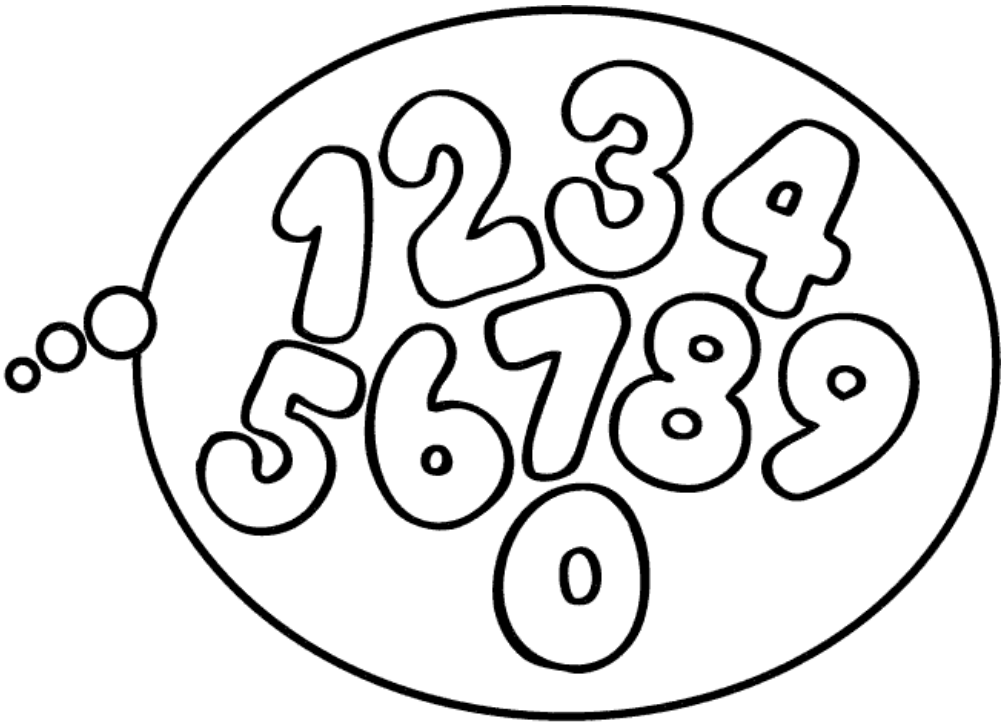

Nombre:_____**Curso:** _____

Índice

Vocabulario visual..... 3

Nociones espaciales..... 4 - 7

Lateralidad..... 8 - 10

Patrones..... 11 - 13

Seriación..... 14 - 15

Números..... 16 - 75

Suma..... 75 - 79

Resta..... 80 - 82

Antecesor y sucesor..... 83 - 85

Signo mayor y menor..... 86 – 89

Figuras geométricas..... 90 - 94

Vocabulario Visual

Con el apoyo de tu familia podrás saber que significan estos símbolos que te ayudarán a comprender y sobrellevar tus quehaceres diarios.

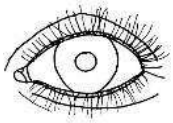	**Observar**
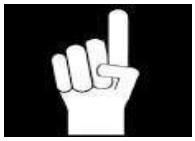	**Dedo índice**
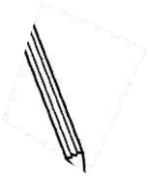	**Graficar**
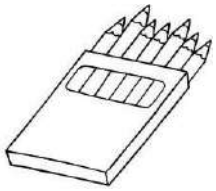	**Colorear**
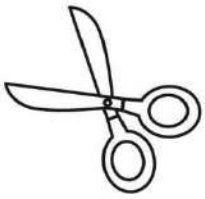	**Recortar**
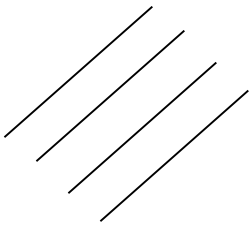	**Achurar**

Nociones espaciales

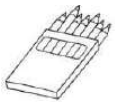

Colorea las gallinas que se encuentran **debajo.**

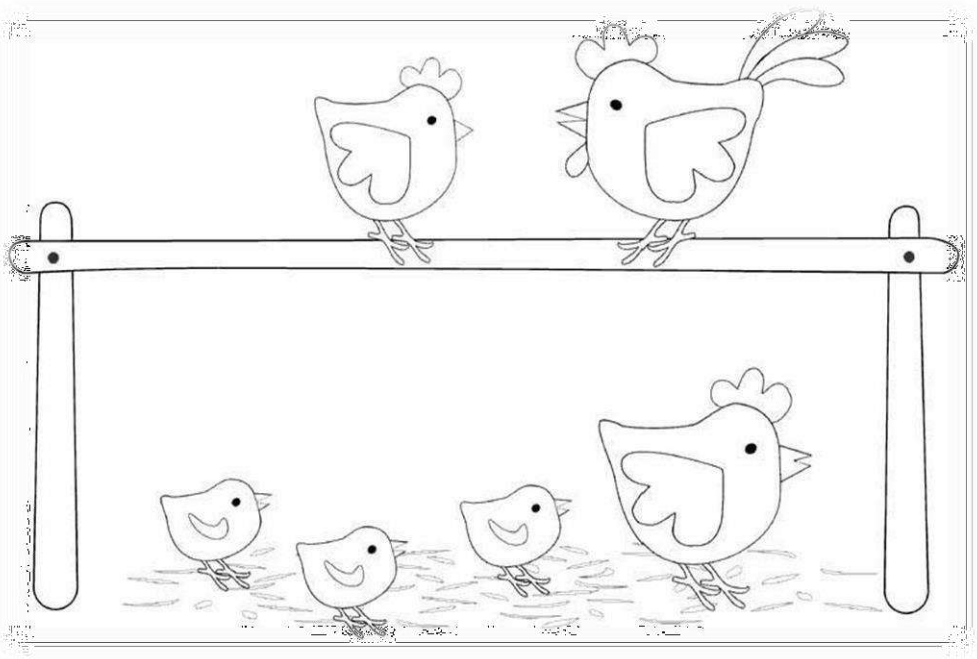

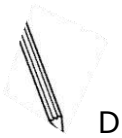

Dibuja 3 manzanas **debajo** del árbol.

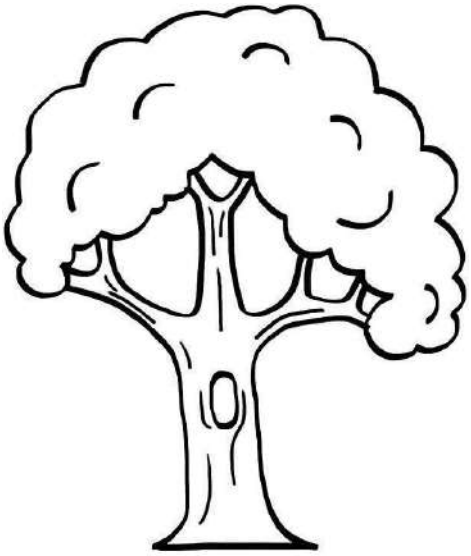

Fecha:_____

Colorea el gato que está **encima** de la silla.
Dibuja una pelota **debajo** de la mesa.
Encierra en un círculo el gato que está **debajo** de la silla

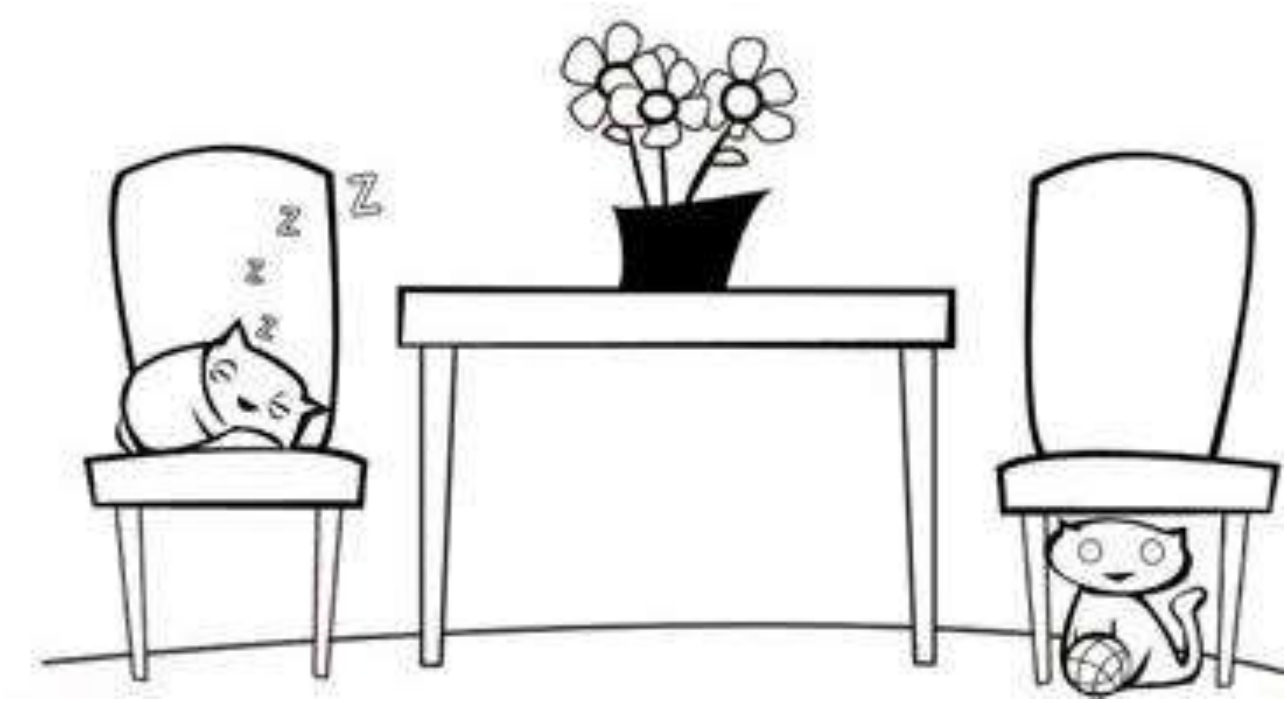

Marca con una x las pelotas que están **encima** de la mesa.

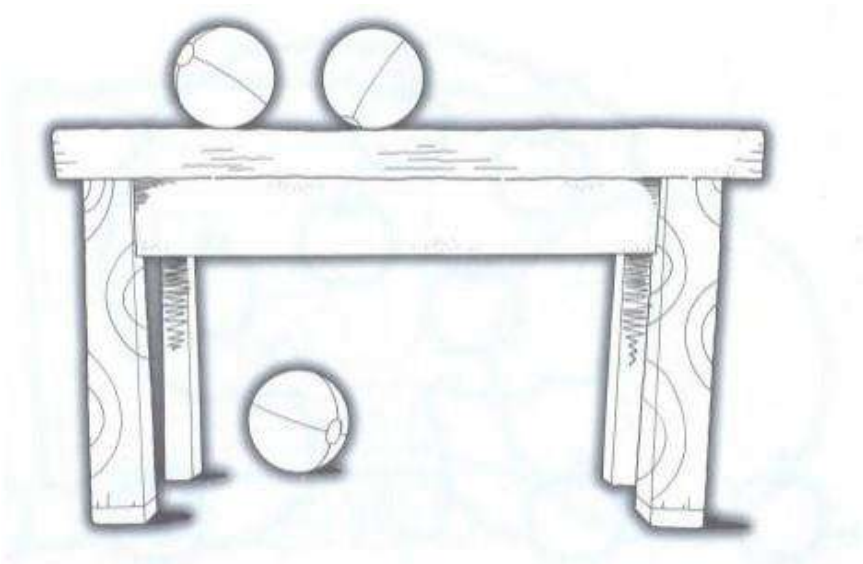

Fecha: _____

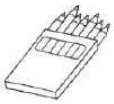

Colorea los peces que están **dentro** de la pecera.

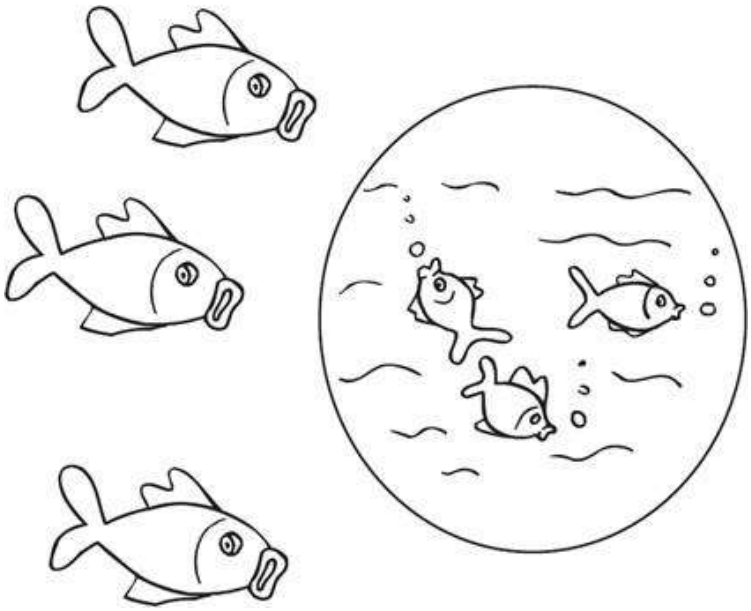

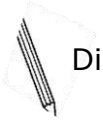

Dibuja un perro **fuera** de la casa.

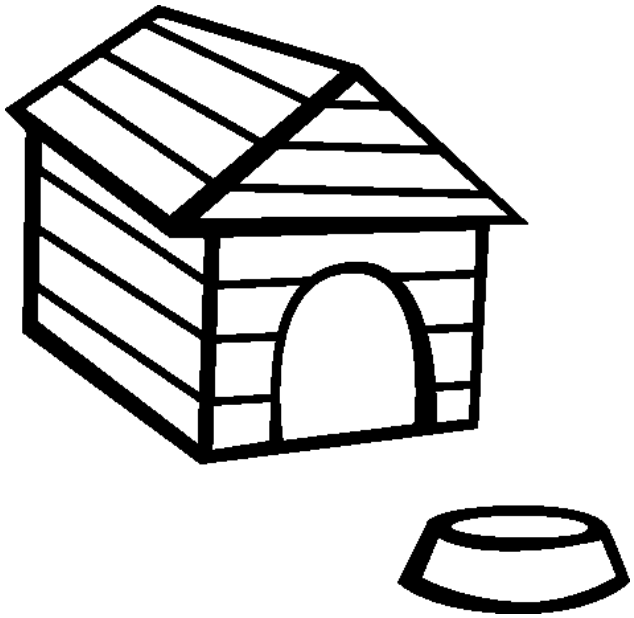

Fecha: _____

Dibuja una flor **entre** la carita feliz y el corazón.

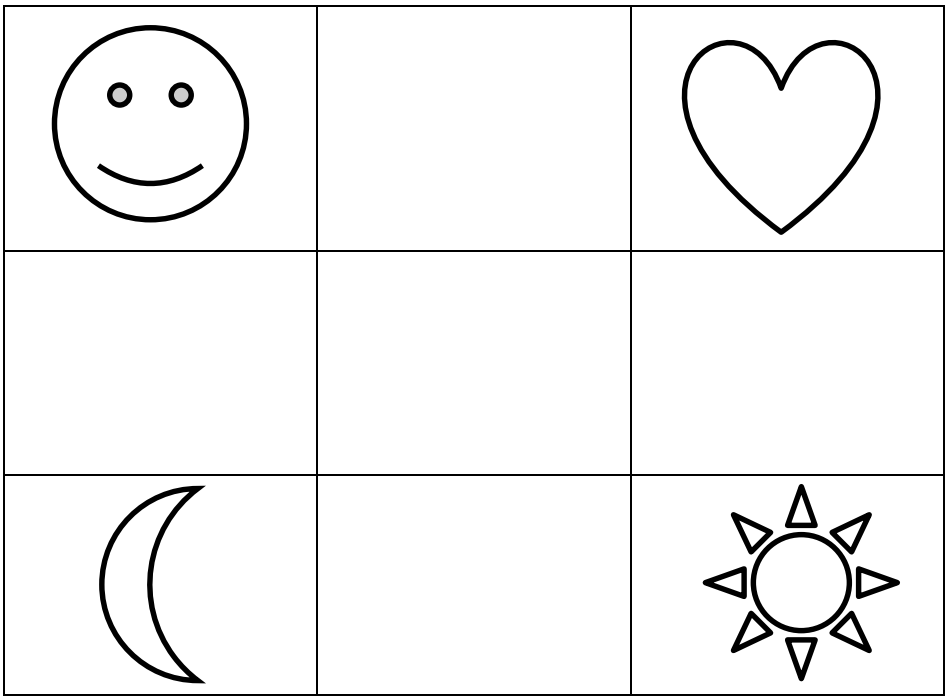

Dibuja una pelota **entre** el sol y la luna.

Dibuja una pelota **dentro** de la caja.

Dibuja una un vaso **encima** de la caja

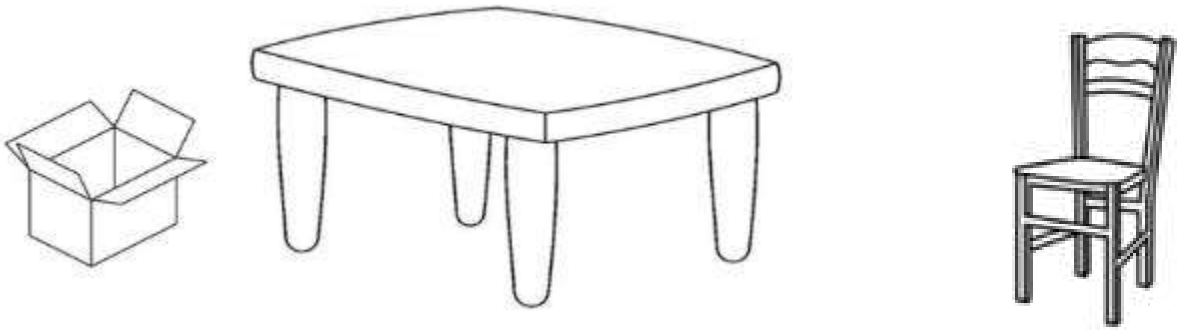

Dibuja un niño **entre** la silla y la mesa.

Lateralidad

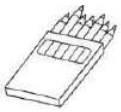

Colorea de color rojo la mano derecha y de color verde la mano izquierda.

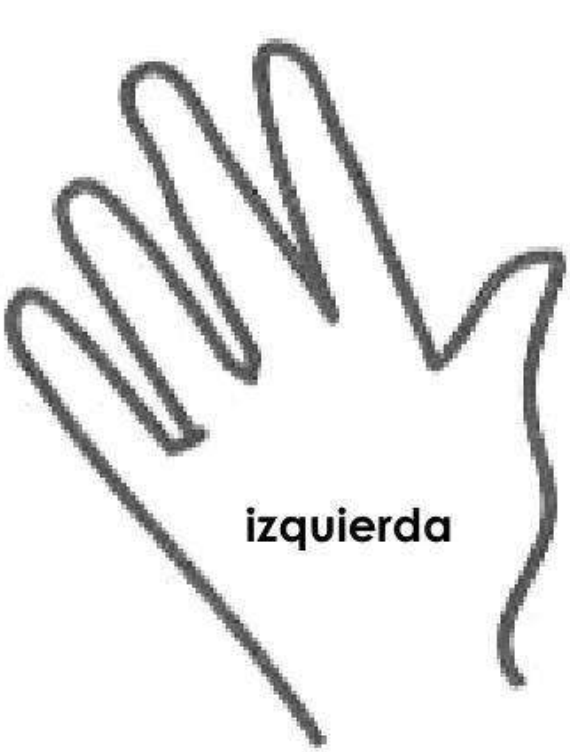

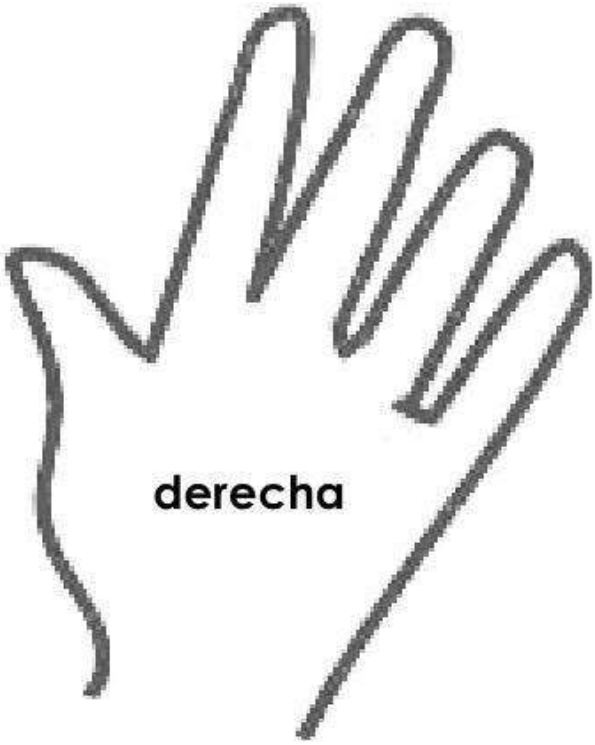

Fecha: _____

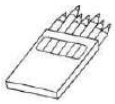

Colorea las fechas que van hacia la derecha.

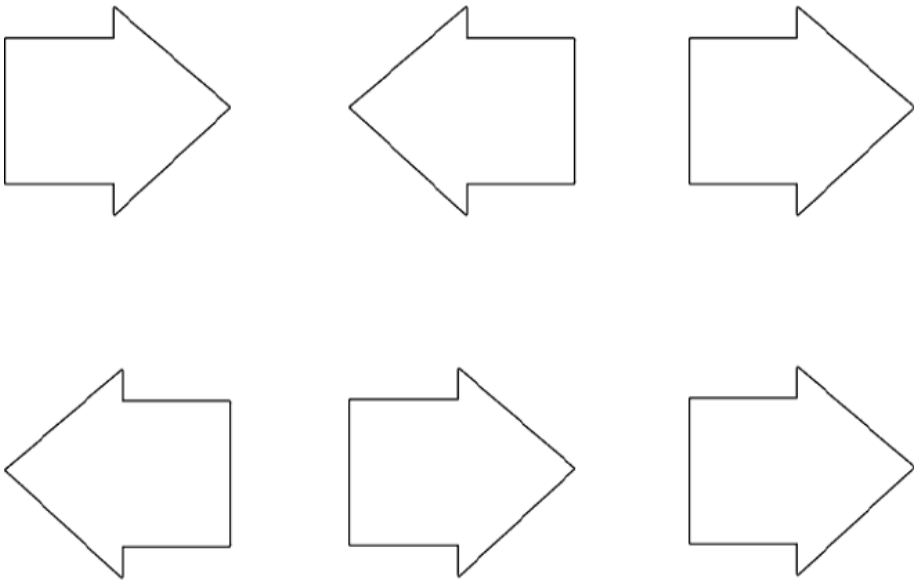

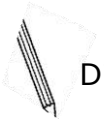

Dibuja fechas que van hacia la izquierda.

Fecha: _____

7

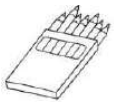

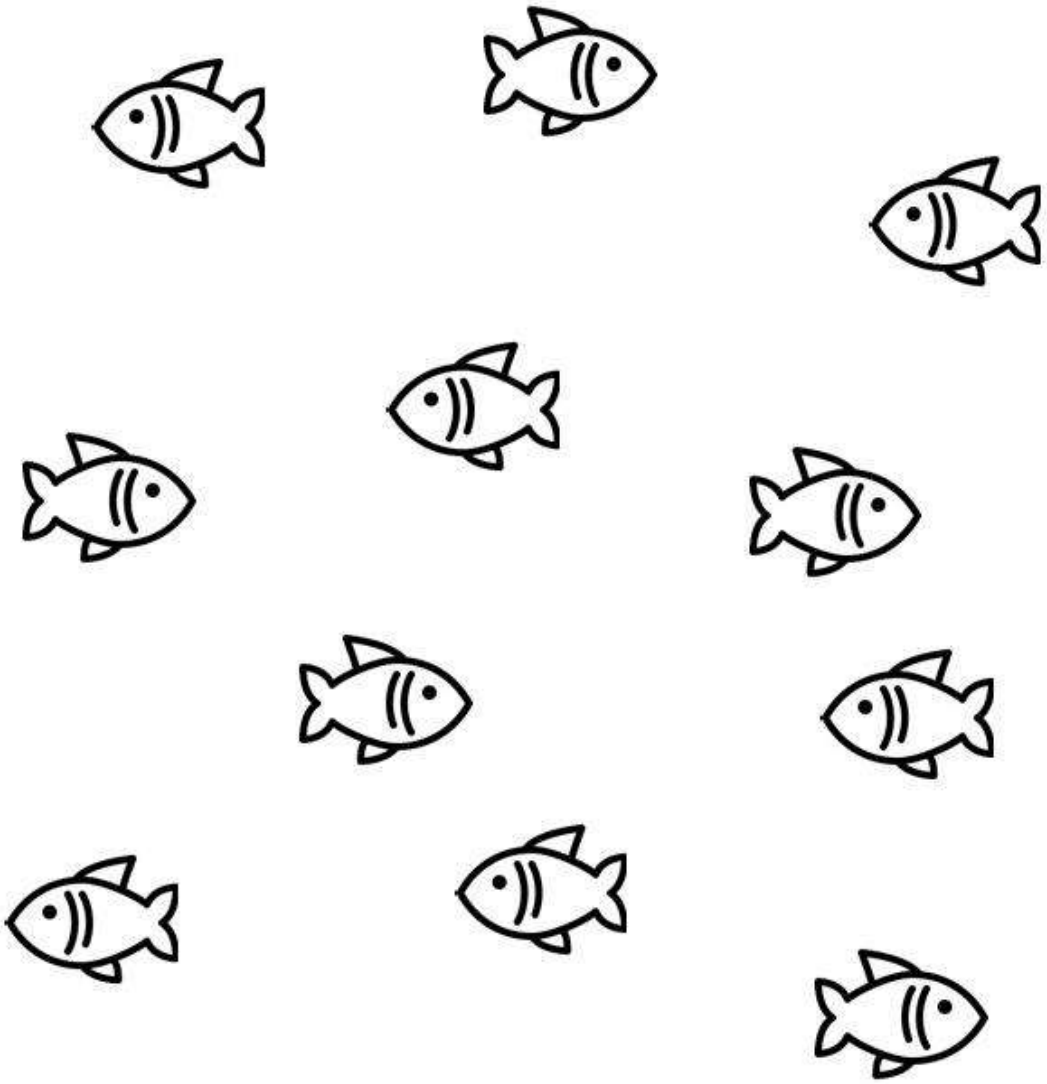

Colorea de color rojo los peces que nadan hacia la **izquierda**
Colorea de color amarillo los peces que nadan hacia la **derecha**

Fecha: _____

Patrones

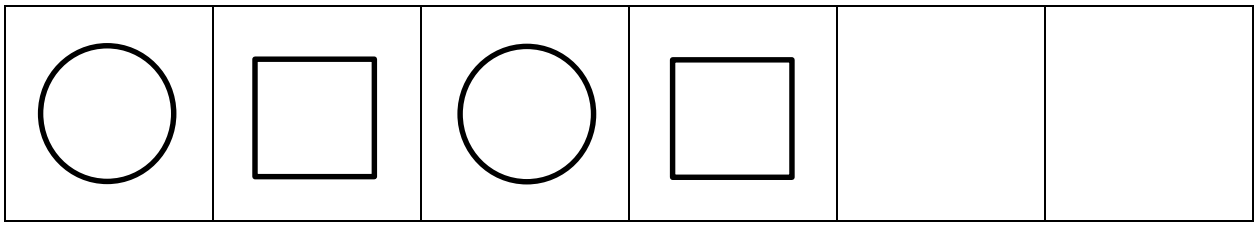

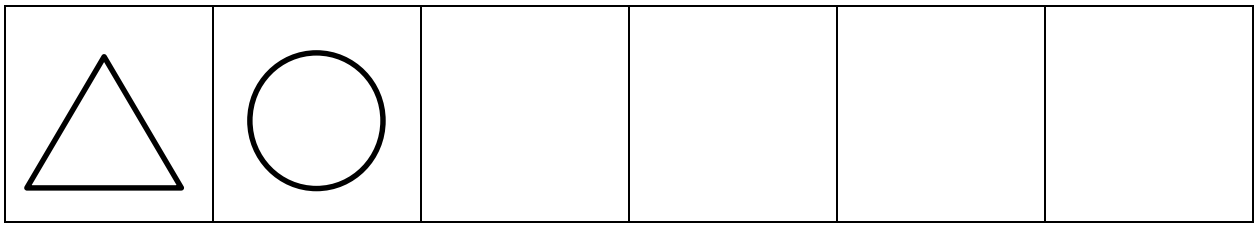

Continúa el patrón AB, dibujando los elementos que faltan.

Crea un patrón con AB los siguientes elementos: 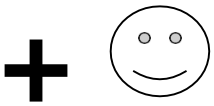

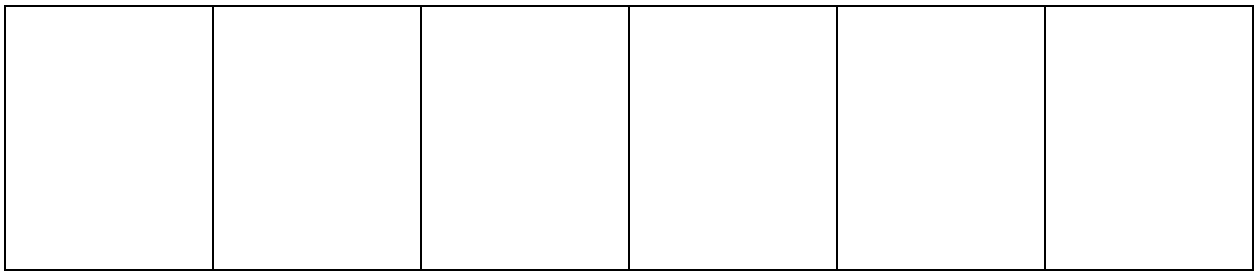

Fecha: _____

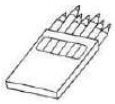

Colorea la cuncuna utilizando un patrón AB

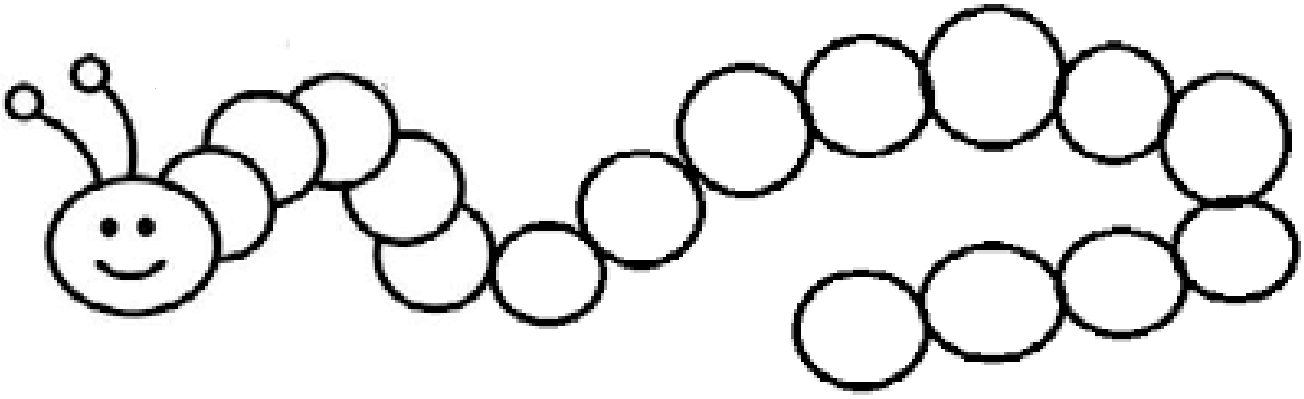

Crea un patrón AB de color usando papel lustre

Fecha: _____

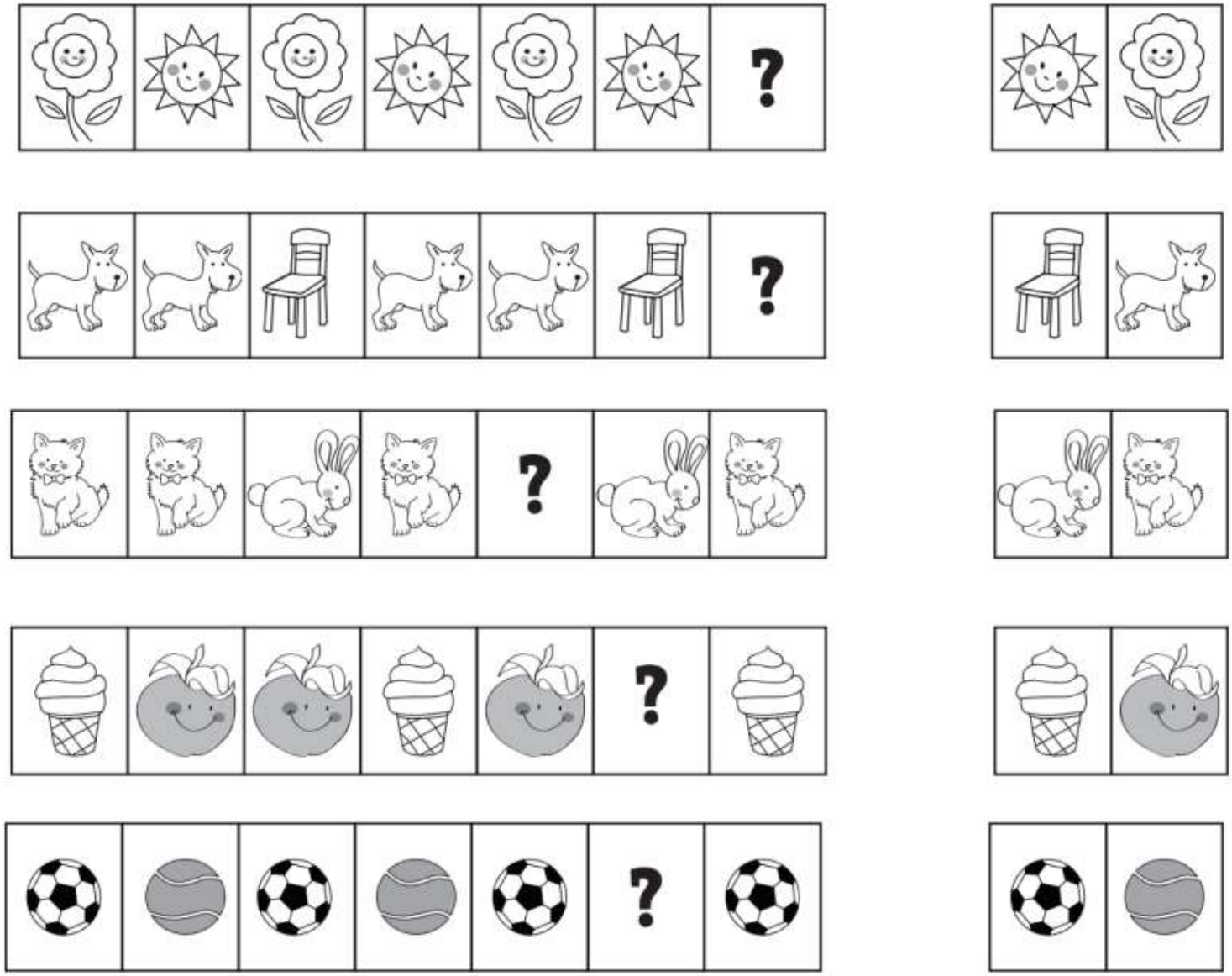

Marca con una X la figura que falta en cada serie de patrón AB, AAB y ABB.

Fecha: _____

Seriación

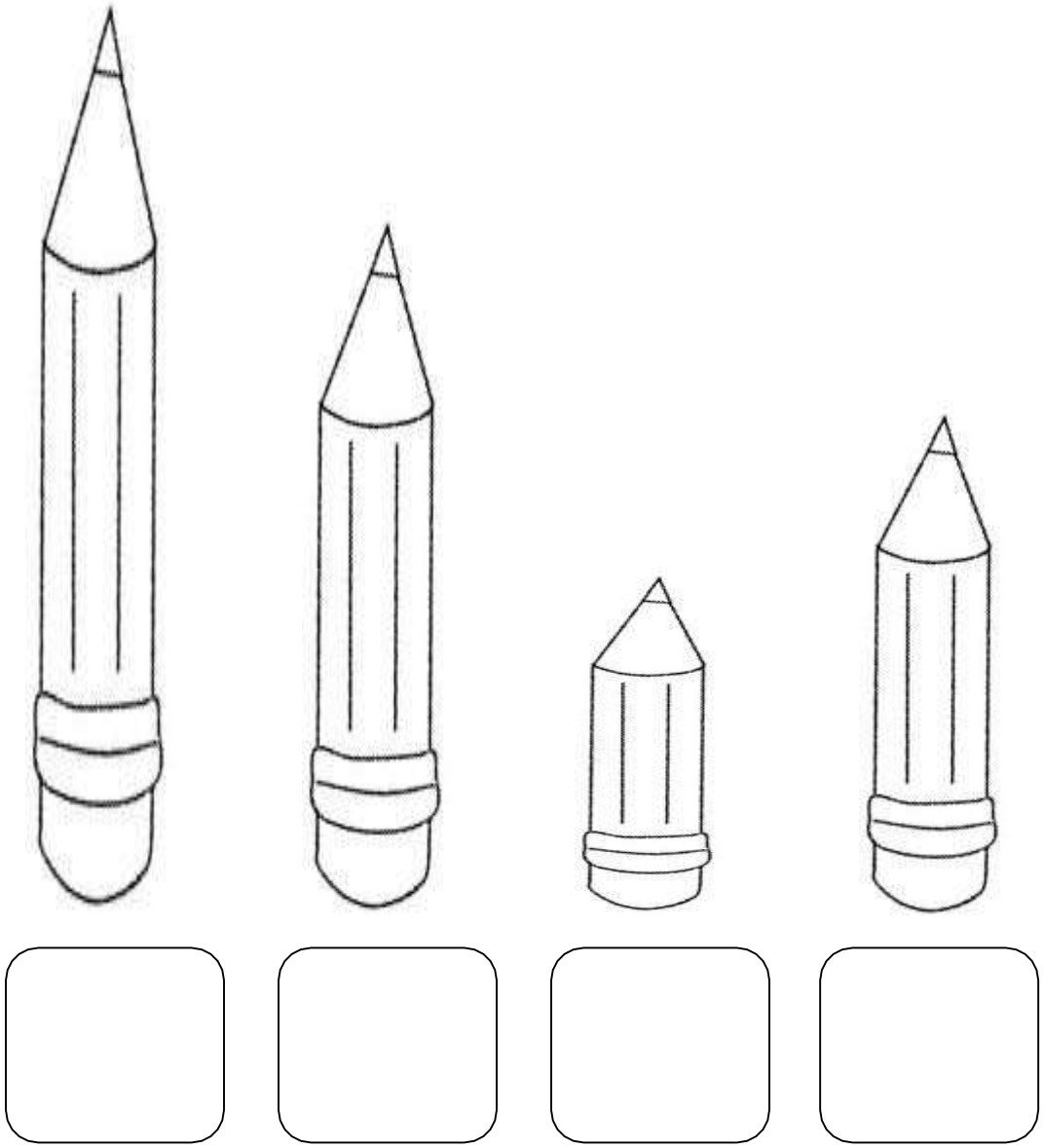

Observa con atención los lápices y numéralos desde el más corto al máslargo. Colorea

Fecha:_____

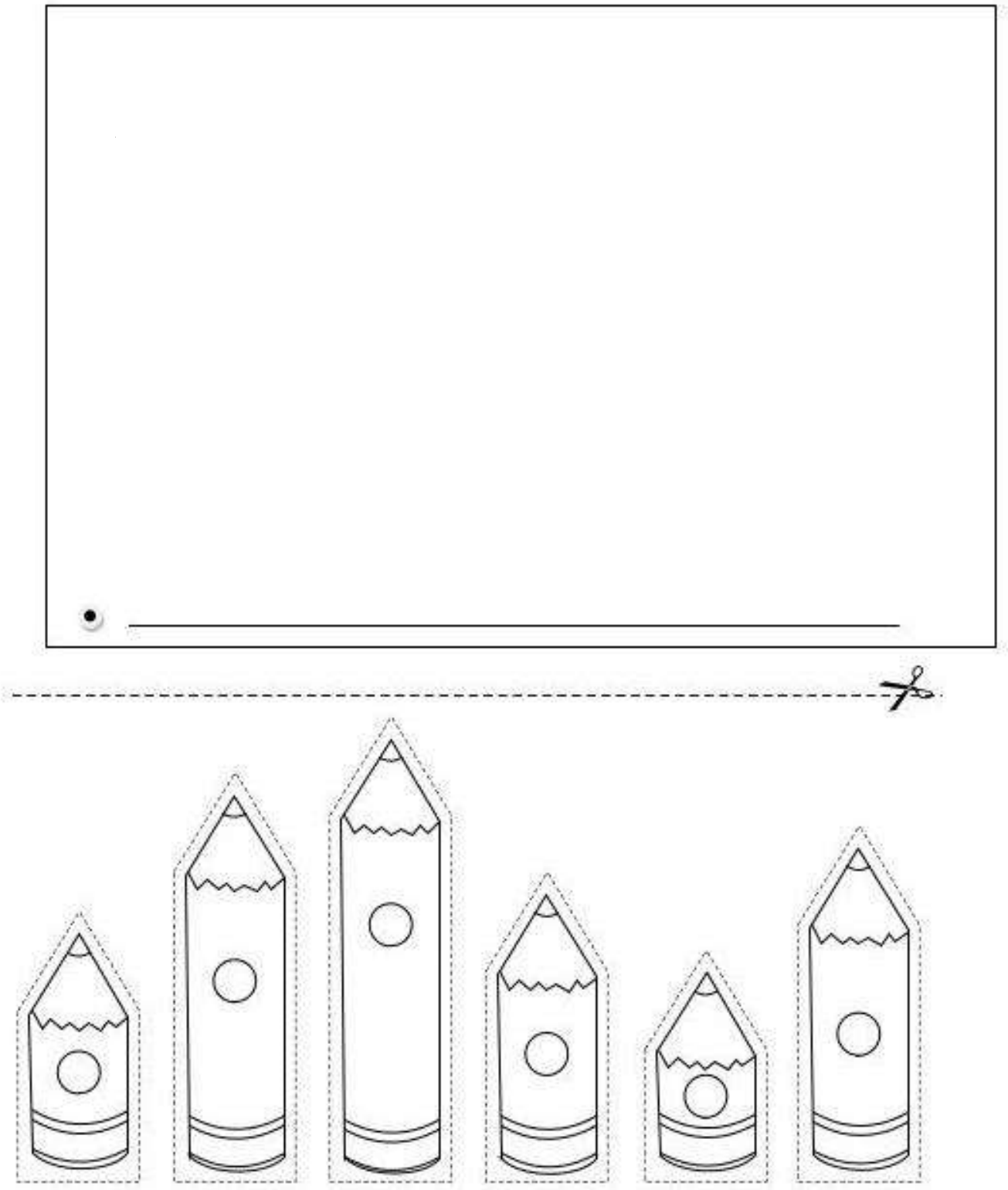

Observa y recorta las imágenes, luego ordénalas desde el más pequeño al más grande

Te invito a conocer el mundo de los números.

Número 1

Verbaliza los movimientos: punto de partida, subo diagonal, bajo vertical.

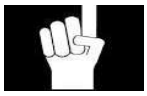

Repasa con tu dedo índice el número 1 desde el punto de partida.

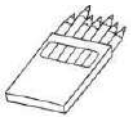

Colorea el número 1 con tu color favorito.

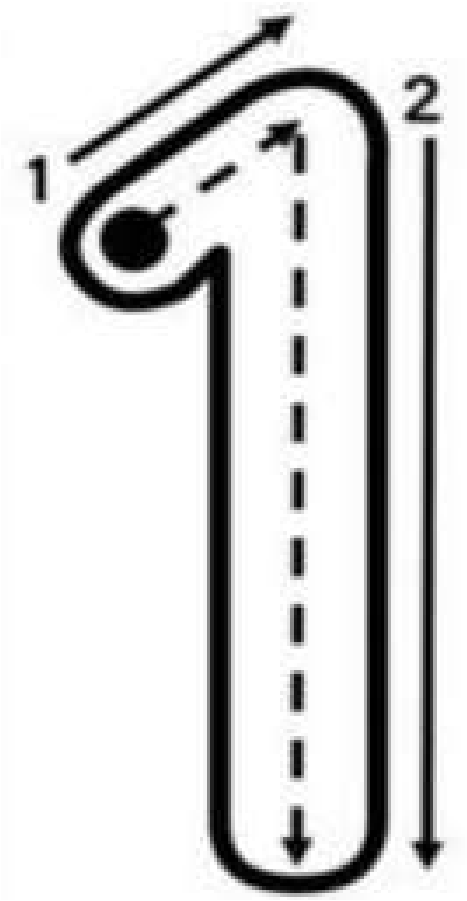

Fecha:_____

Dibuja 1 elemento según la unidad que estamos aprendiendo.

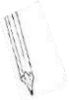

Te invito a graficar el número 1.

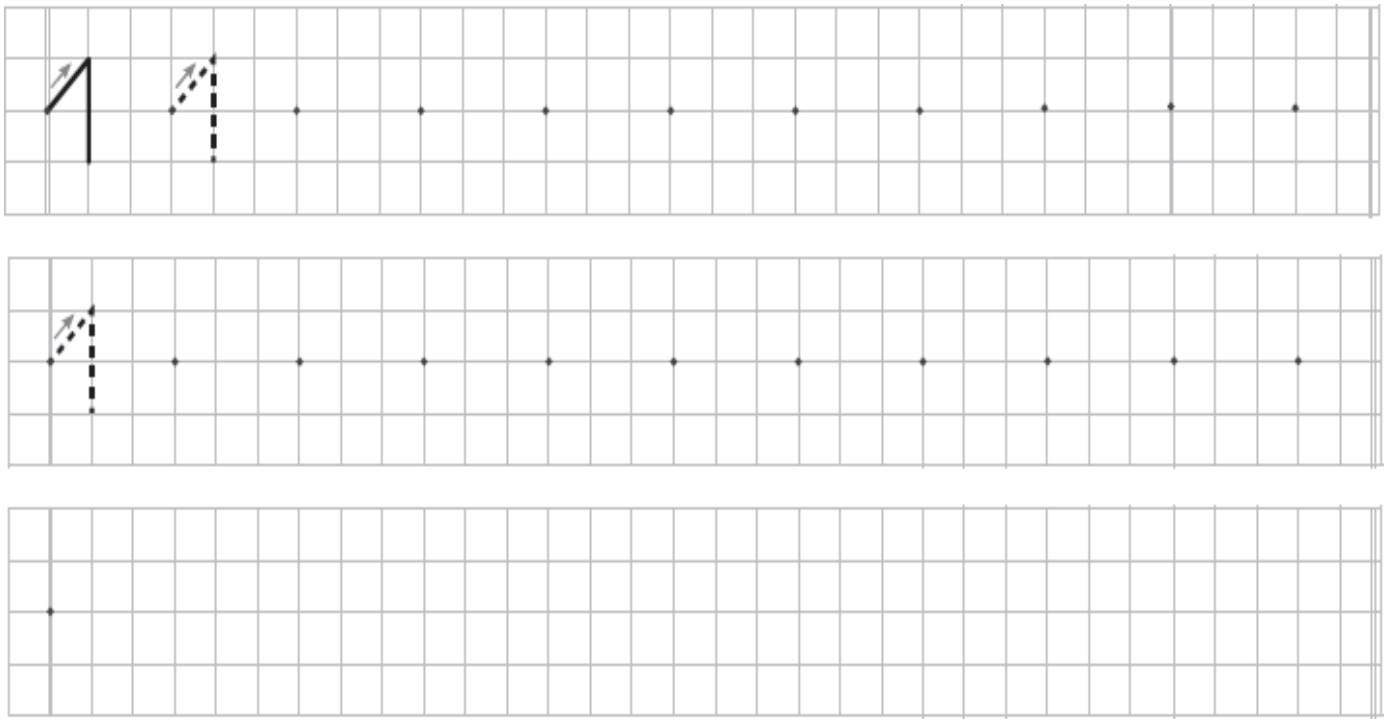

Colorea según la cantidad que aprendimos

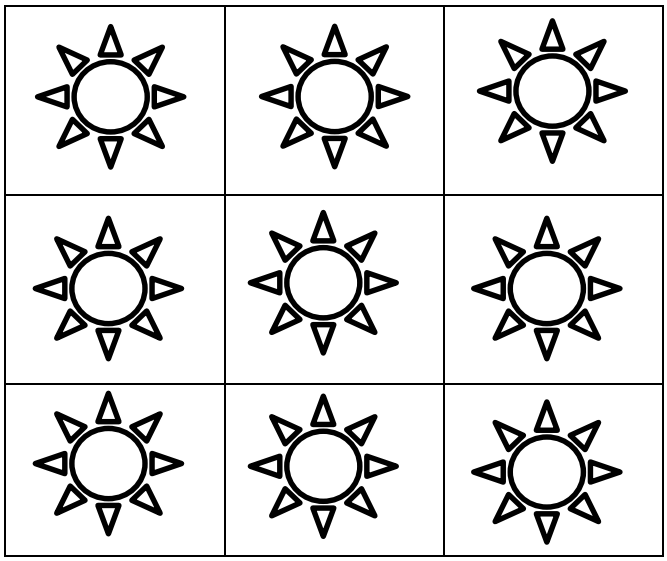

Marca con una X los números 1

1	2	1
2	1	3
1	1	2

Fecha: _____

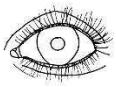

Observa y grafica el número 1 en los conjuntos que correspondan.

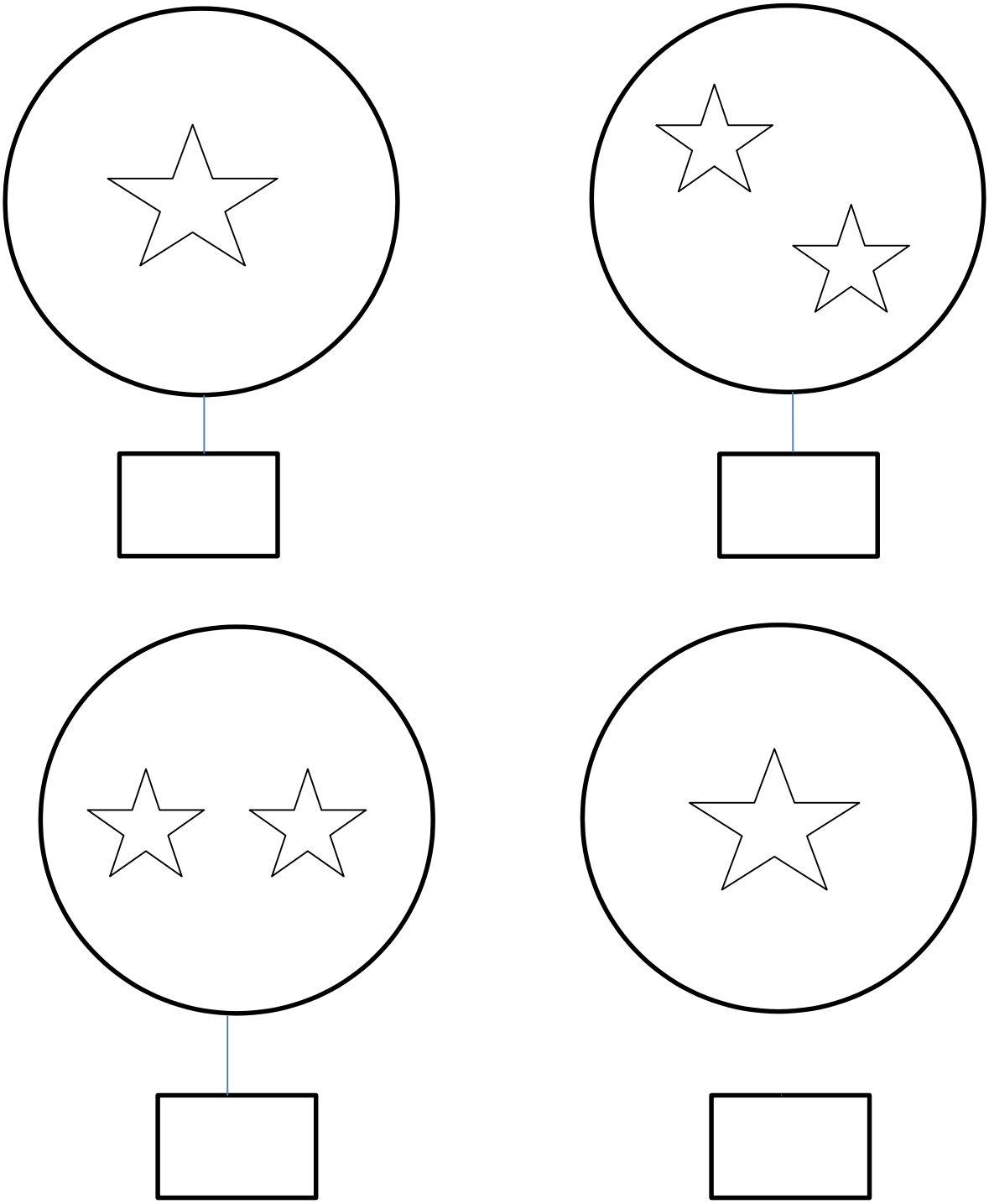

Número 2

Verbaliza de los movimientos, punto de inicio, curva, bajo diagonal y línea recta horizontal.

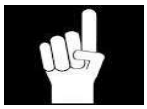

Repasa con tu dedo índice el número 2 desde el punto de partida.

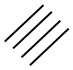

Achura con lápices de color el número 2 y luego grafica números 2 alrededor.

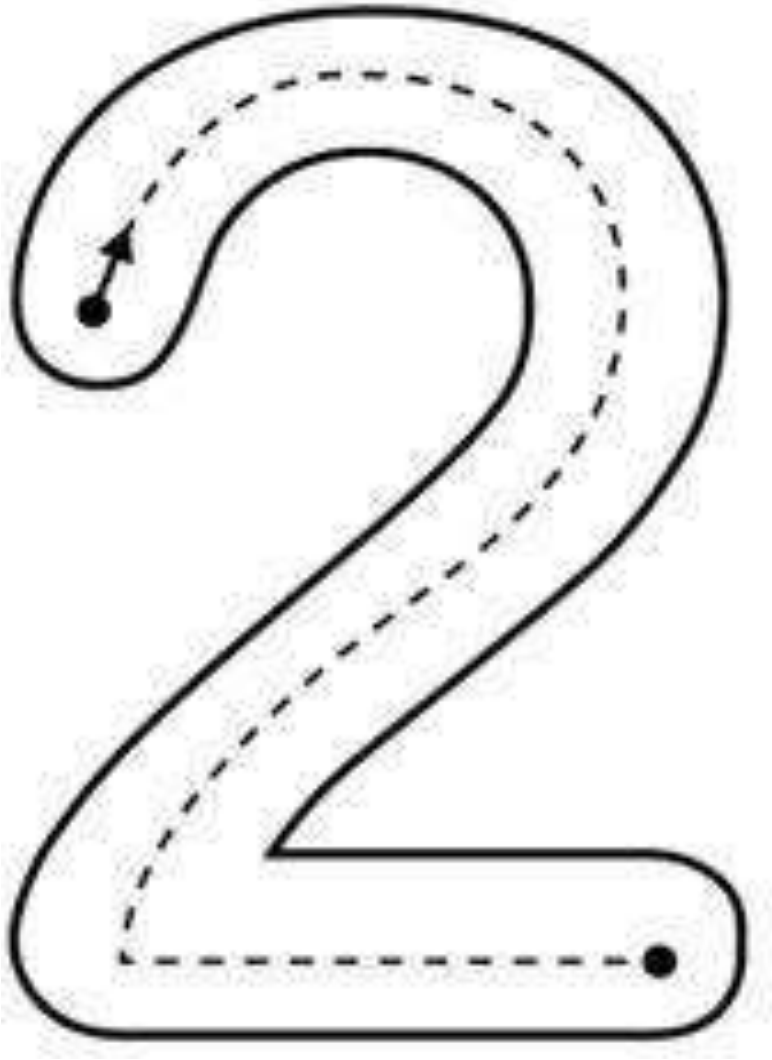

Fecha:_____

Te invito a graficar el número 2.

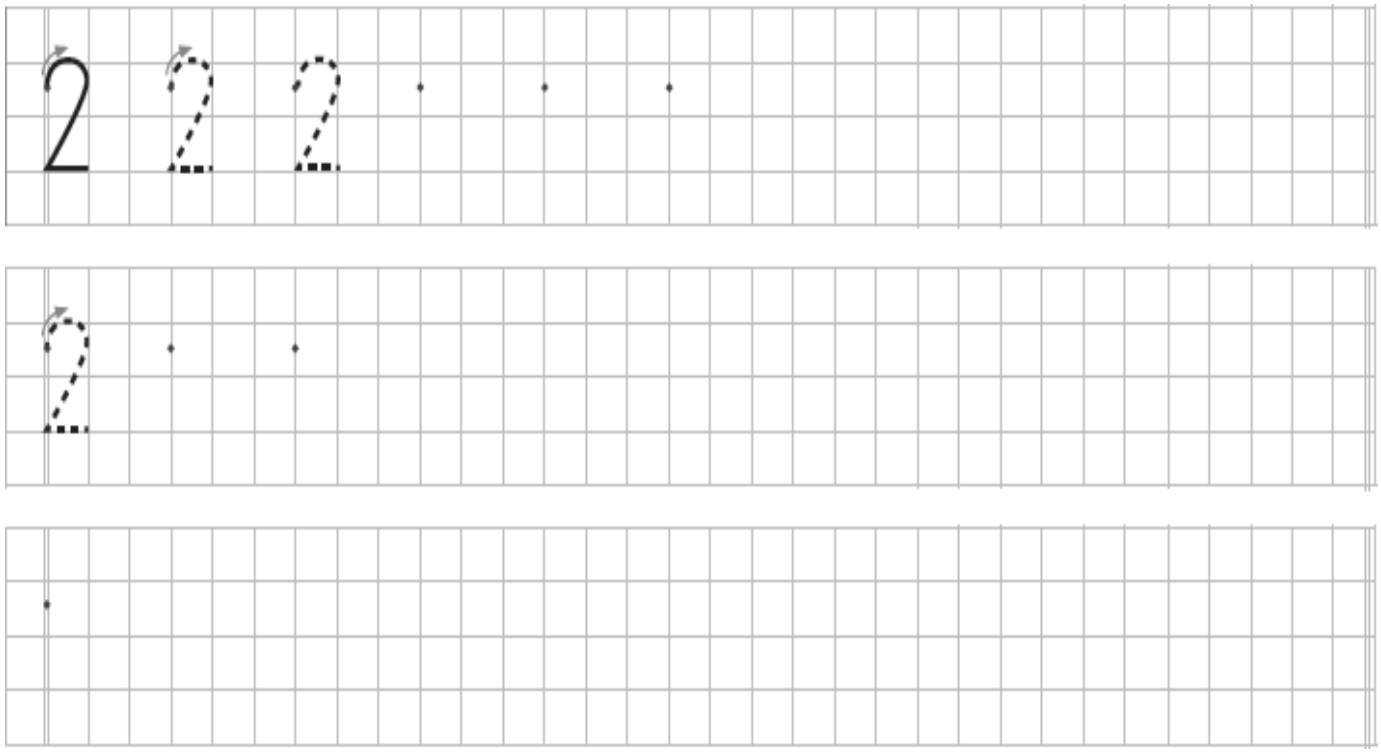

Colorea según la cantidad que aprendimos

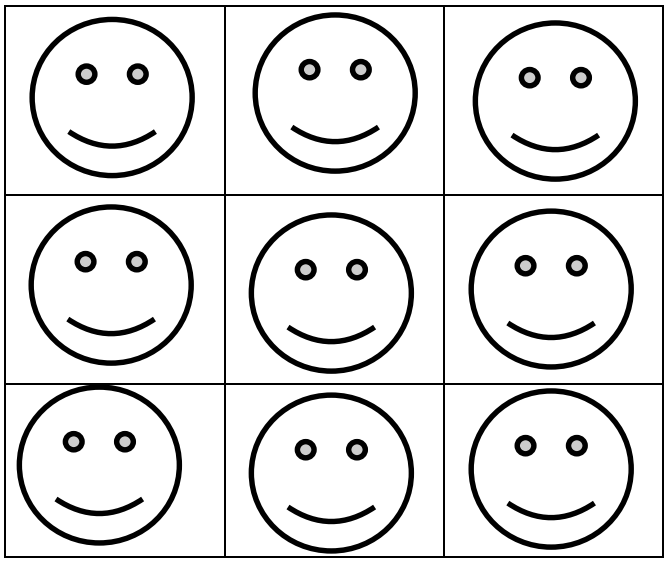

Marca con una X los números 2

1	2	1
2	1	3
1	1	2

Fecha:_____

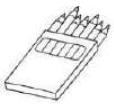

Colorea de rojo todos los 1 y de azul todos los números 2

1 3 5 2 1 4 3 2

5 1 2 3 5 1 2 3

4 2 5 1 2 2 3 1

2 1 2 3 4 1 4 5

Fecha: _____

Número 3

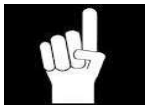

Verbaliza los movimientos: punto de partida, bajo curva a la derecha (bis)

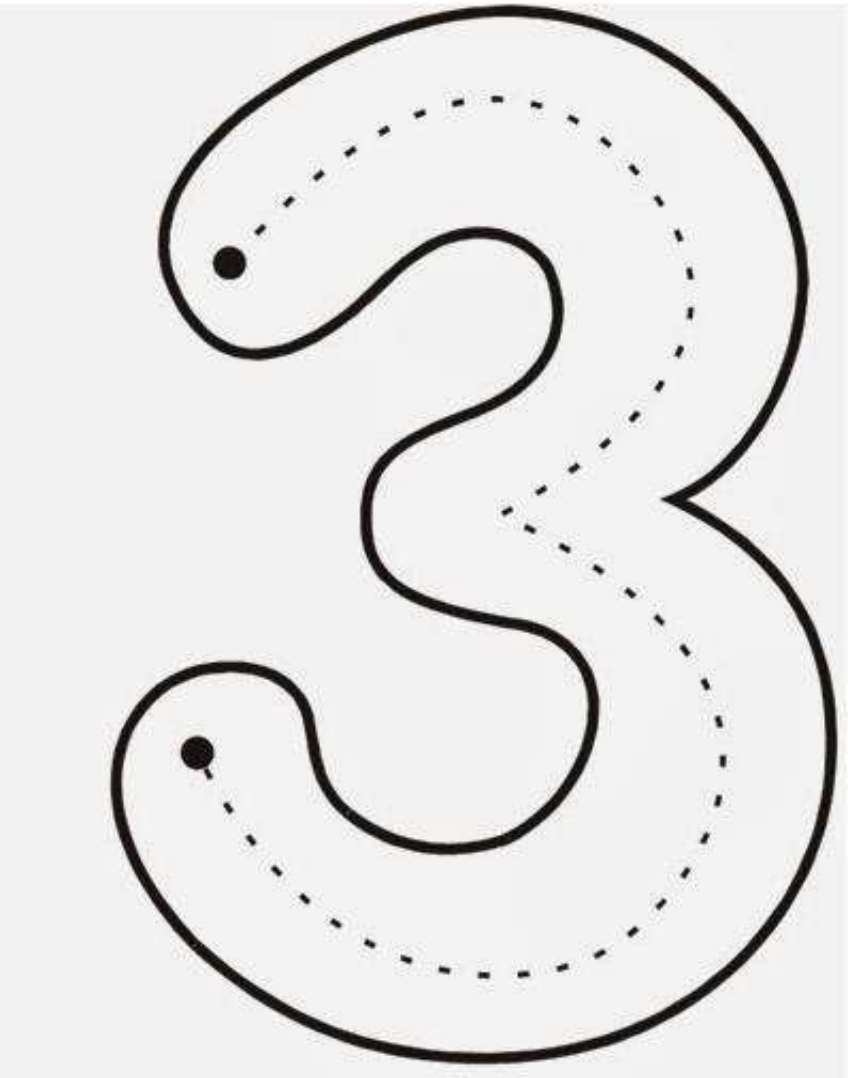

Repasa con tu dedo índice

Rellenar con dactilopintura.

Fecha: _____

Grafica el número 3 en la hoja cuadriculada.

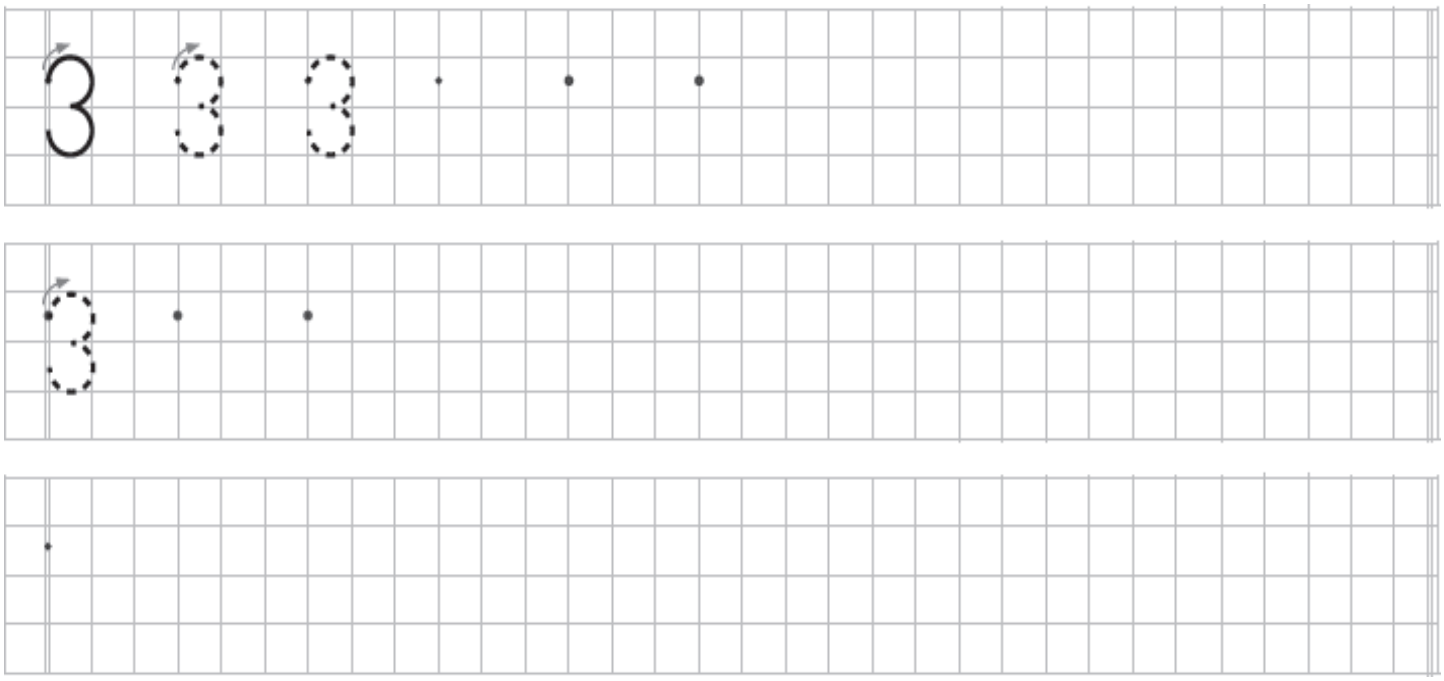

Colorea según la cantidad que aprendimos

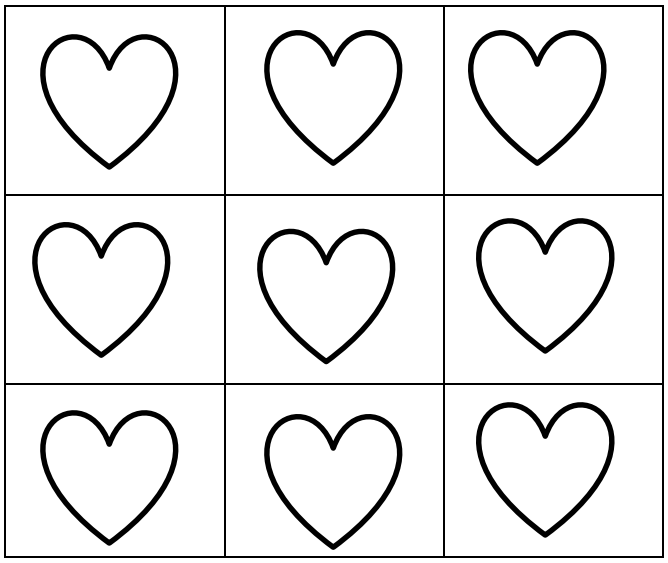

Marca con una X los números 3

3	2	3
2	1	3
3	3	2

Fecha:_____

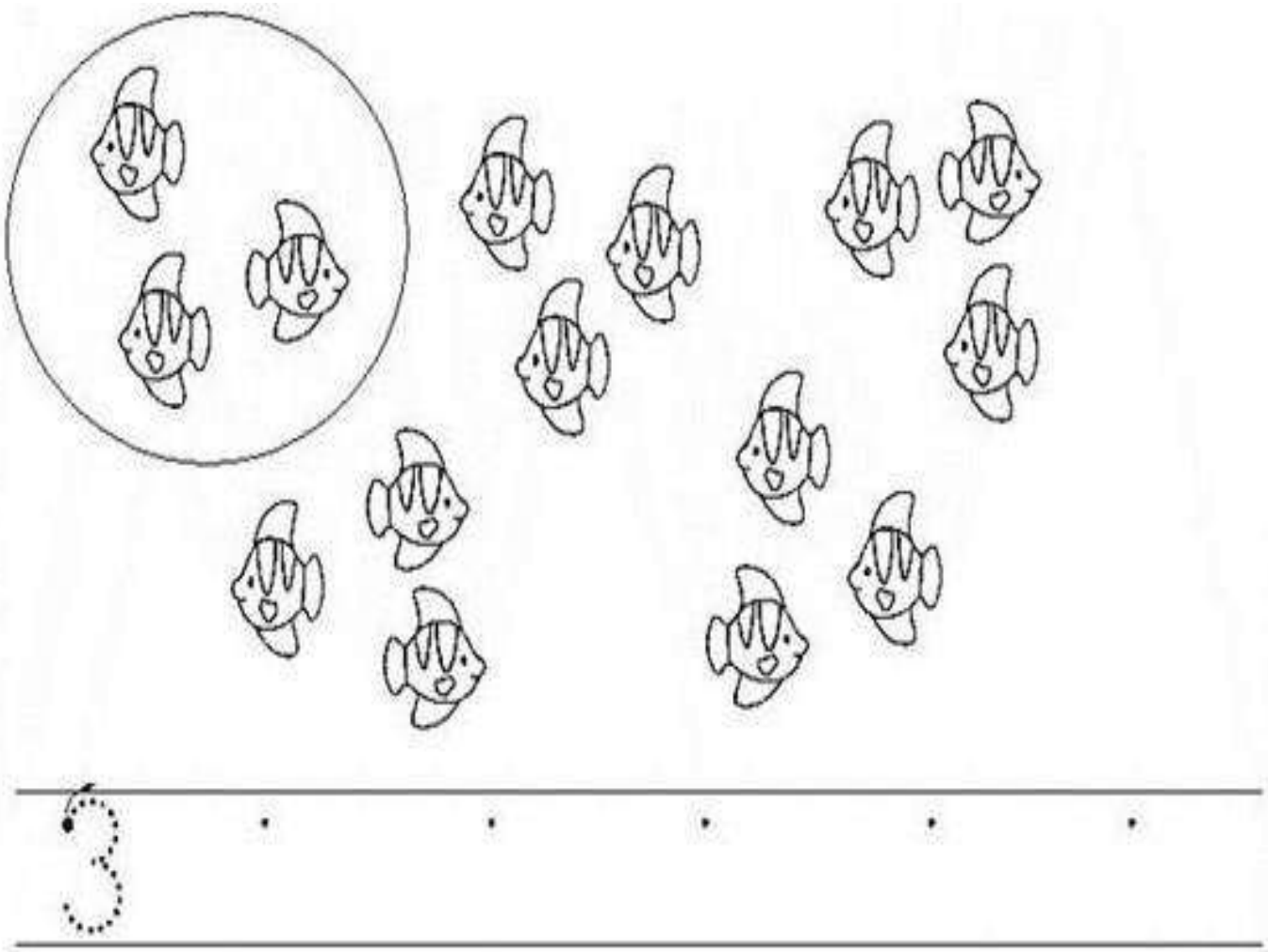

Forma conjuntos de 3 elementos y grafica desde el punto de inicio.

Fecha:_____

Número 4

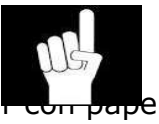

Verbalización: Punto de partida, bajo línea vertical, doblo horizontal levanto y bajo lento.

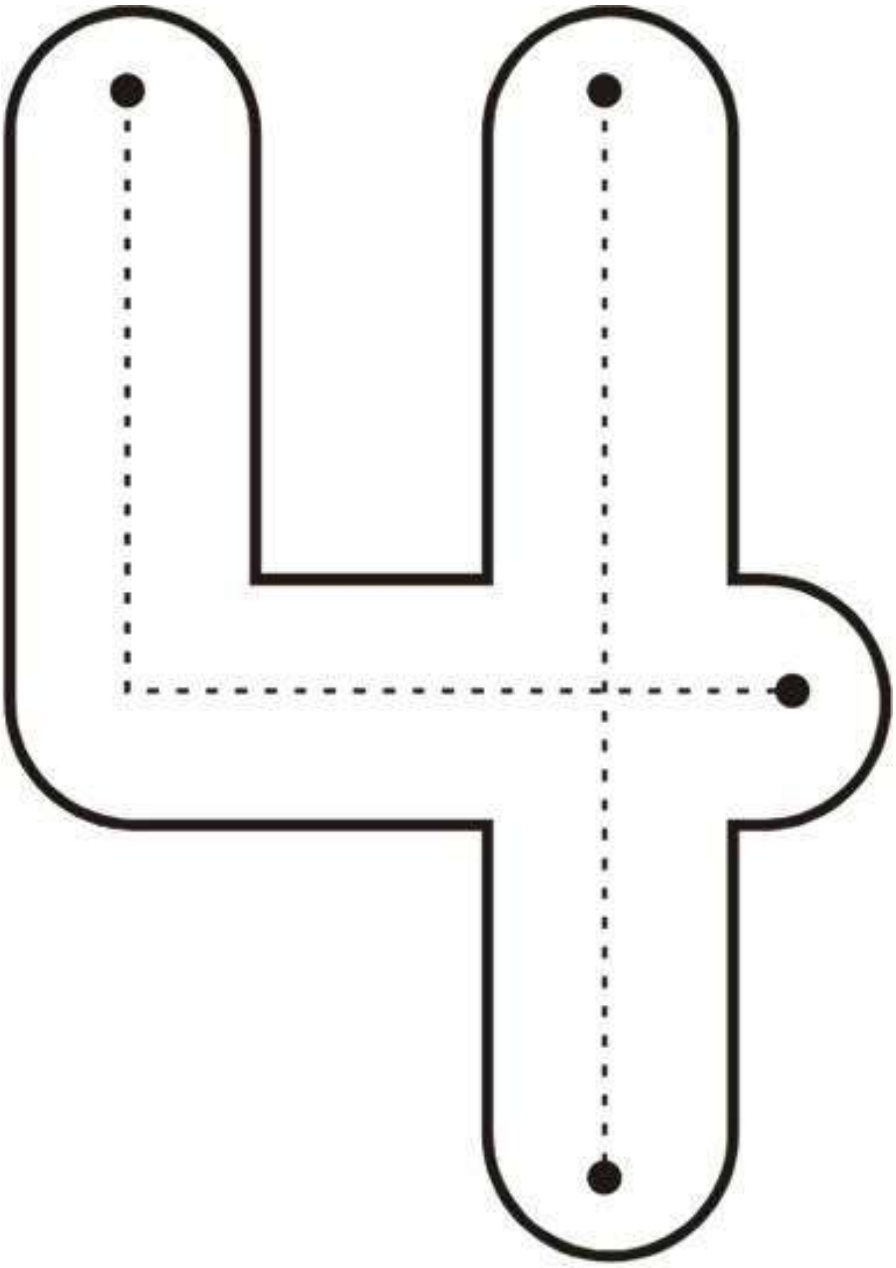

Repasa con tu dedo índice.

Rellenar con papel lustre picado.

Fecha:_____

Te invito a graficar el número 4.

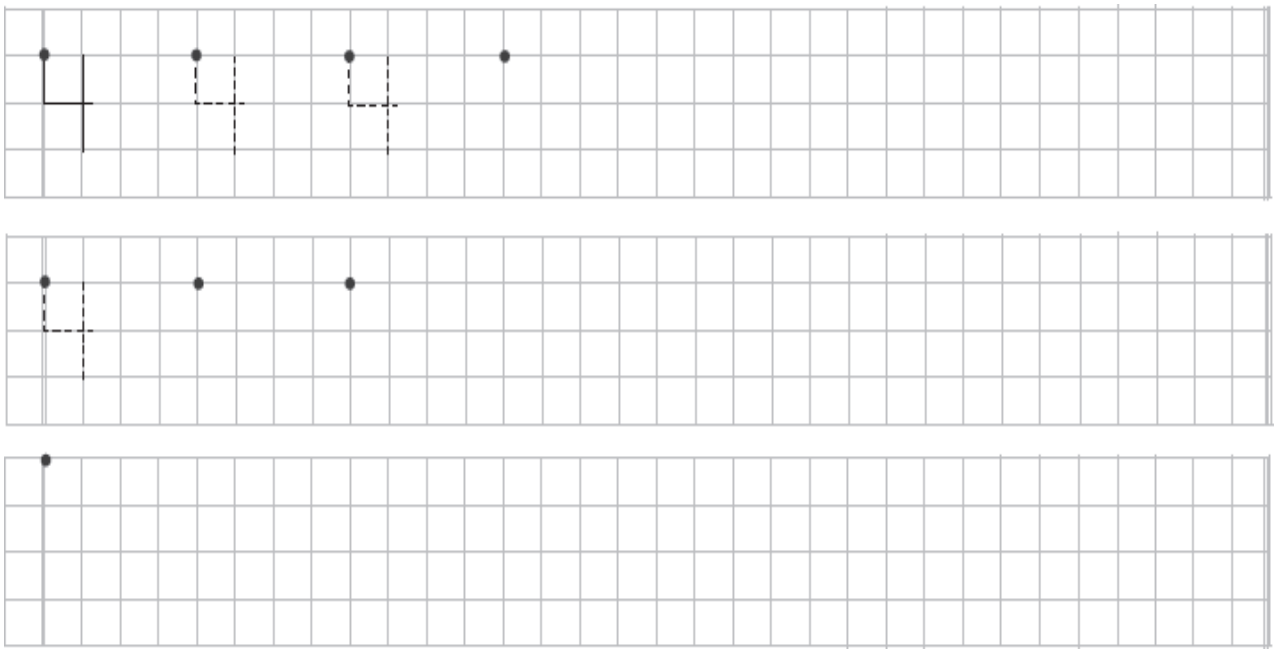

Colorea según la cantidad que aprendimos

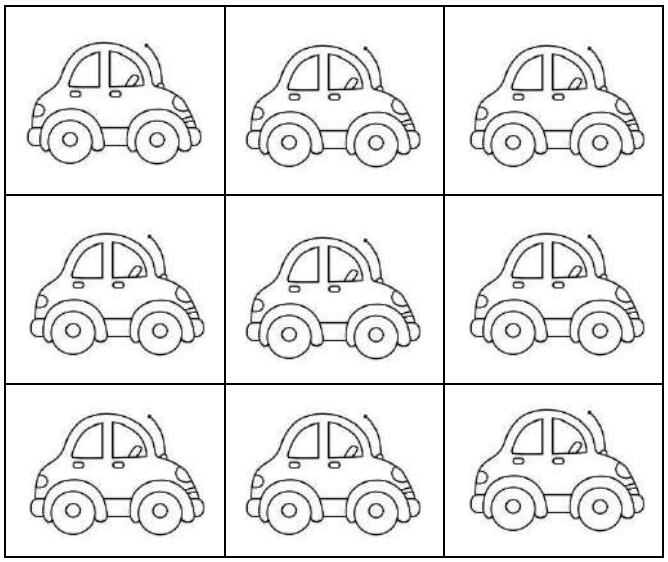

Marca con una X los números 4

4	2	4
2	4	3
3	3	4

Fecha:_____

27

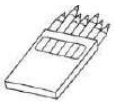

Colorea los conjuntos que tiene 4 elementos.

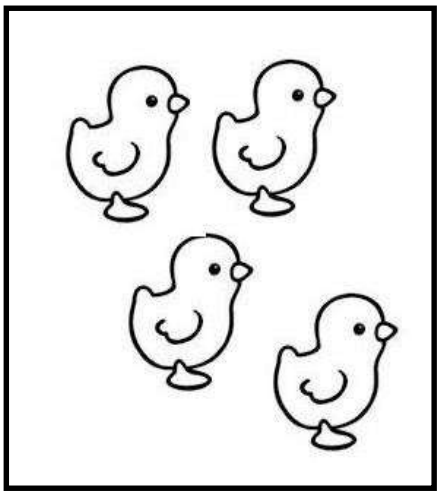

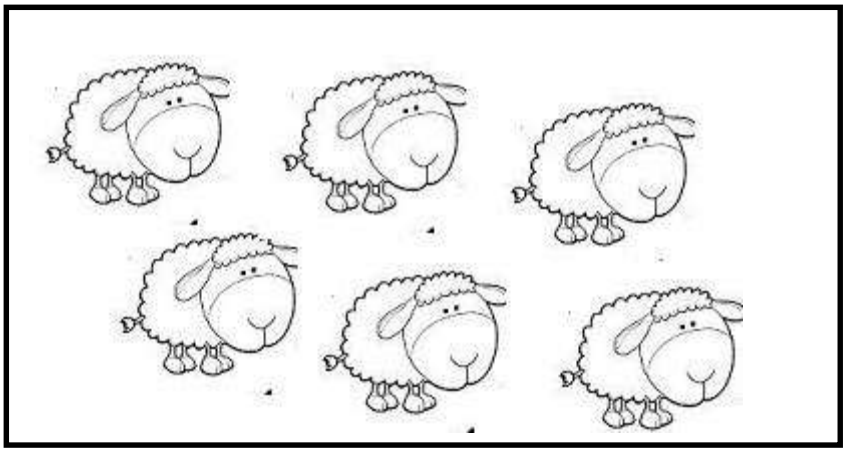

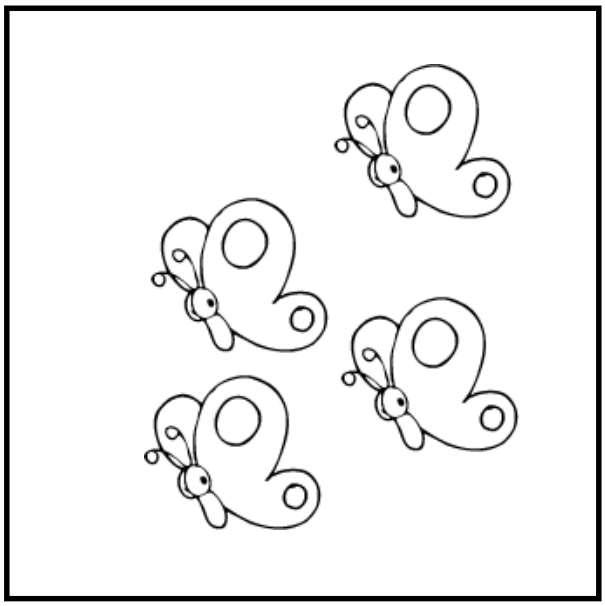

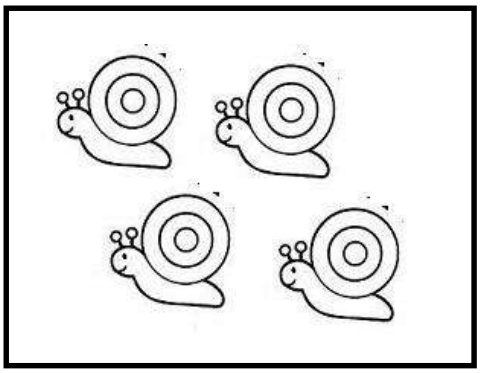

Fecha: _____

Número 5

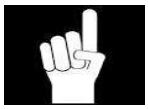

Verbalización: Punto de partida, avanzo recto a la izquierda, bajo vertical, línea curva a la derecha.

Repasa con tu dedo índice

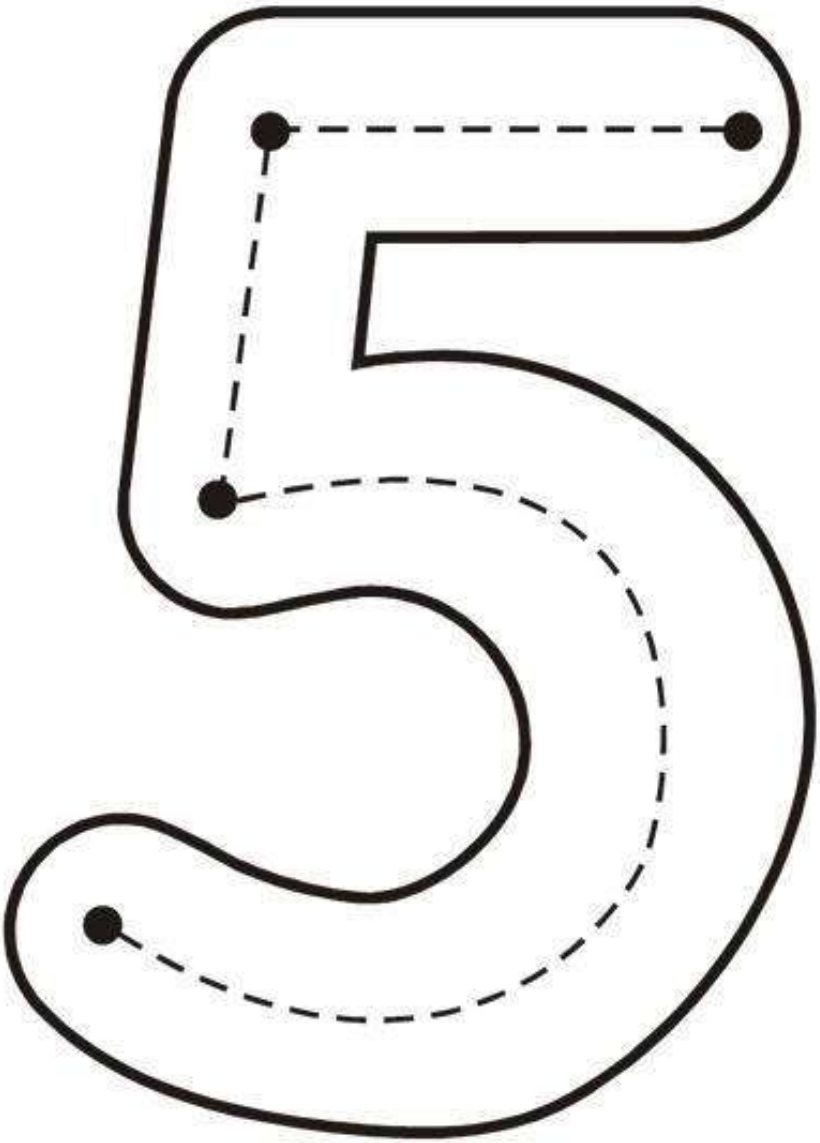

Rellena con lana picada y dibuja 5 elementos relacionados a la unidad.

Fecha:_____

Grafica verbalizando el número.

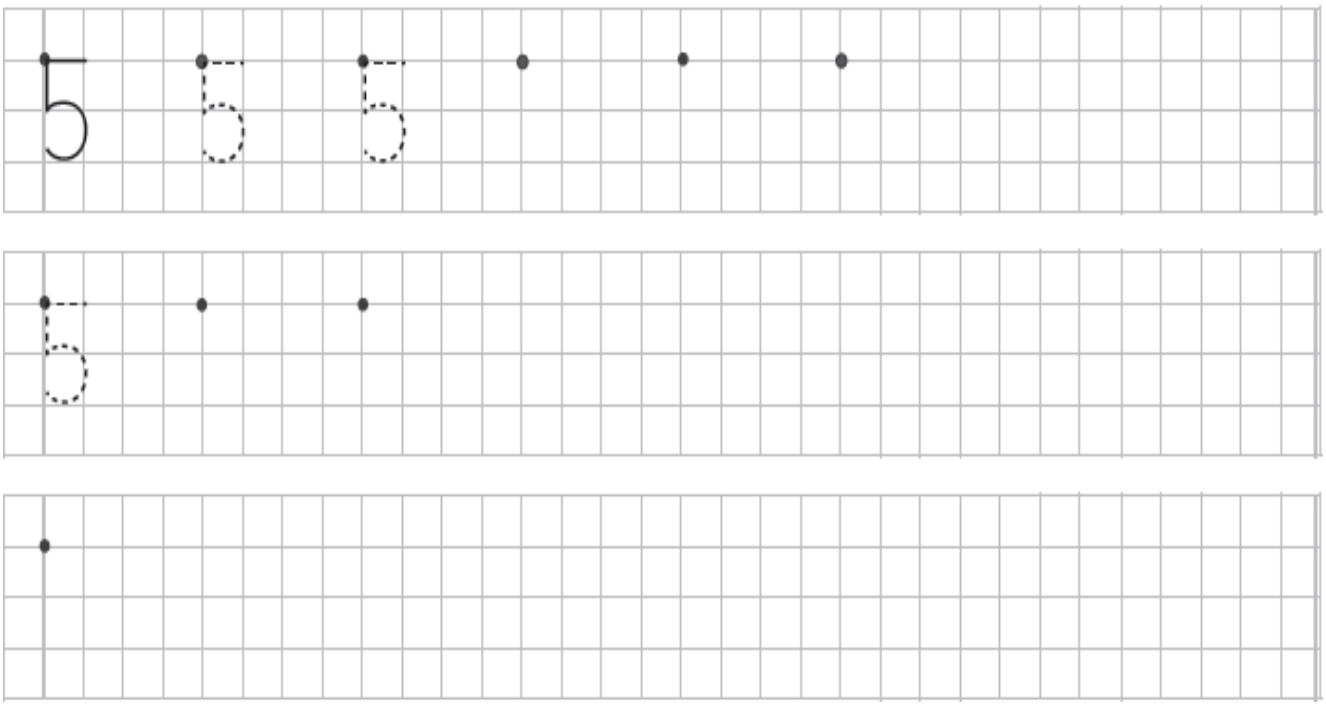

Colorea según la cantidad que aprendimos

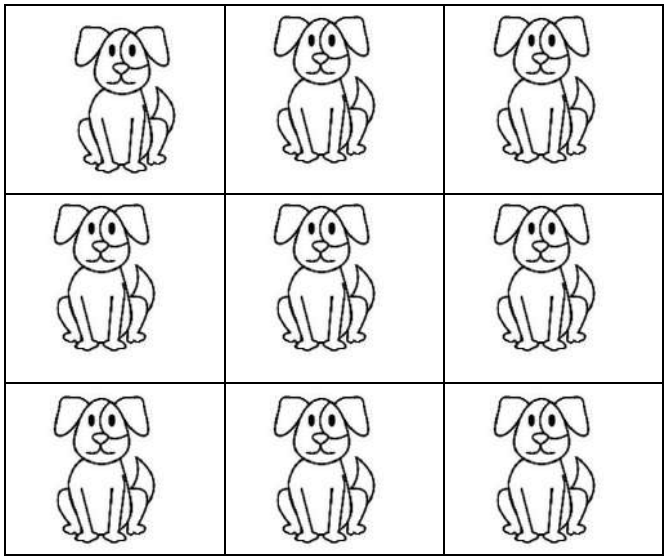

Marca con una X los números 5

5	1	5
5	4	1
3	5	5

Fecha: _____

Aplica lo aprendido

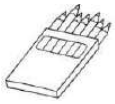

Te invito a colorear según el número.

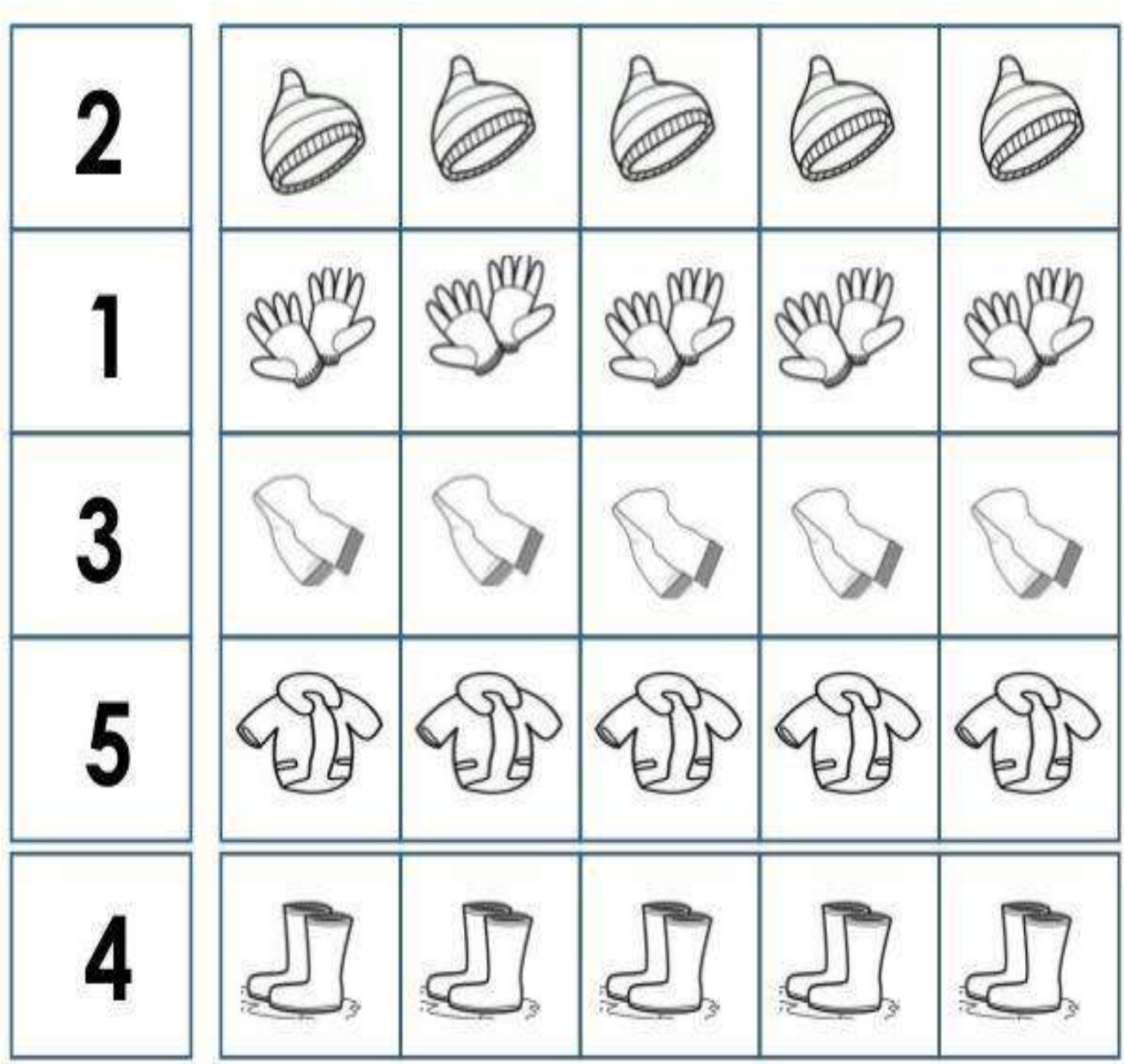

Fecha: _____

Cuenta la cantidad y marca con una X el número que corresponde.

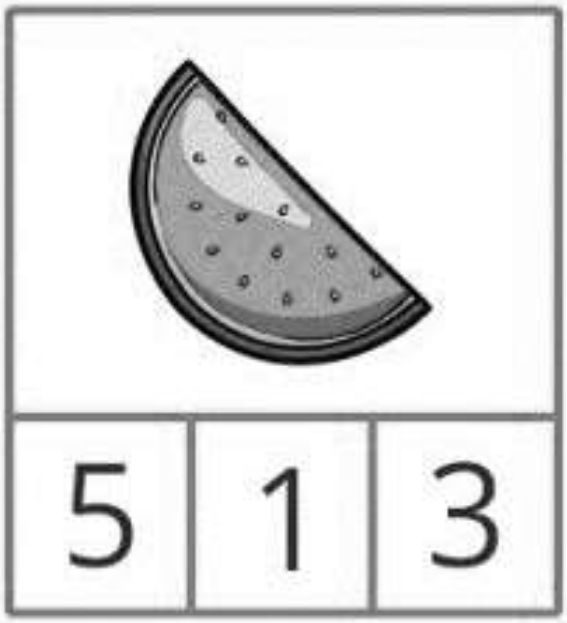

5	1	3

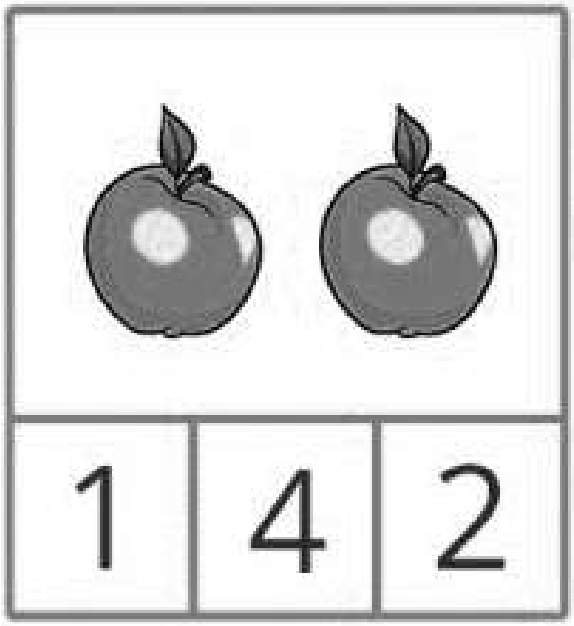

1	4	2

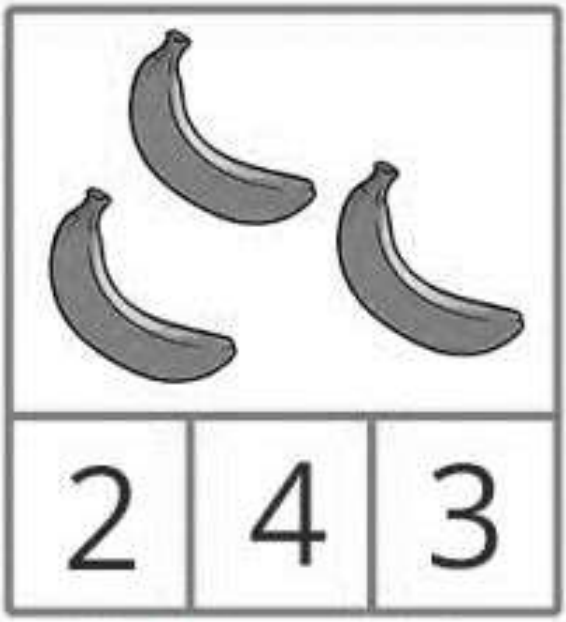

2	4	3

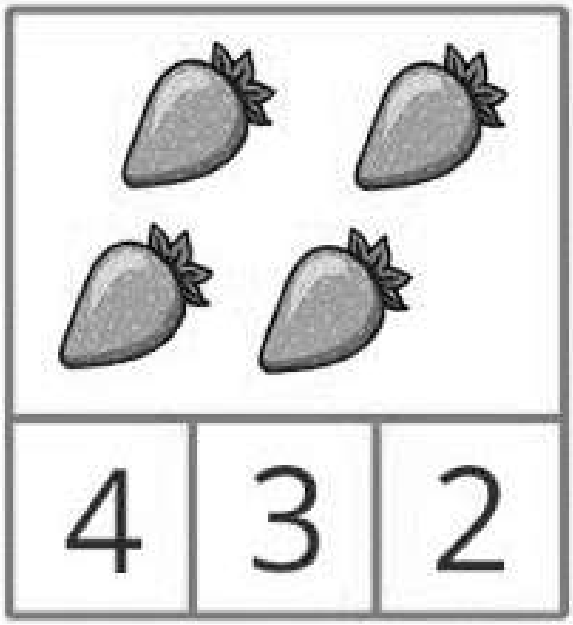

4	3	2

Fecha: _____

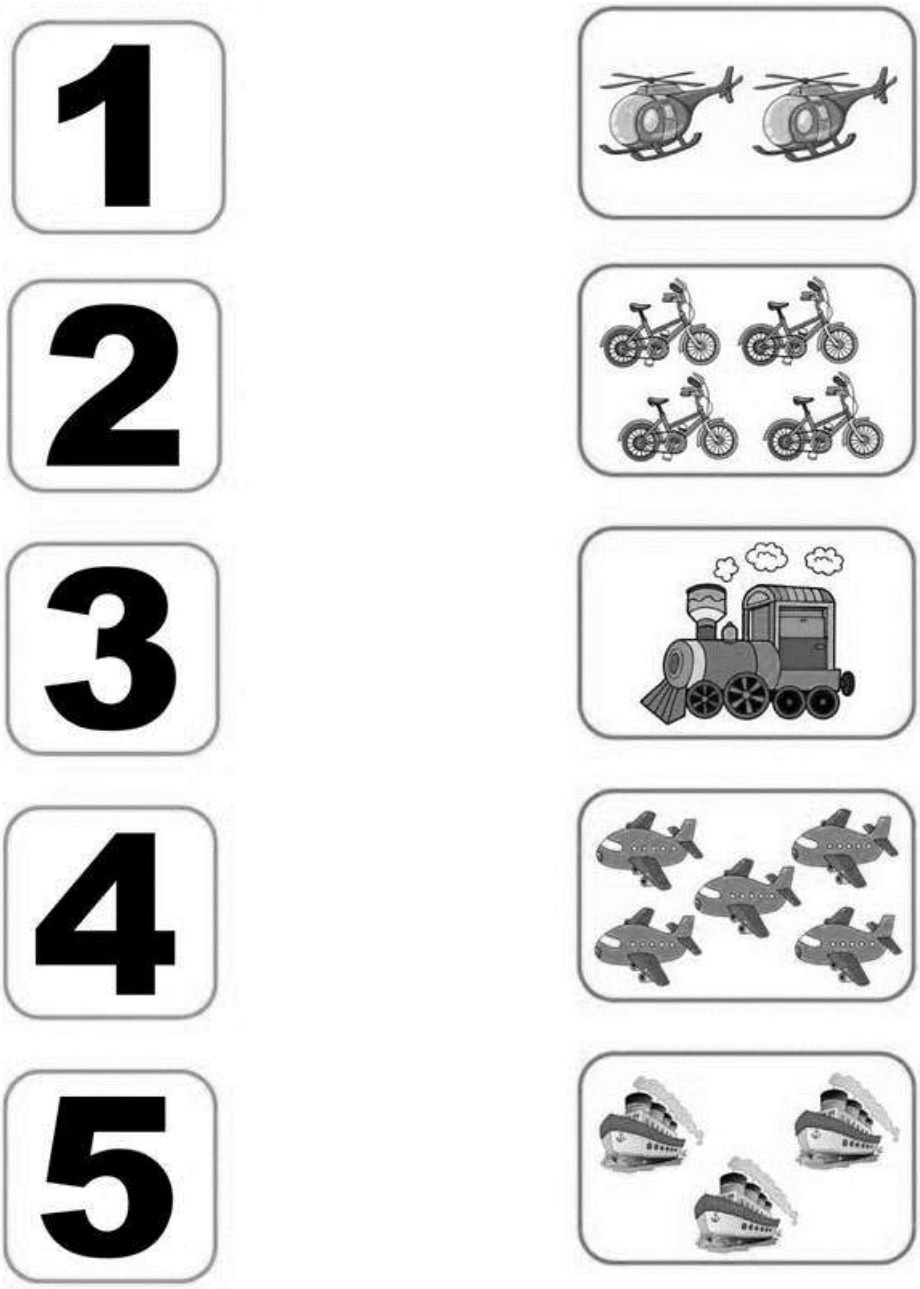

Une el número con su cantidad

Fecha:_____

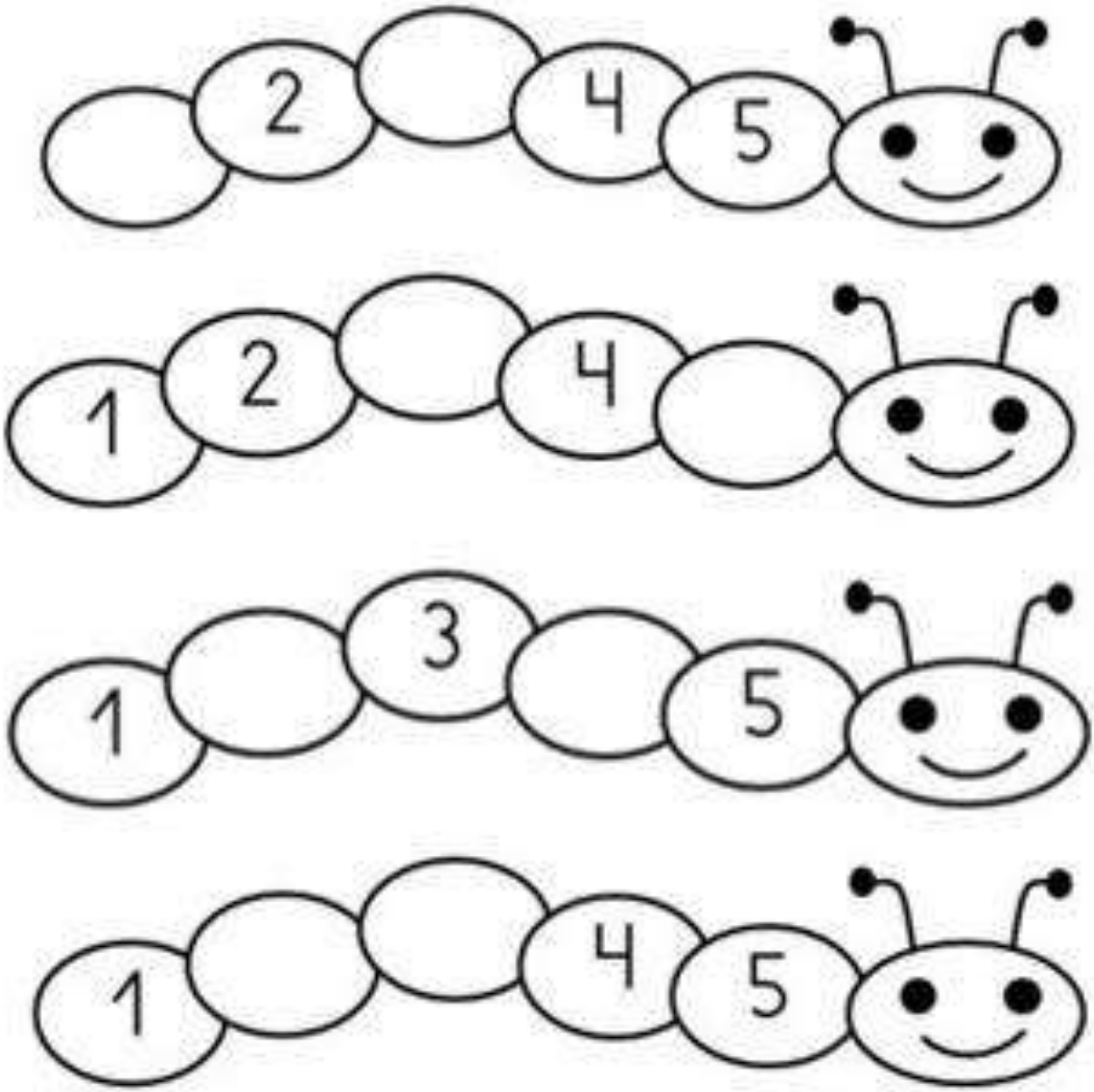

Completa las secuencias con los números que faltan.

Fecha:_____

Número 6

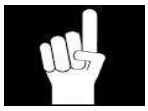

Verbalización: Punto de partida, bajo curvo diagonal, círculo a la derecha y cierro.

Repasa con tu dedo índice

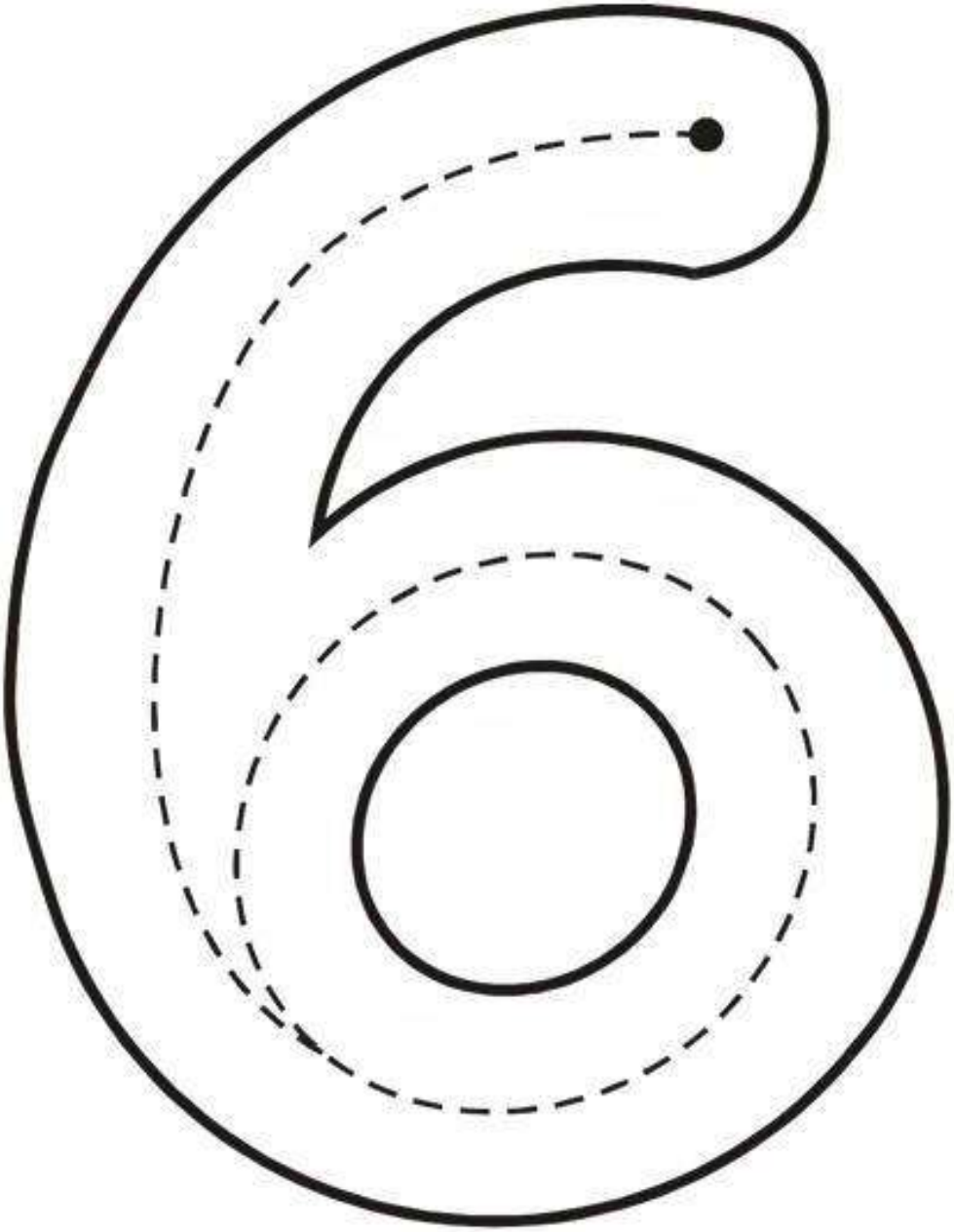

Pinta el número 6 con dáctilo-pintura.

Fecha:_____

Grafica verbalizando el número.

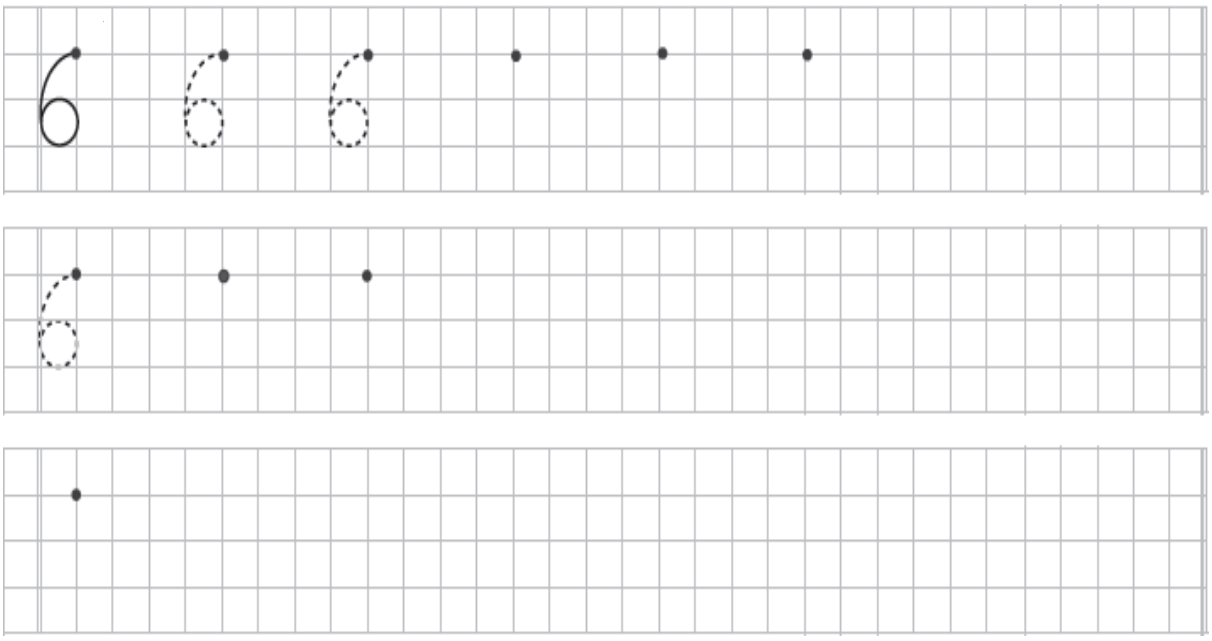

Rellena la cantidad que aprendimos

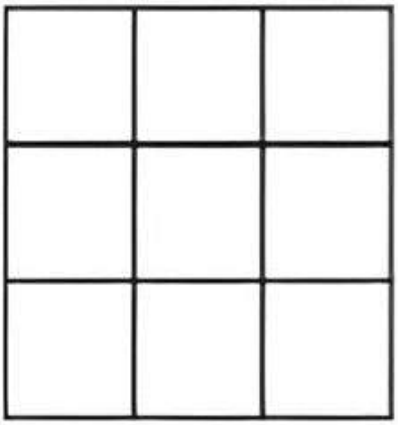

Encierra en un círculo el número 6

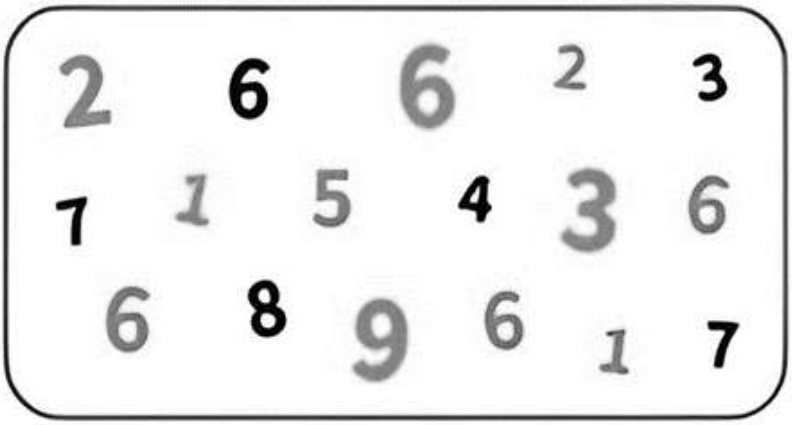

Fecha:_____

Número 7

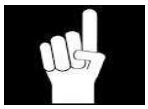

Verbalización: punto de partida, avanzo recto a la derecha, bajo recto vertical, levanto línea pequeña horizontal.

Repasa con tu dedo índice

Achura con muchas **X** de colores y dibuja 7 pelotas.

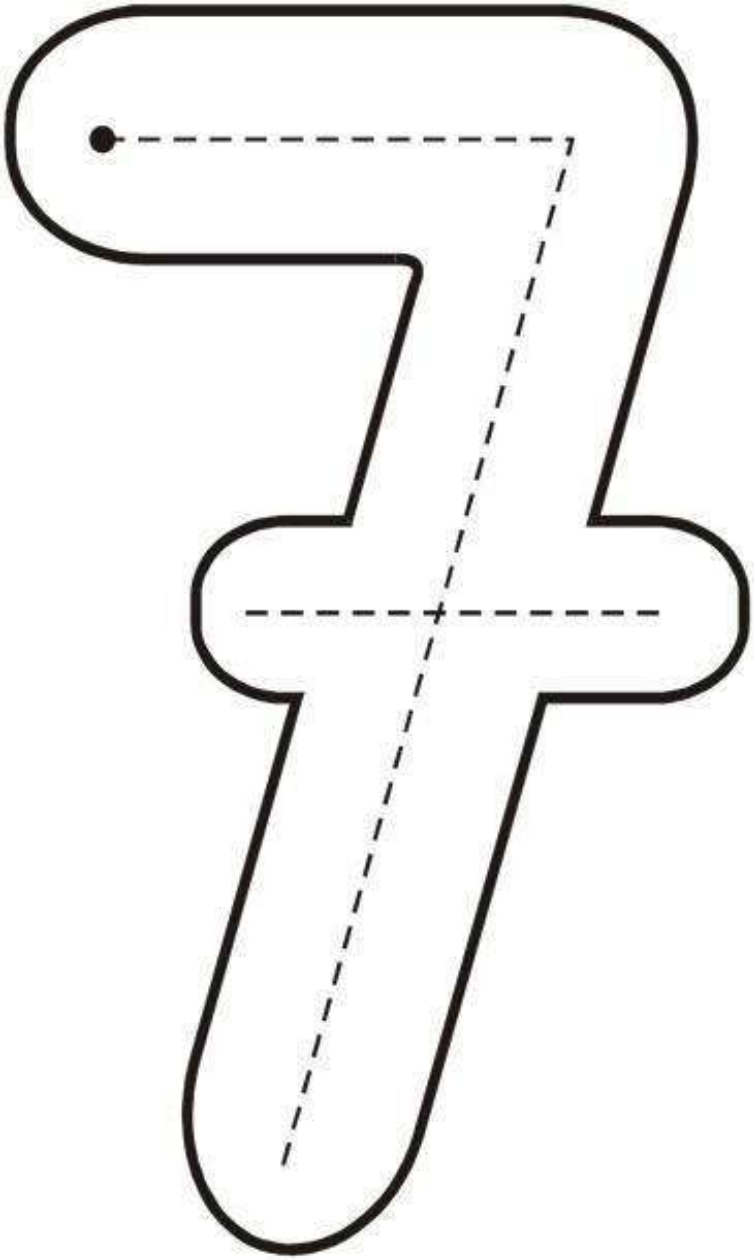

Fecha:_____

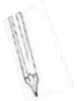

Te invitamos a graficar

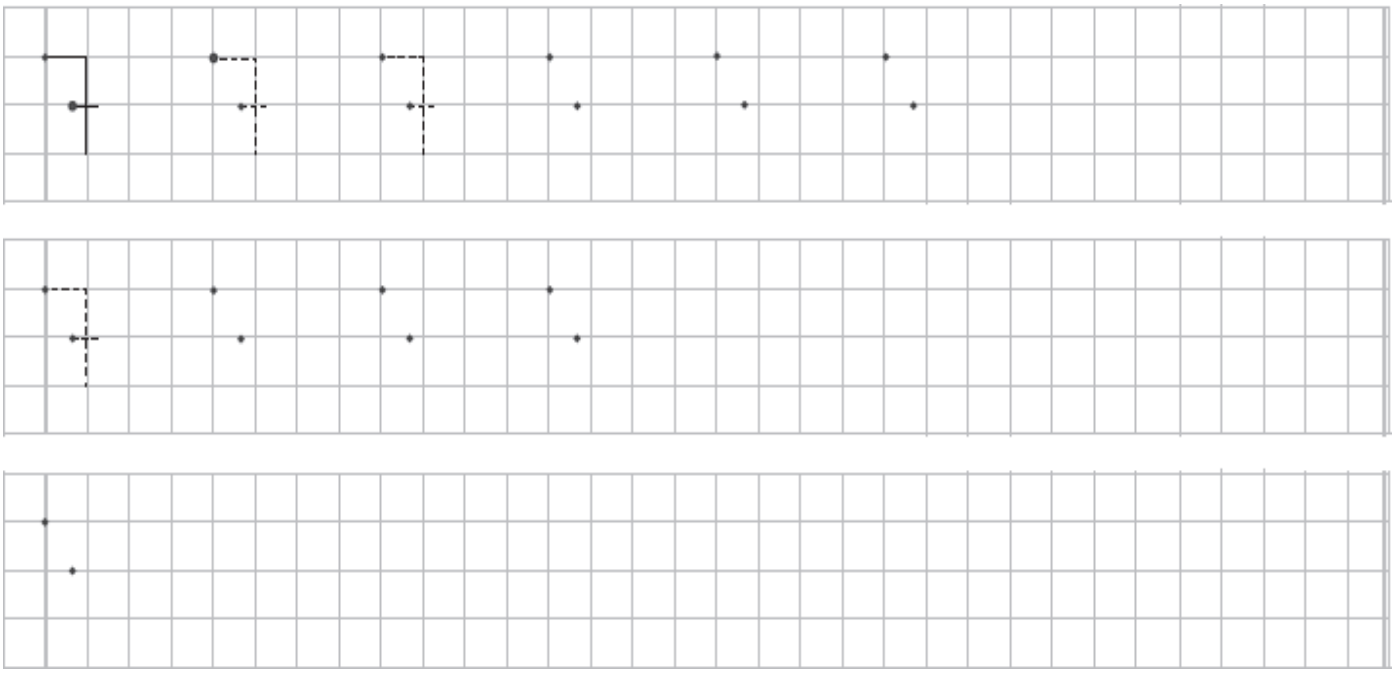

Rellena la cantidad que aprendimos

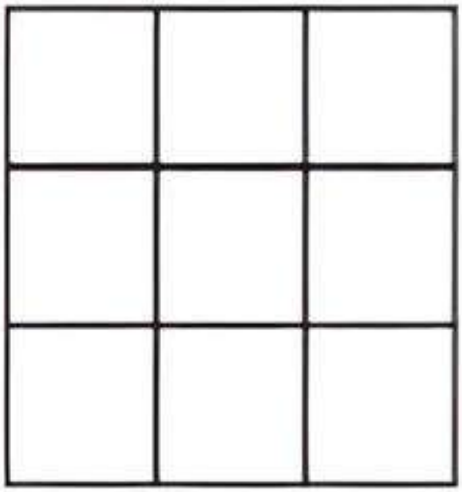

Encierra en un círculo el número 7

7 1 8 7 2 9 4 2
1 3 2 6 7 1 5 7
7 6 7 3 7 4 1 4
6 5 7 3 4 8 1 7
2 7 4 6 7 5 9 1

Fecha:_____

Número 8

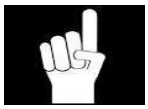

Verbalización: Punto de partida, curva a la izquierda, doblo curvo a la derecha, cierro en punto de inicio.

Repasa con tu dedo índice

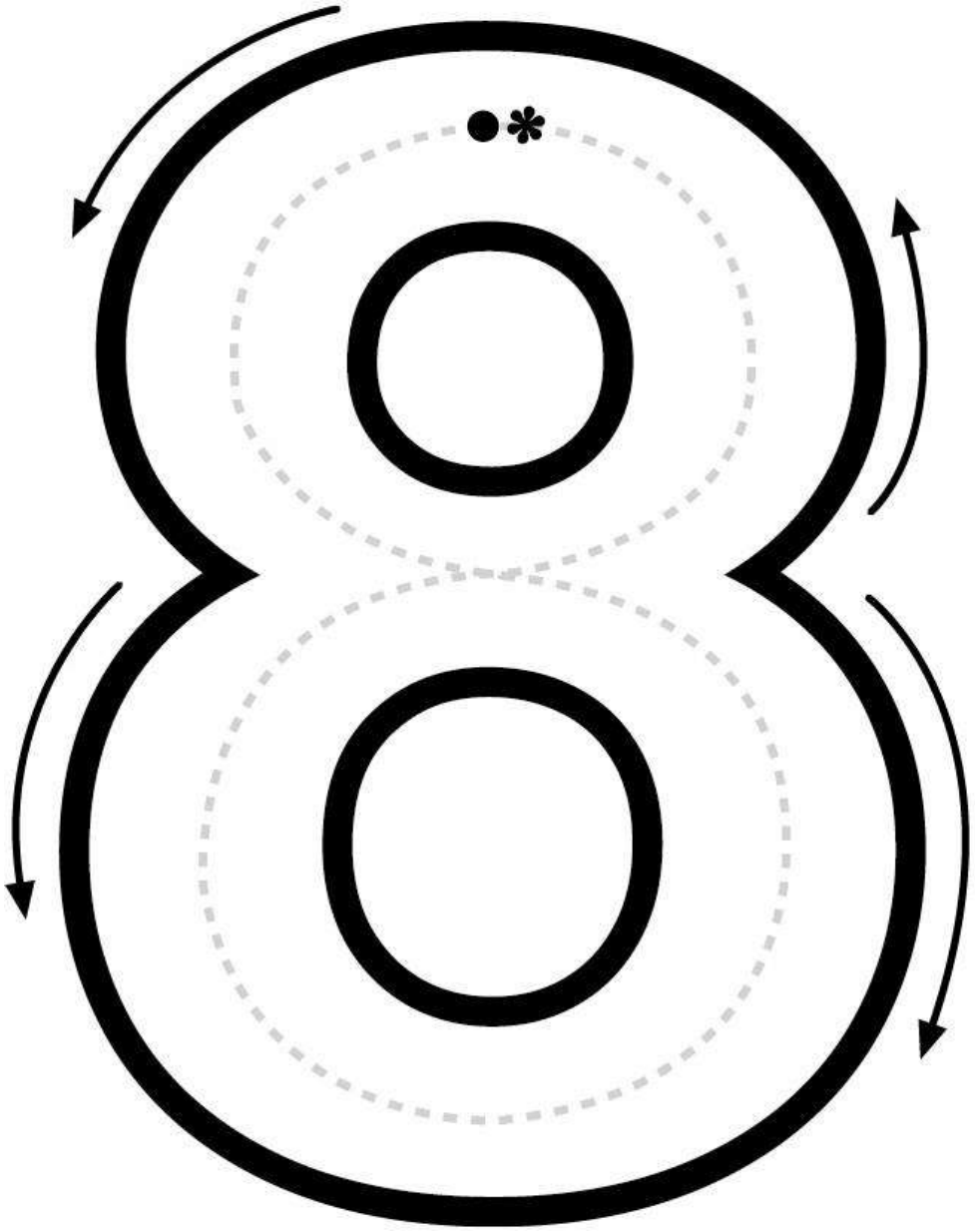

Achurar con círculos de colores.

Fecha: _____

Te invitamos a graficar

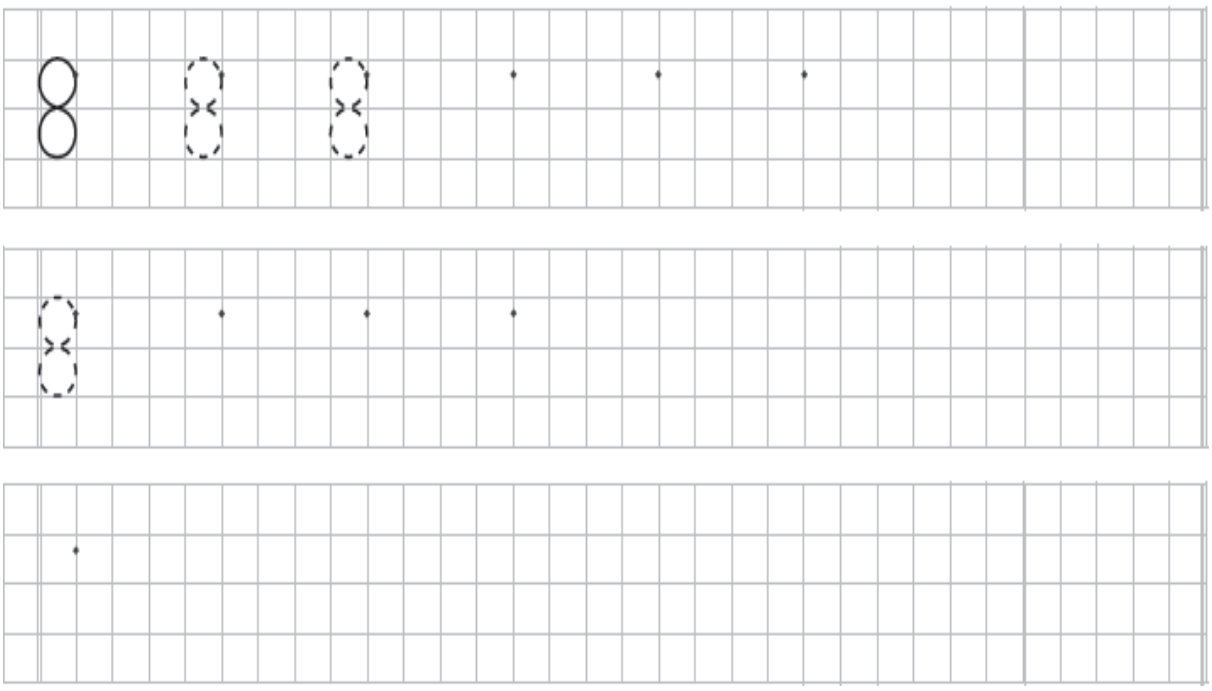

Rellena la cantidad que aprendimos

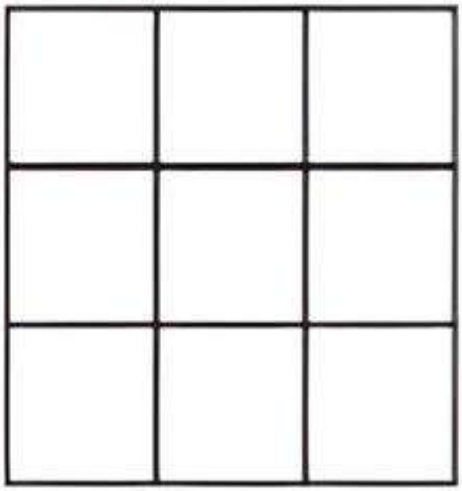

Encierra en un círculo el número 8

5 4 8 7 3 6 8 4
7 8 5 4 6 8 9 3
8 3 9 8 1 7 4 8
3 5 8 2 6 8 5 1
6 7 4 8 3 7 1 8

Fecha:_____

Número 9

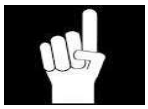

Verbalización: punto de partida, línea curva hasta el punto de inicio, bajo recto vertical.

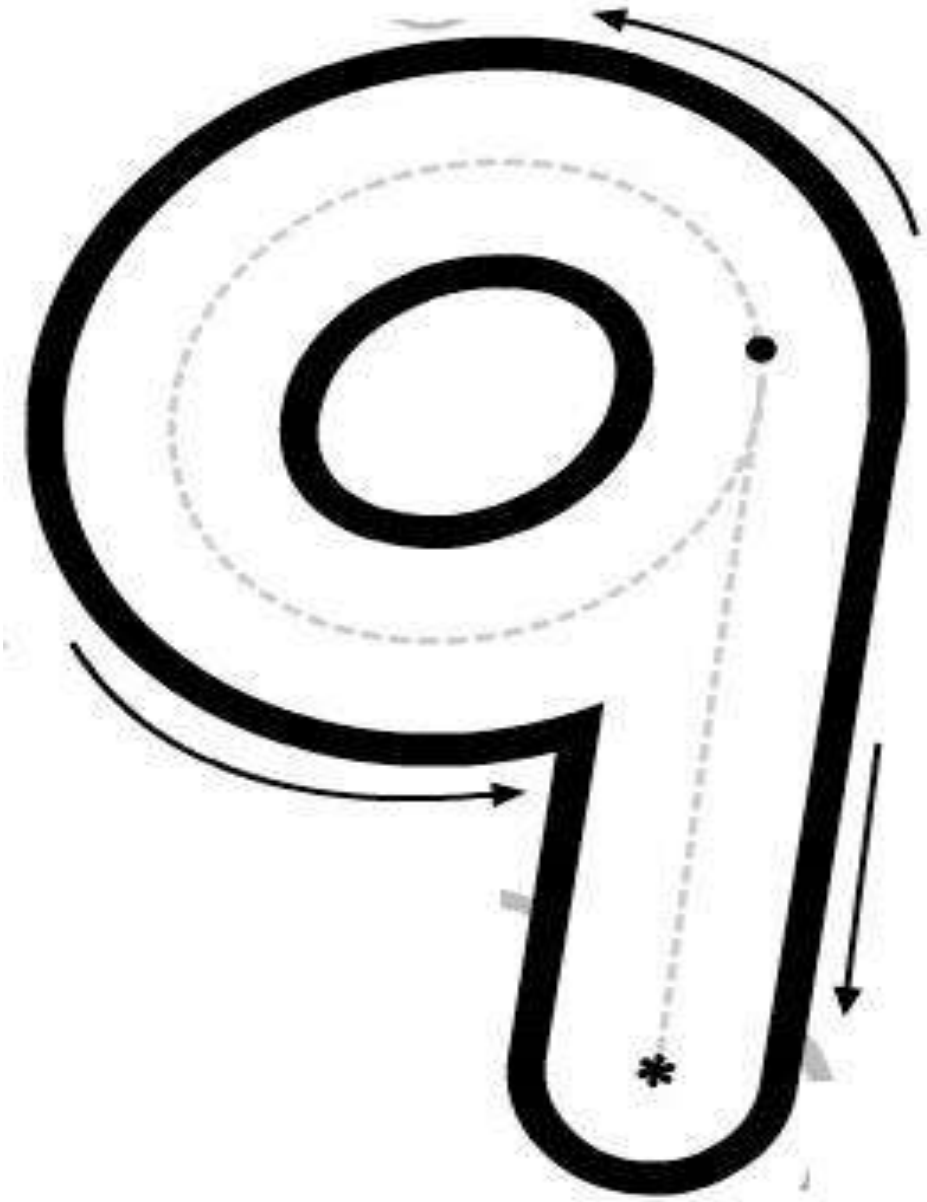

Repasa con tu dedo índice

Pinta de muchos colores

Fecha:_____

Te invitamos a graficar

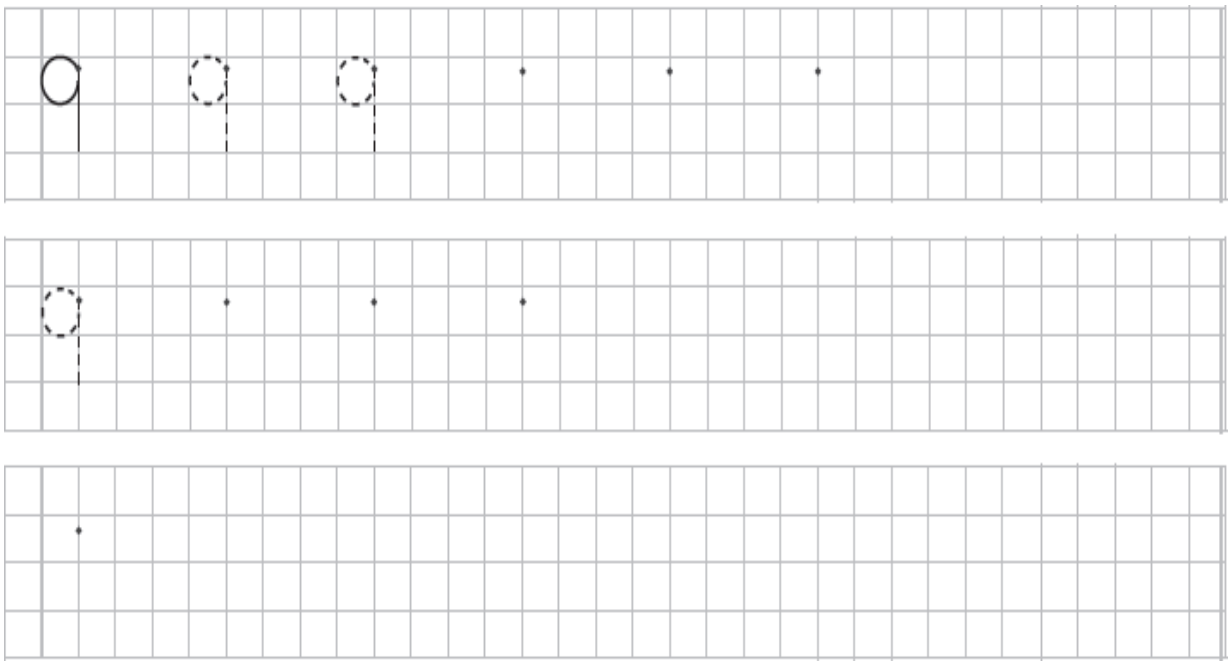

Rellena la cantidad que aprendimos

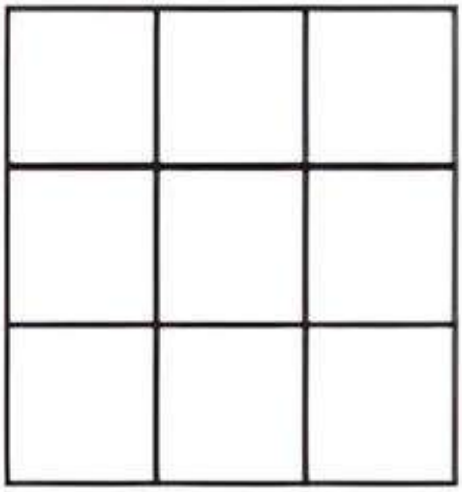

Encierra en un círculo el número 8

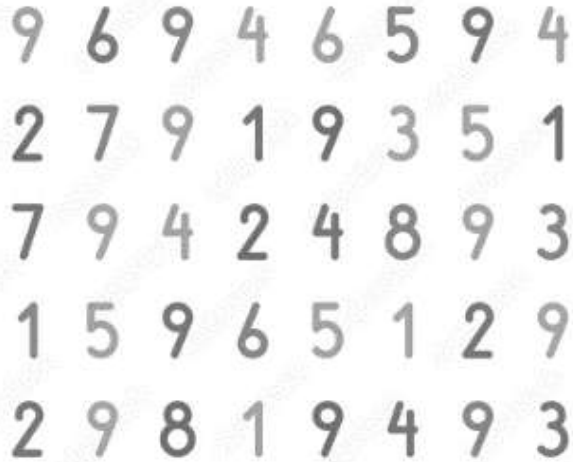

Fecha:_____

Número 10

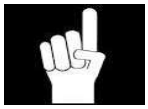

Verbalización: punto de partida, subo diagonal y bajo vertical; luego punto de partida línea curva, subo punto de partida.

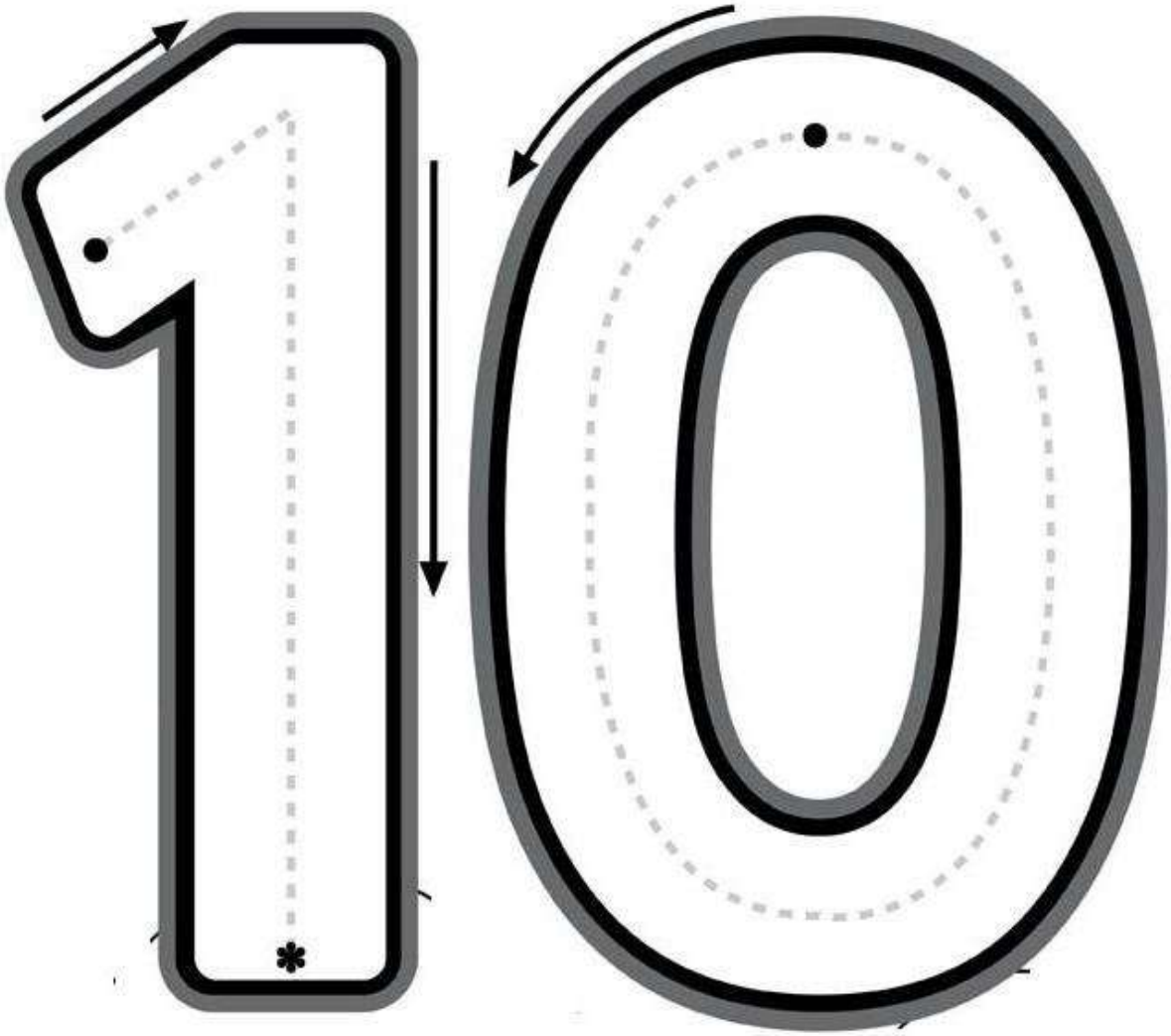

Repasa con tu dedo índice

Rellenar con goma Eva picada.

Fecha:_____

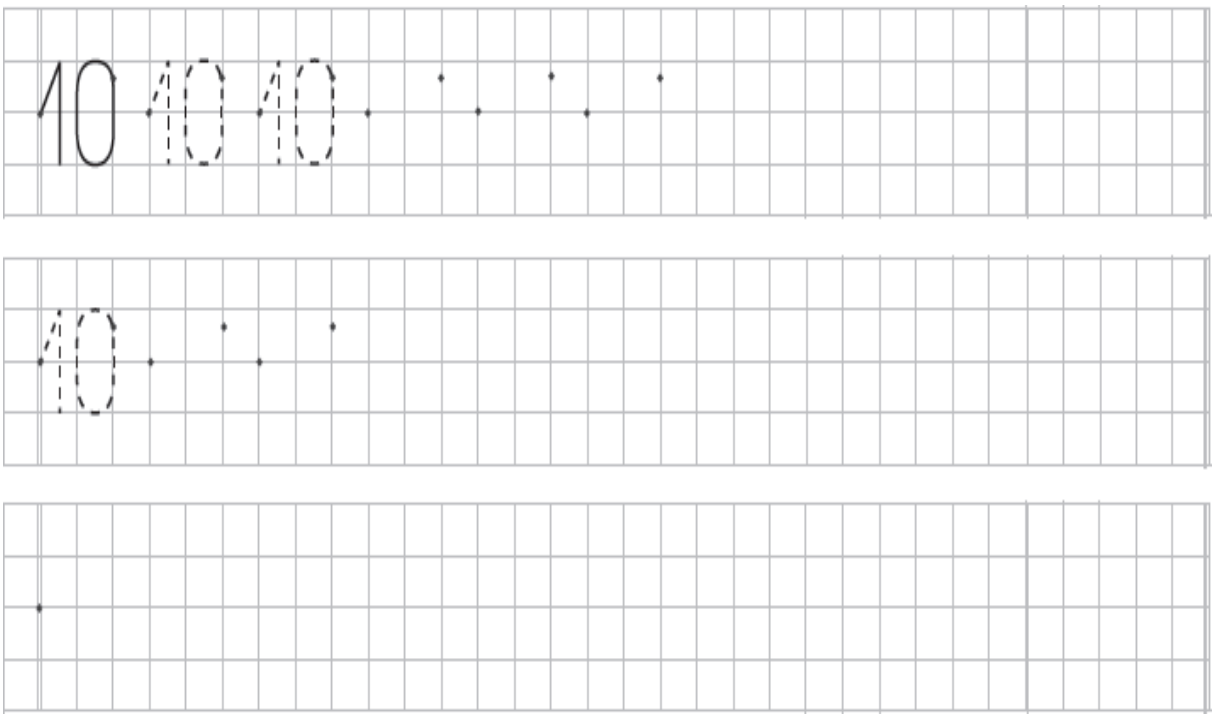

Te invitamos a graficar.

Encierra en un círculo el número 10

5	6	3	10	9
10	8	4	8	10
3	10	2	11	0
11	6	1	4	12

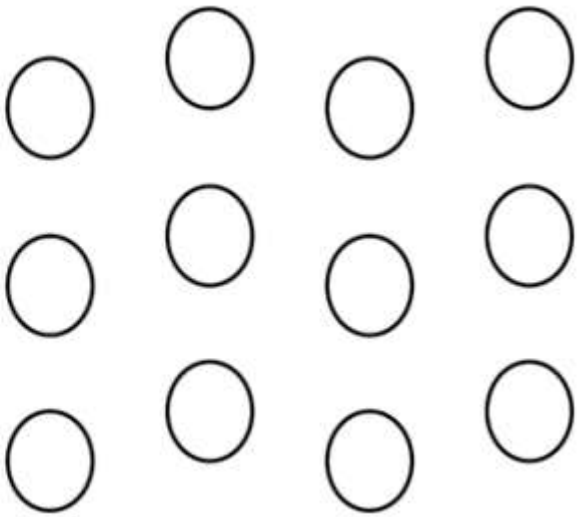

Colorea 10 círculos

Fecha:_____

Aplica lo aprendido

Te invito a contar y graficar los números del 1 al 10.

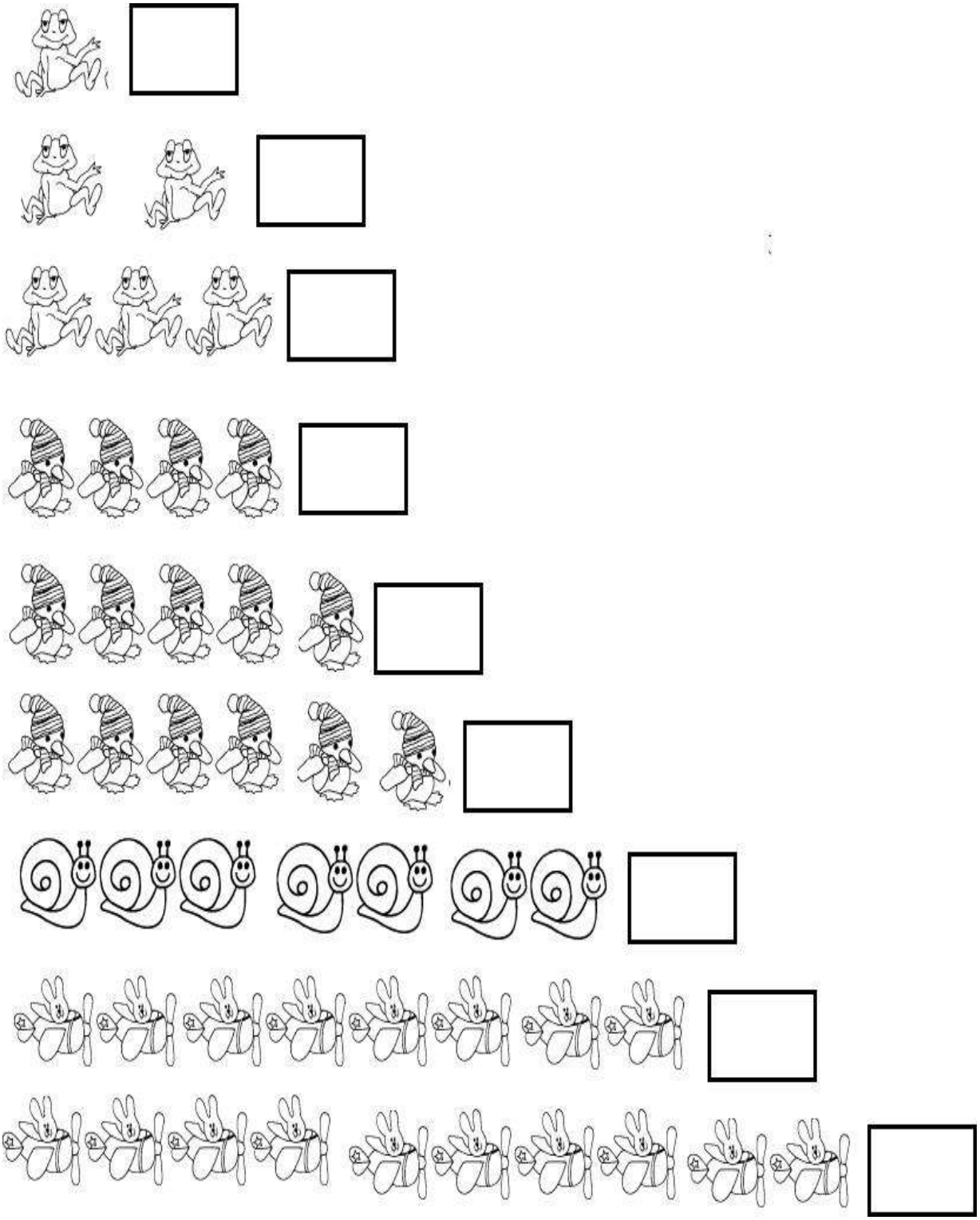

Te invito a contar y graficar los números en cada conjunto.

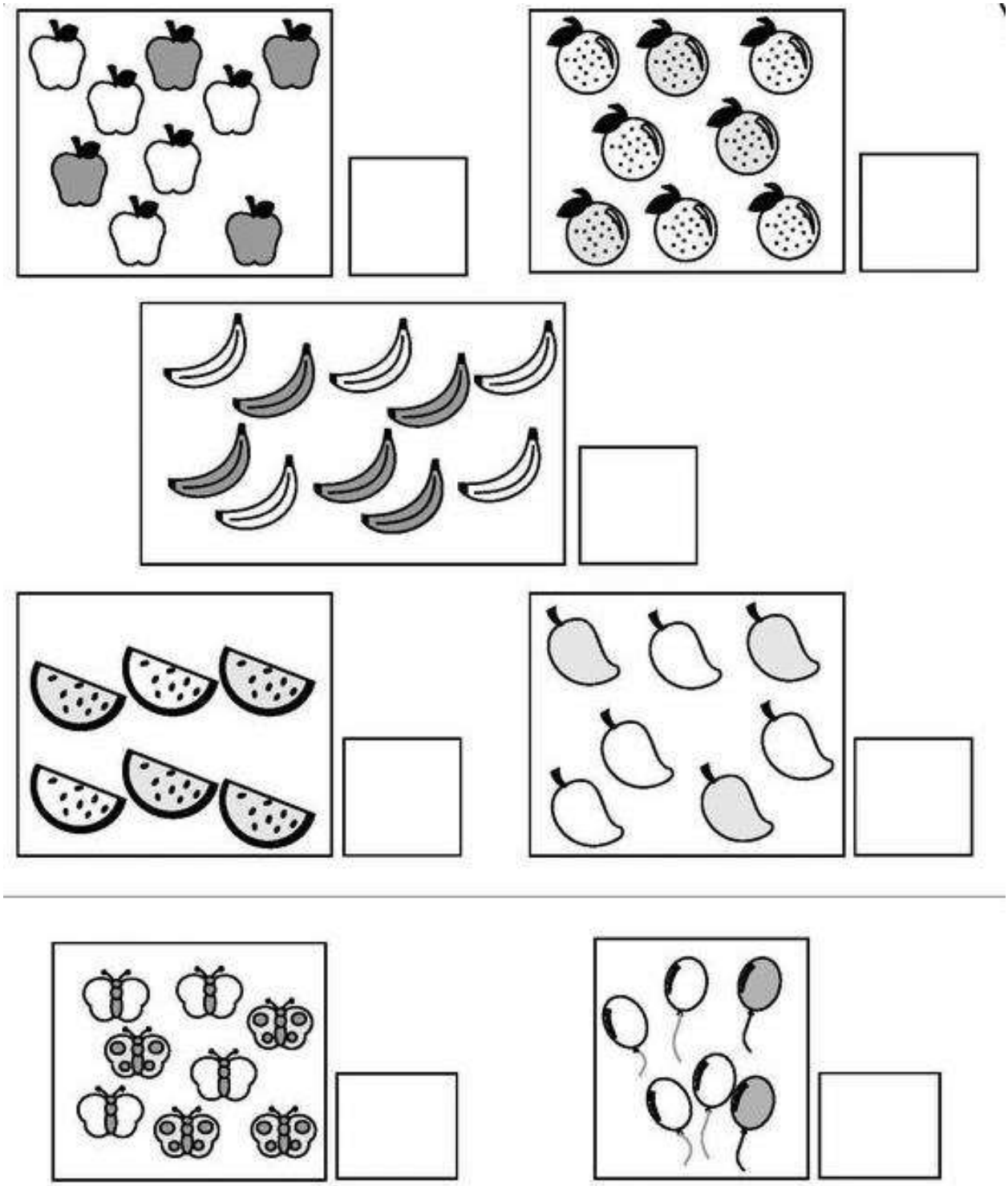

Fecha:_____

Te invito a repasar los números que aprendimos.

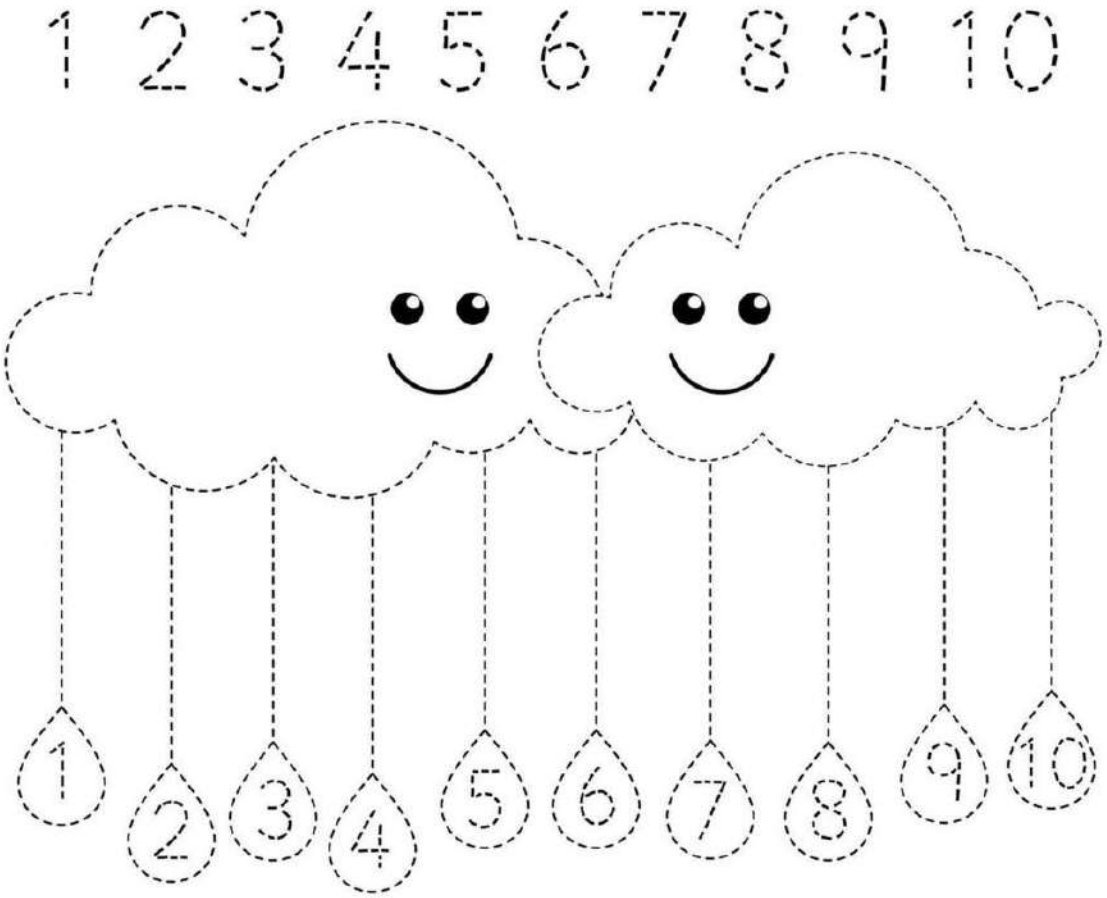

Te invito a completar las secuencias numéricas.

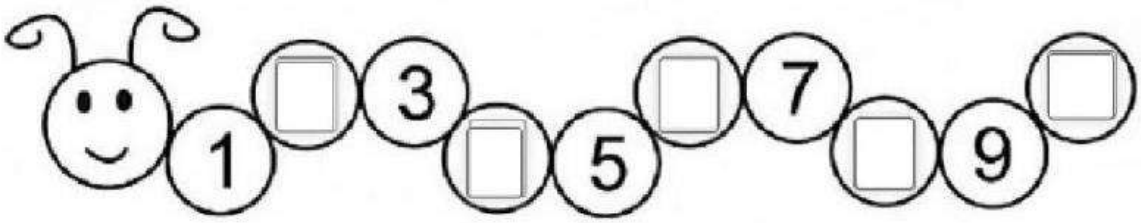

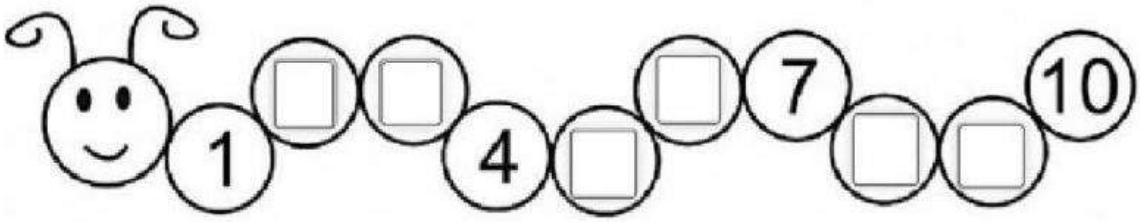

Fecha:_____

Número 11

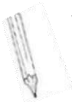

Verbalización: punto de partida, subo diagonal bajo vertical.

Repasa con tu lápiz el número 11

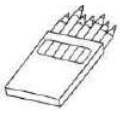

Colorea de muchos colores.

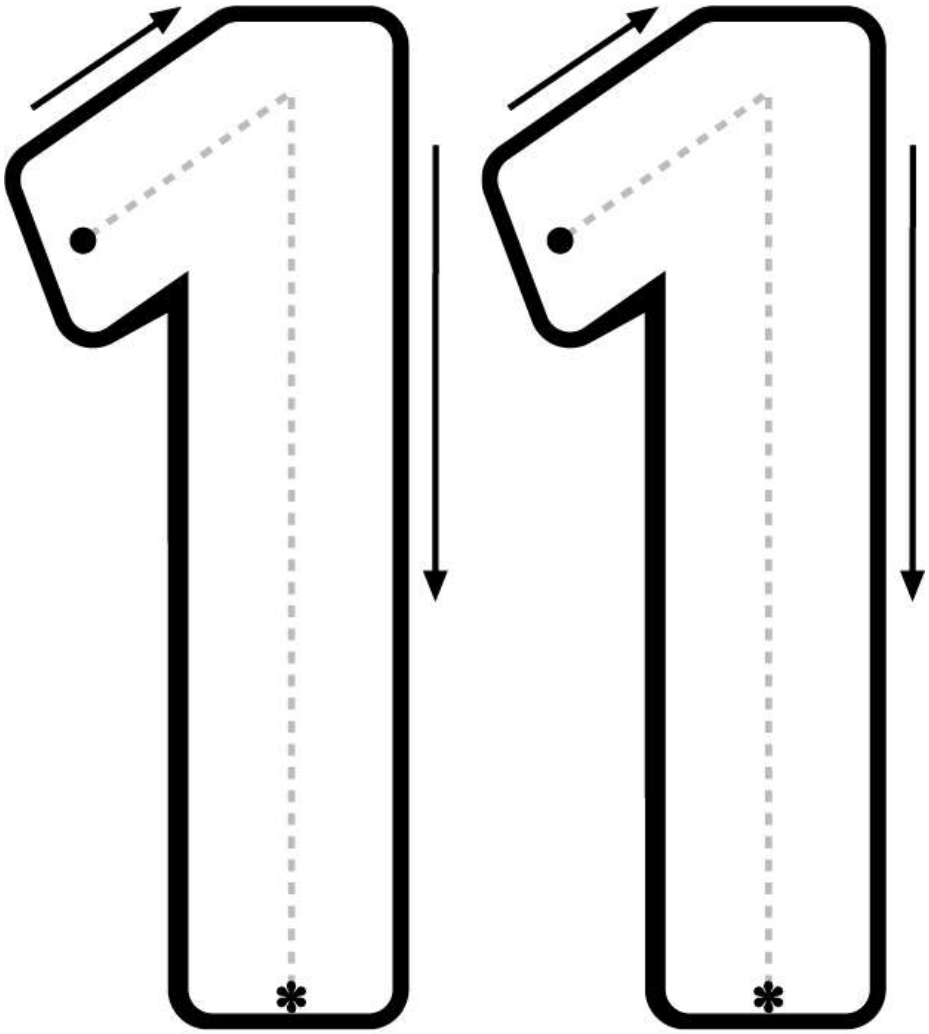

Fecha:_____

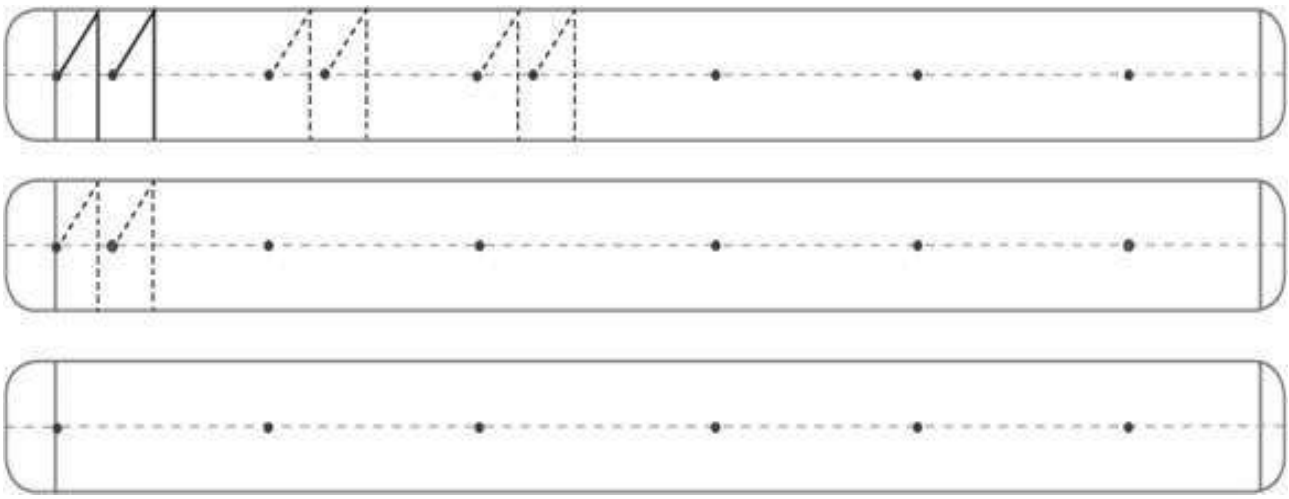

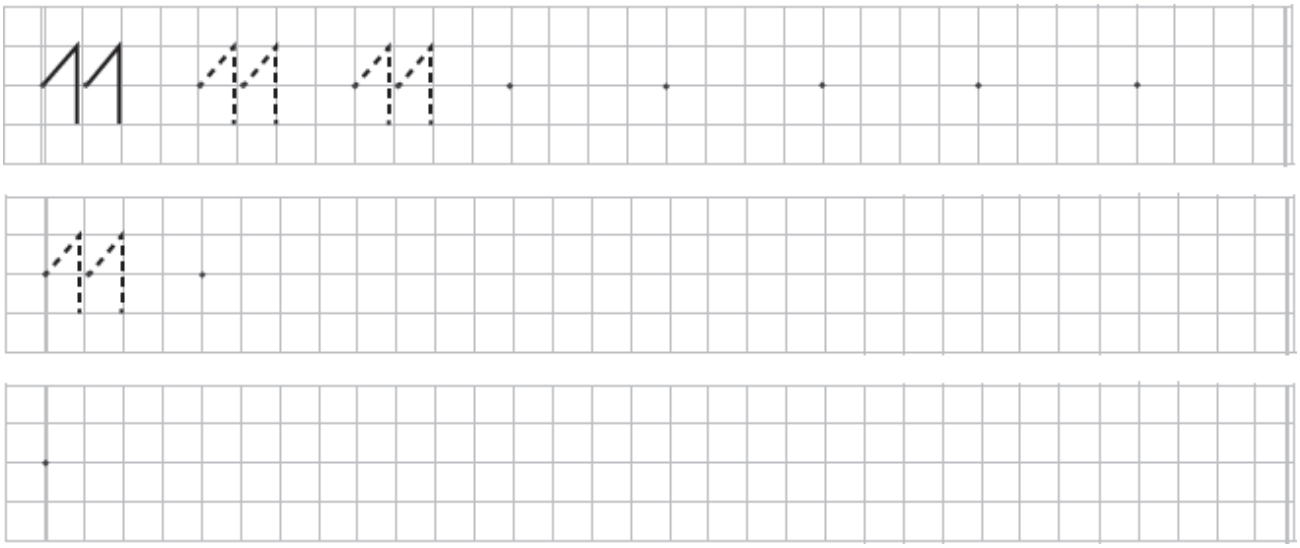

Te invito a graficar.

Fecha:_____

Cuenta y pinta 11 pelotas.

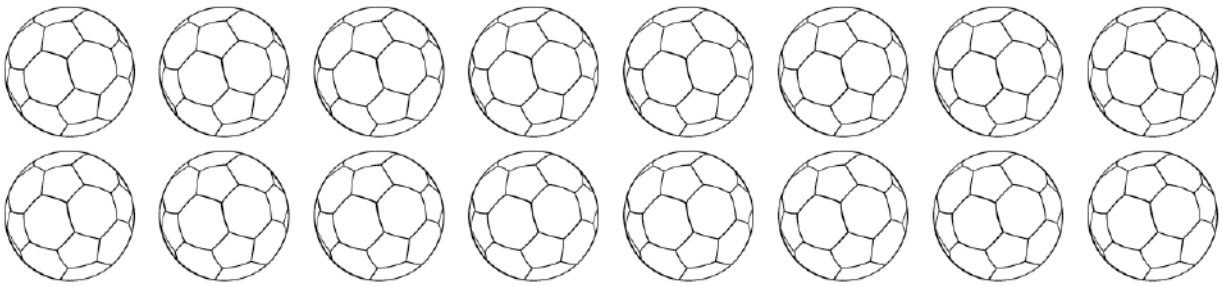

Dibuja las flores que faltan para completar 11.

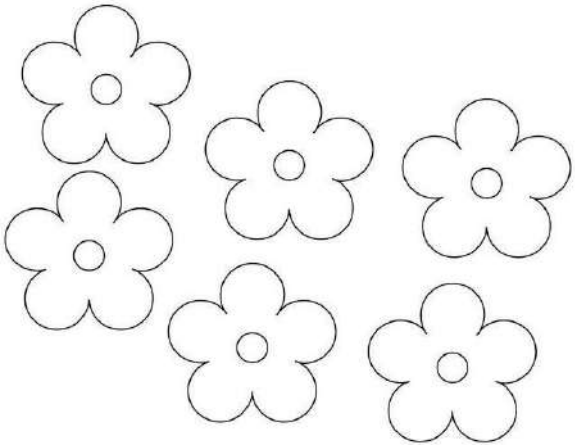

Fecha:_____

Número 12

Verbalización: punto de partida, subo diagonal, bajo verticalPunto de partida, curva diagonal y línea recta horizontal.

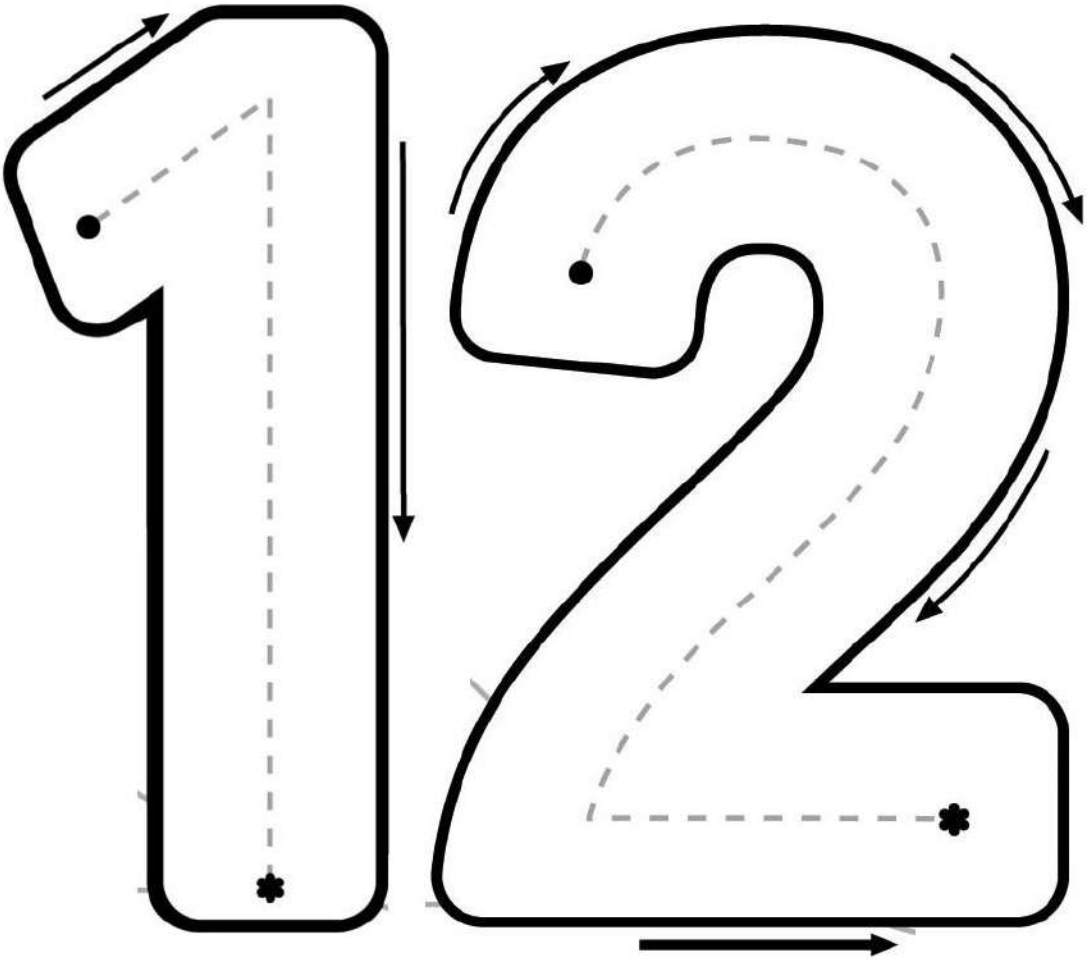

Rellena con goma Eva picada

Fecha:_____

12 12 12

12

12 12 12

12

Fecha:_____

Número 13

Verbalización: Punto de inicio, subo diagonal y bajo vertical. Bajo curva a derecha uno y dos

Con tu lápiz remarca el número, luego achura con líneas curvas.

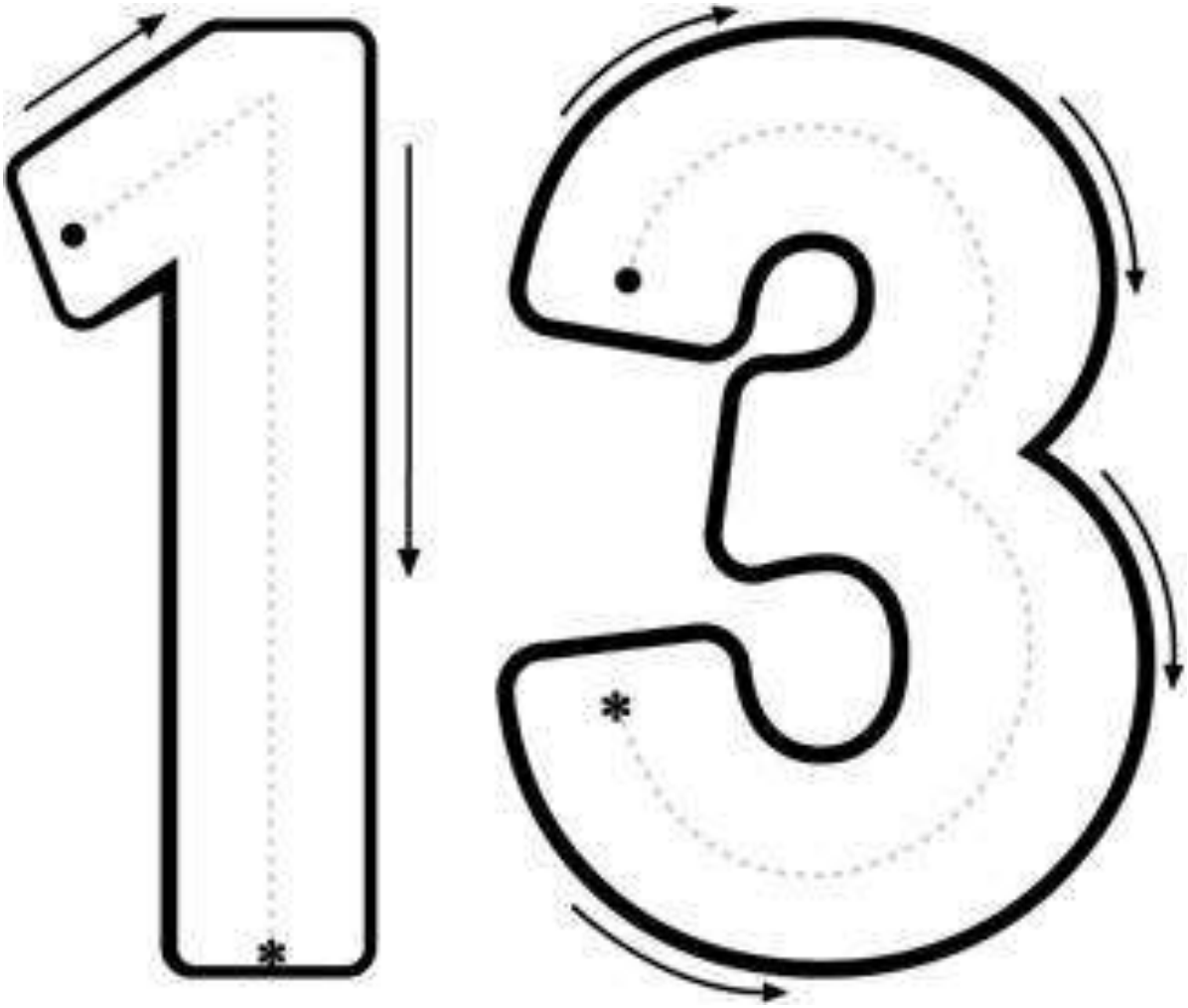

Fecha:_____

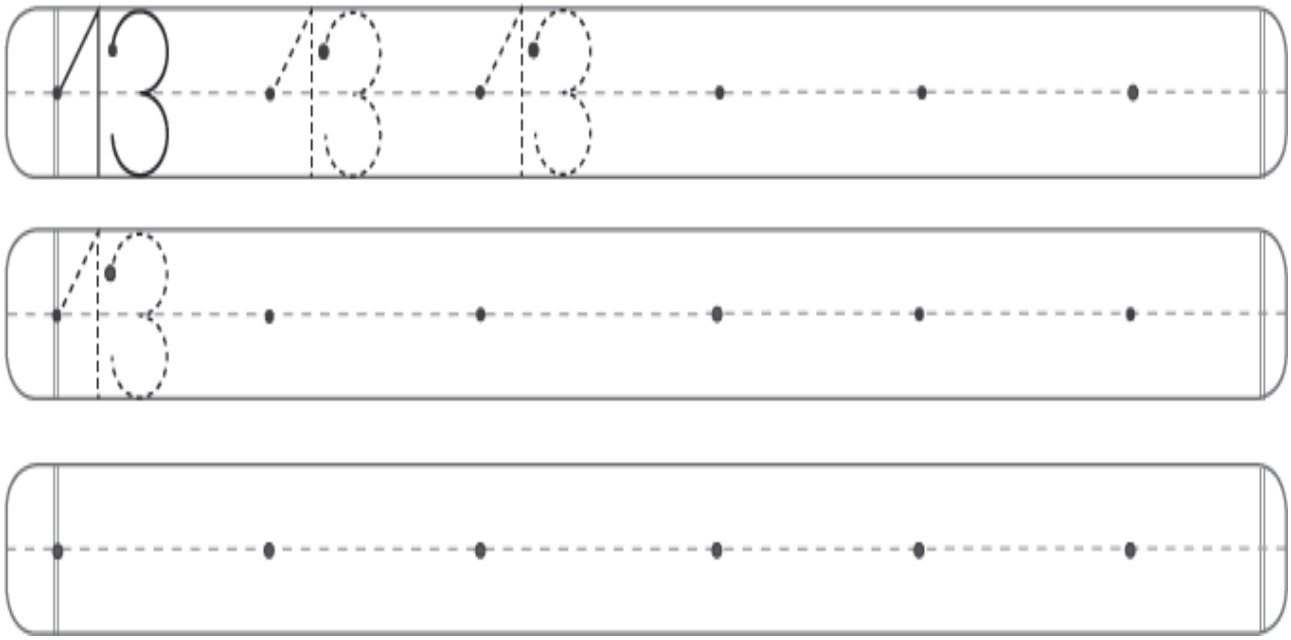

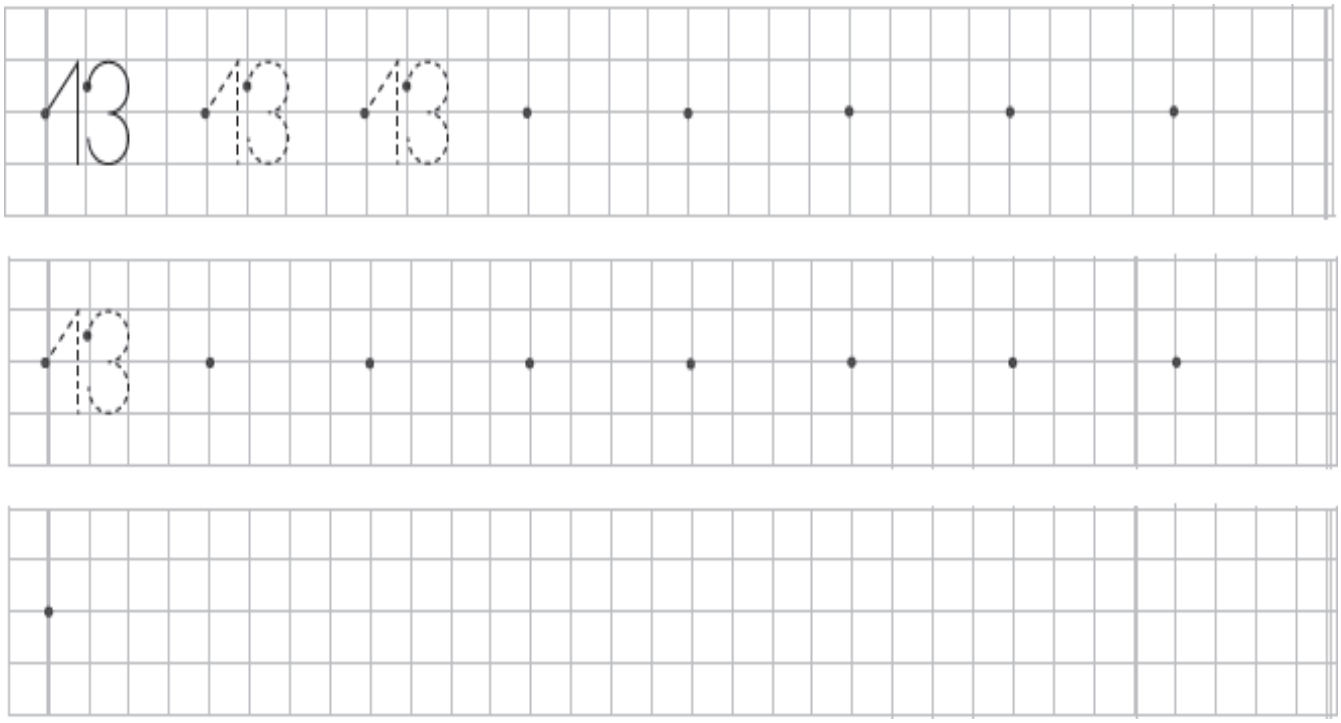

Fecha:_____

Número 14

Verbalización: Punto de partida, subo diagonal y bajo vertical
Bajo línea vertical, doblo línea horizontal, levanto bajo y bajo recto dos.

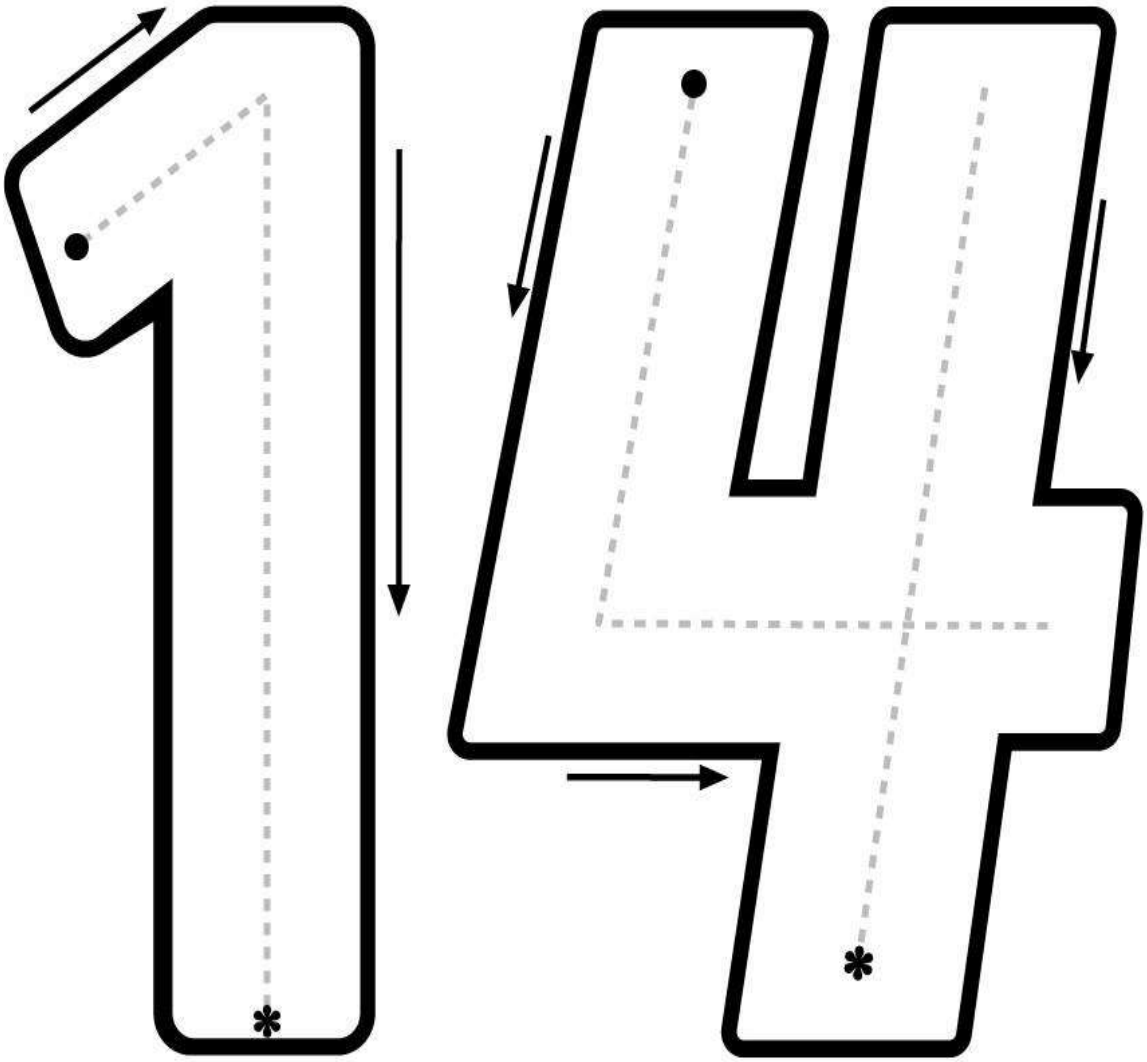

Rellena con papel lustre picado.

Fecha:_____

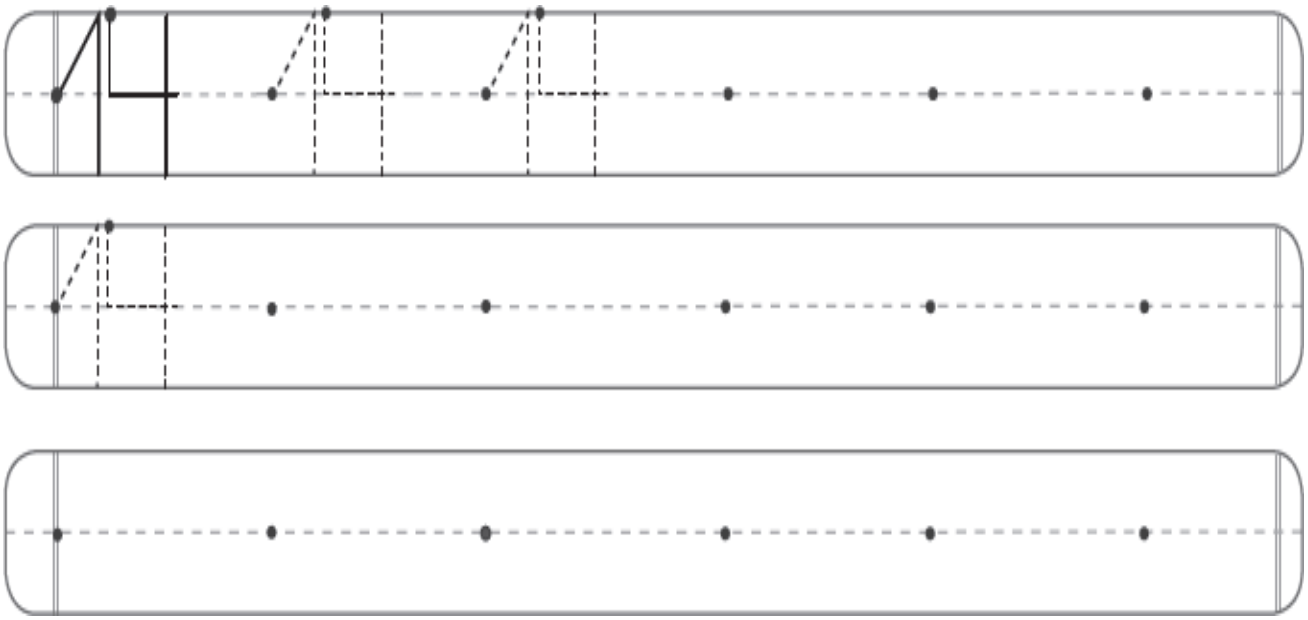

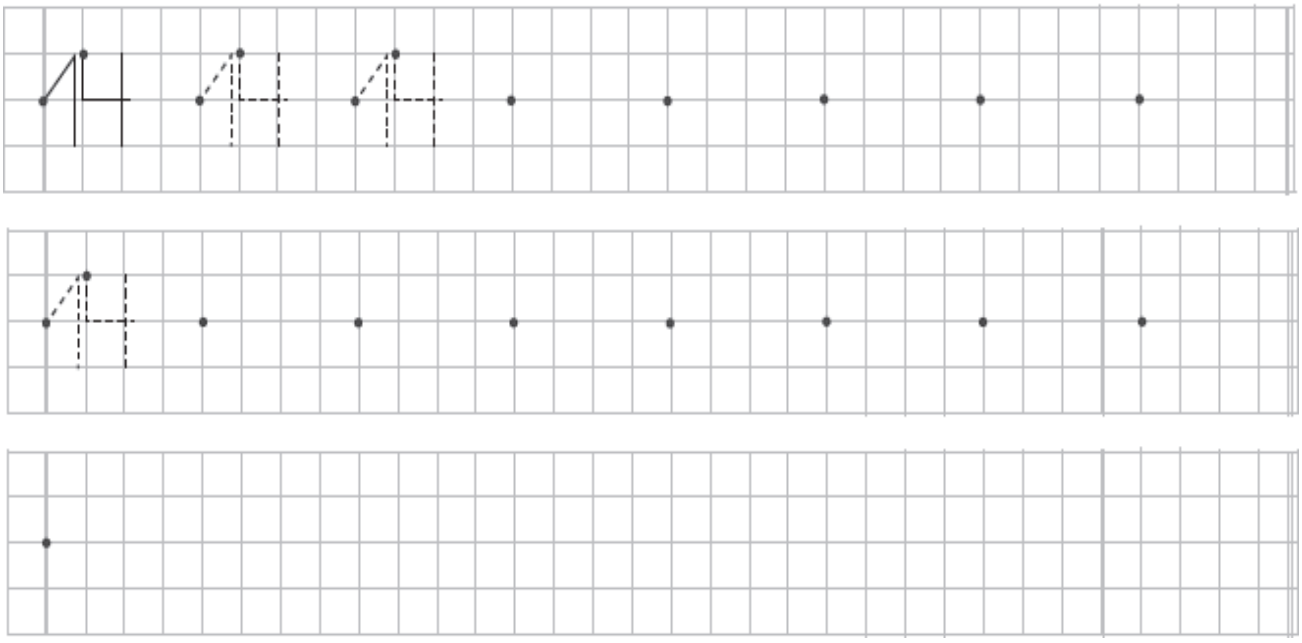

Grafica:

Fecha:_____

Número 15

Verbalización: Punto de partida, subo diagonal y bajo vertical
Avanzo recto a la izquierda, bajo vertical, línea curva a la derecha.

Rellena con goma Eva picada.

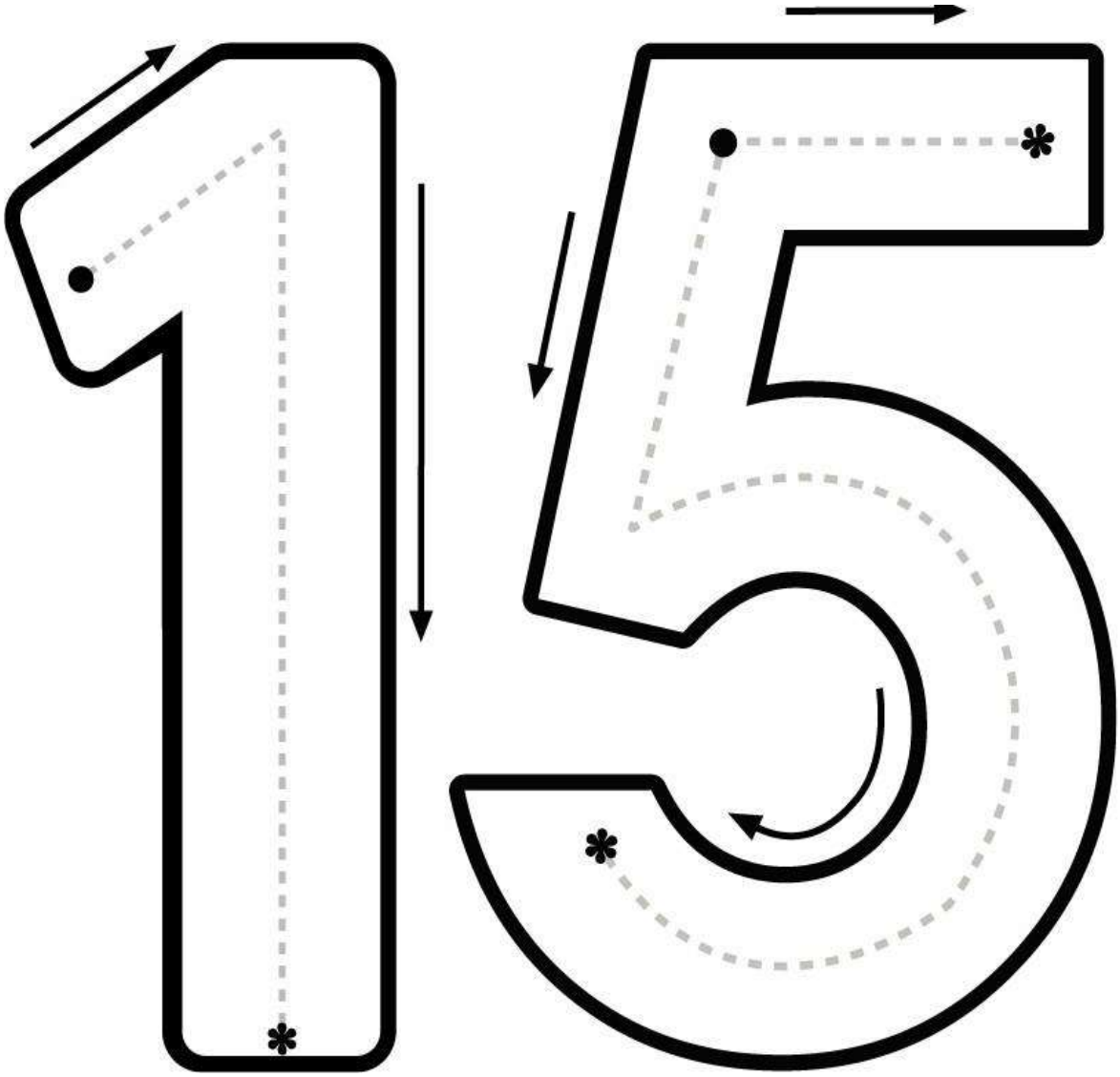

Fecha:_____

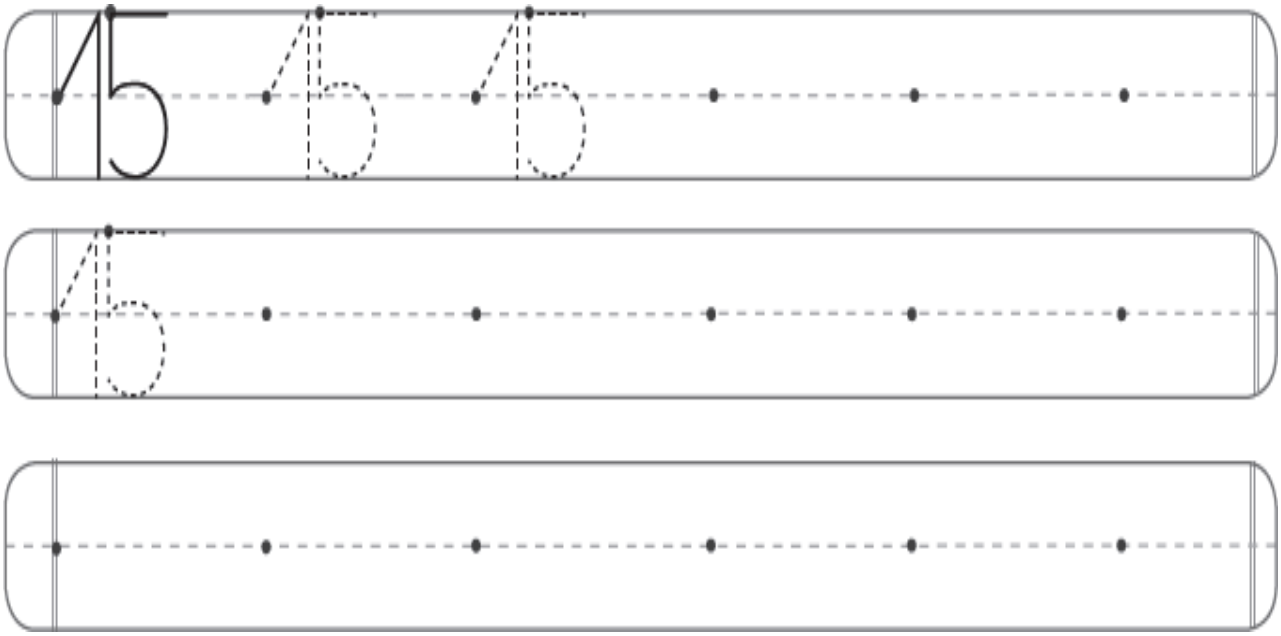

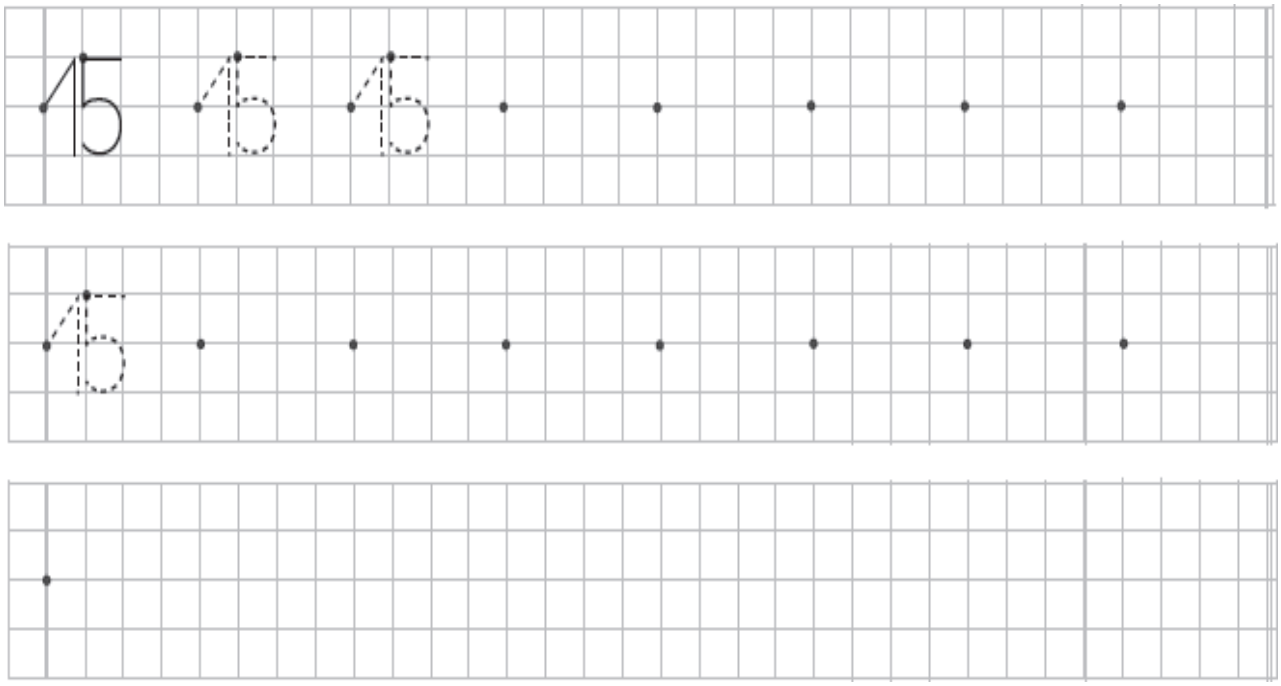

Fecha:_____

Número 16

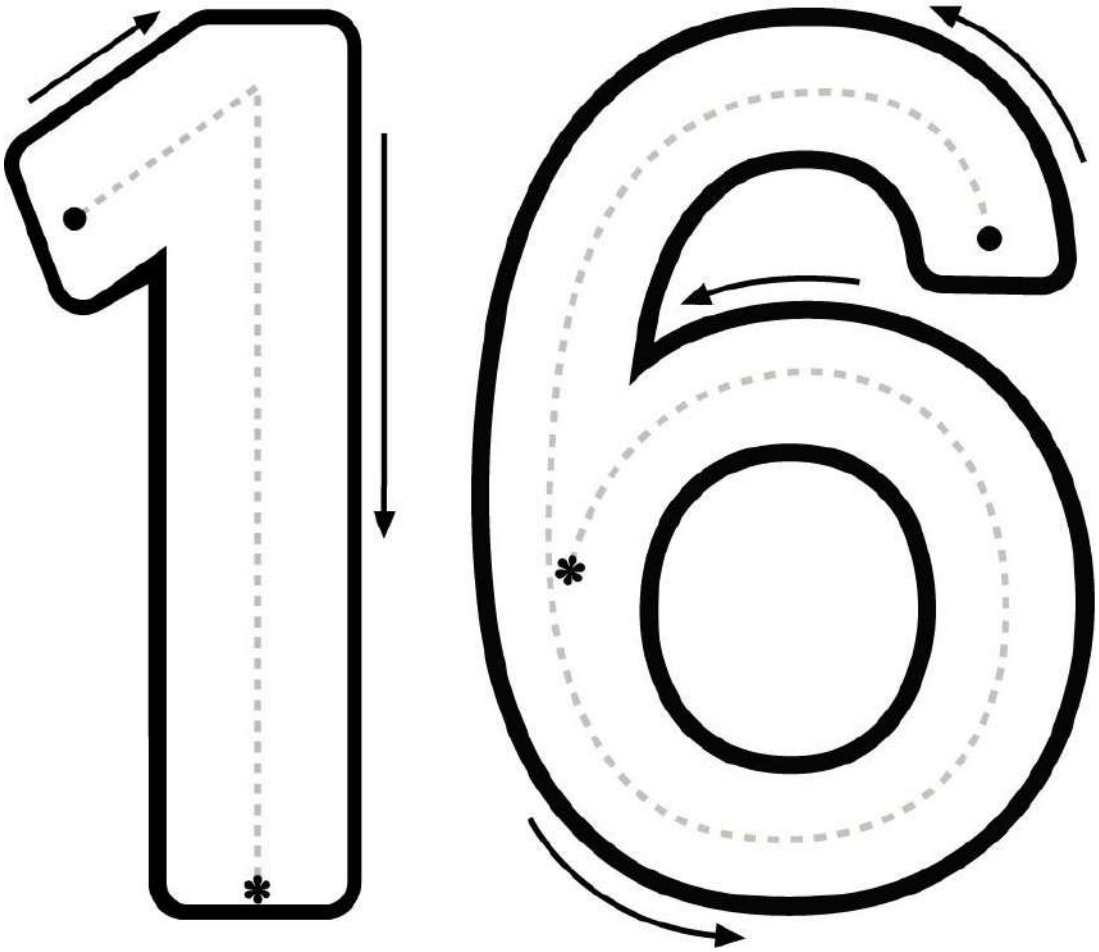

Verbalización: punto de partida subo diagonal y bajo vertical
Bajo curvo diagonal, círculo a la derecha, cierra.

Grafica muchos 16 alrededor y luego pinta el número.

Fecha:_____

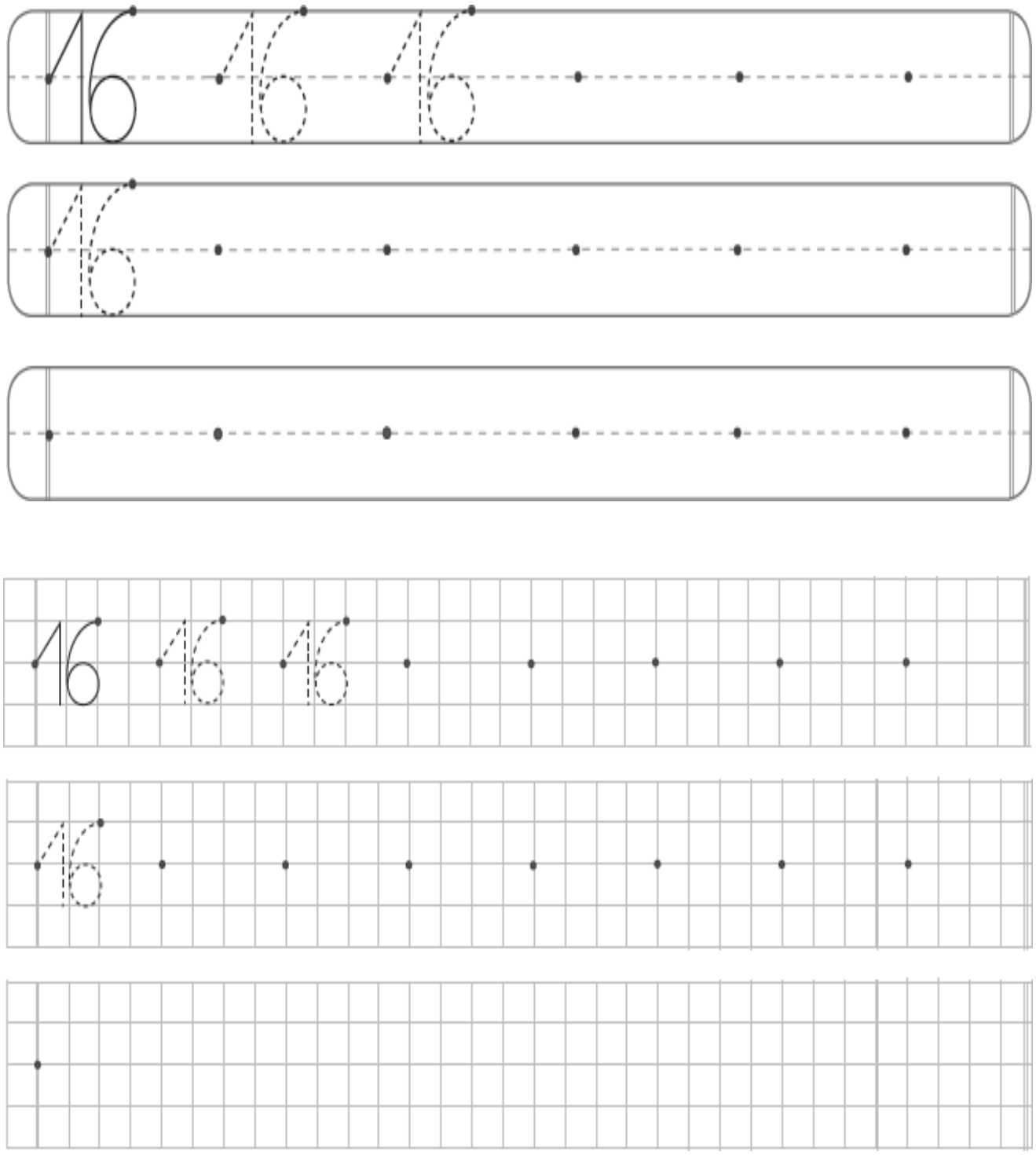

Grafica

Fecha:_____

Número 17

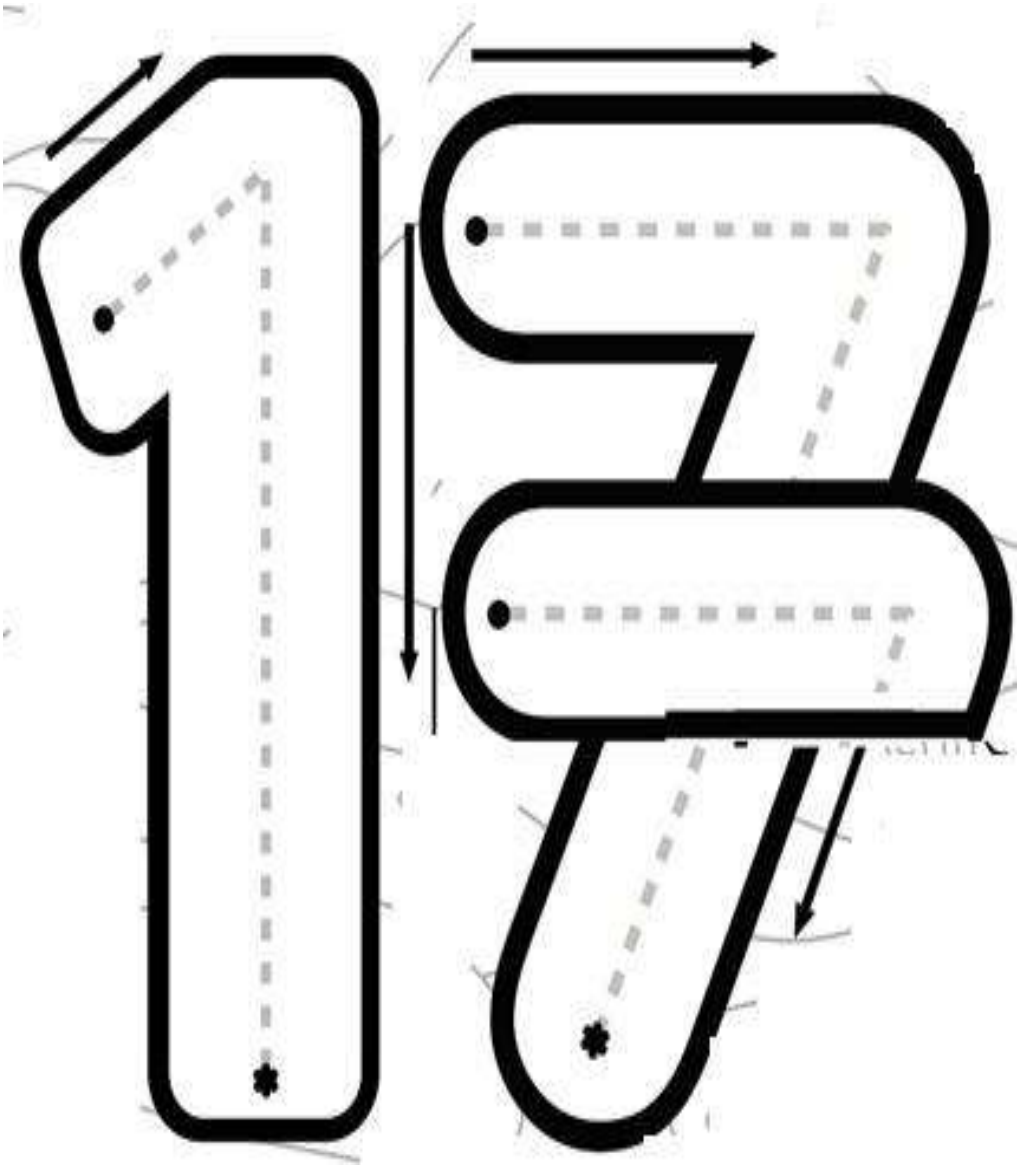

Verbalización: punto de partida, subo diagonal, bajo vertical
Avanzo recto a la derecha, bajo recto dos cuadrados.

Achura con líneas rectas.

Fecha:_____

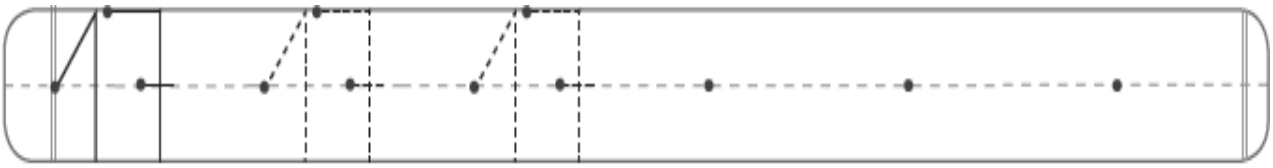

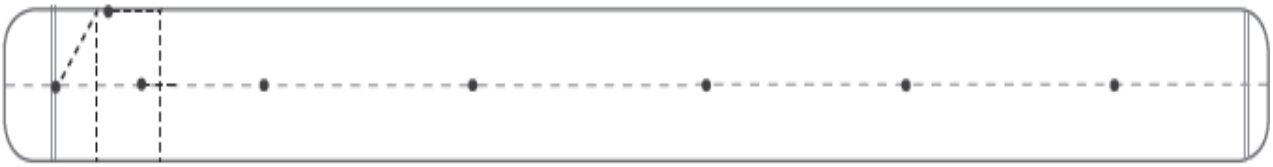

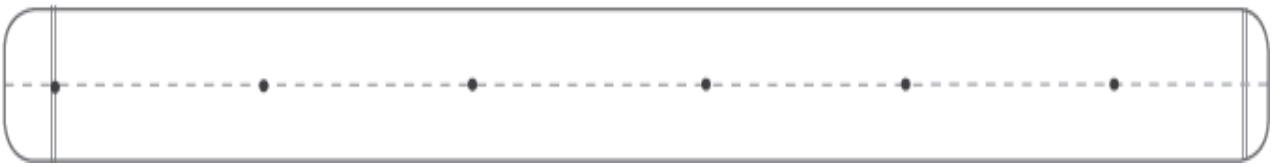

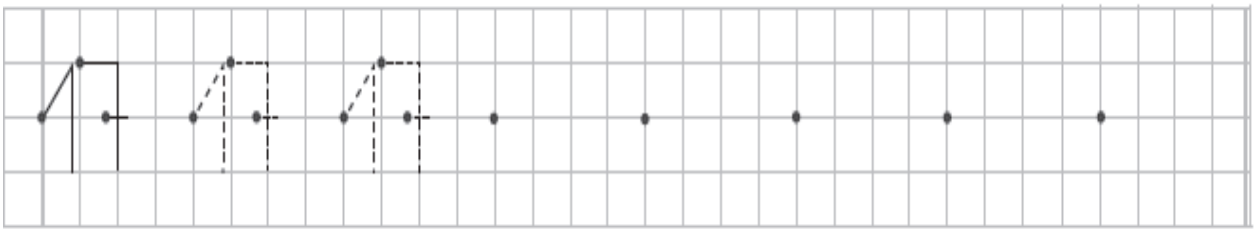

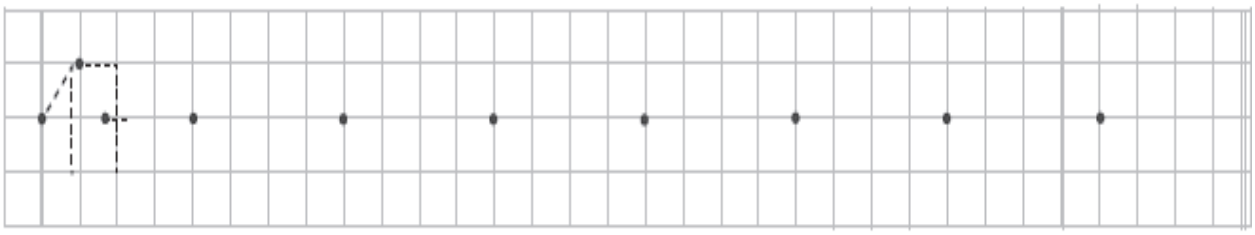

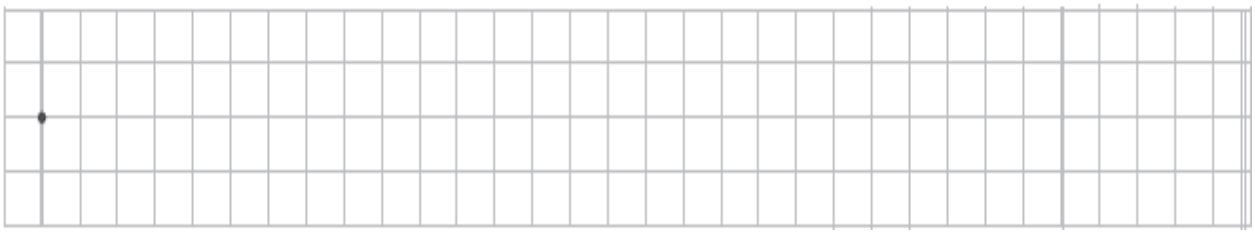

Grafica**:**

Fecha:_____

Número 18

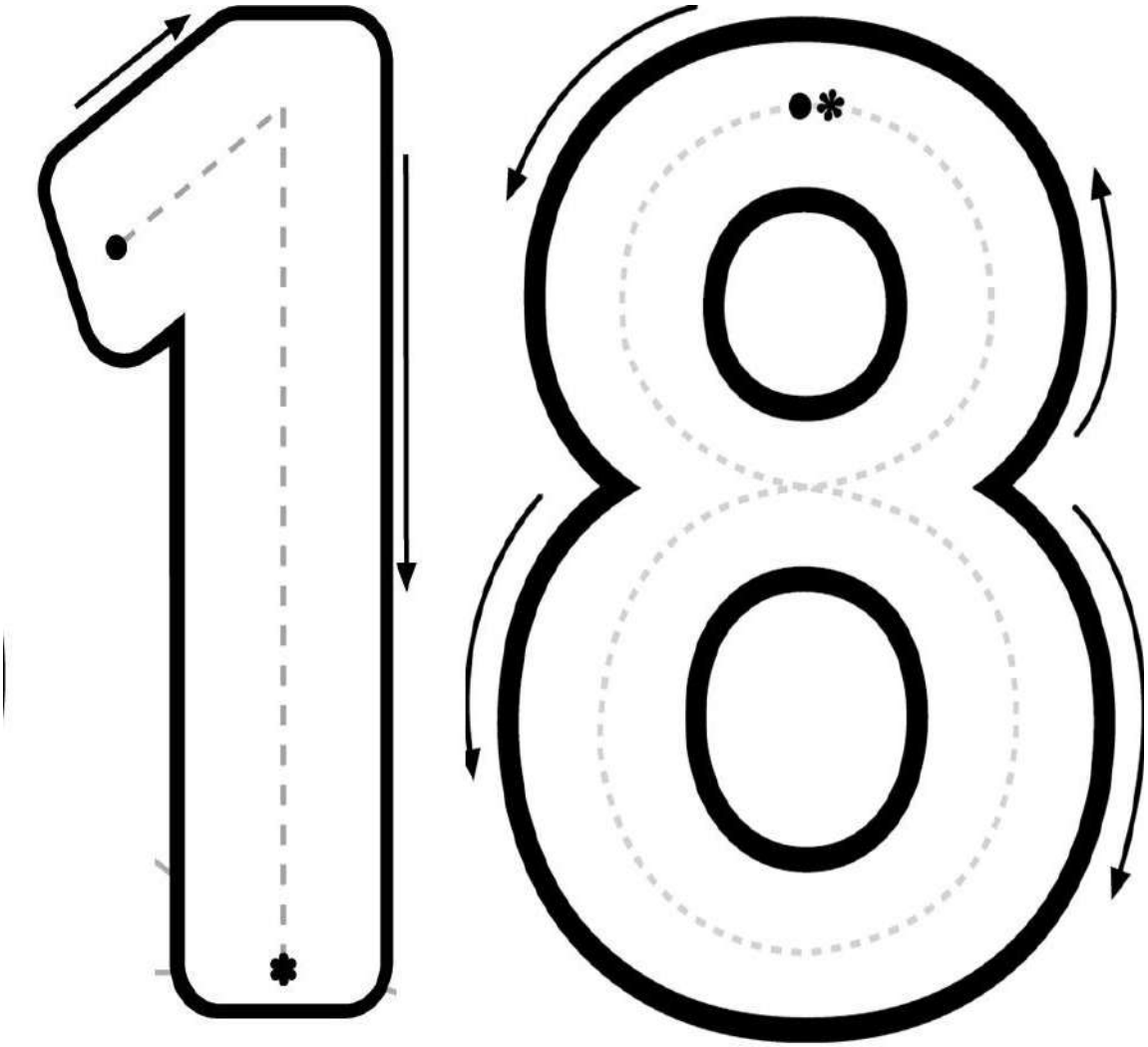

Verbalización: punto de partida, subo diagonal bajo línea recta,
Curva a la izquierda, doblo curvo a la derecha

Fecha:_____

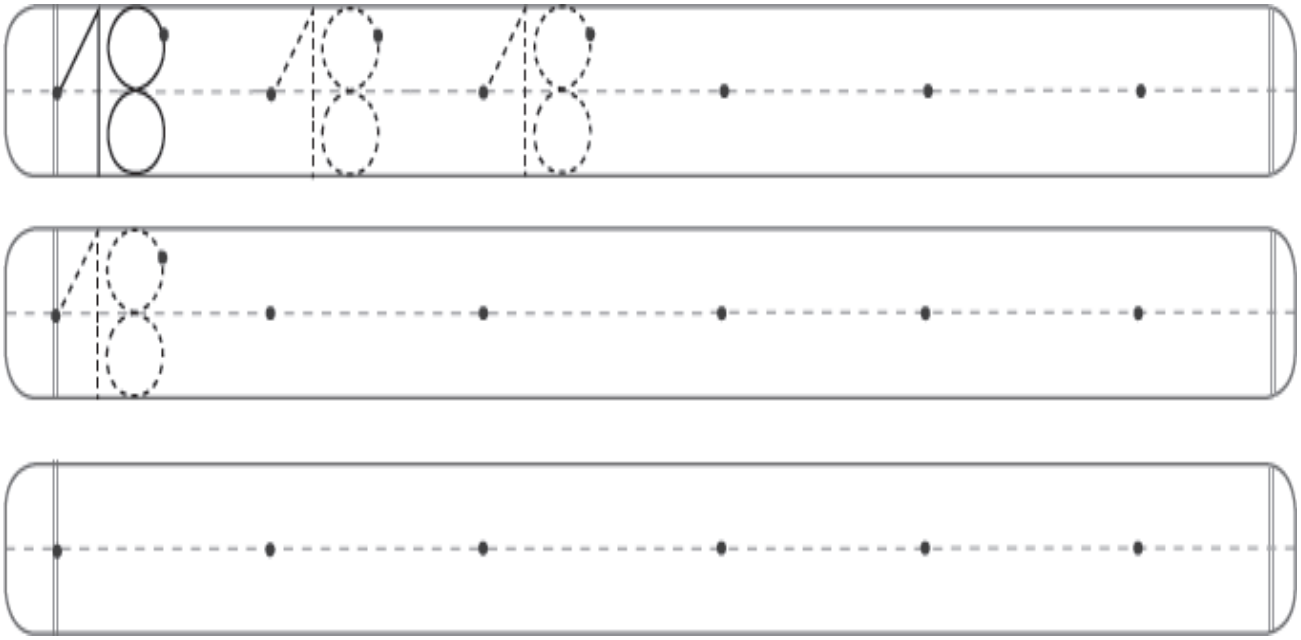

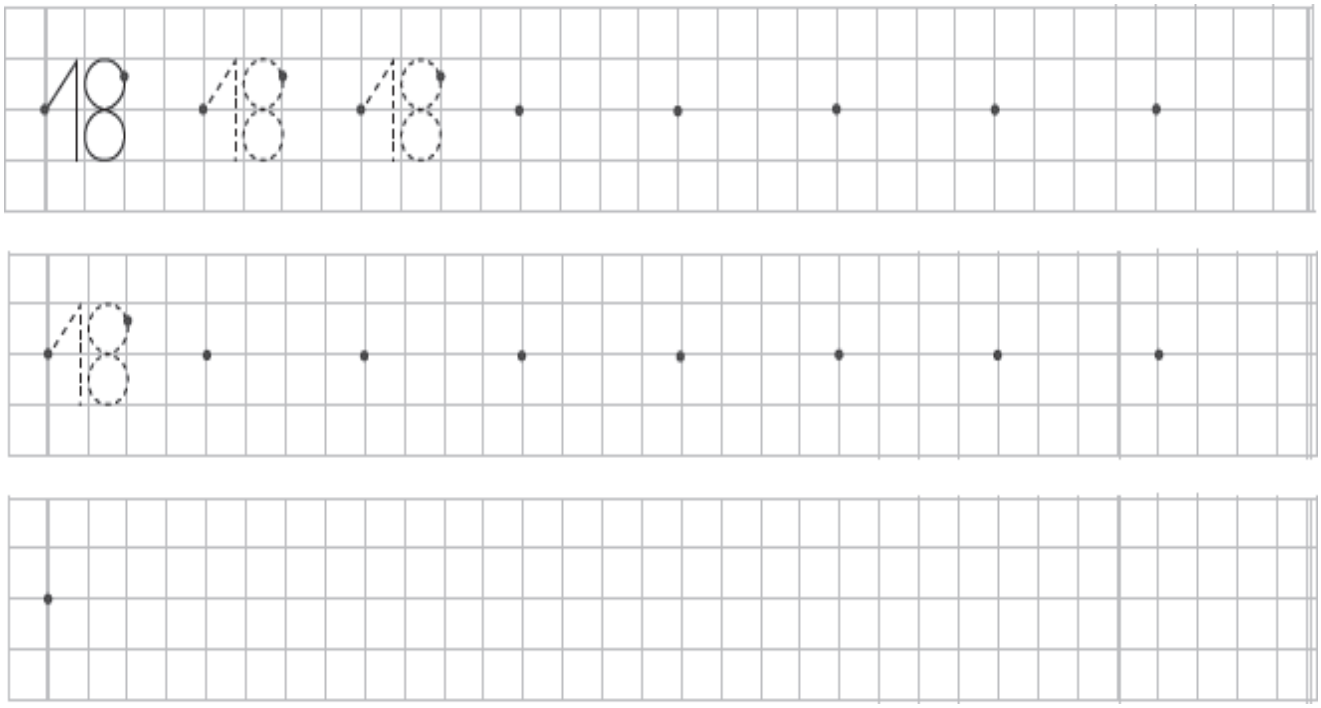

Grafica

Fecha:_____

Número 19

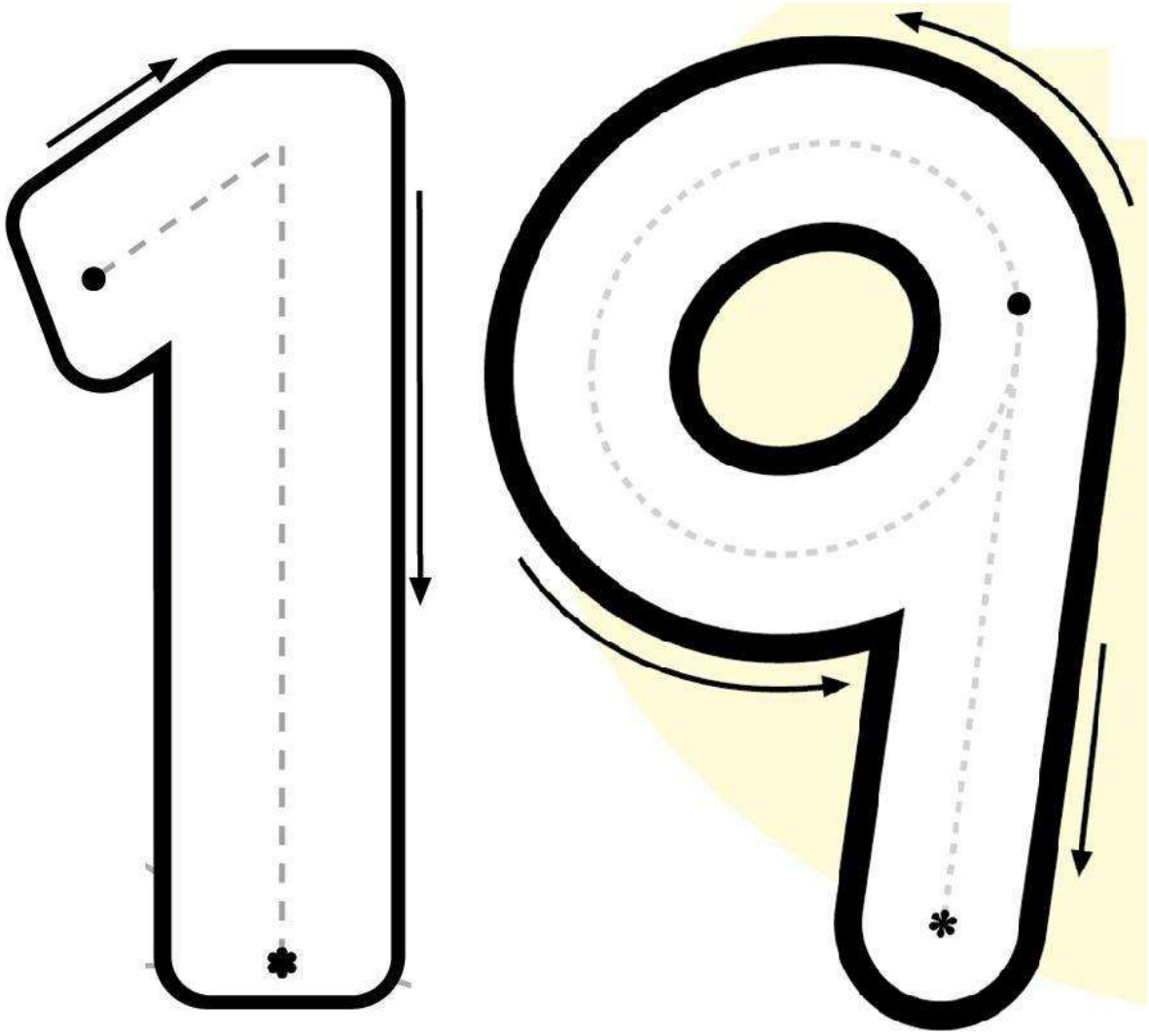

Verbalización: Punto de partida, subo diagonal, bajo recto vertical
Línea curva a punto de inicio, bajo recto vertical dos cuadrados.

Rellena con muchas x de colores.

Fecha:_____

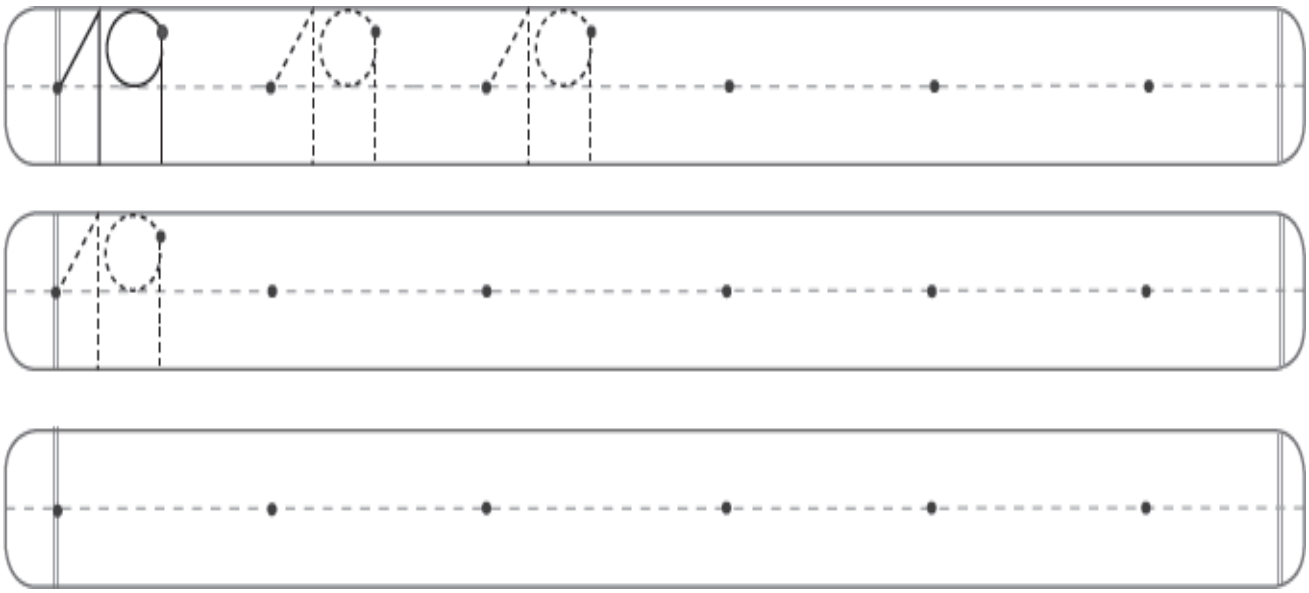

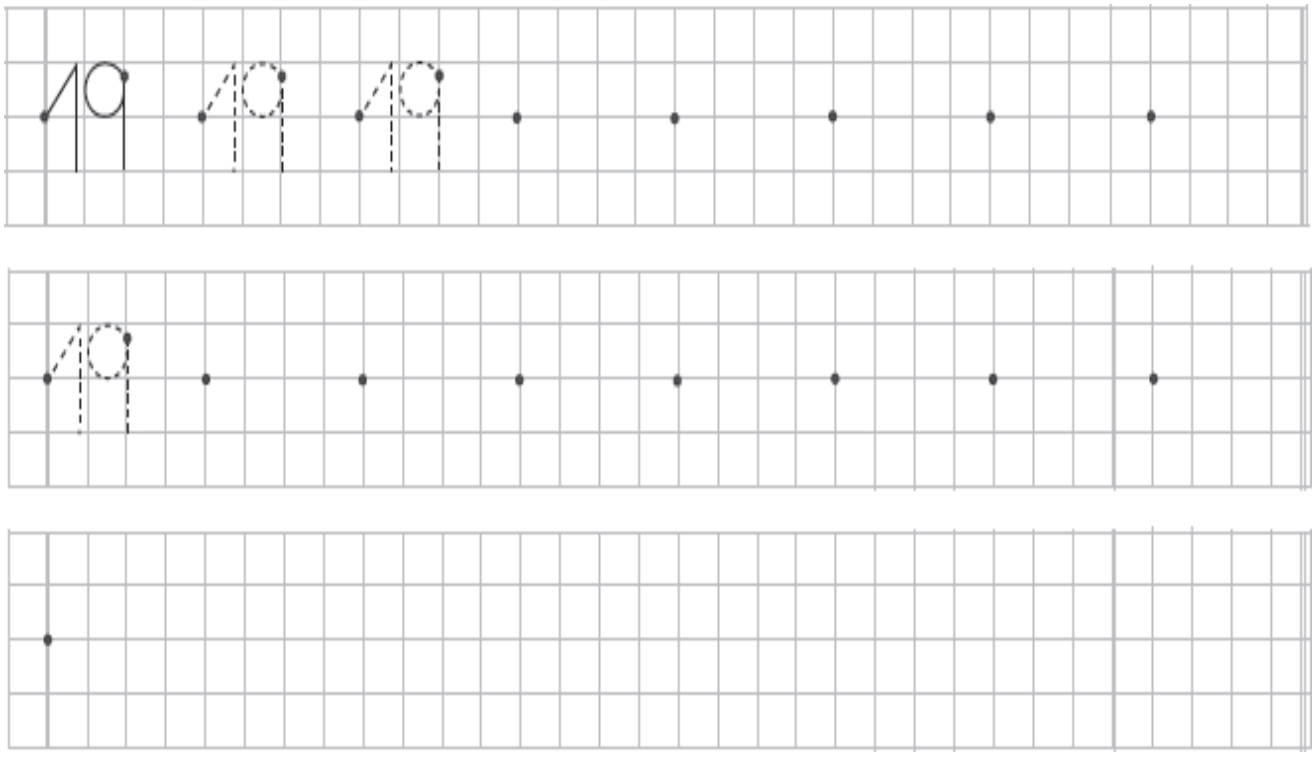

Grafica.

Fecha: _____

Número 20

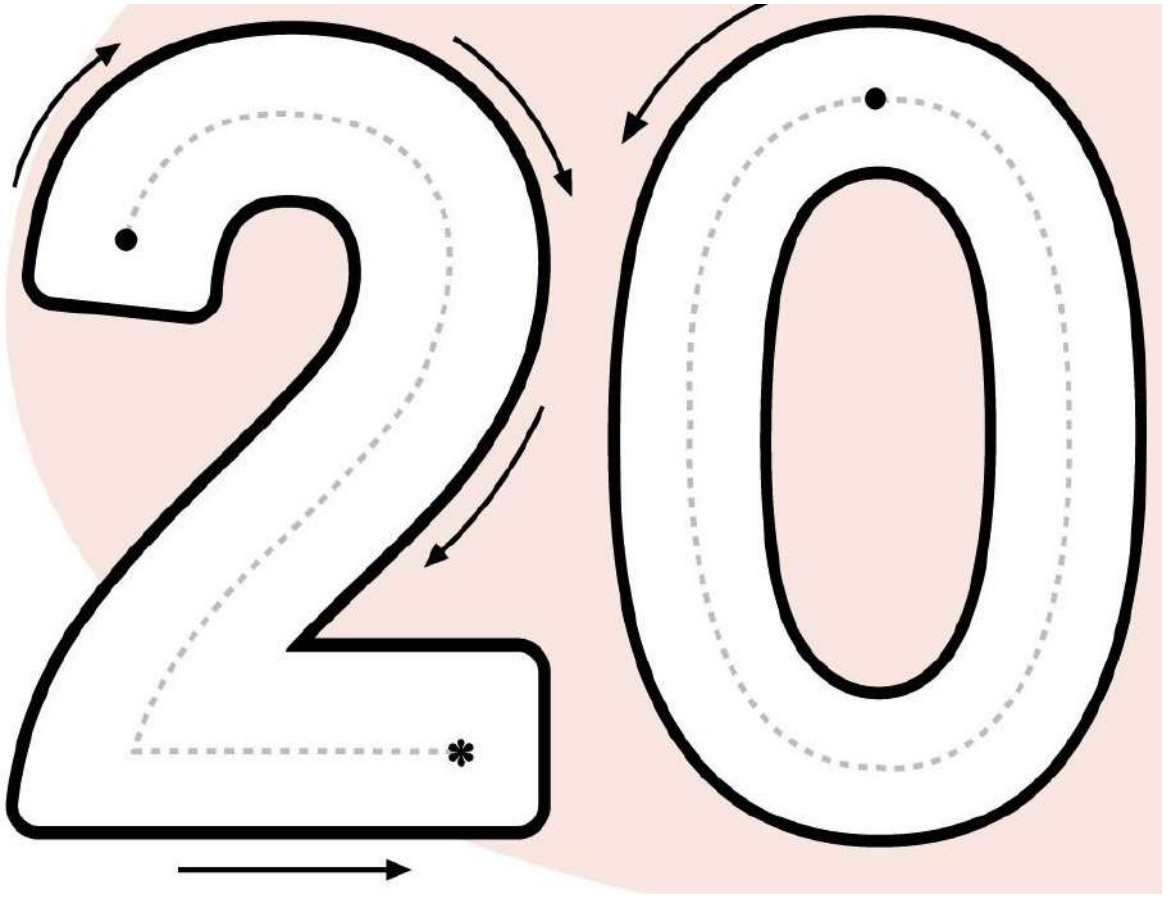

Verbalización: punto de partida bajo diagonal, y línea recta horizontal.
Línea curva en dos cuadrados, me devuelvo hasta el punto de inicio.

Rellena con papel rasgado.

Fecha:_____

Grafica

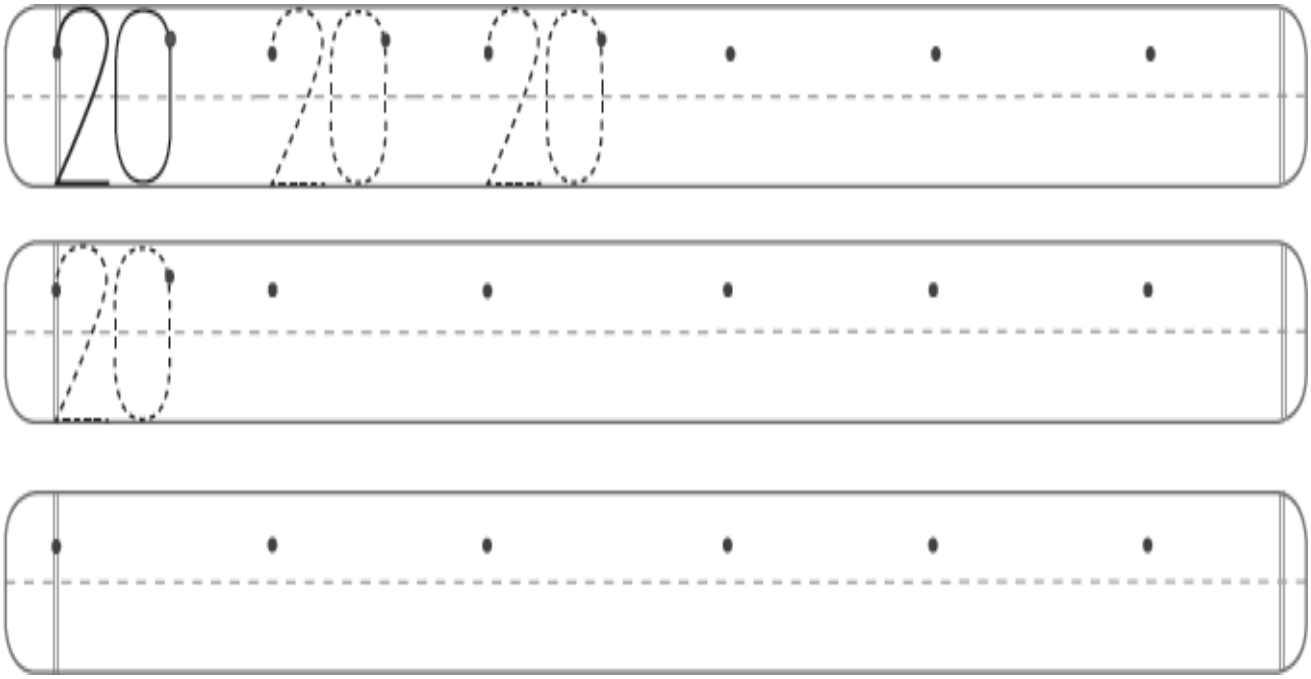

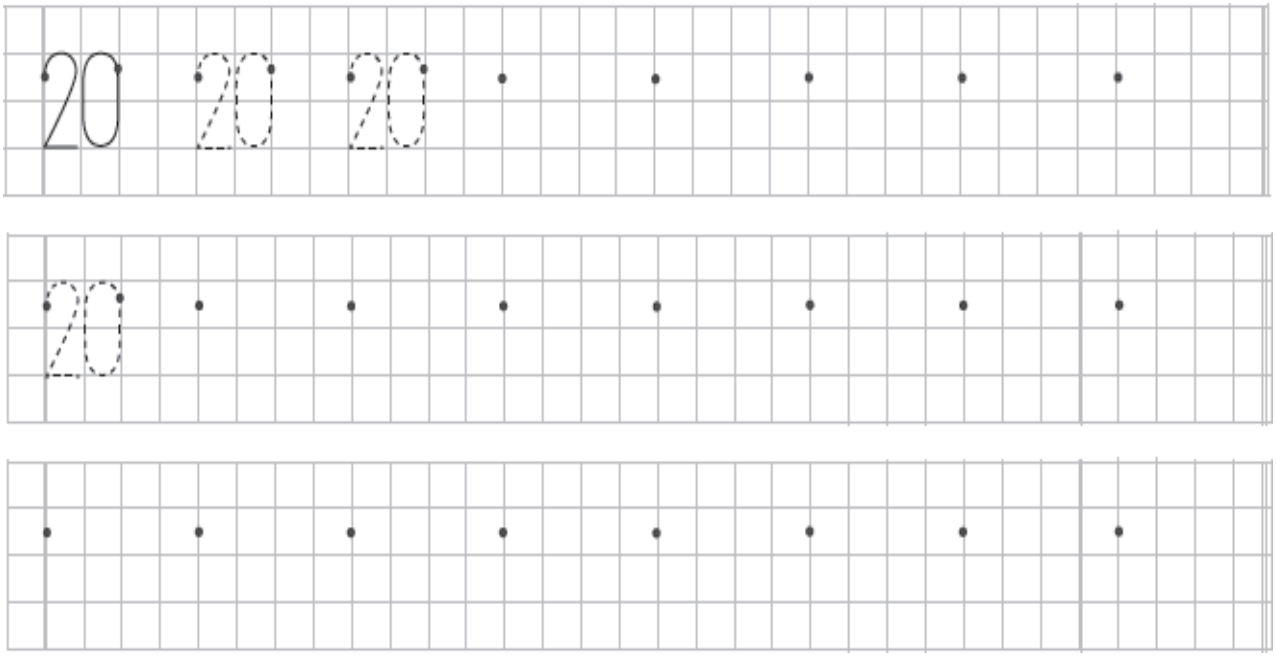

Fecha:_____

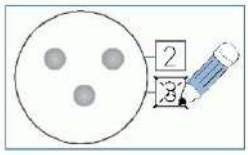

Cuenta las naranjas y marca con una **X** como el ejemplo.

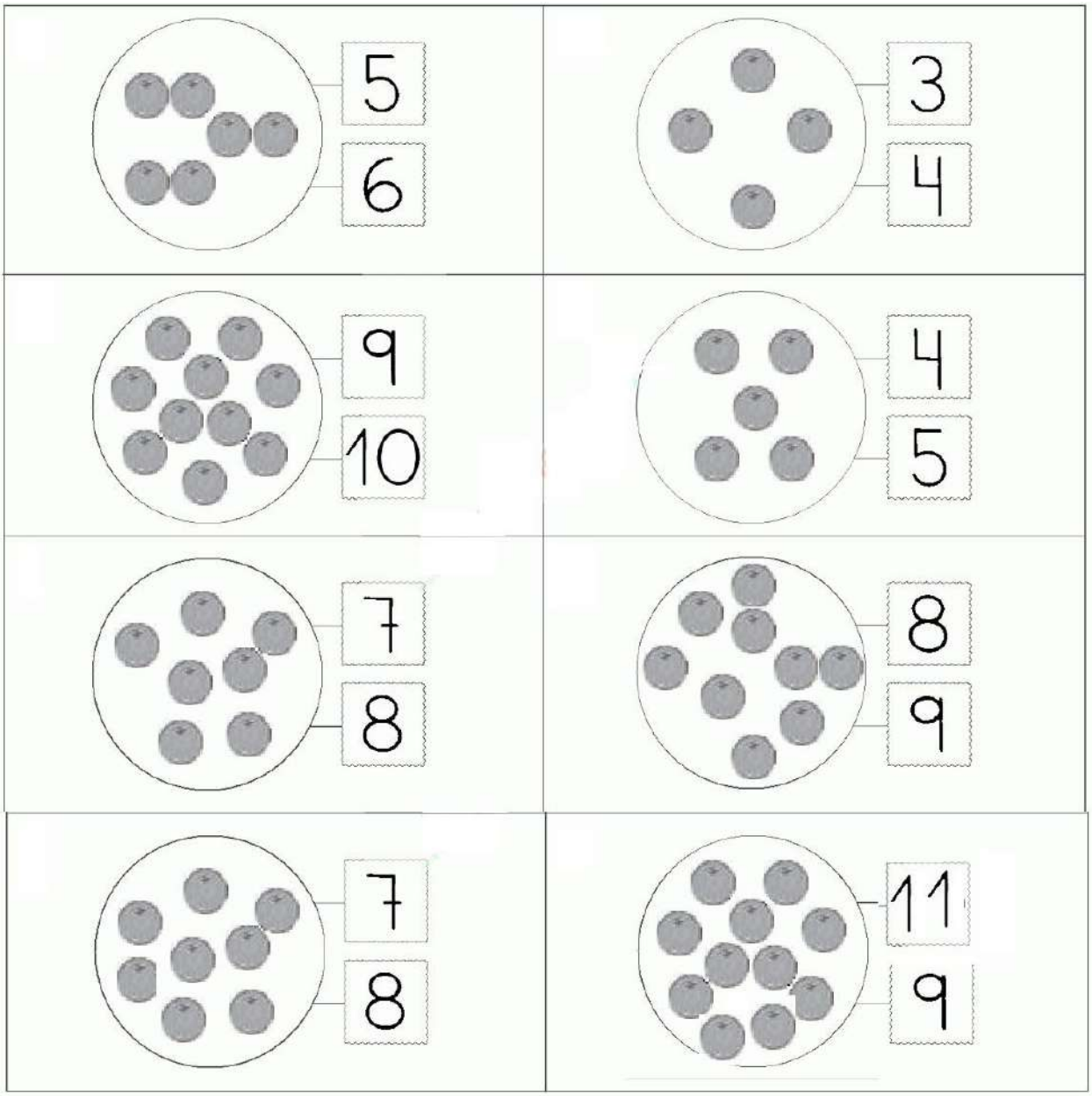

Fecha:_____

Completa las secuencias.

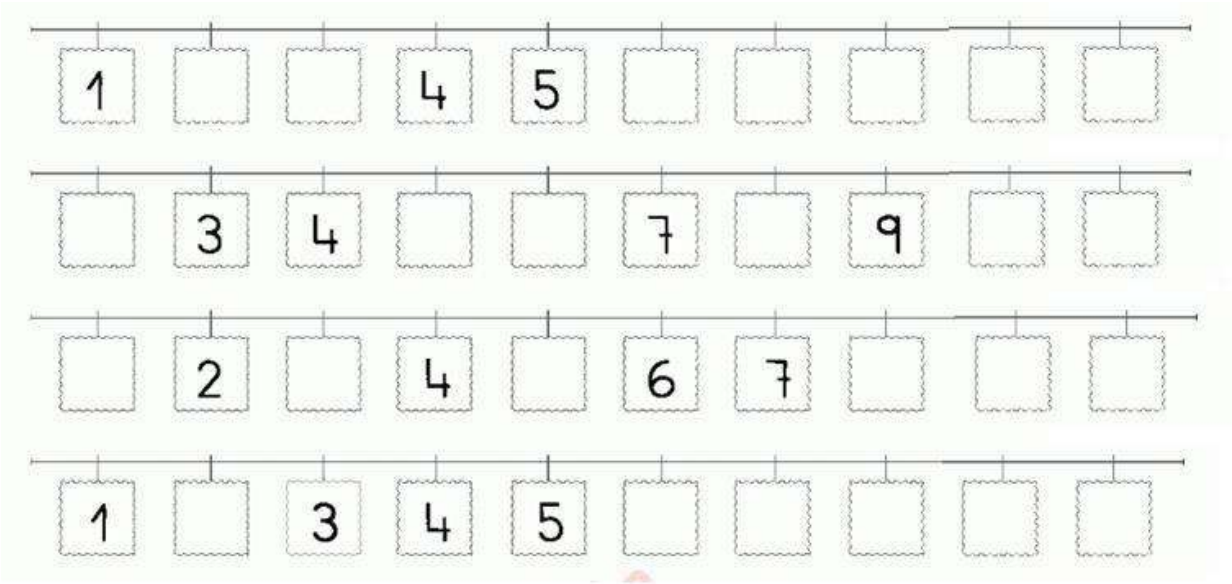

Cuenta y escribe el número que corresponda

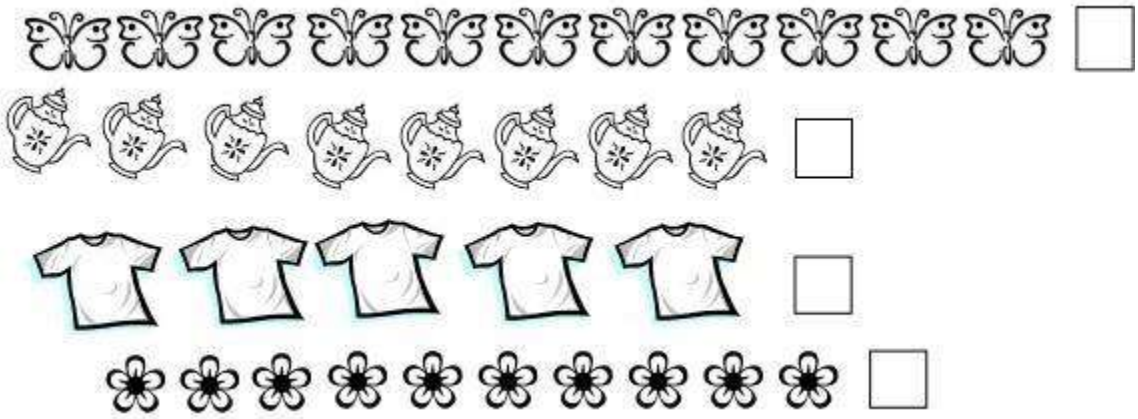

Completa la secuencia.

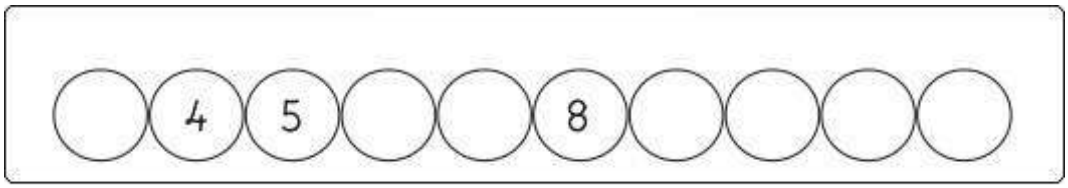

Fecha:_____

En el jardín zoológico hay un sector de lagartijas y tortugas.

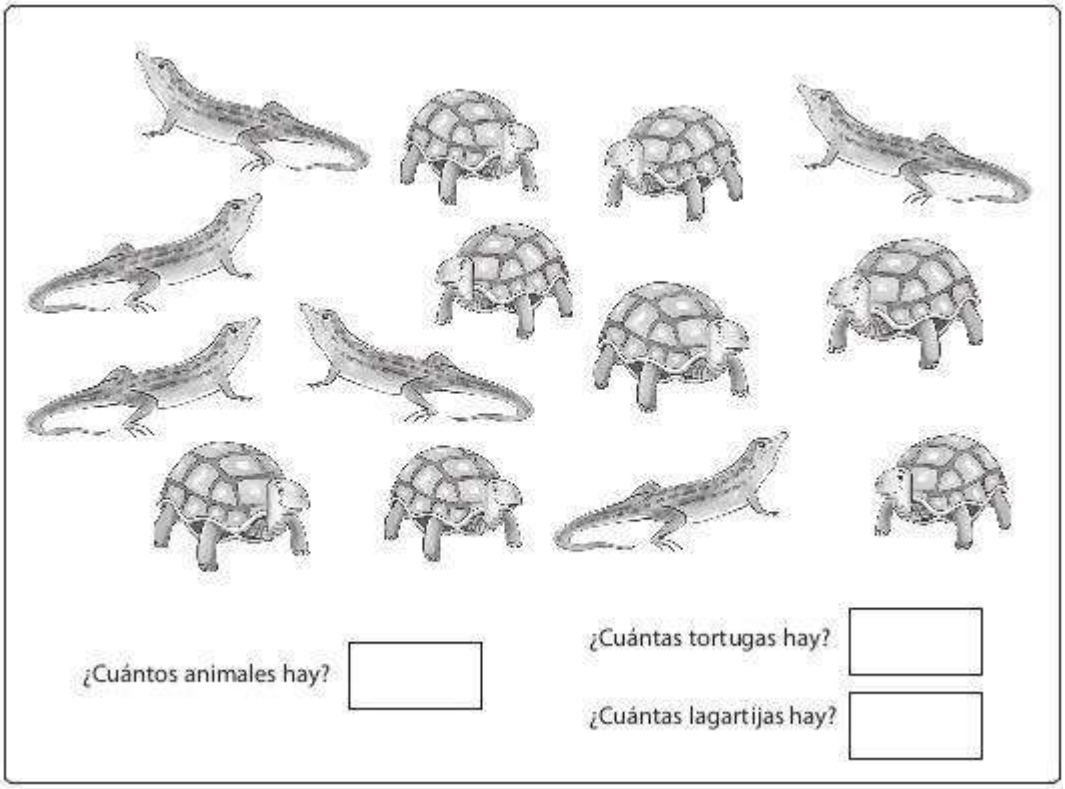

Anota en cada cuadro la cantidad de cada grupo de flores.

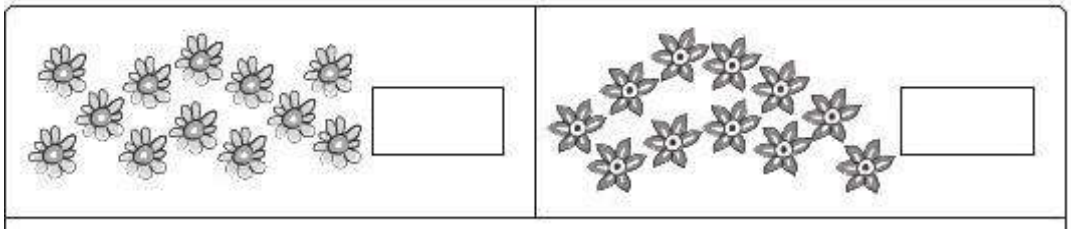

Luego en el recuadro anota el número mayor.

Fecha: _____

Completa uniendo los números del 1 al 15 y luego colorea.

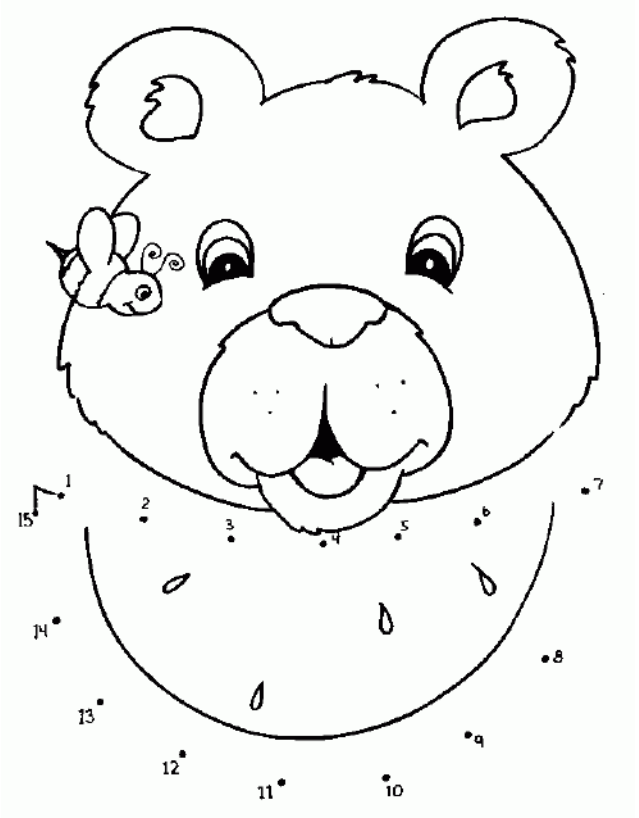

Cuenta los objetos y une con el número que corresponda.

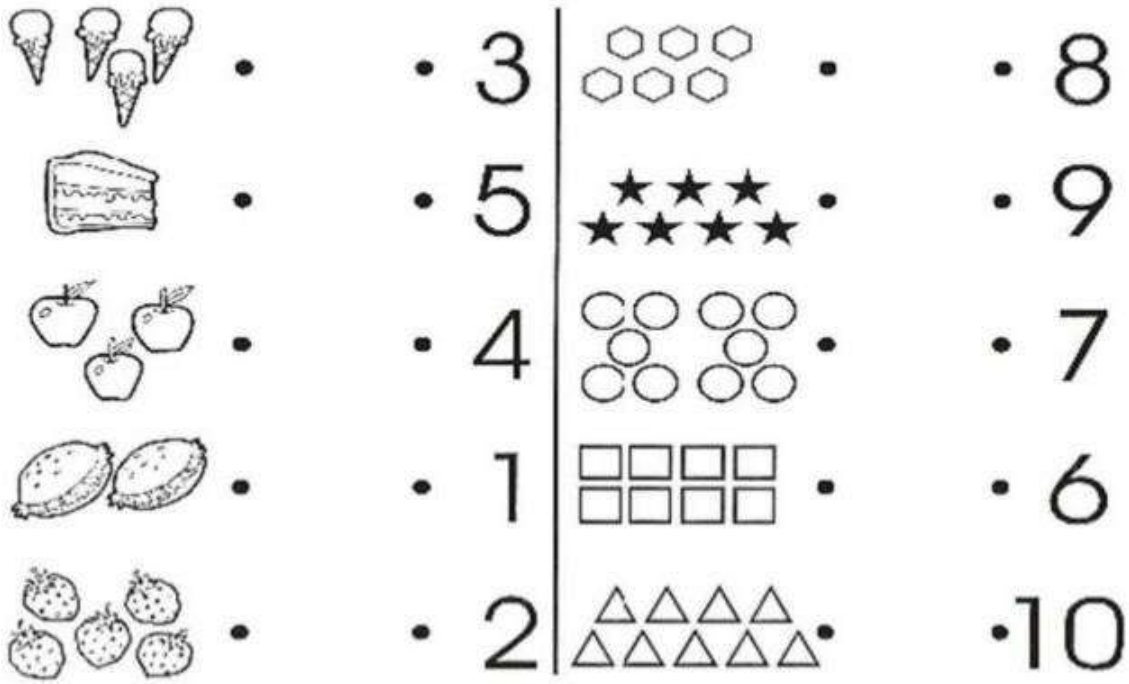

Fecha:_____

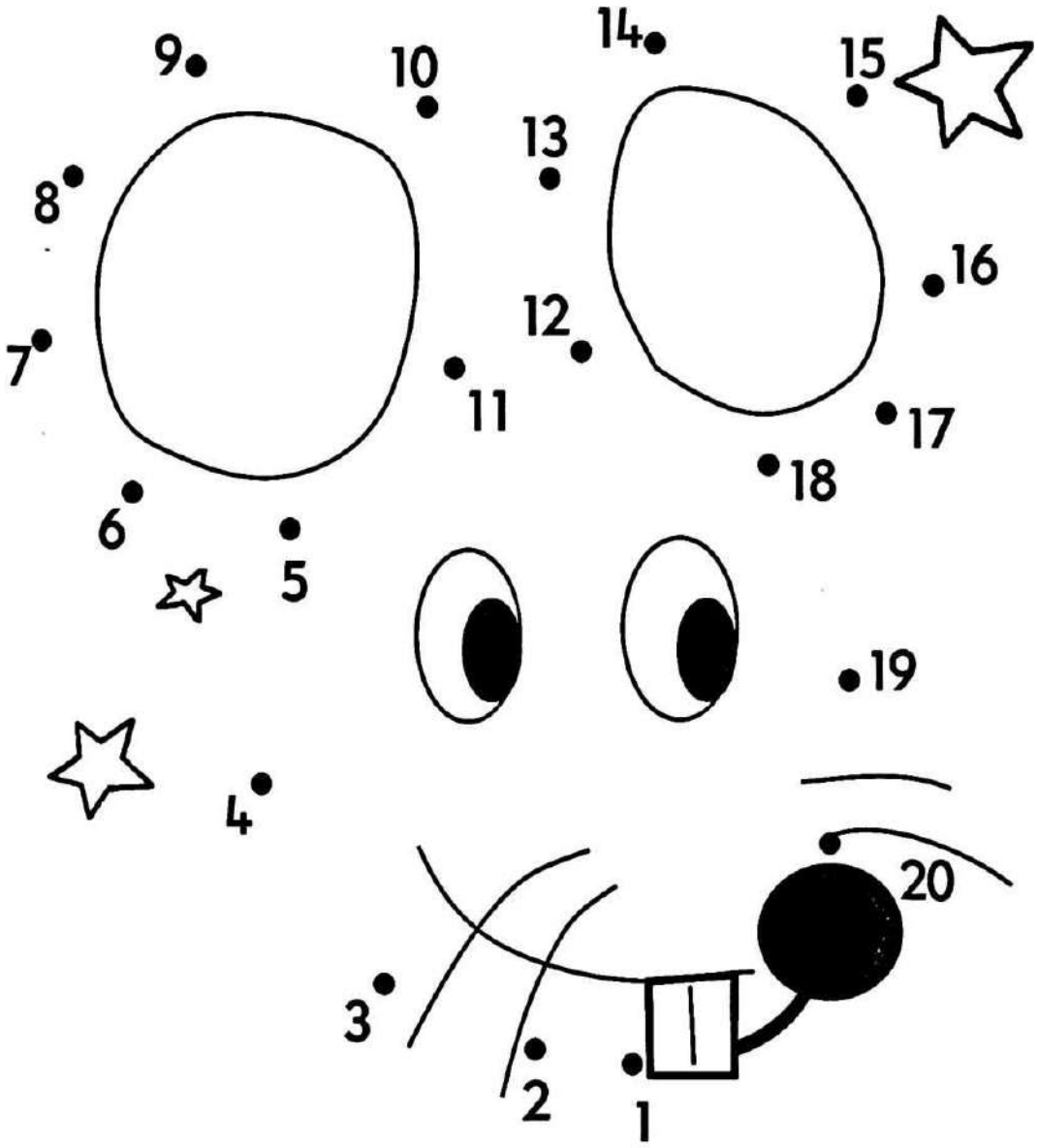

Completa la imagen uniendo los números del 1 al 20 y luego colorea

Fecha:_____

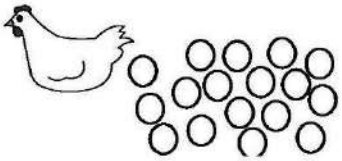

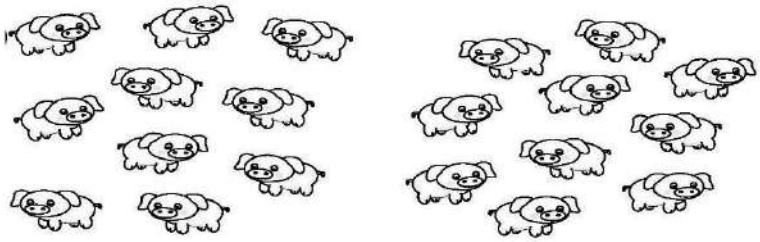

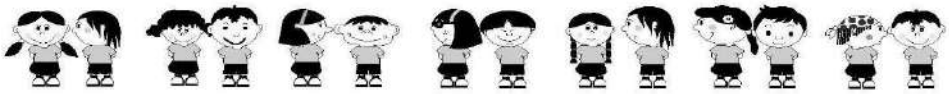

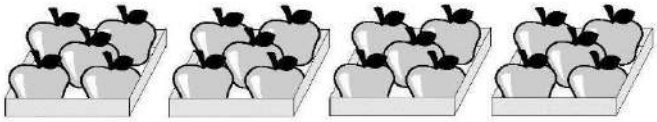

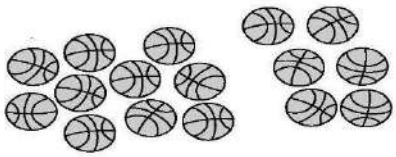

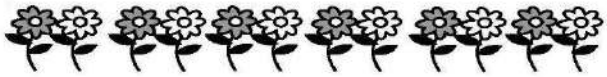

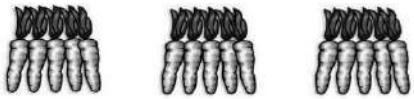

Cuenta y escribe el número.

Fecha:_____

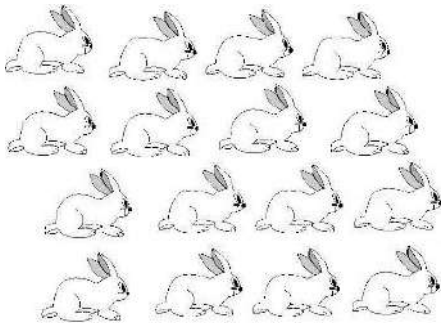

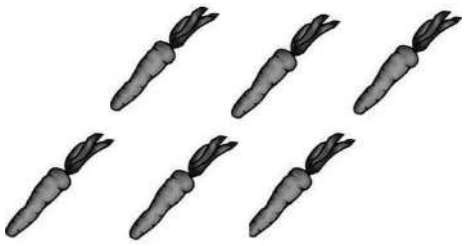

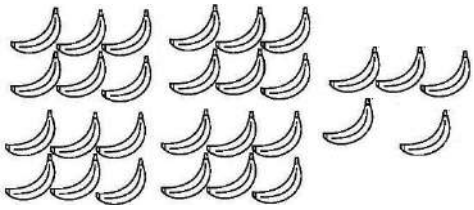

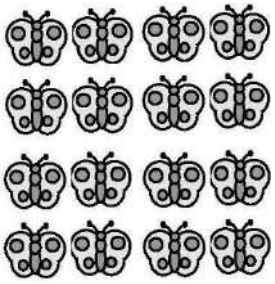

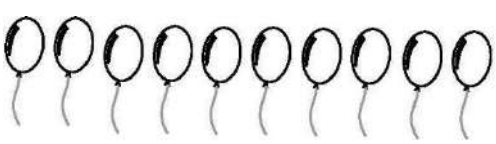

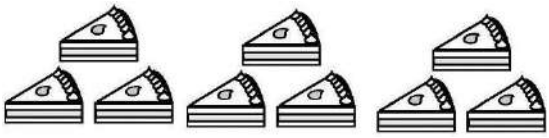

Cuenta y escribe el número.

Fecha:_____

¿Qué es sumar?

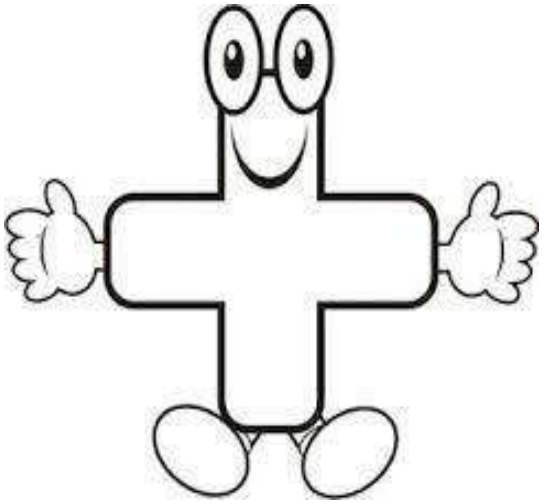

Sumar es añadir

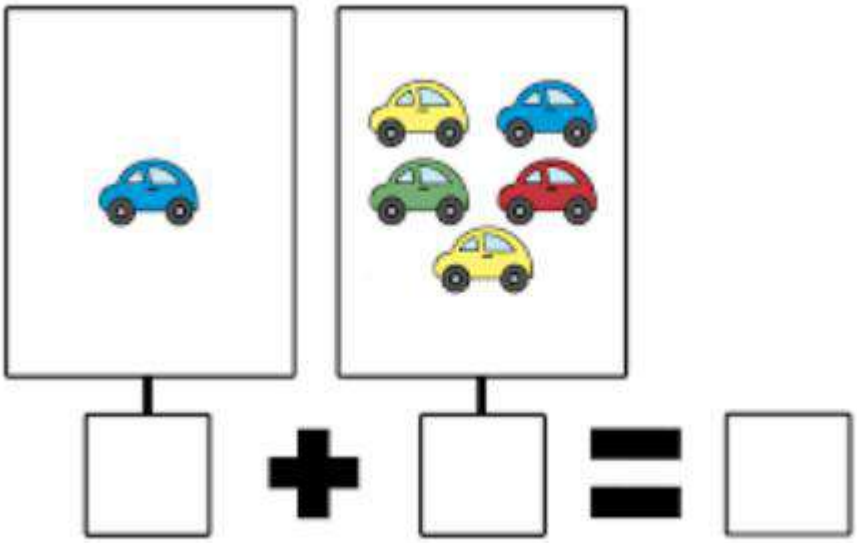

Te invito a colorear de rojo.

.

Fecha:_____

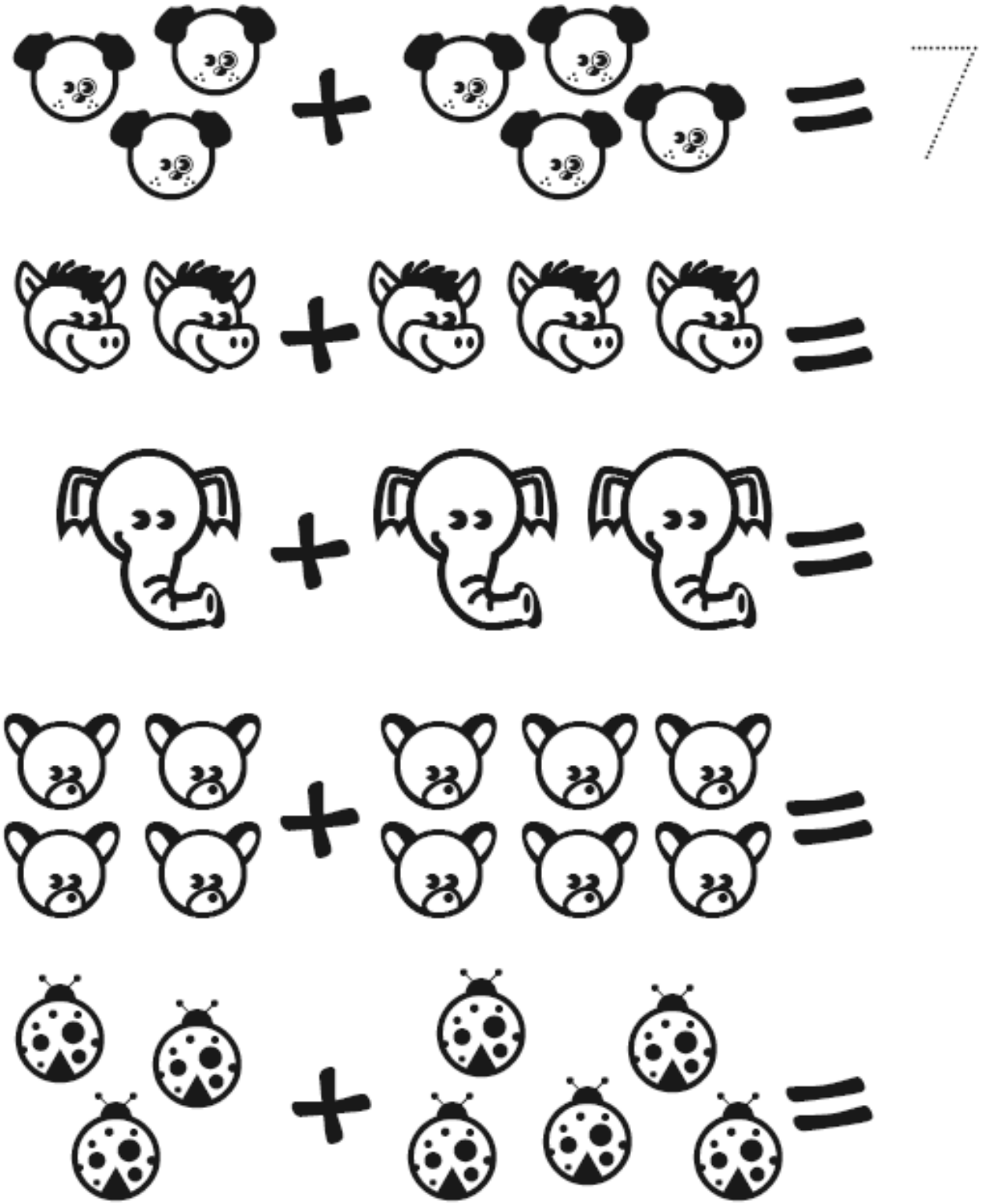

Resuelve los siguientes ejercicios de adición.

Resuelve los siguientes ejercicios de adición.

1.

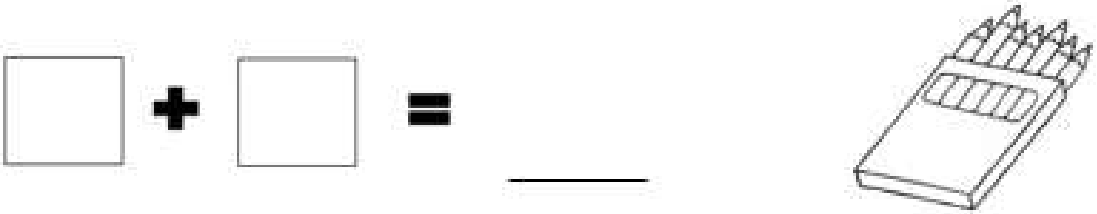

Antonia tiene 7 lápices y su mamá le regaló 3 más. ¿Cuántos lápices tiene ahora?

2.

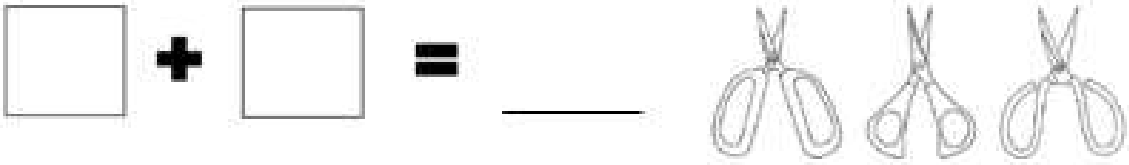

En la caja de materiales hay 3 tijeras y Roberto guardó 2 más. ¿Cuántas tijeras hay ahora?

3.

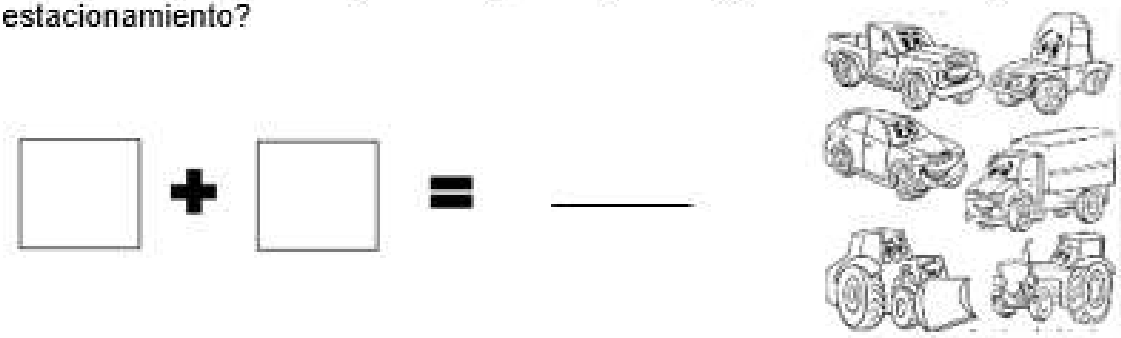

En el estacionamiento hay 6 autos y se llegaron 4. ¿Cuántos autos hay ahora en el estacionamiento?

4.

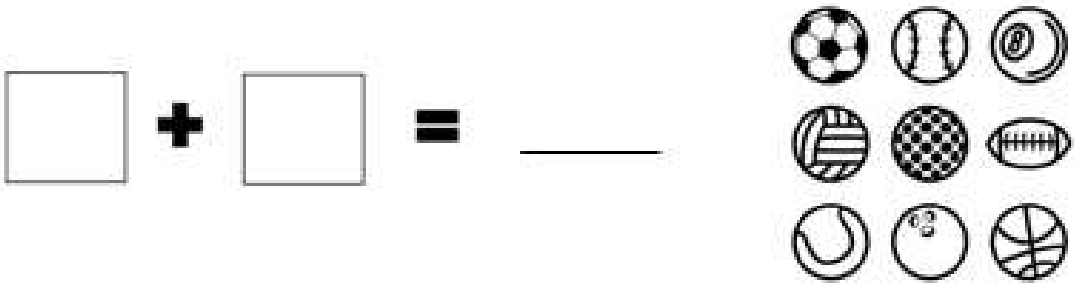

José Tomás tiene 9 pelotas y le regalaron 3 a su primo. ¿Cuántas pelotas tiene ahora?

Fecha:_____

Resuelve los siguientes problemas.

1.-

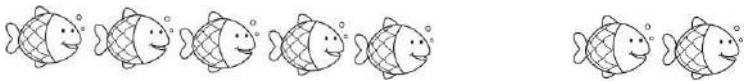

En una pecera hay 5 peces y luego nacieron 2 peces más.

¿Cuántos peces hay en total?

____ + ____ = ____

2.-

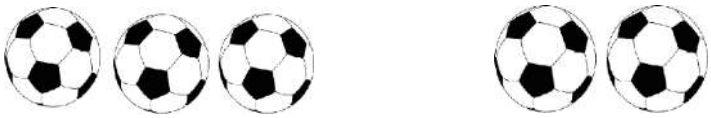

Lucas tiene 3 pelotas y le regalan 2 pelotas más.

¿Cuántas pelotas tiene ahora?

____ + ____ = ____

Fecha:_____

Signo menos

¿Qué es restar?
Restar es quitar o eliminar

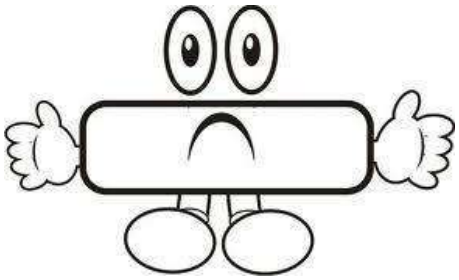

Te invito a colorear de azul.

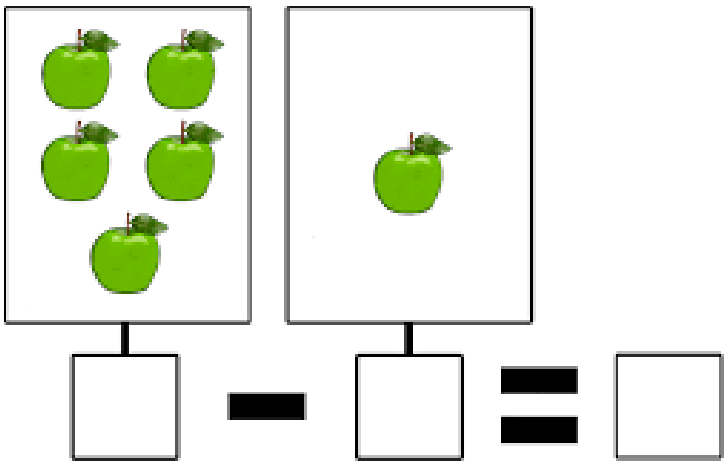

Fecha:_____

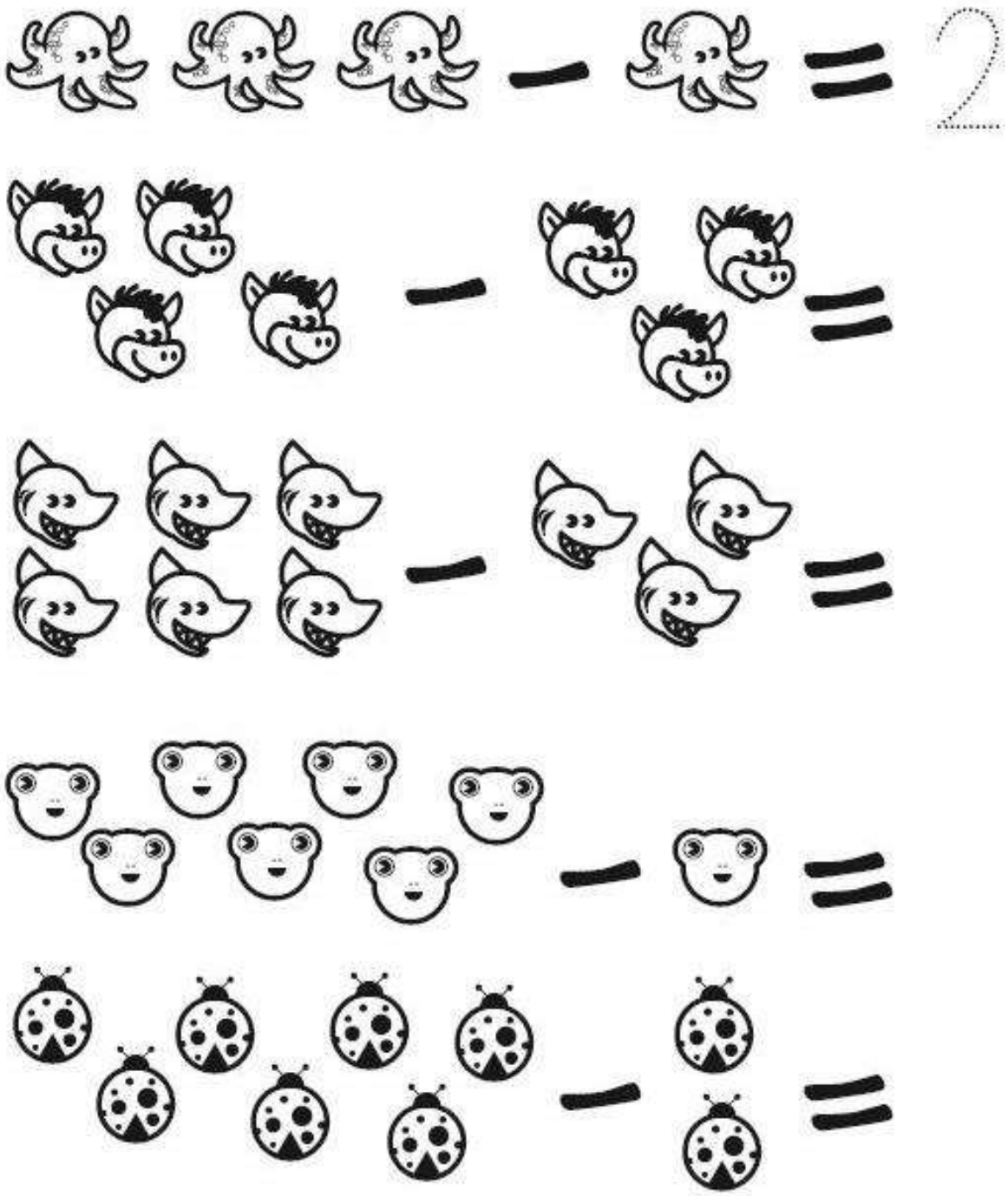

Resuelve los siguientes problemas de sustracción.

Fecha:_____

Resuelve los siguientes problemas de sustracción.

1.

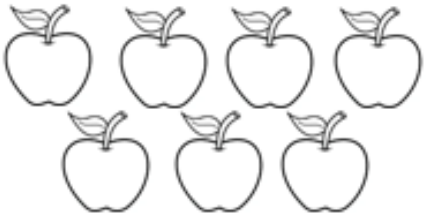

Florencia tiene **7** manzanas y regaló **3**. ¿Cuántas manzanas tiene ahora?

☐ − ☐ = _____

2.

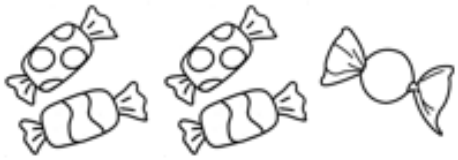

En la caja hay **5** dulces y Cristóbal se comió **2**. ¿Cuántos dulces hay ahora en la caja?

☐ − ☐ = _____

3.

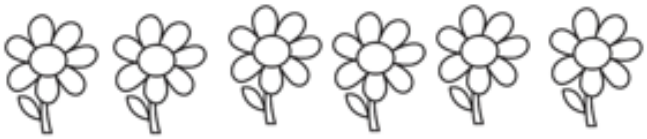

En el jardín hay **6** flores, pero cortaron **3** ¿cuántas flores quedan ahora?

☐ − ☐ = _____

4.

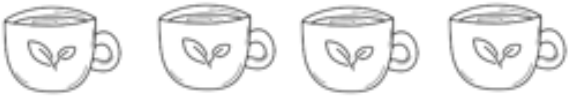

Pamela tiene **4** tazas y se le quebró **1**. ¿Cuántas tazas tiene ahora?

☐ − ☐ = _____

Fecha:_____

Antecesor y sucesor

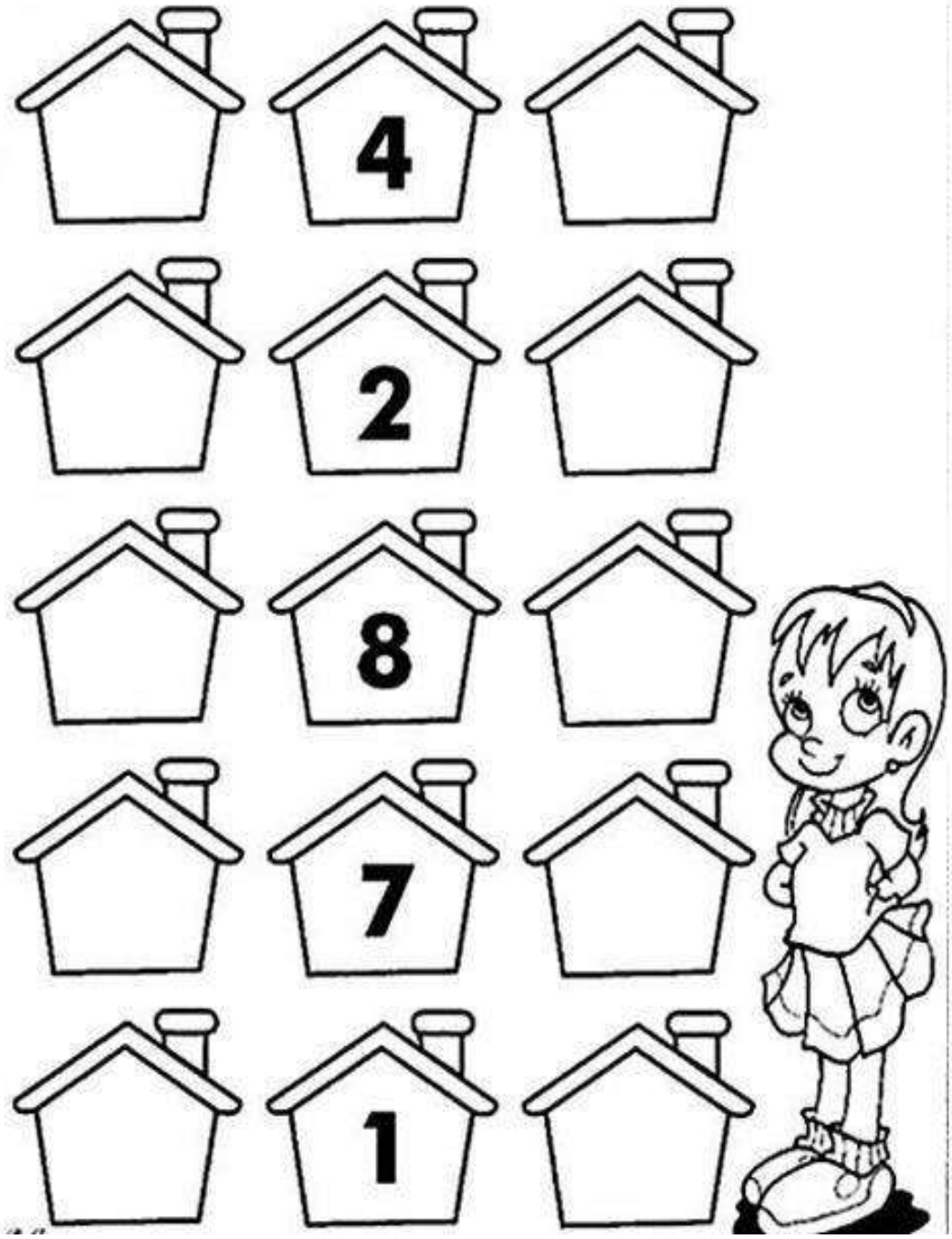

Te invito a completar el antecesor y sucesor.

Fecha:_____

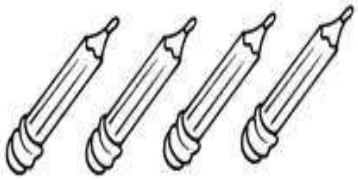

Te invito a completar el antecesor y sucesor.

ANTECESOR **SUCESOR**

3	Hay 4 lápices	5

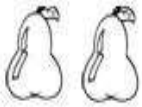

ANTECESOR **SUCESOR**

1	Hay 2 peras	3

Ejercita:

Antecesor		Sucesor
	4	
	2	
	5	

Fecha:_____

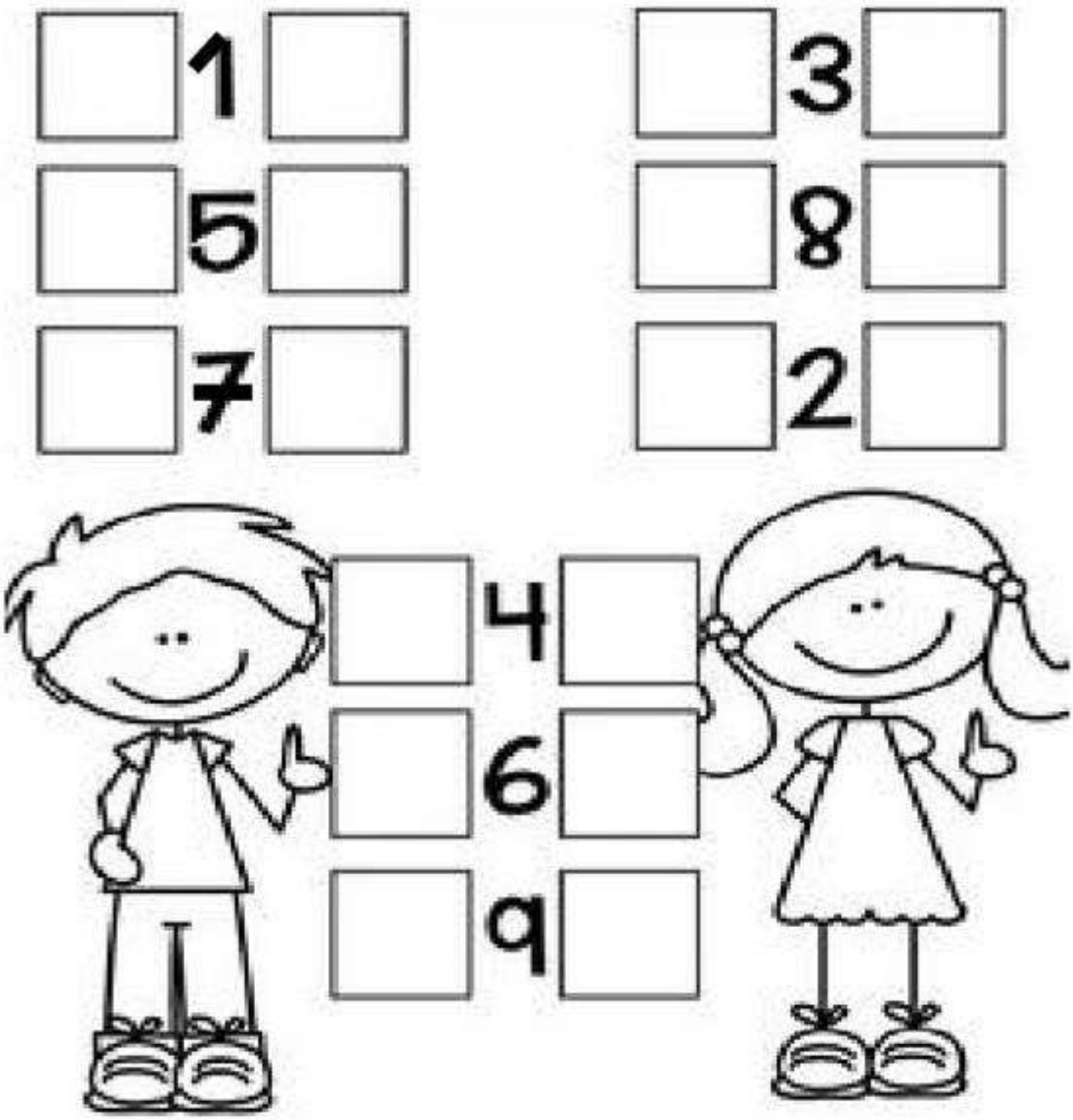

Te invito a completar el antecesor y sucesor.

Fecha:_____

Signos mayor, menor e igual que:

> < =

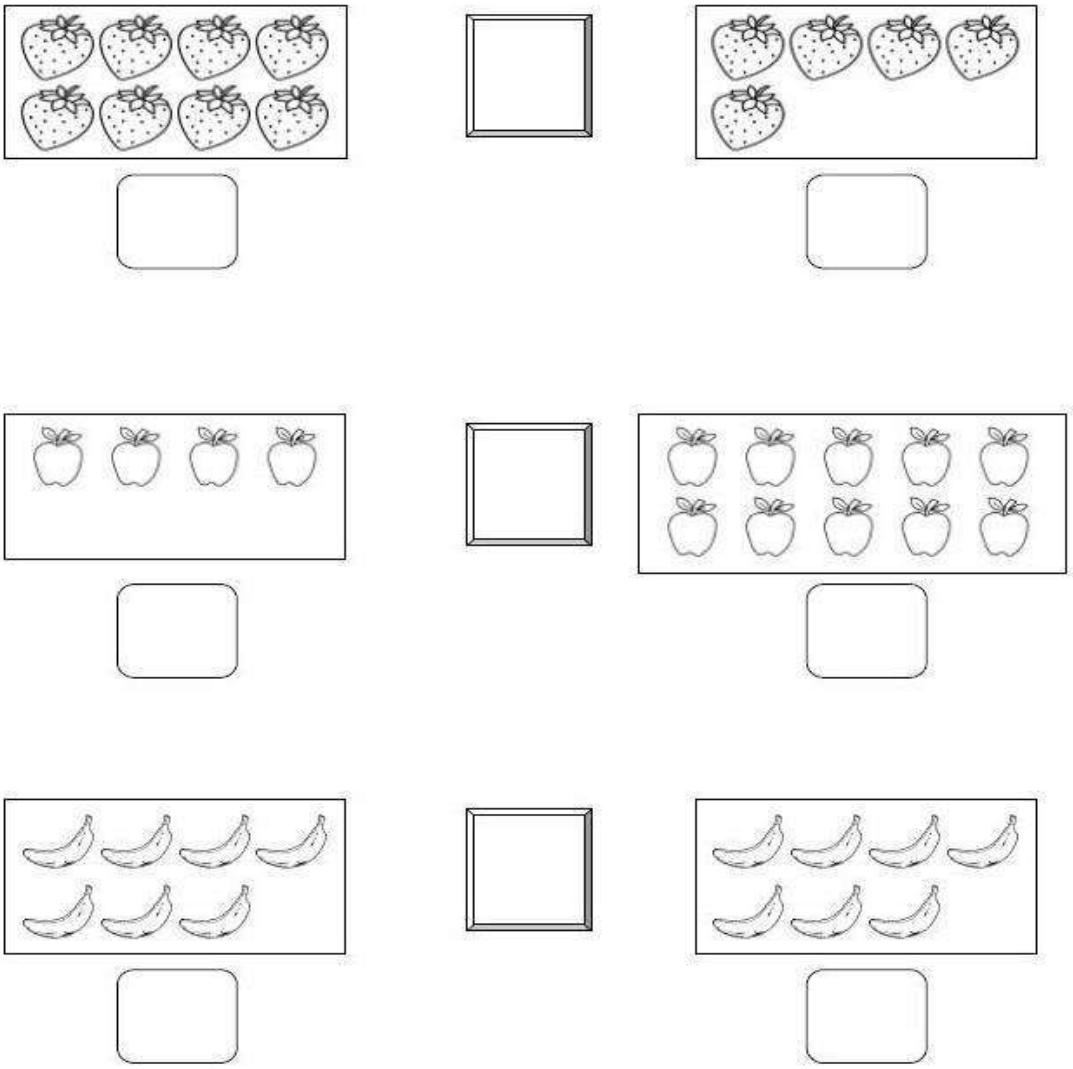

Escribe la cantidad y resuelve según corresponda.

Fecha:_____

Observa y grafica el signo que corresponde en cada una de las columnas.

3	____	2
6	____	5
9	____	2

5	____	3
6	____	6
11	____	9

5	____	2
6	____	3
11	____	6

11	____	5
6	____	9
1	____	2

Fecha:_____

Observa y grafica el signo que corresponda **>** **<** o **=**

7	◯	12	11	◯	5
6	◯	13	5	◯	3
9	◯	9	8	◯	8

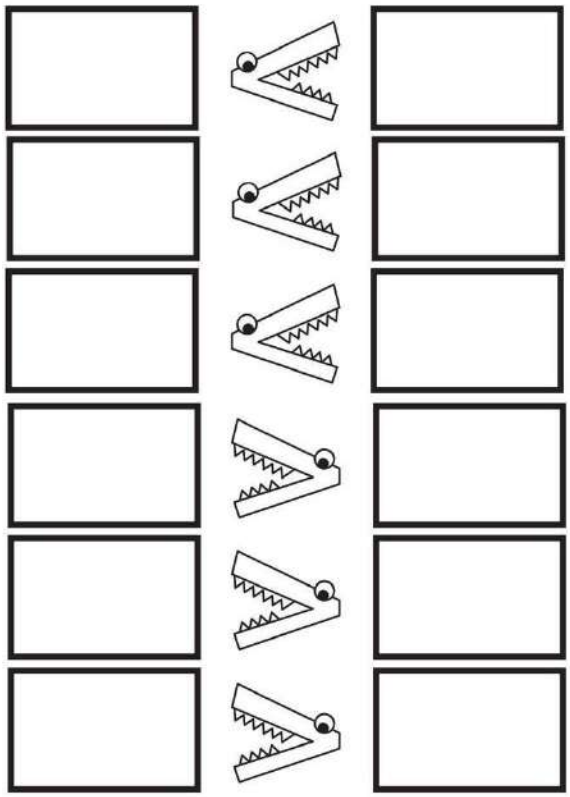

Ahora te invito a ti a graficar los números.

Fecha: _____

Observa y grafica el signo que corresponda **>** **<** o **=**

12 ☐ 12	13 ☐ 12
10 ☐ 6	7 ☐ 9
8 ☐ 8	5 ☐ 12
13 ☐ 11	4 ☐ 6
11 ☐ 12	11 ☐ 11
13 ☐ 6	10 ☐ 7

Fecha:_____

Figuras geométricas

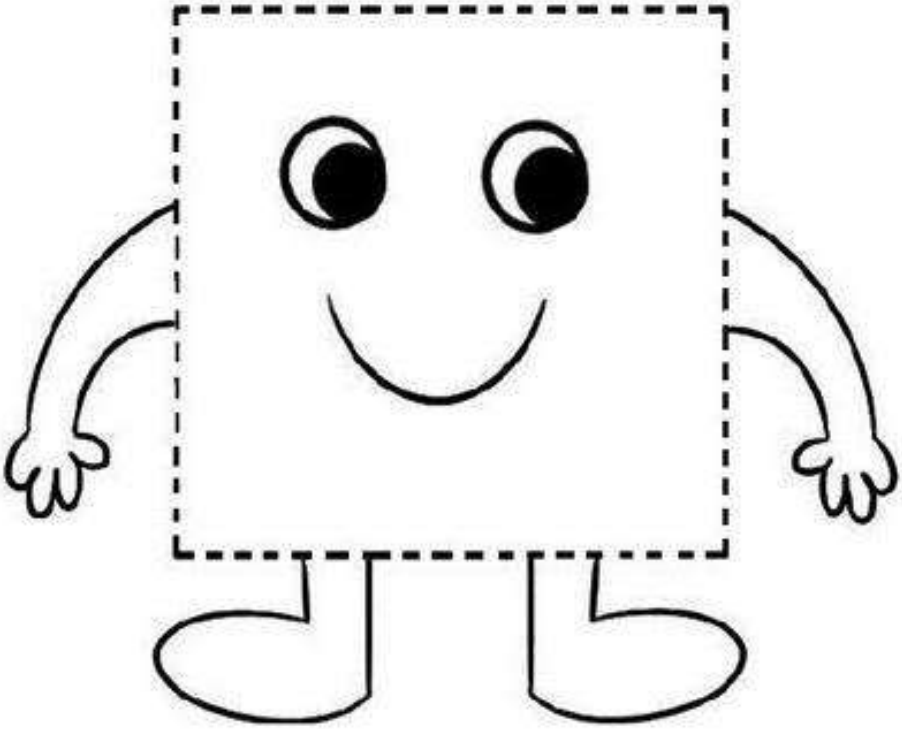

Soy el cuadrado.

Repasa mis cuatro lados y coloréame.

Fecha:_____

El rectángulo

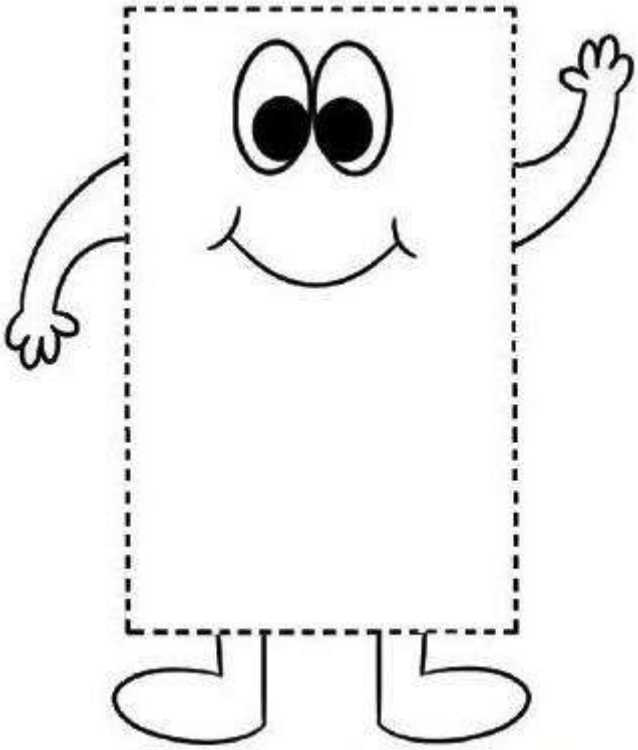

Soy el
rectángulo.
Repasa mis
cuatro lados
y coloréame.

Fecha:_____

El círculo

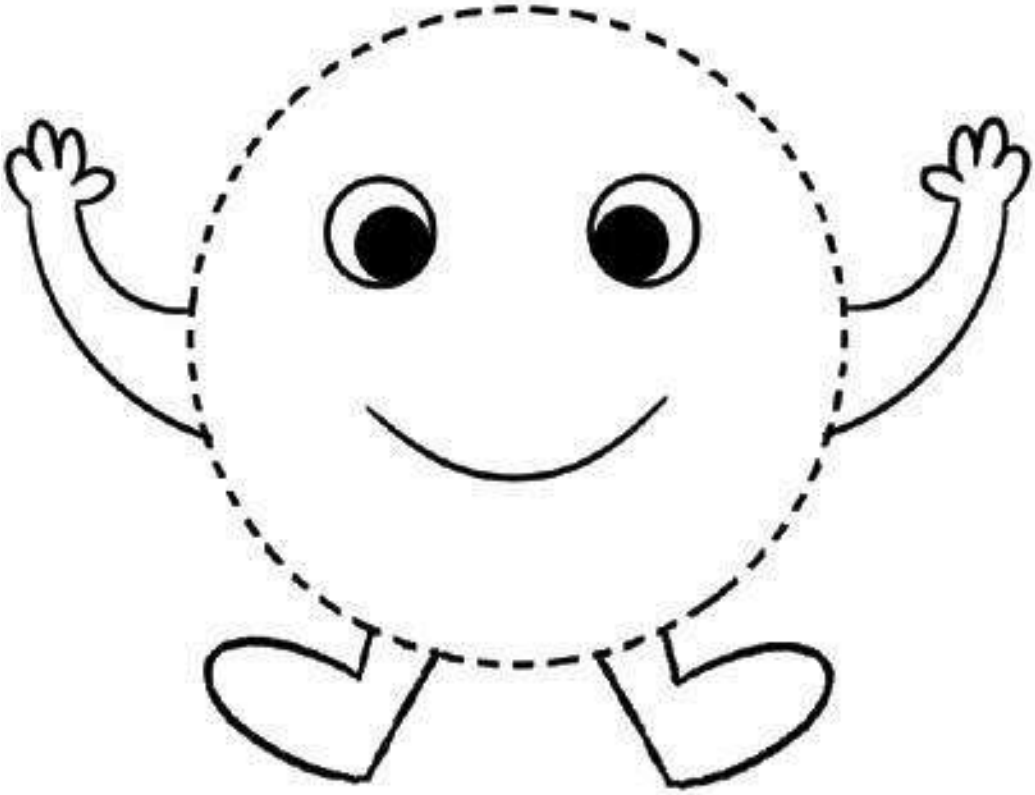

Soy el círculo.
Repasa mi exterior y colorea mi interior.

Fecha:_____

El triángulo

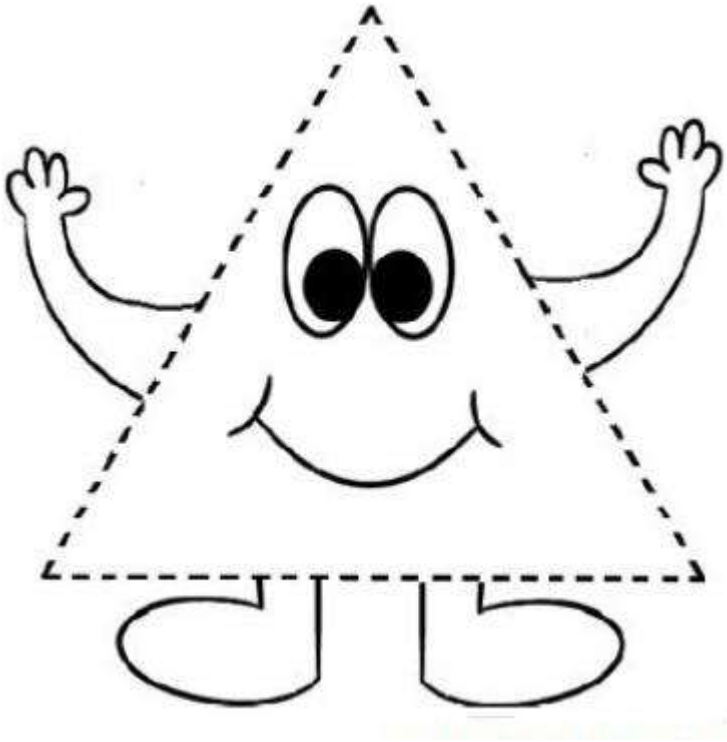

Soy el
triángulo.
Repasa mis
tres lados y
coloréame.

Fecha:_____

Aplica lo aprendido

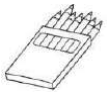

Te invito a completar el cuadro siguiendo los colores

	ROJO	AZUL	Amarillo
○			
□			
△			

Ahora te invitamos a crear un dibujo utilizando las figuras geométricas aprendidas.

Fecha:_____

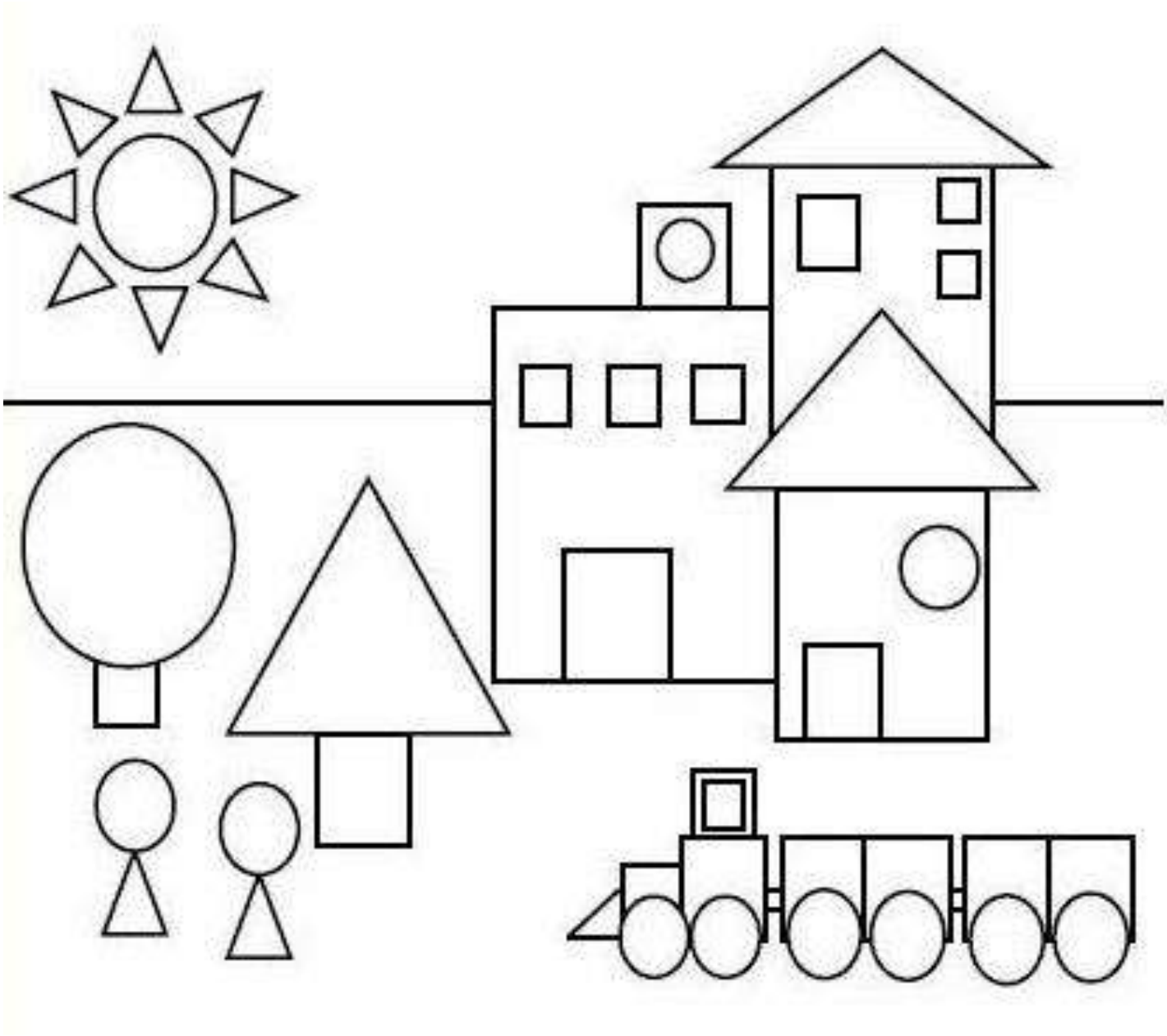

Observa e identifica las figuras geométricas, luego colorea según la indicación:

Círculo: verde / cuadrado: azul / triángulo: rojo / rectángulo: amarillo

Tareas

Fecha	Páginas	Fecha	Páginas